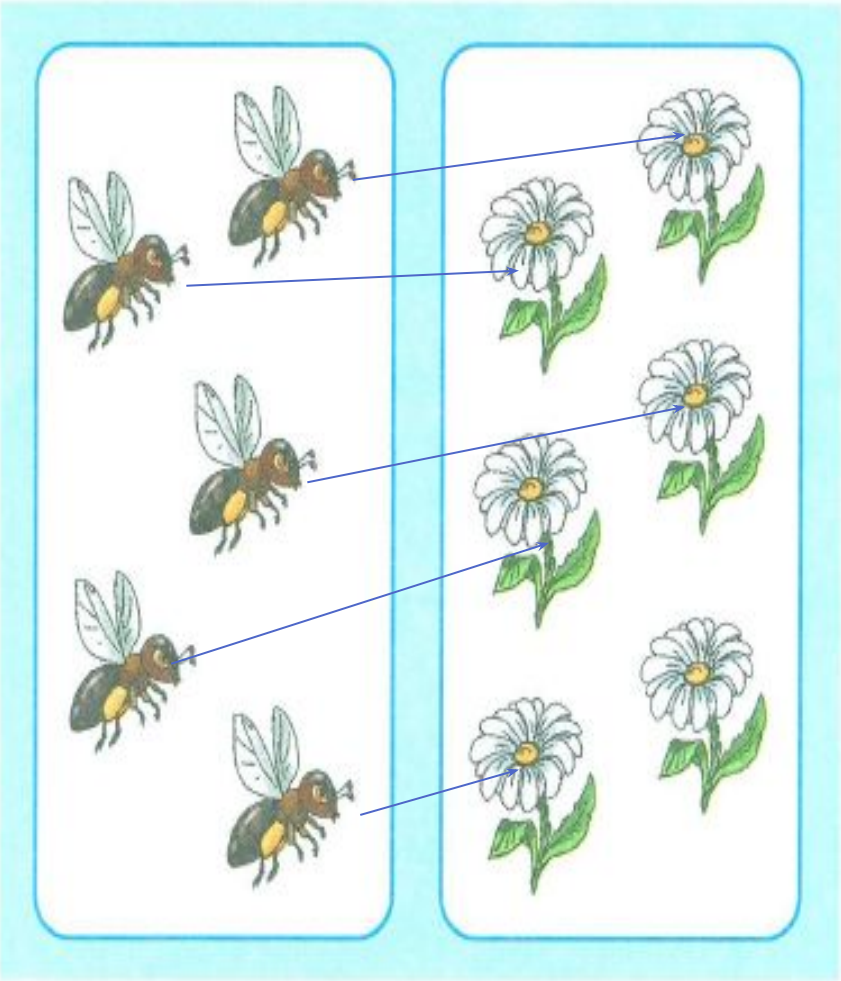

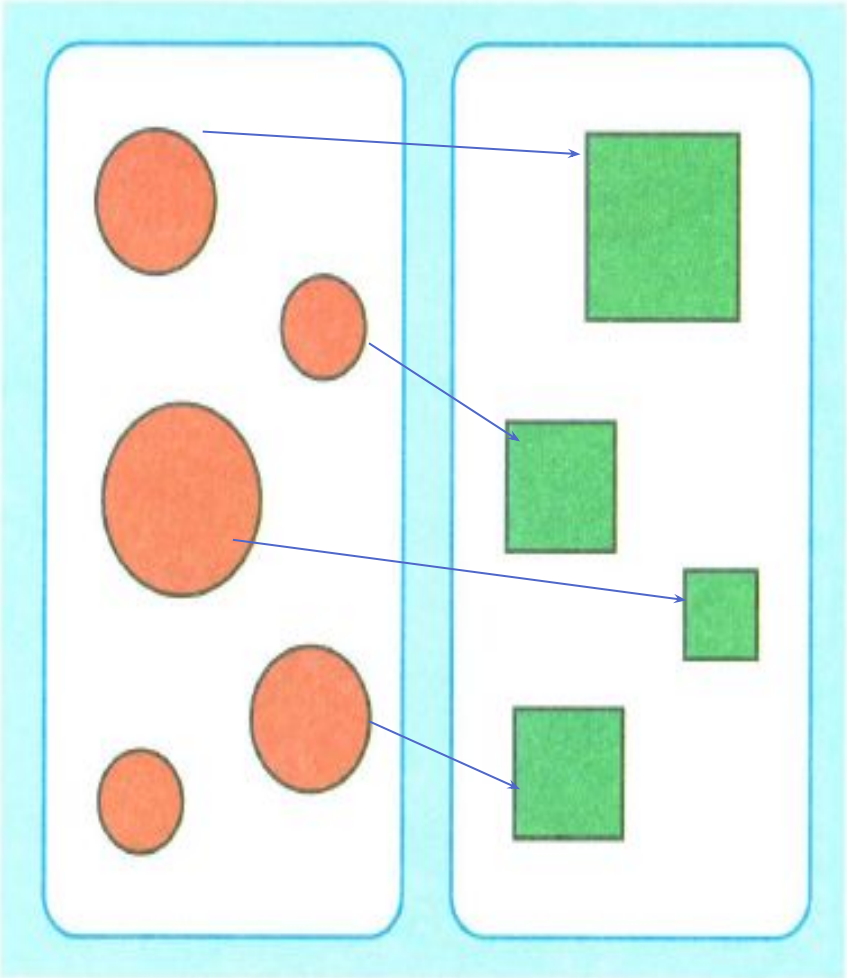

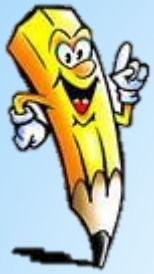

Где на рисунках элементов больше: в множестве ромашек или в множестве пчёл? в множестве кругов или в множестве квадратов? На сколько больше?

Сказка про точку

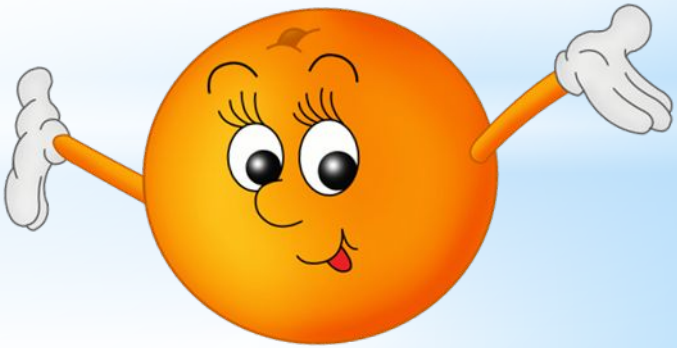

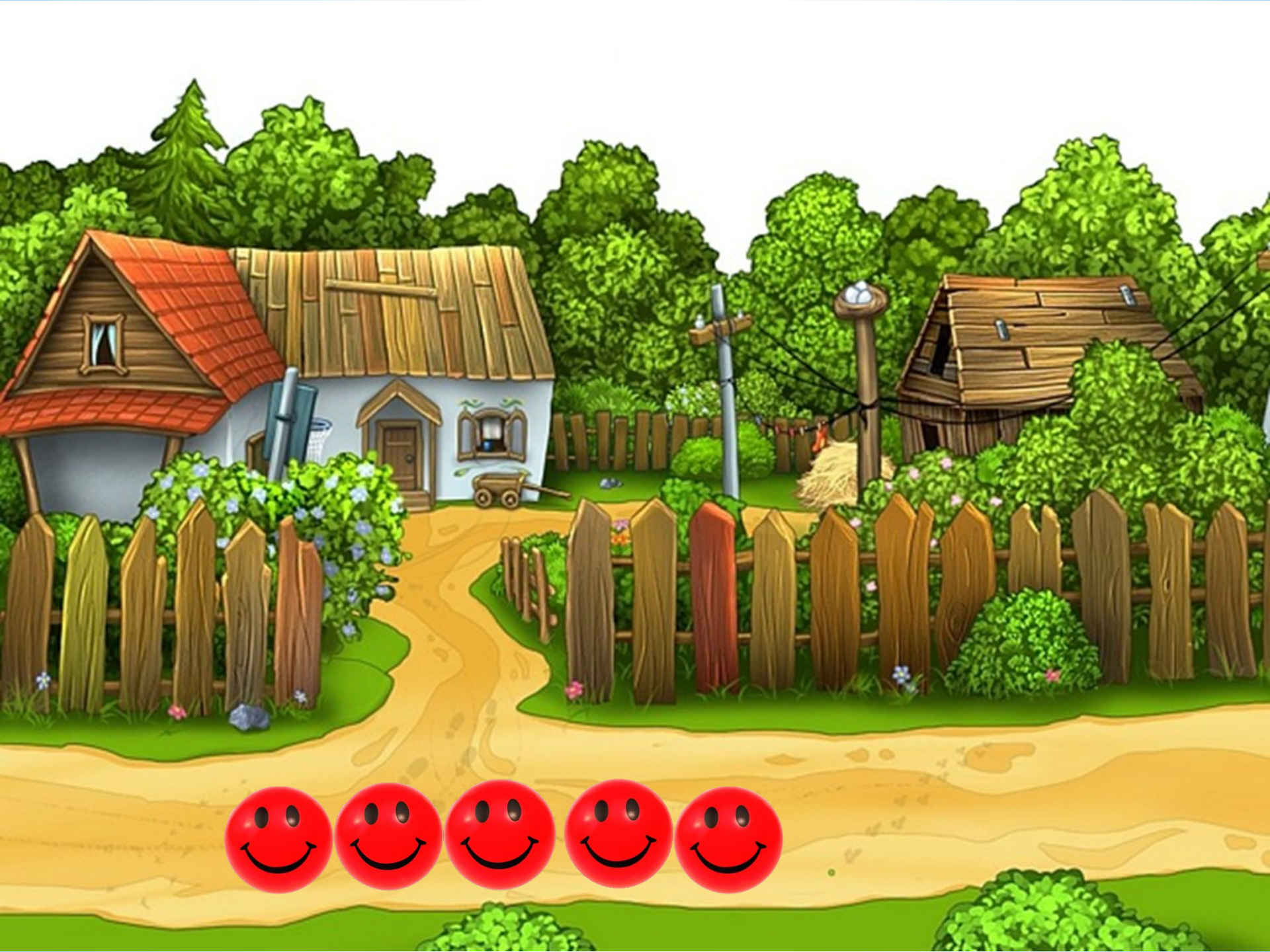

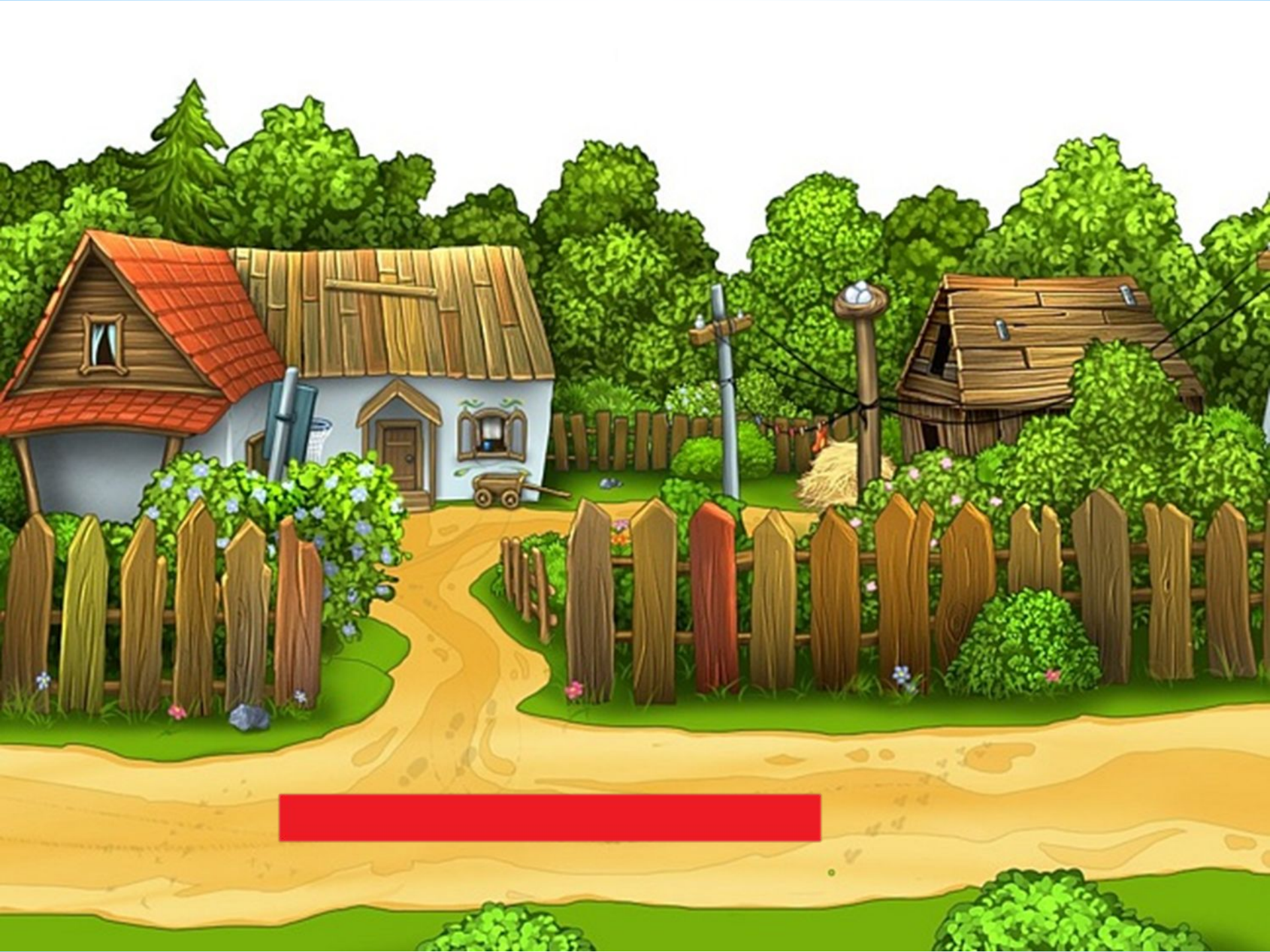

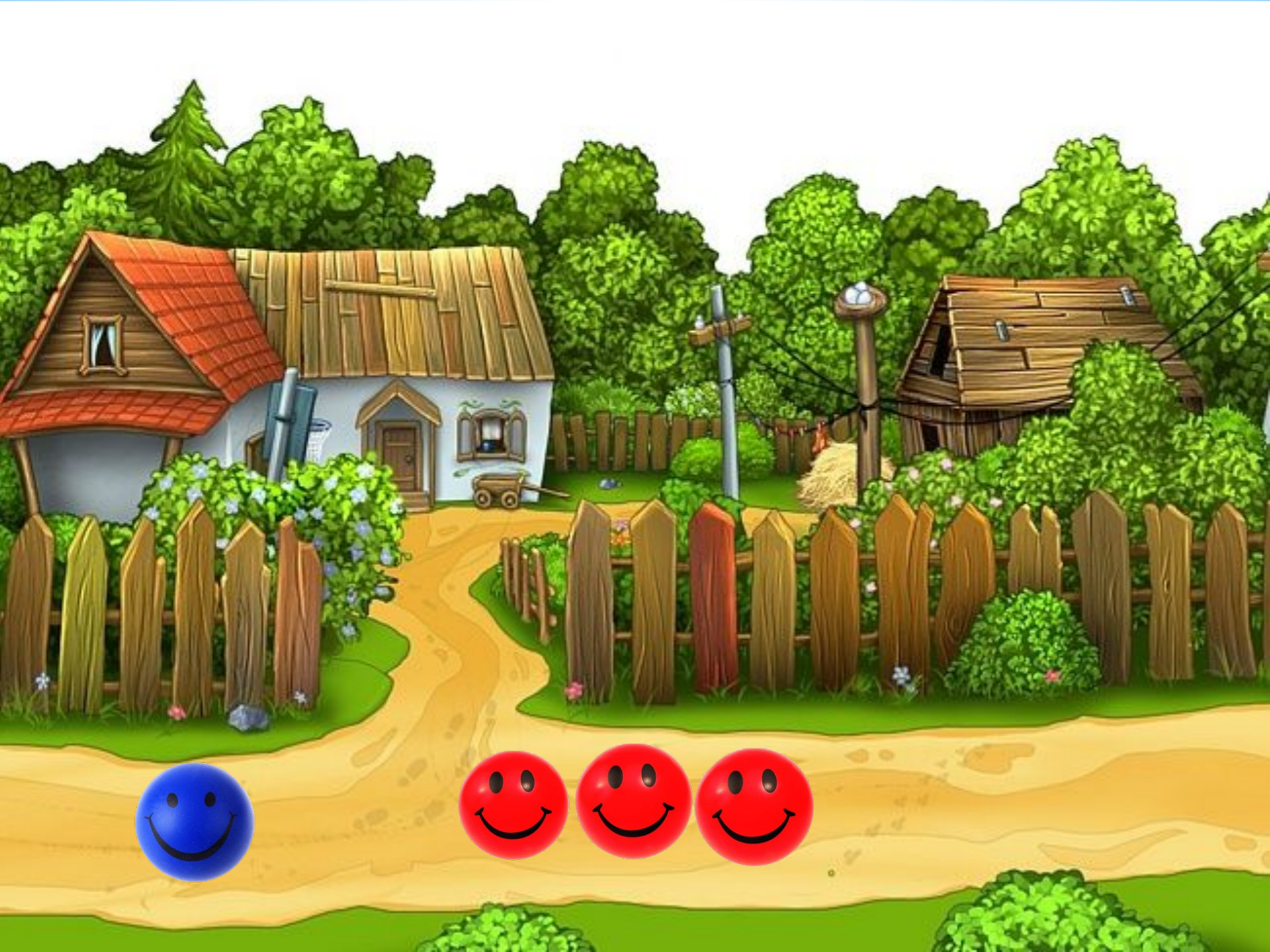

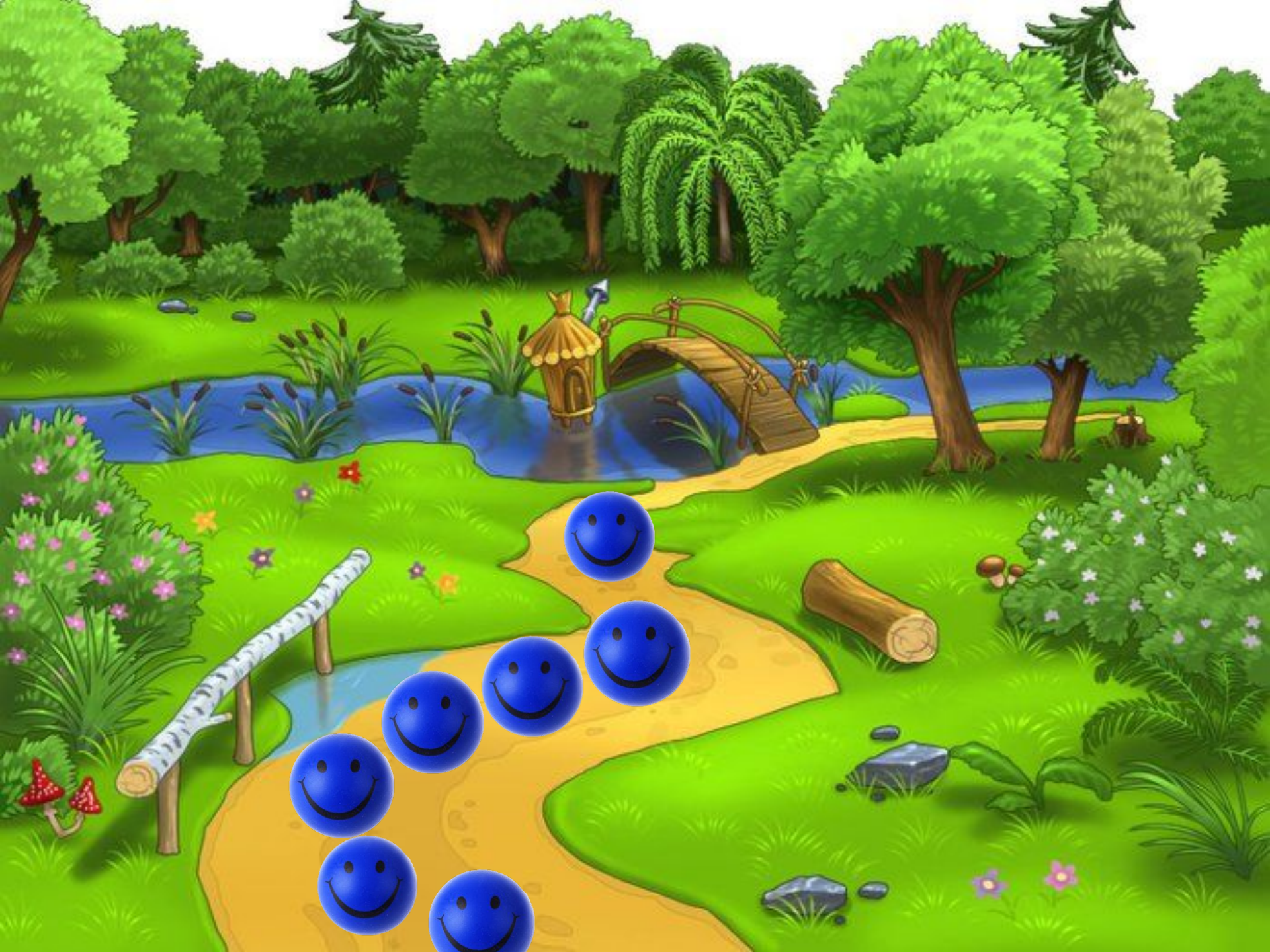

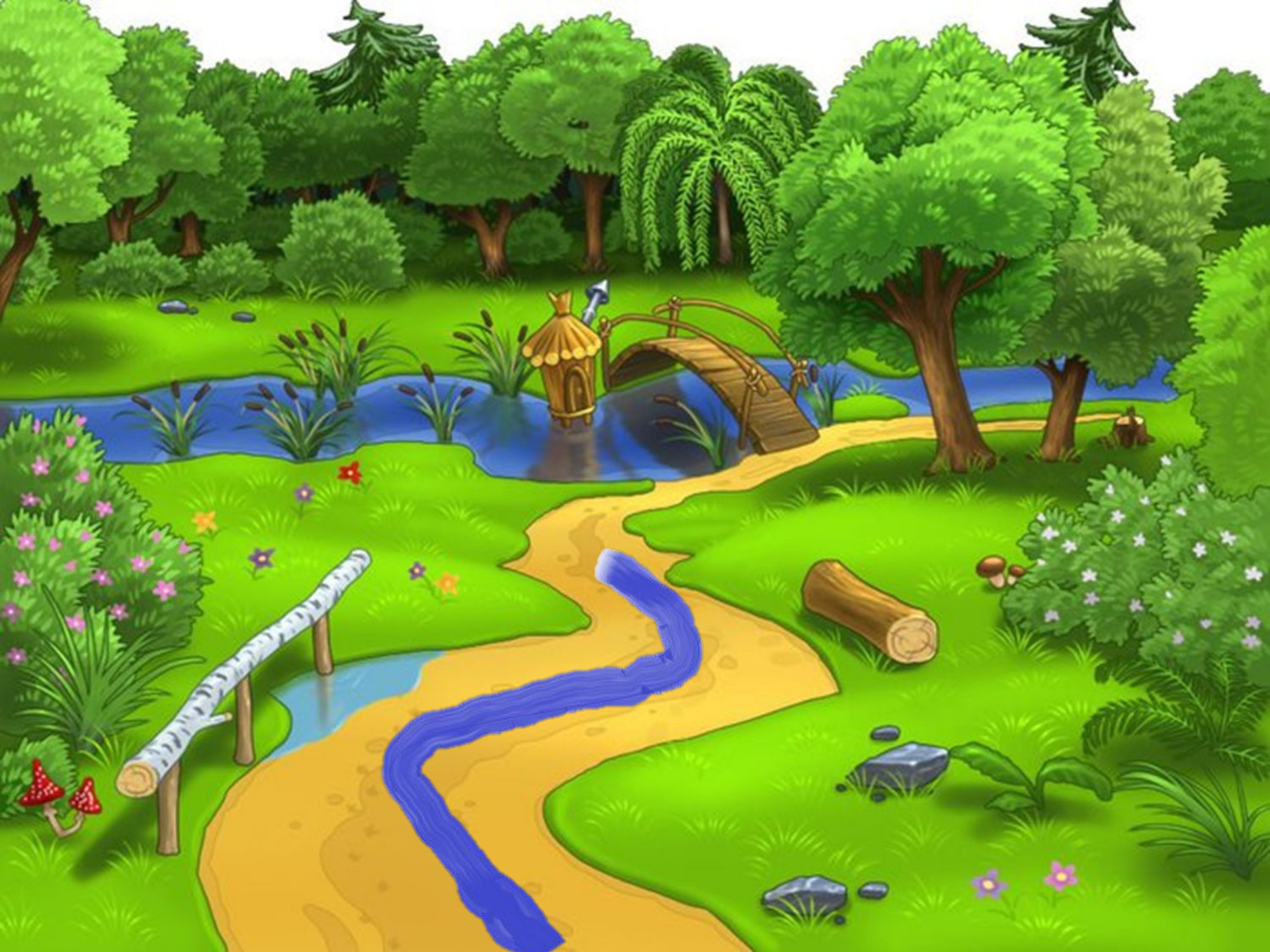

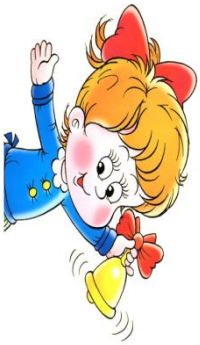

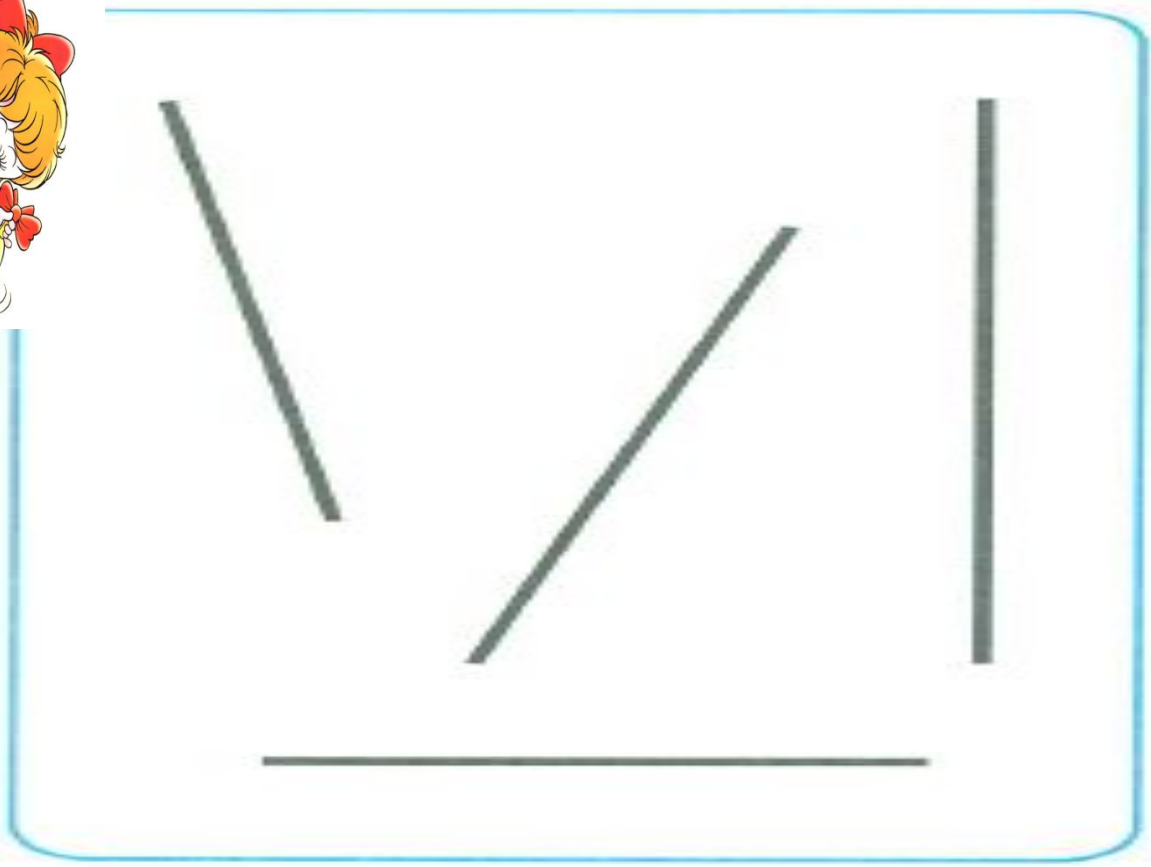

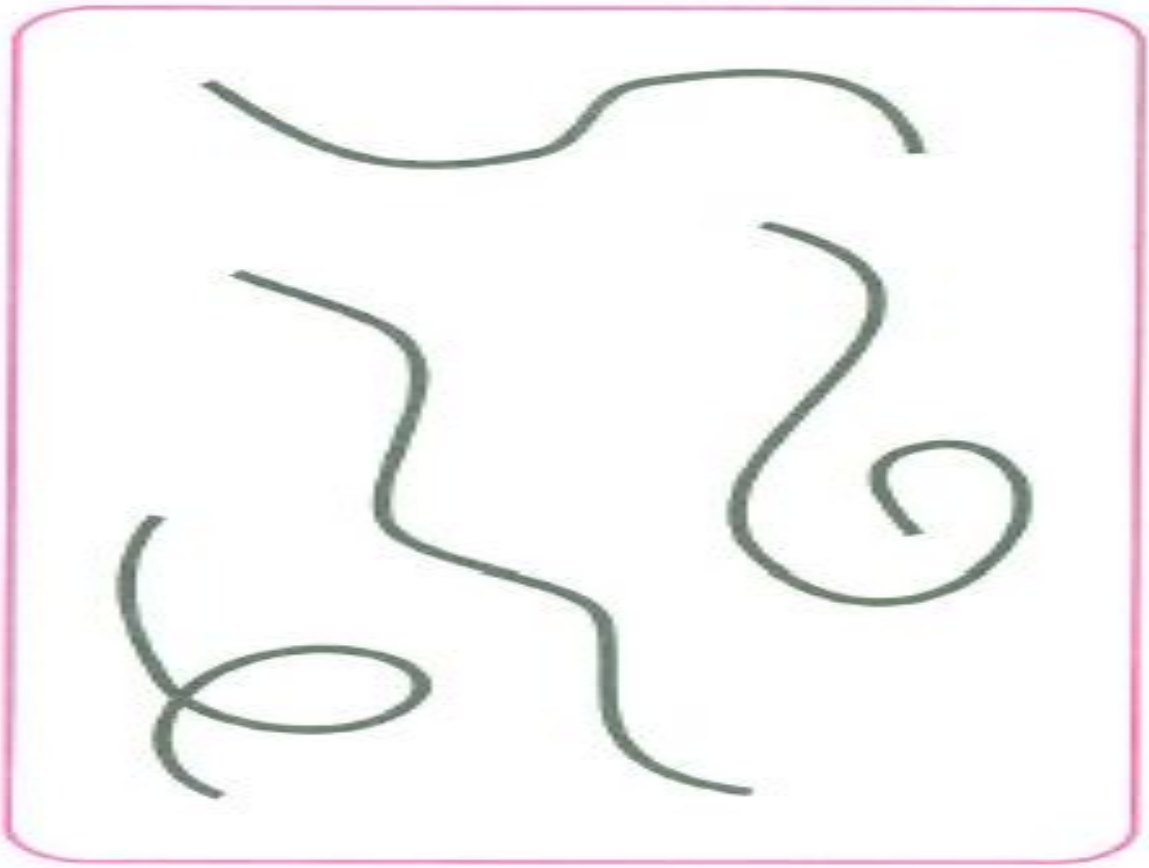

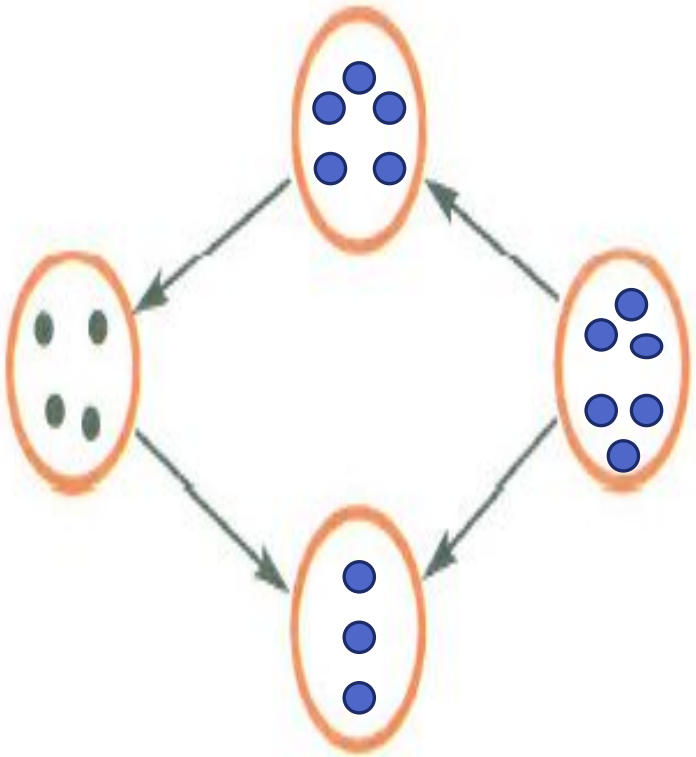

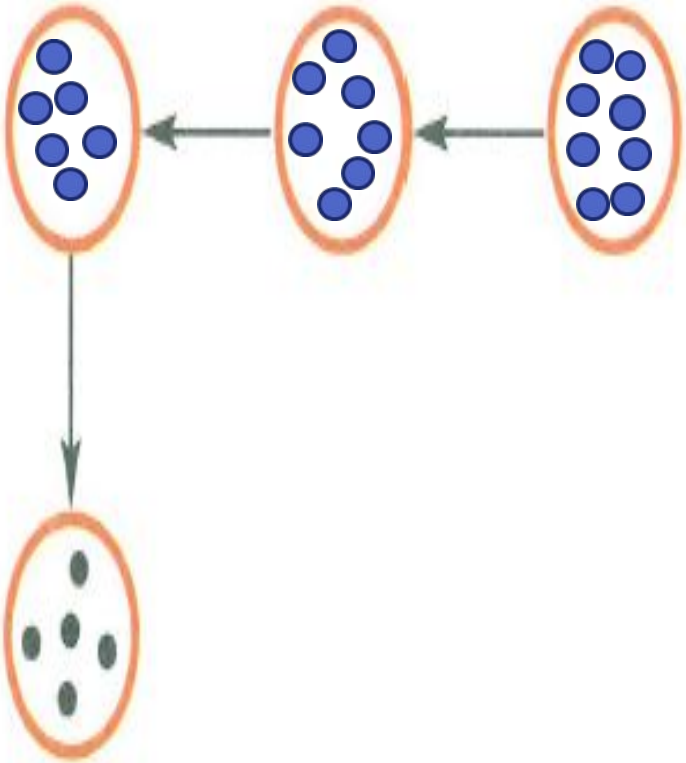

Как расставить точки в пустые кружки́ так, чтобы соблюдалось правило: стрелка направлена от кружка с бо́льшим количеством точек к кружку с меньшим количеством точек?