«Соображай-ка»

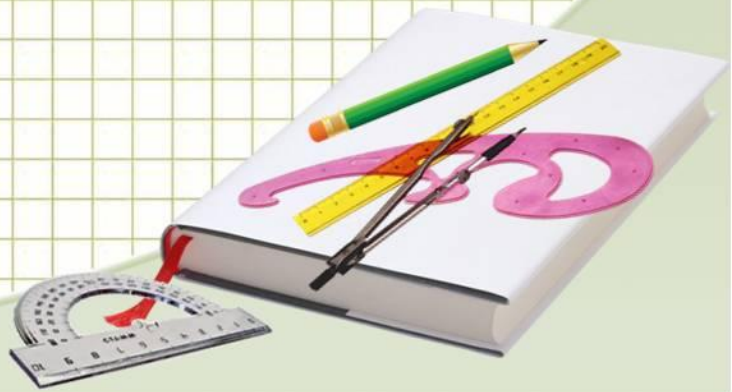

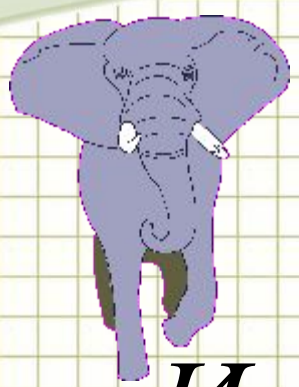

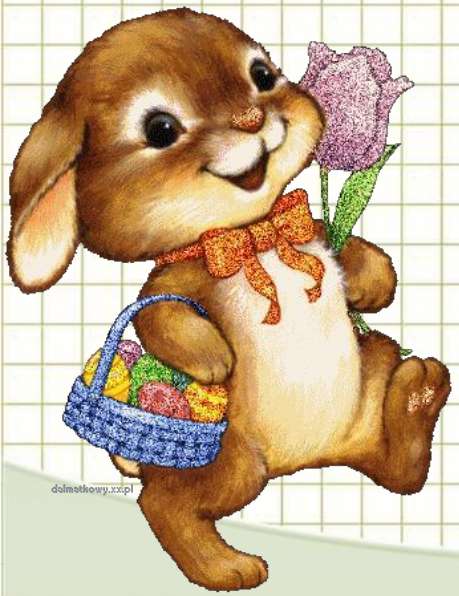

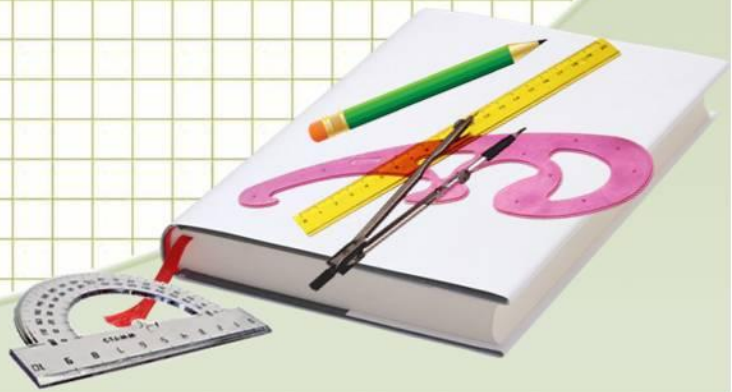

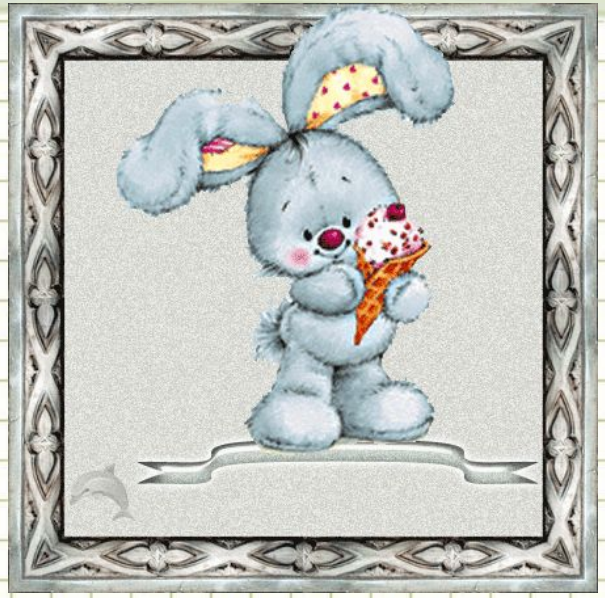

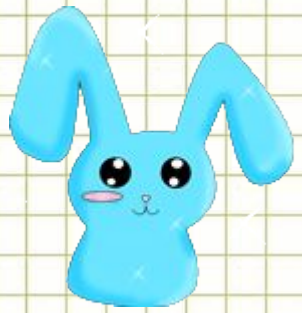

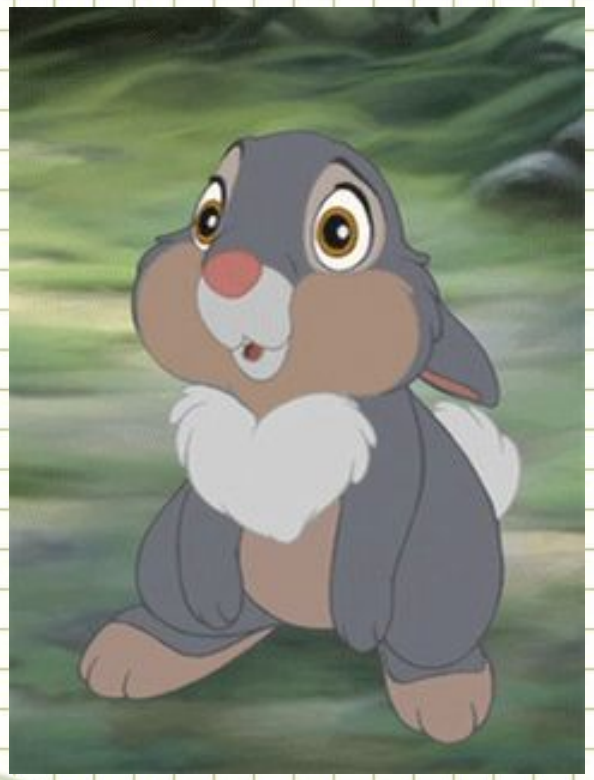

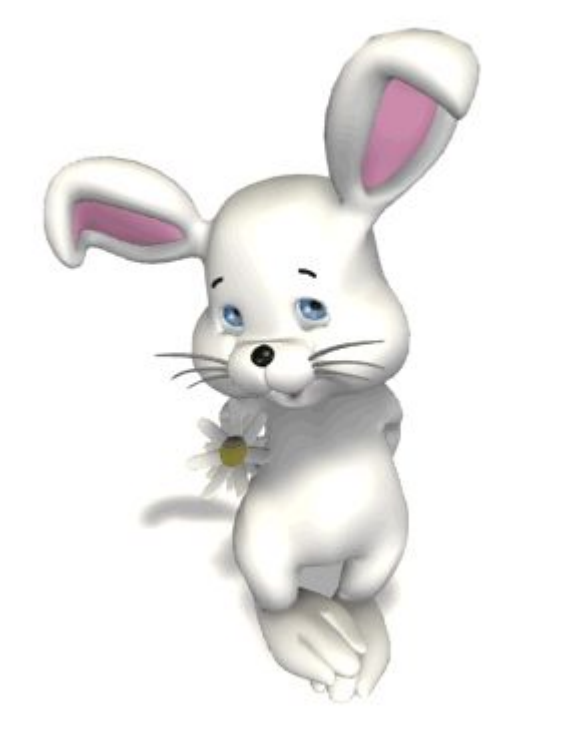

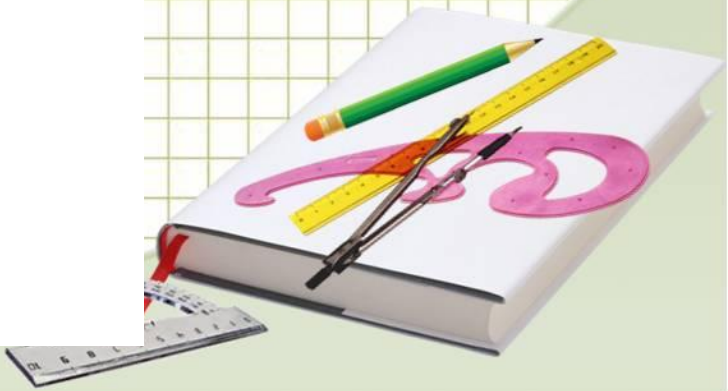

Из-за куста торчат 8 ушек.
Там спрятались зайчики.
Сколько зайчиков?

Сколько прямоугольников на рисунке?

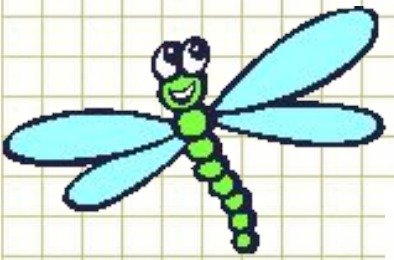

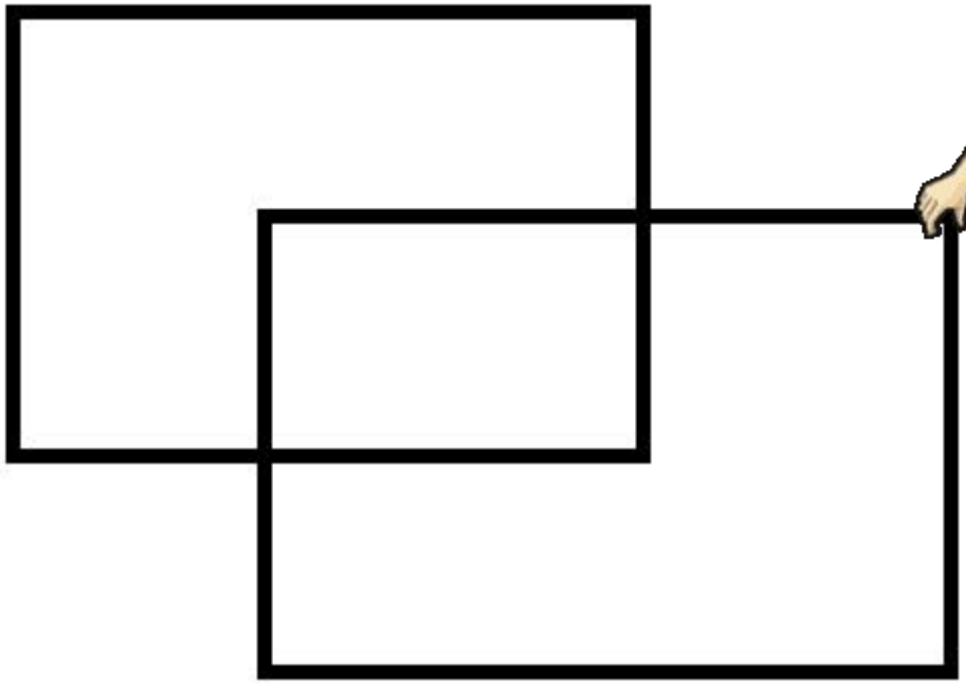

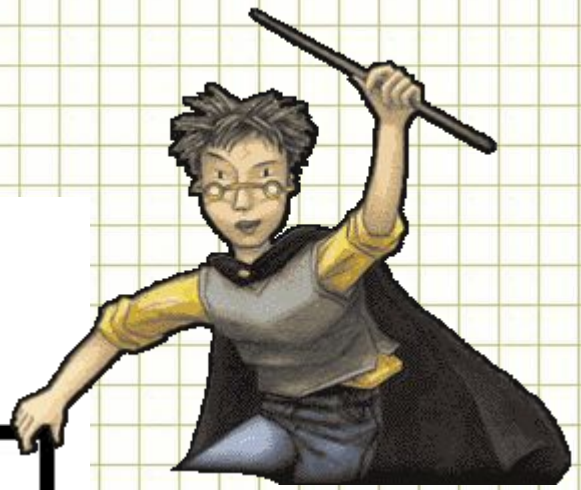

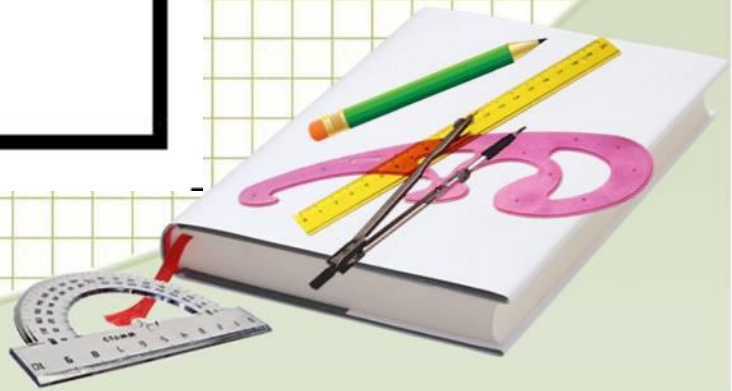

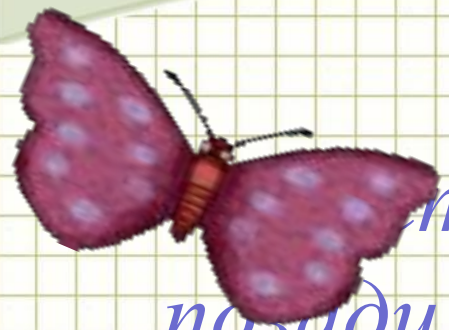

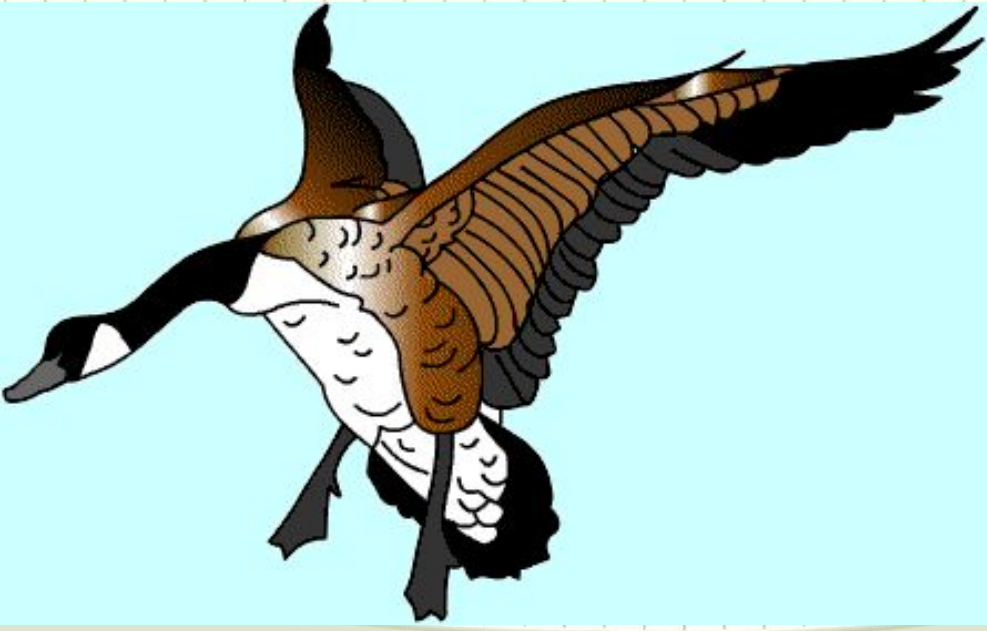

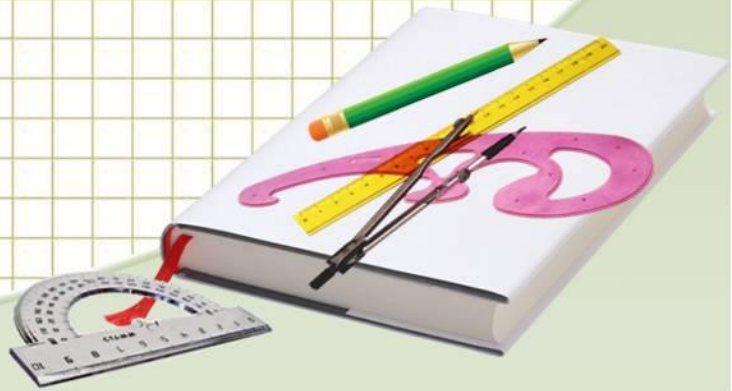

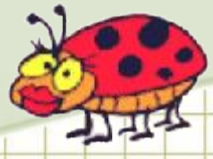

тели утки: одна впереди и две позади, одна позади и две впереди, одна между двумя и три в ряд. Сколько всего летело уток?

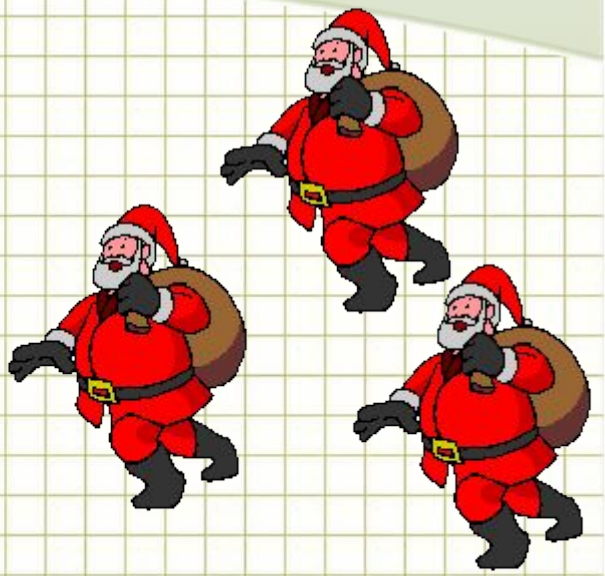

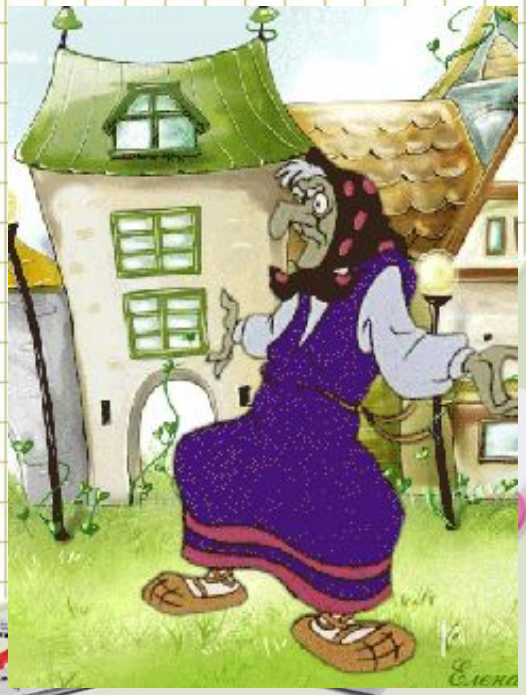

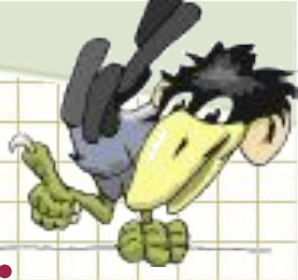

Шла баба в Москву и повстречала трёх мужиков. Каждый из них нёс по мешку, в каждом мешке по коту. Сколько существ направлялось в Москву?

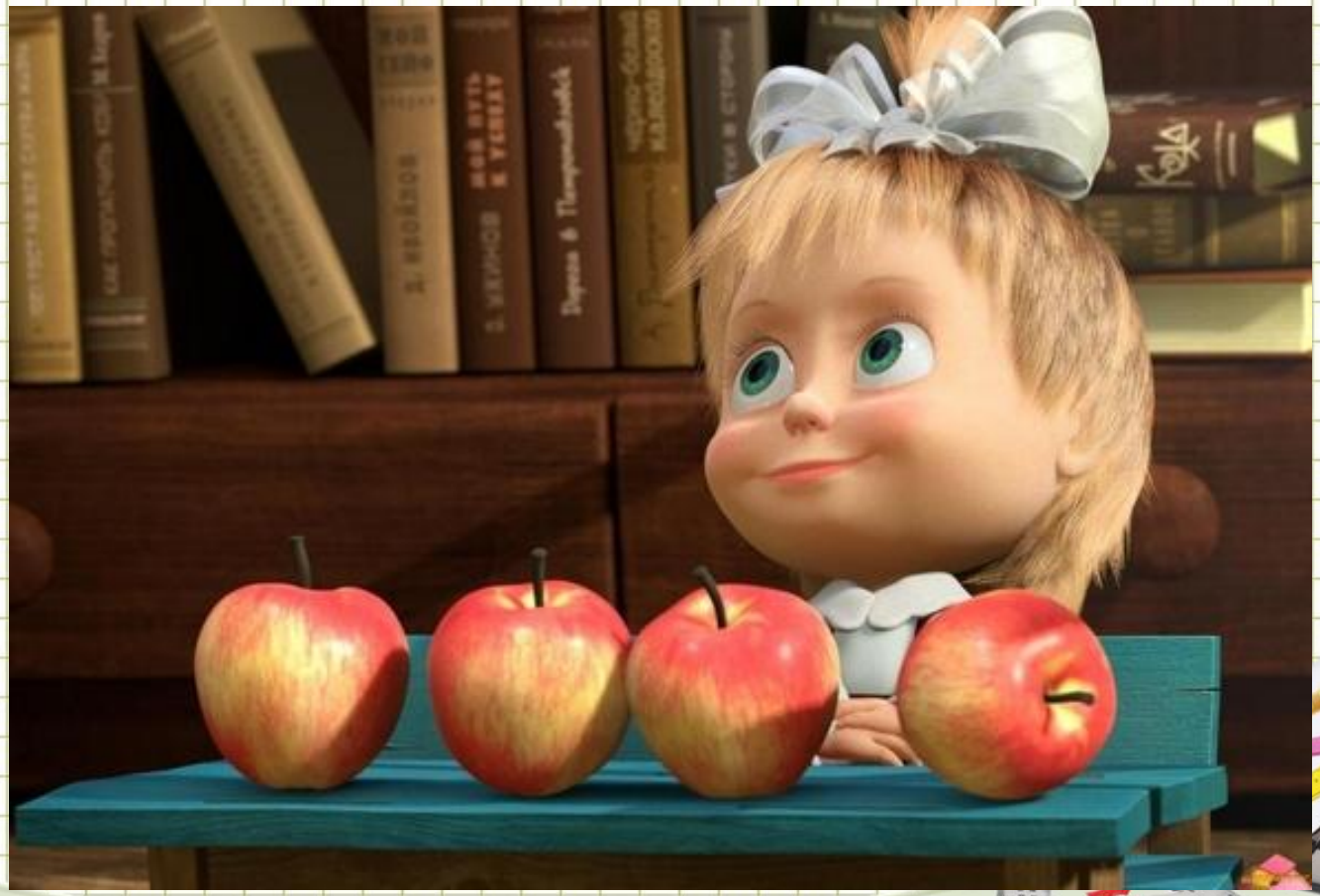

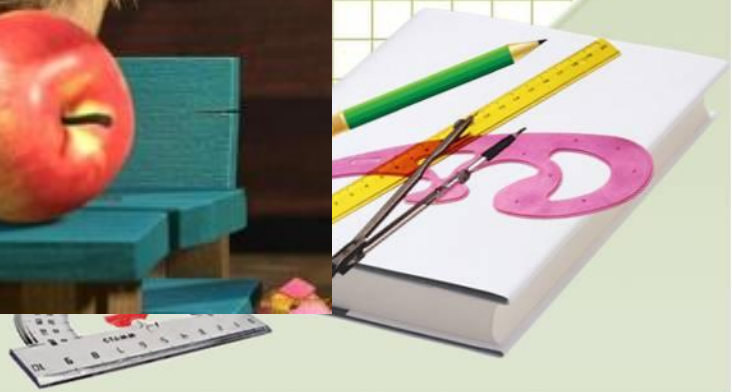

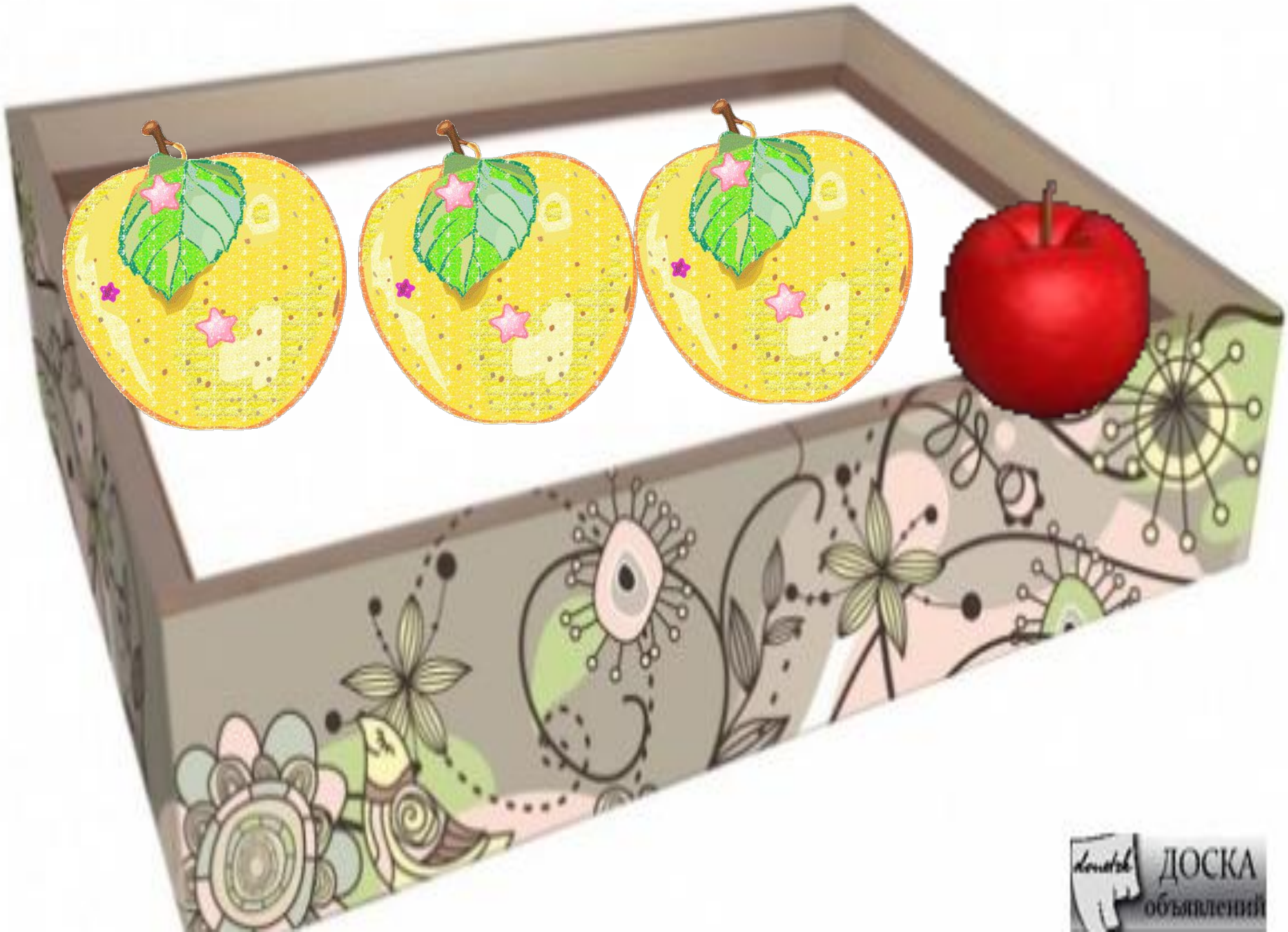

На столе лежало 4 яблока. Одно из них разрезали пополам и положили на стол. Сколько яблок на столе?

ДОСКА
объявлений

Когда черной кошке лучше всего пробраться в дом?

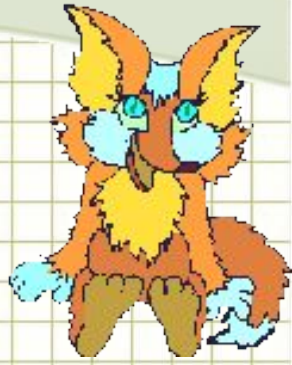

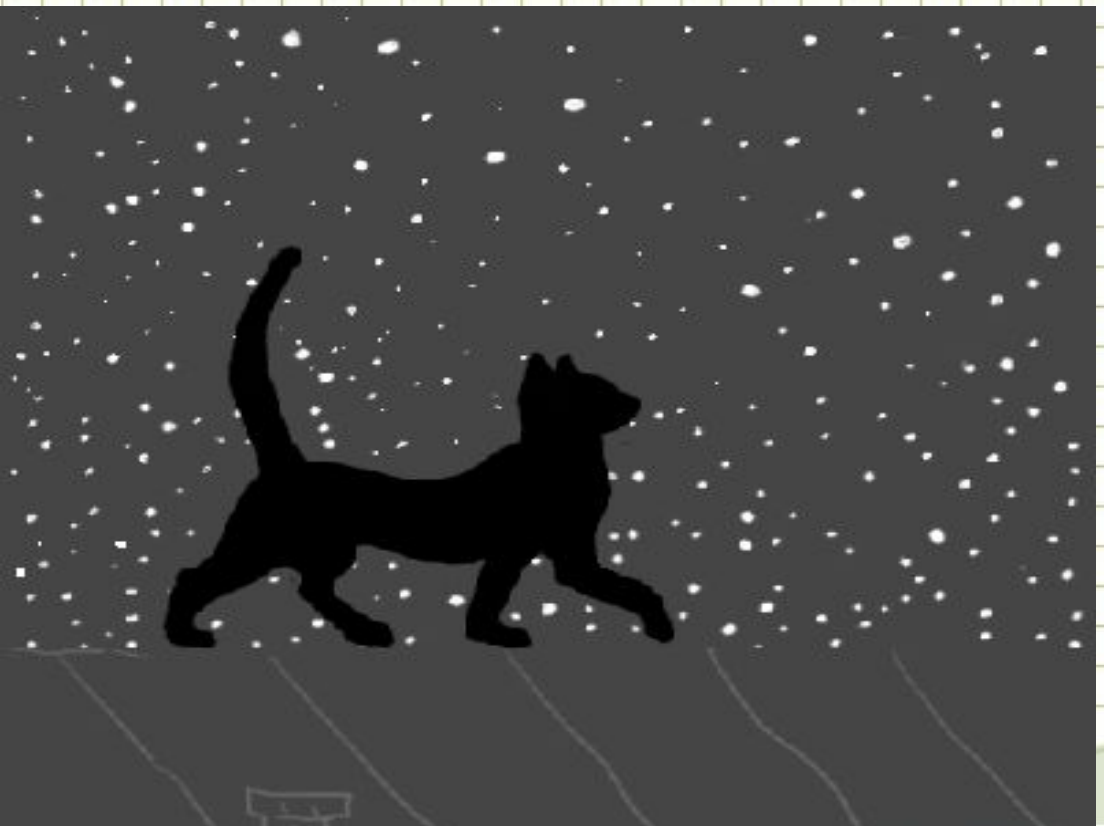

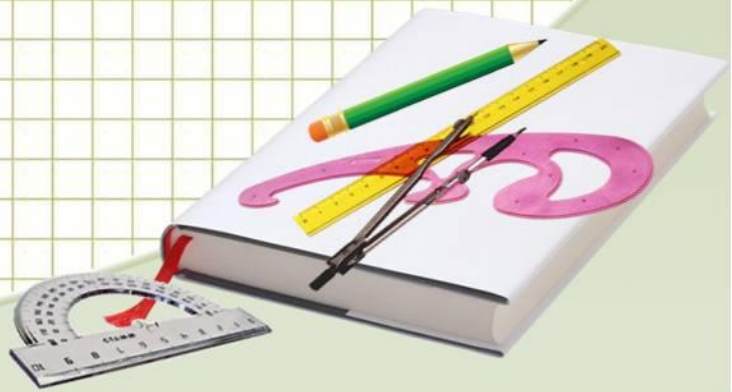

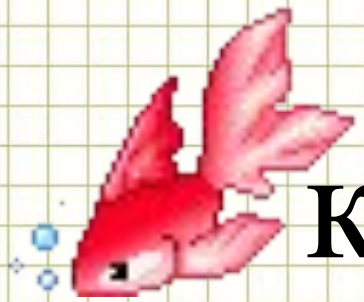

Какое колесо не крутится при правом повороте?

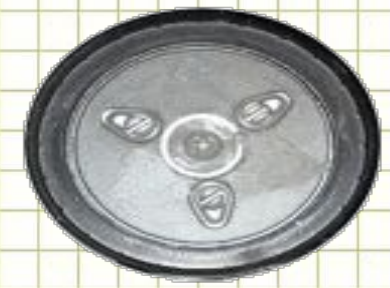

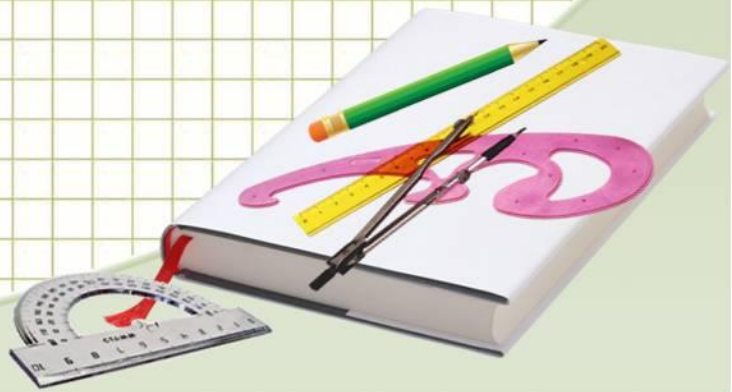