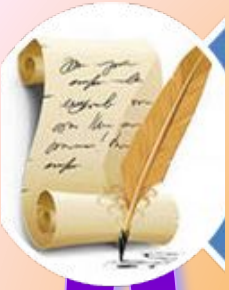

Занятие 3

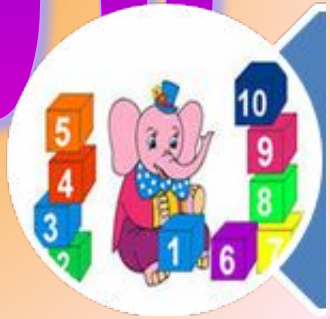

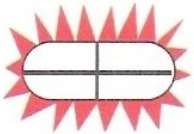

СЛОВО. СЛОГ.

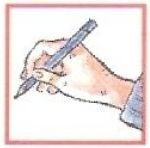

1. Раздели слова на слоги.

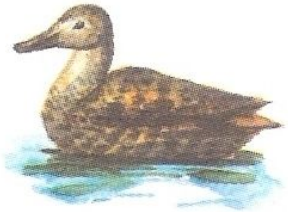

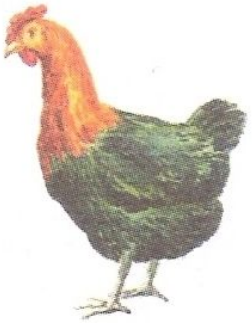

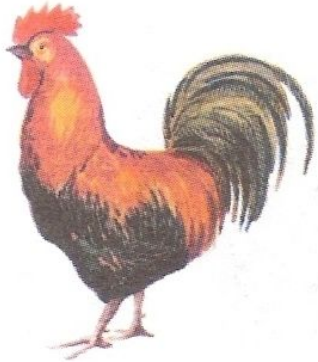

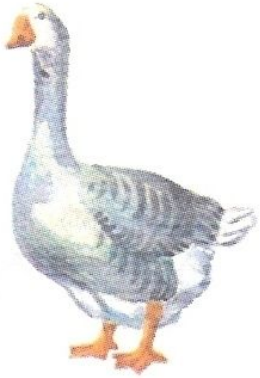

_____ _____ _____ _____

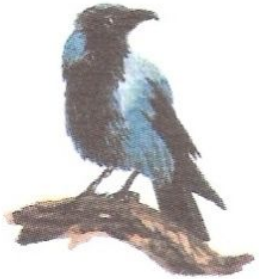

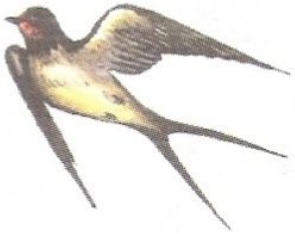

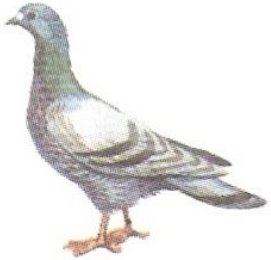

_____ _____ _____

Составь предложения. Начерти схему.

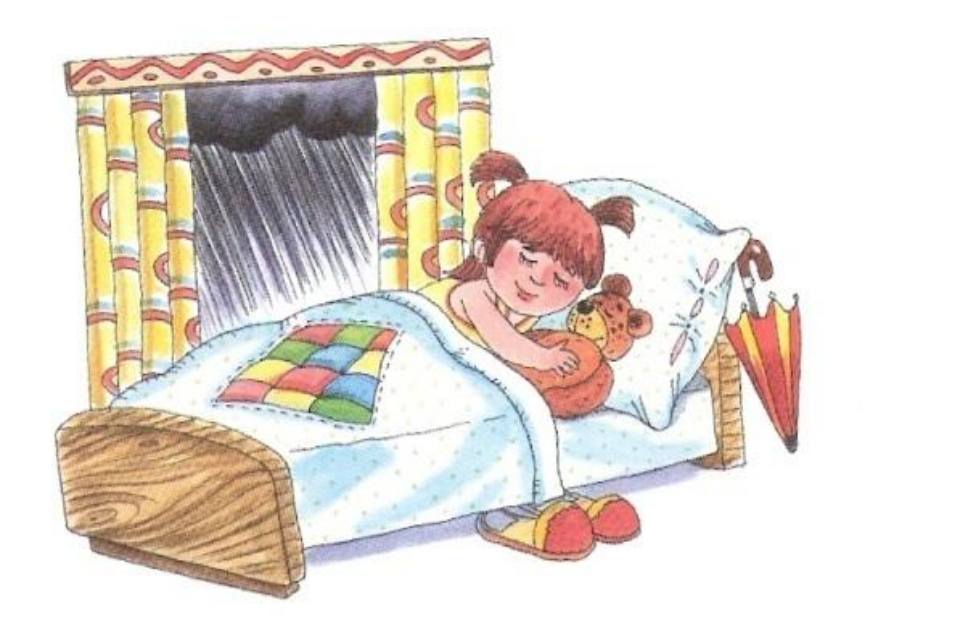

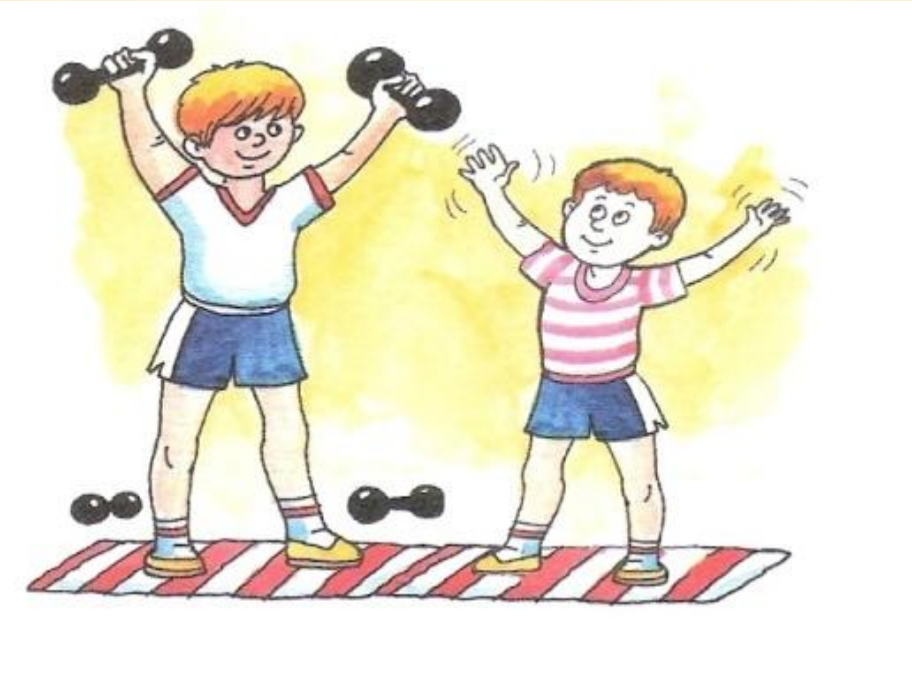

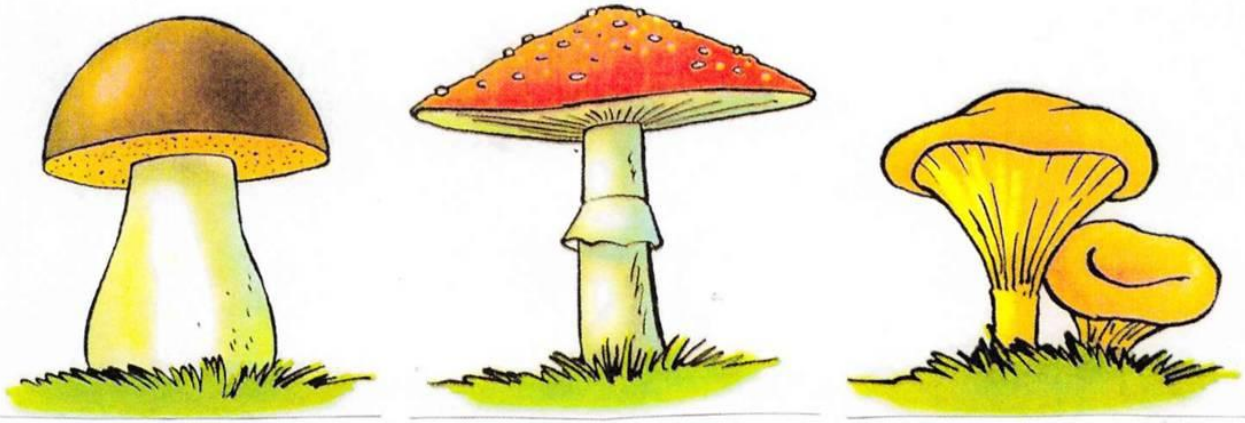

Пройди по лабиринту. Нарисуй дорожку съедобному грибу. Назови все грибы.

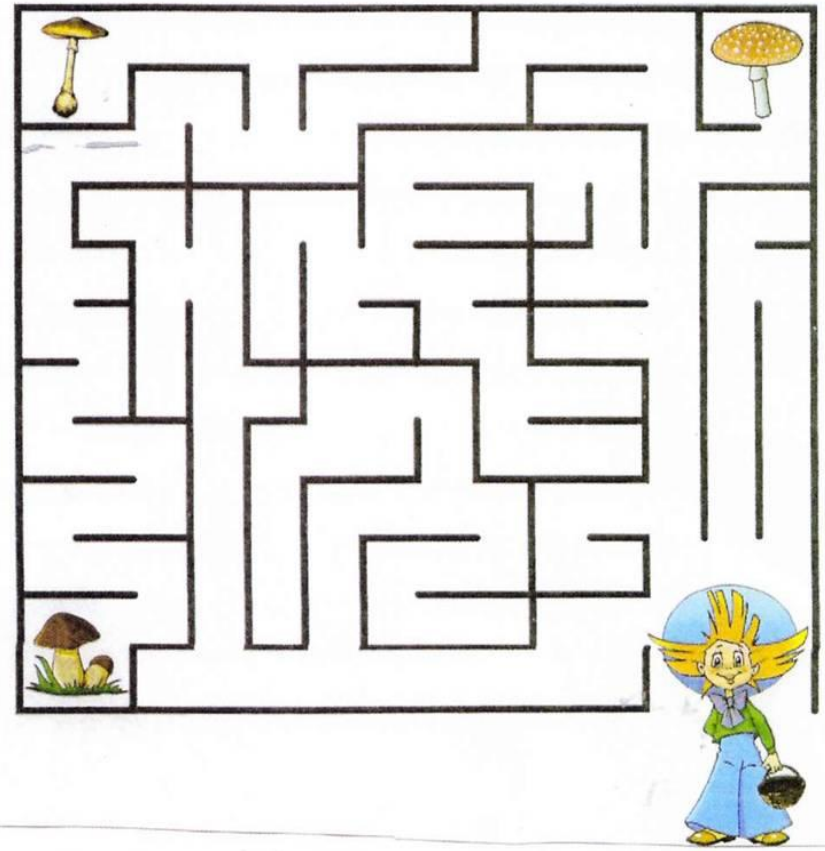

Нарисуй тучку и дождик.

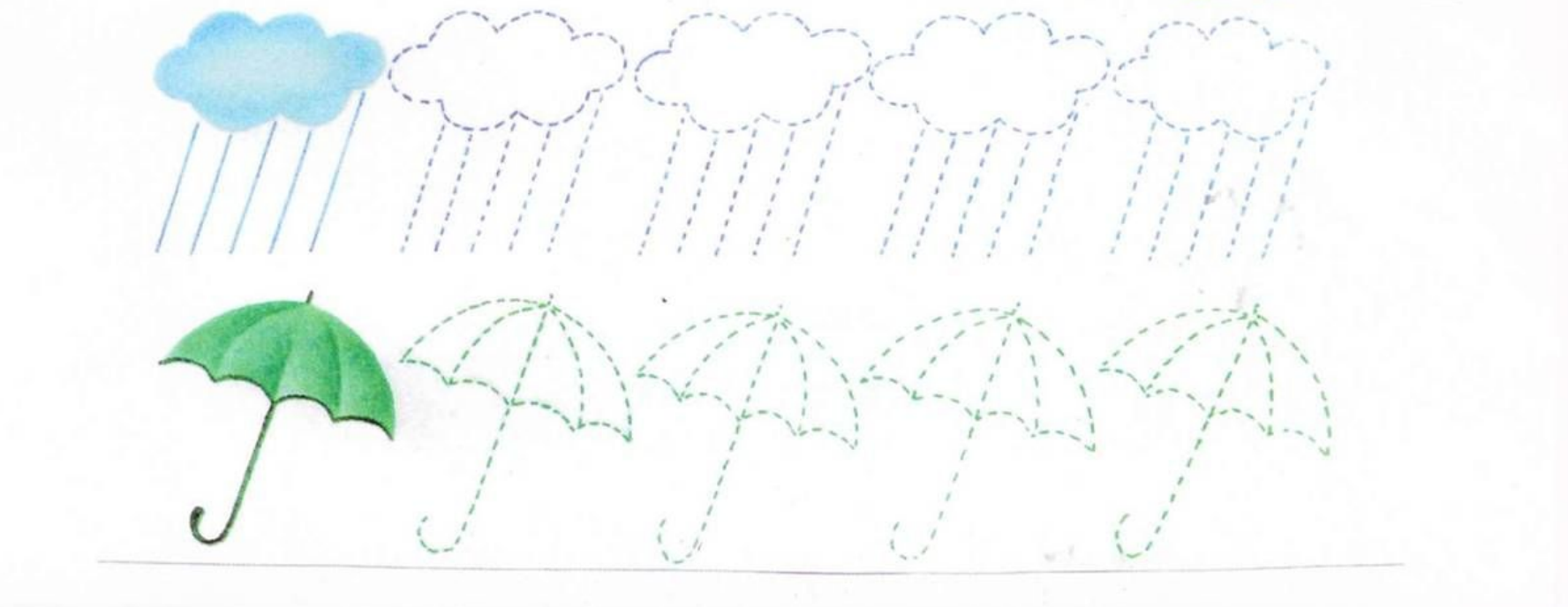

Спрячься под зонтик.

Равенства и неравенства

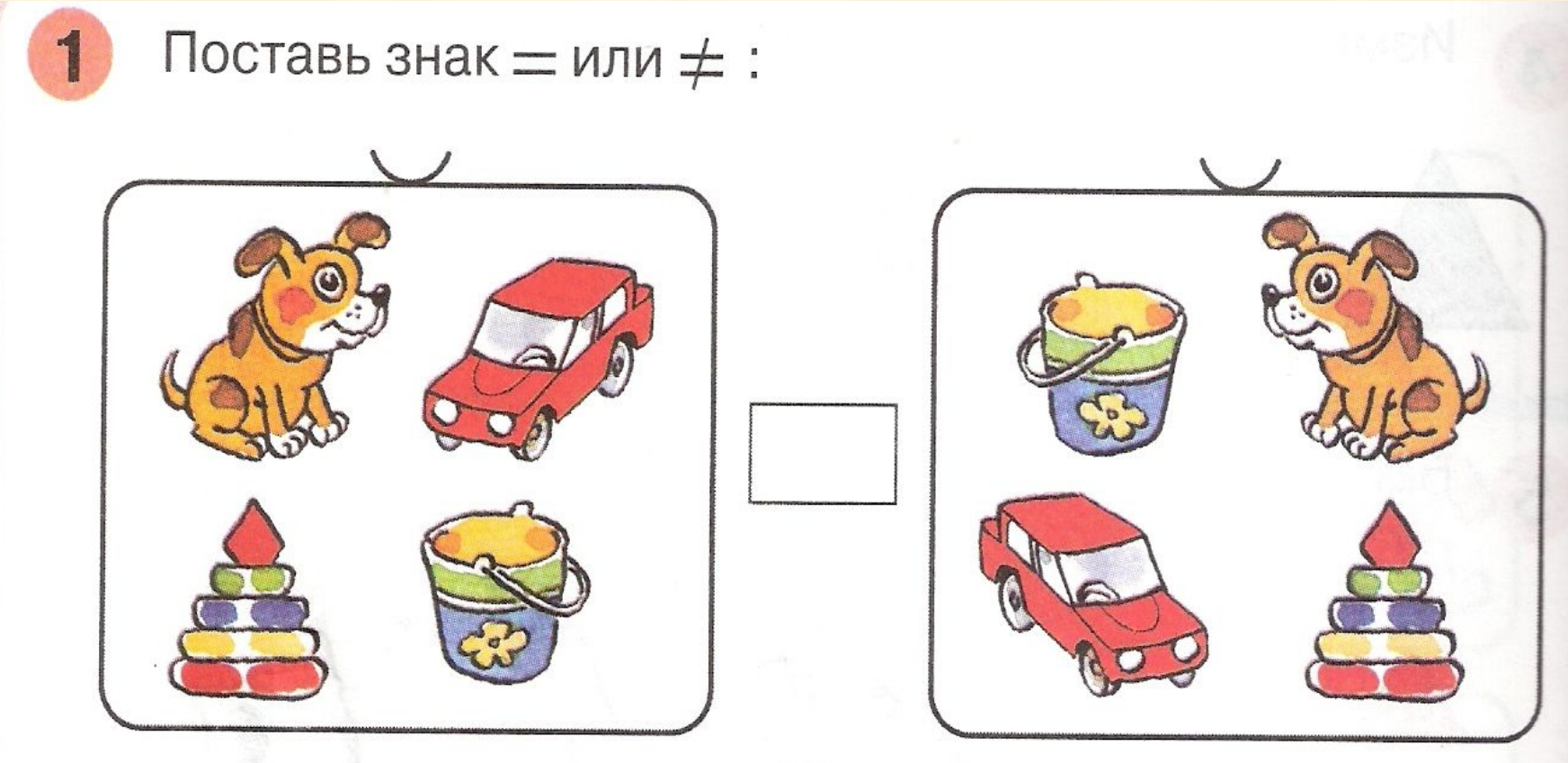

Равенства и неравенства

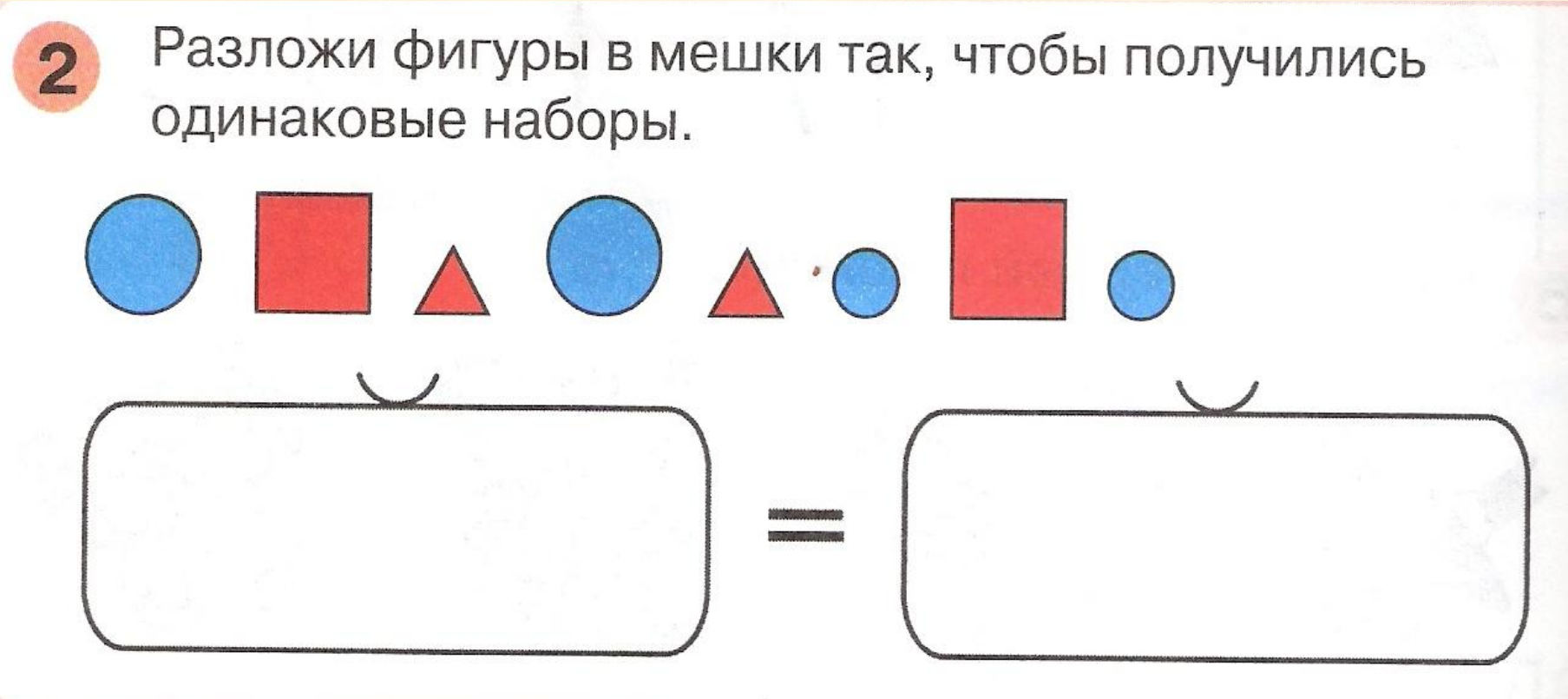

Равенства и неравенства

3 Нарисуй фигуры в мешках так, чтобы все знаки были расставлены верно.

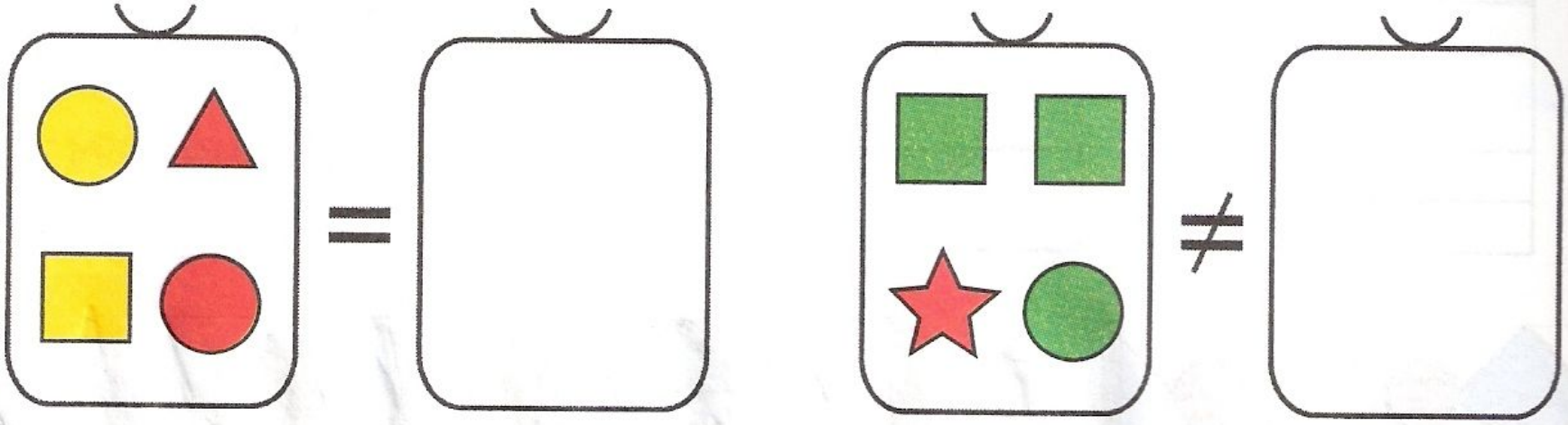

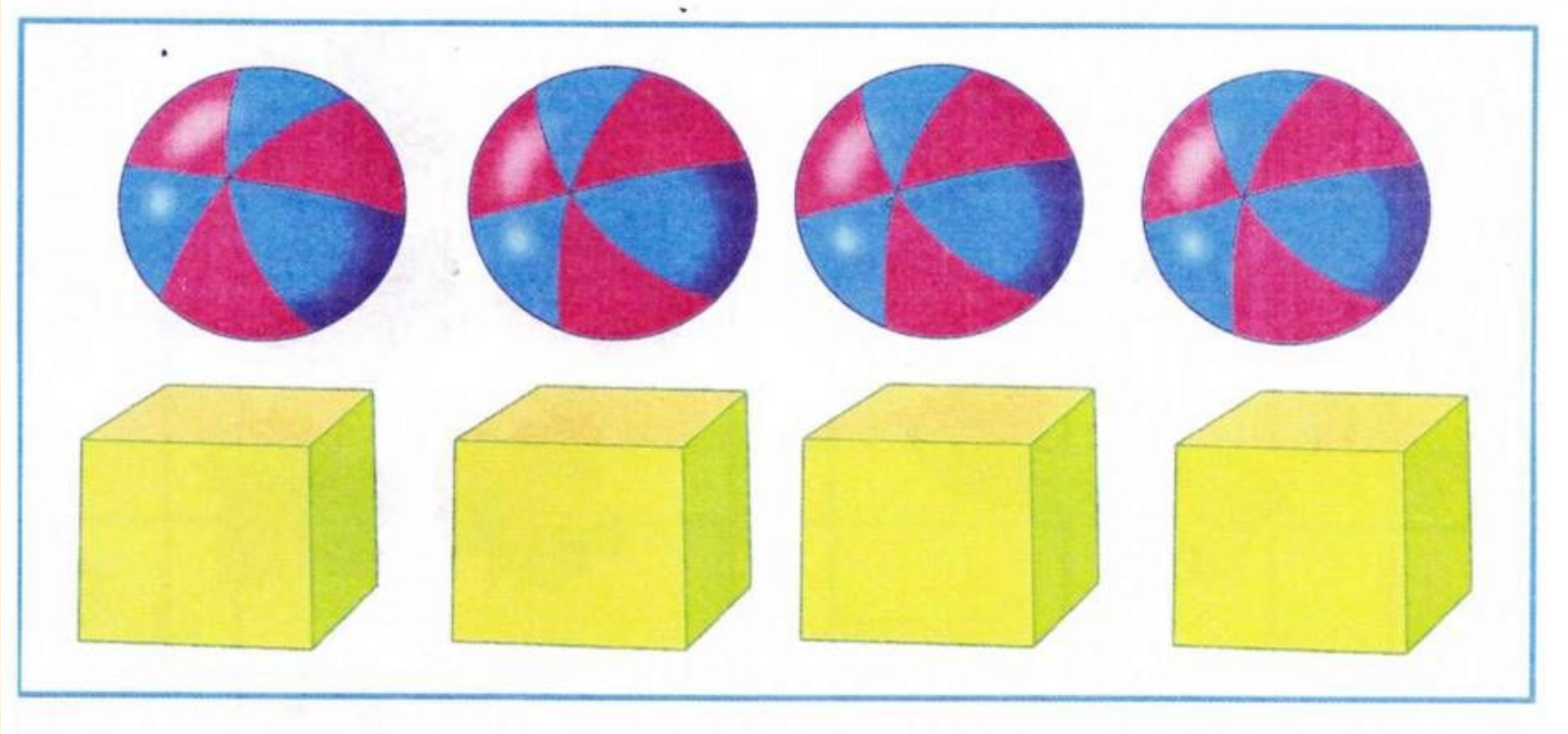

Сравни количество предметов в каждой рамке.
Чего больше, а чего меньше? На сколько?
Как сделать, чтобы игрушек стало поровну?

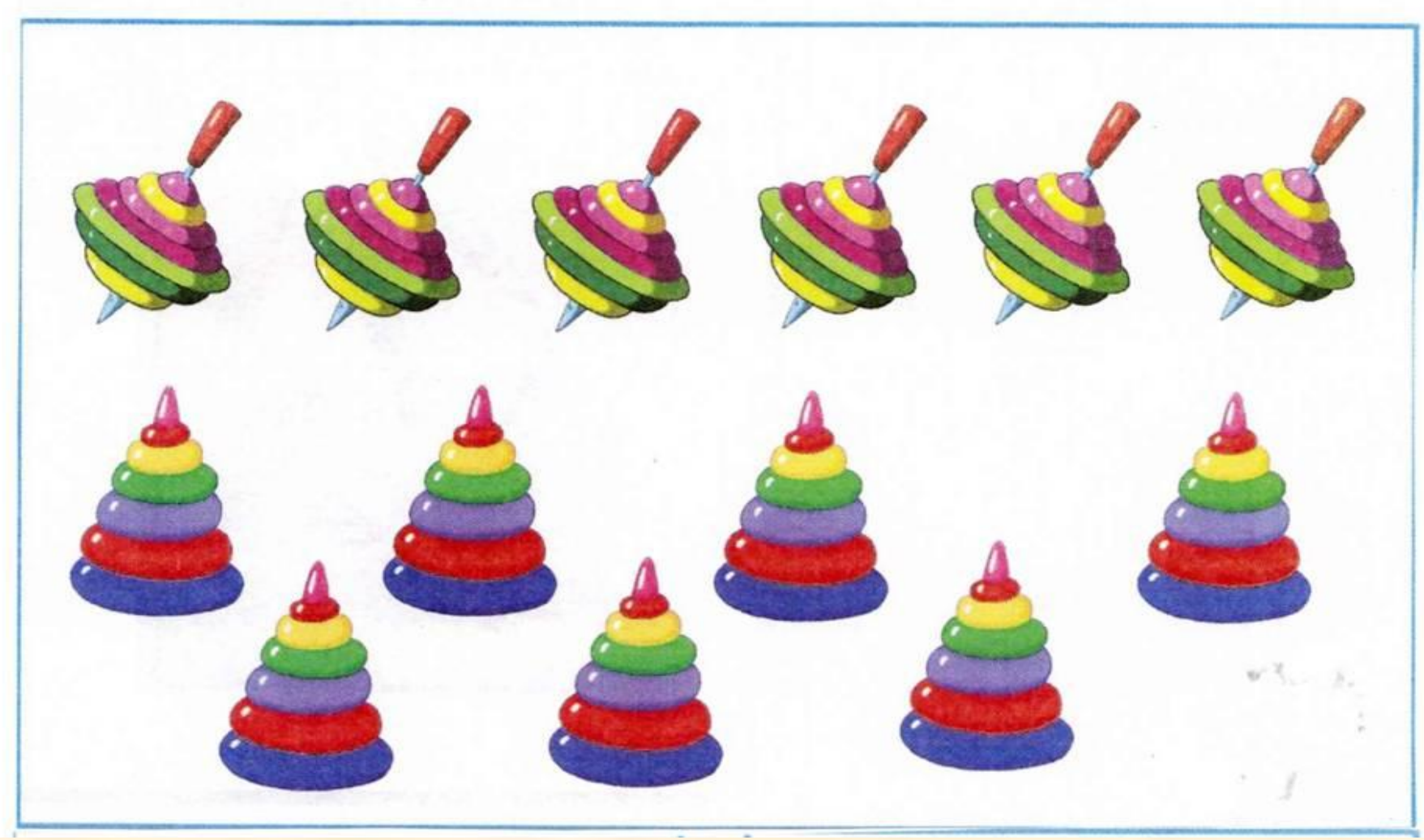

Сравни количество предметов в каждой рамке.
Чего больше, а чего меньше? На сколько?
Как сделать, чтобы игрушек стало поровну?

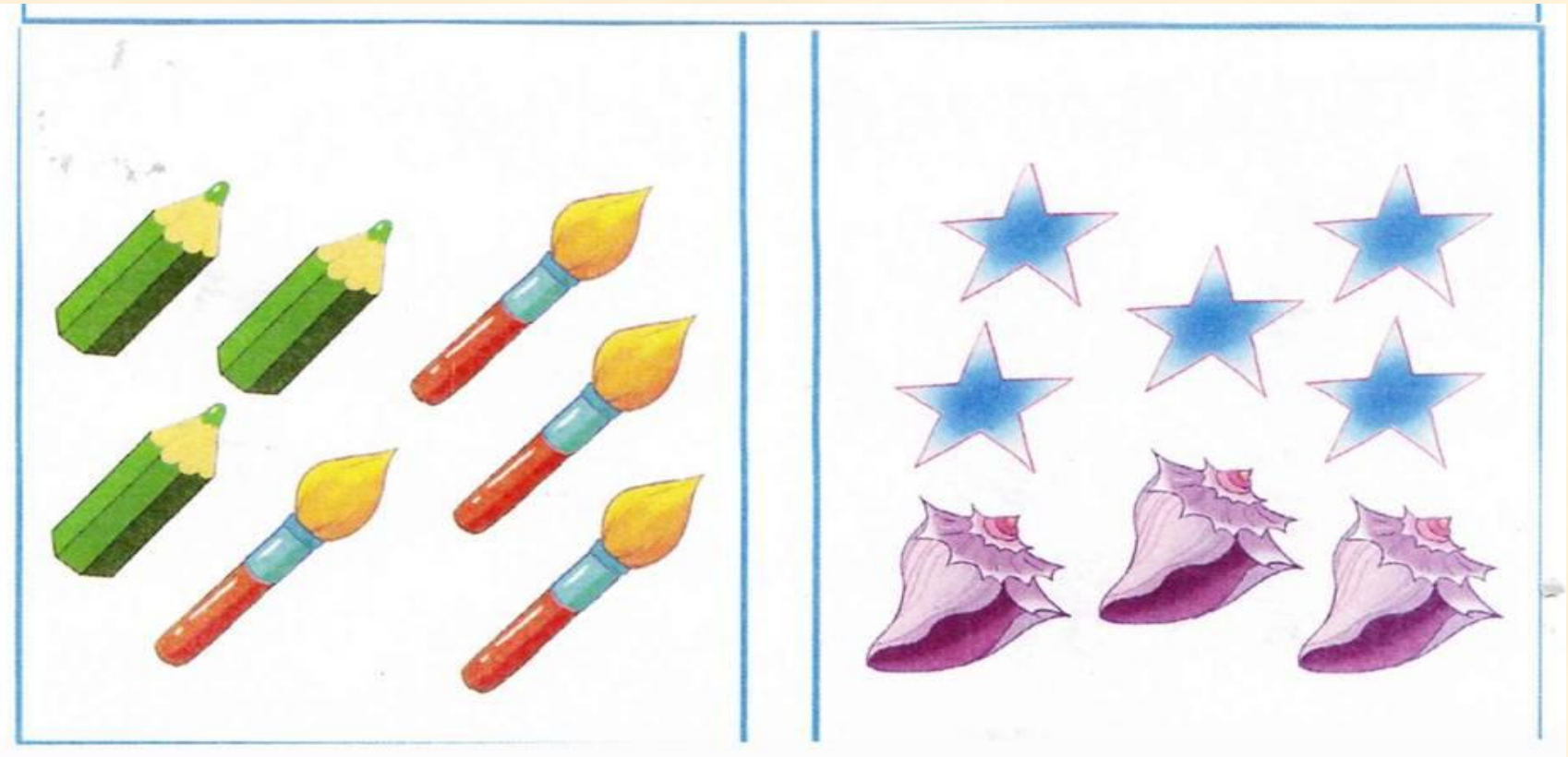

Сравни количество предметов в каждой рамке.
Чего больше, а чего меньше? На сколько?
Как сделать, чтобы игрушек стало поровну?

Молодцы!