Решение задач с величинами: цена, количество, стоимость

Шитова Ирина Георгиевна
ЮВАО ГБОУ СОШ № 1935

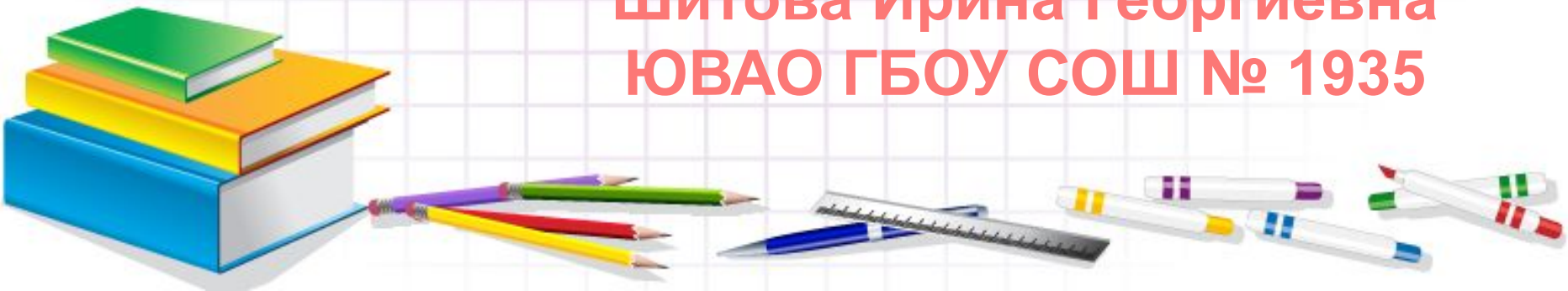

Нахождение стоимости

	Цена	Количество	Стоимость
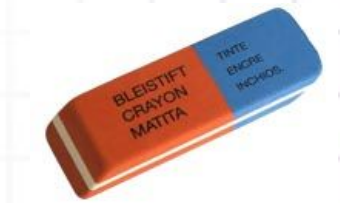	3 р.	2 шт.	? р.
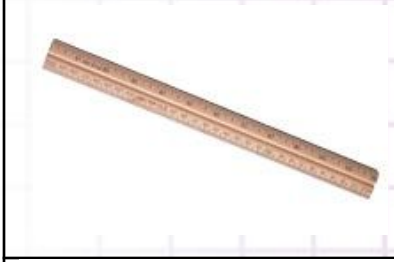	2 р.	5 шт.	? р.
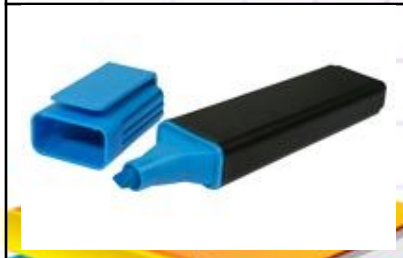	4 р.	2 шт.	? р.

Нахождение количества

	Цена	Количество	Стоимость
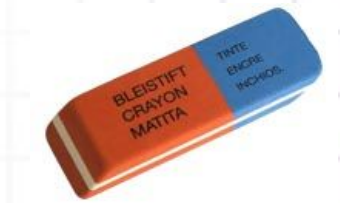	3 р.	? шт.	6 р.
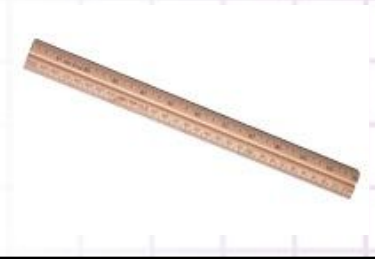	2 р.	? шт.	10 р.
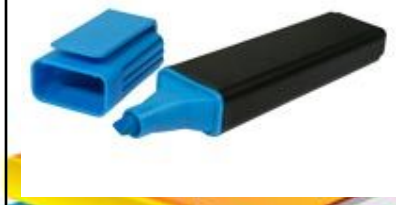	4 р.	? шт.	8 р.

Нахождение цены

	Цена :	Количество :	Стоимость •
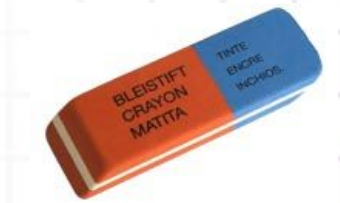	? р.	2 шт.	6 р.
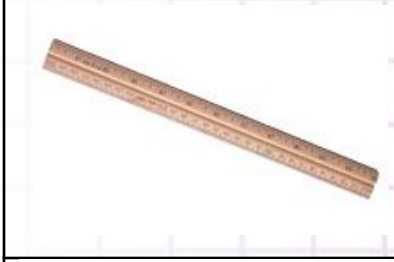	? р.	5 шт.	10 р.
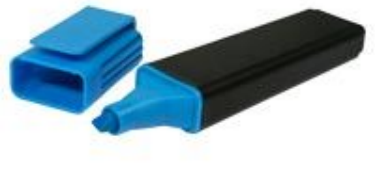	? р.	2 шт.	8 р.

Нахождение цены, количества, стоимости

	Цена :	Количество :	Стоимость •
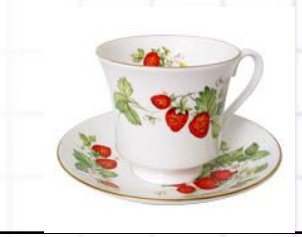	6 р.	2 шт.	? р.
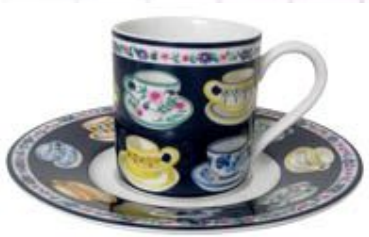	10 р.	? шт.	30 р.
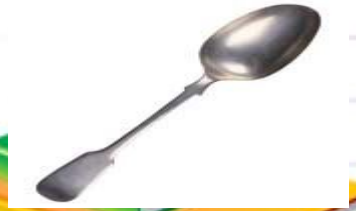	? р.	4 шт.	8 р.

Нахождение цены, количества, стоимости

	Цена :	Количество :	Стоимость •
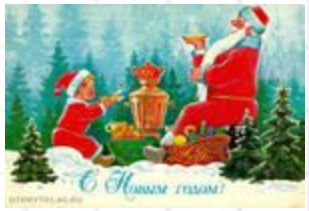	3 р.	5 шт.	? р.
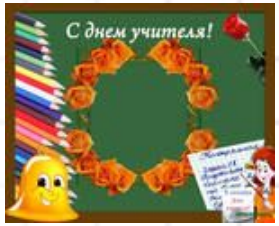	4 р.	? шт.	12 р.
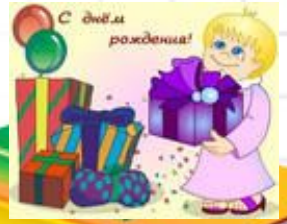	? р.	3 шт.	18 р.

Нахождение цены, количества, стоимости

	Цена :	Количество :	Стоимость •
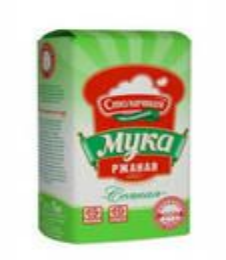	8 р.	3 шт.	? р.
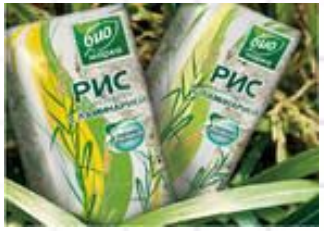	6 р.	? шт.	18 р.
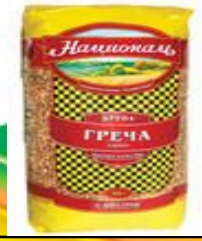	? р.	3 шт.	30 р.

Нахождение цены, количества, стоимости

	Цена :	Количество :	Стоимость •
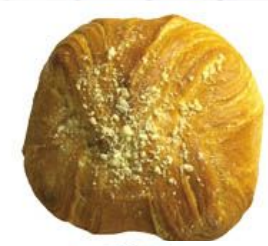	7 р.	3 шт.	? р.
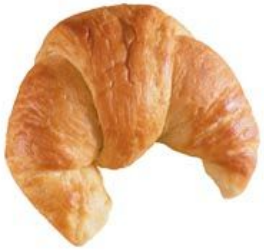	6 р.	? шт.	12 р.
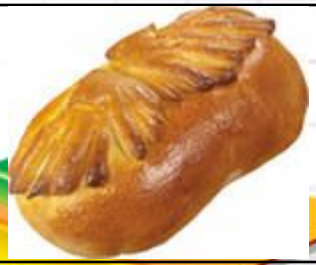	? р.	4 шт.	40 р.

Нахождение цены, количества, стоимости

	Цена :	Количество :	Стоимость ·
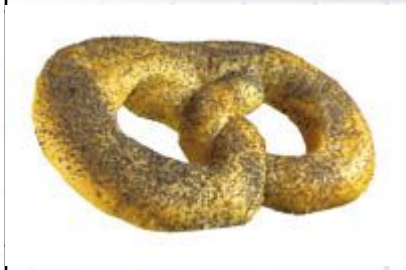	3 р.	8 шт.	? р.
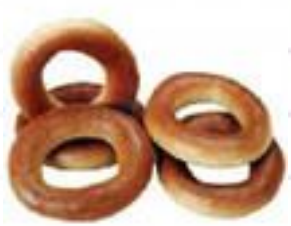	4 р.	? шт.	16 р.
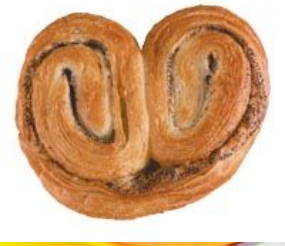	? р.	10 шт.	20 р.

Нахождение цены, количества, стоимости

	Цена :	Количество :	Стоимость •
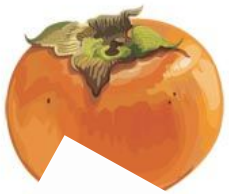	9 р.	2 шт.	? р.
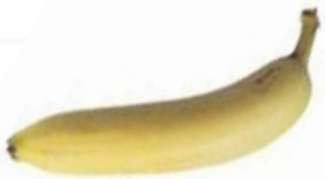	7 р.	? шт.	70 р.
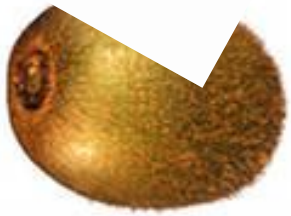	? р.	4 шт.	40 р.

Нахождение цены, количества, стоимости

	Цена :	Количество :	Стоимость ·
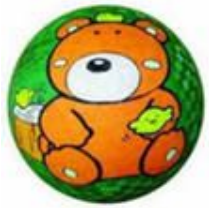	7 р.	4 шт.	? р.
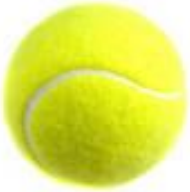	3 р.	? шт.	18 р.
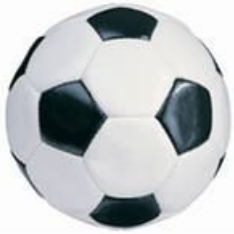	? р.	5 шт.	50 р.

Решить задачу

Одна наклейка стоит 5 рублей. Сколько стоят 3 таких наклейки?

	Цена	Количество	Стоимость
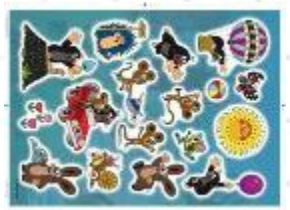	5 р.	3 шт.	? р.

5 · 3 = 15 (р.)

Ответ: 15 рублей стоят наклейки.

Решить задачу

Одна тетрадь стоит 2 рубля. Сколько таких тетрадей можно купить на 20 рублей?

	Цена	Количество	Стоимость
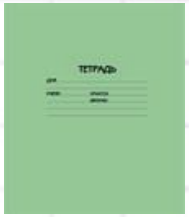	2 р.	? шт.	20 р.

20 : 2 = 10 (шт.)

Ответ: 10 тетрадей можно купить.

Решить задачу

Одна свеча стоит 3 рубля. Сколько стоят 8 таких свечей?

	Цена	Количество	Стоимость
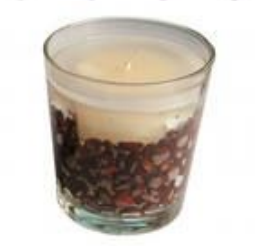	3 р.	8 шт.	? р.

$3 \cdot 8 = 24$ (р.)

Ответ: 24 рубля стоят свечи.