МБОУ «СОШ №6»

Построение чертежа фартука на поясе

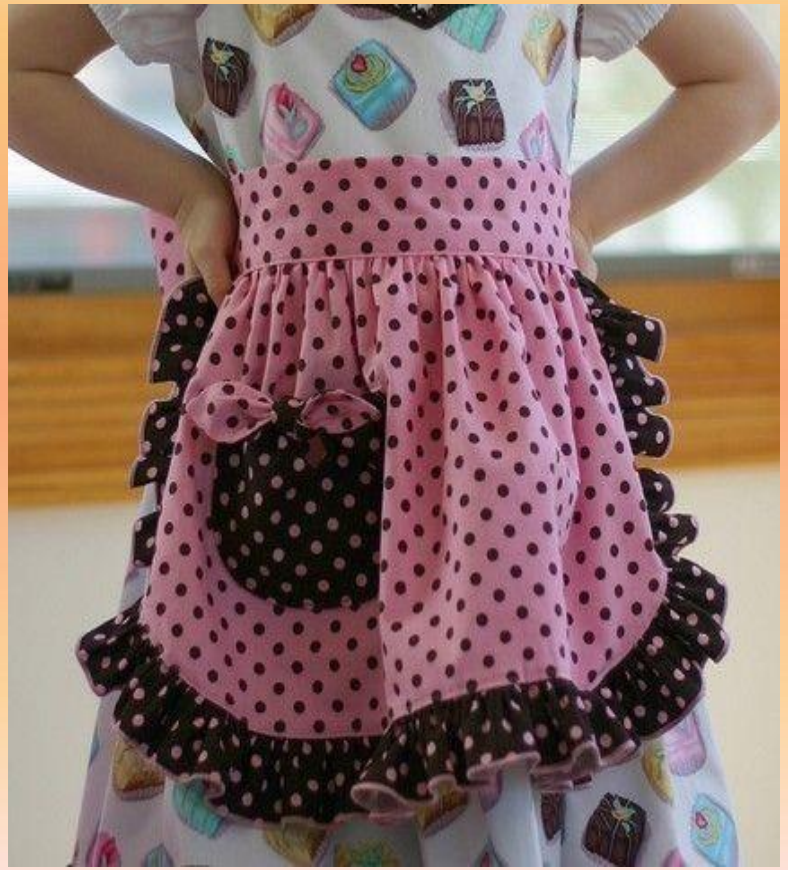

Цель:

- Построить чертеж фартука на поясе

Задачи:

- Научить обучающихся строить чертеж фартука на поясе.
- Развивать навык нанесения линий чертежа, моторику, глазомер.
- Воспитывать аккуратность, усидчивость.

Детали фартука

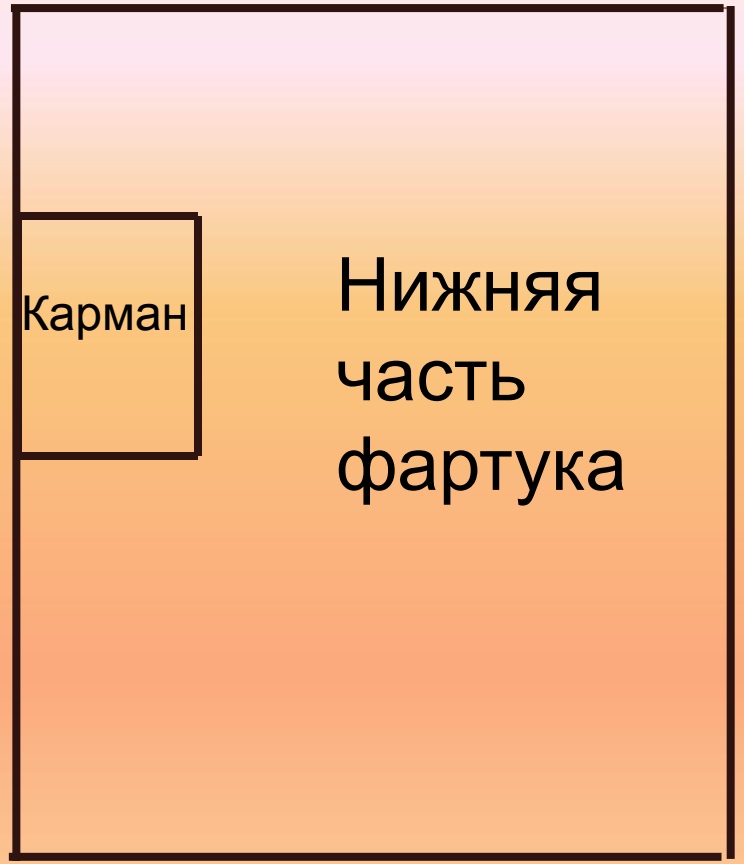

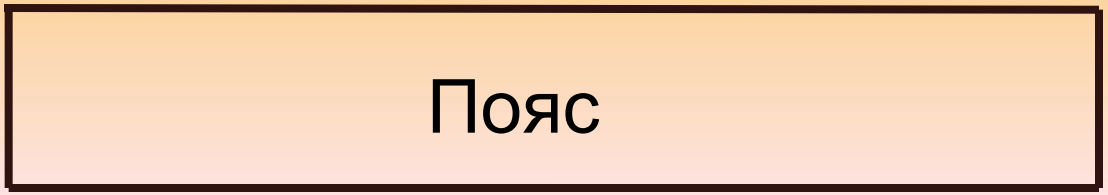

Для построения чертежа основы фартука снимают мерки:

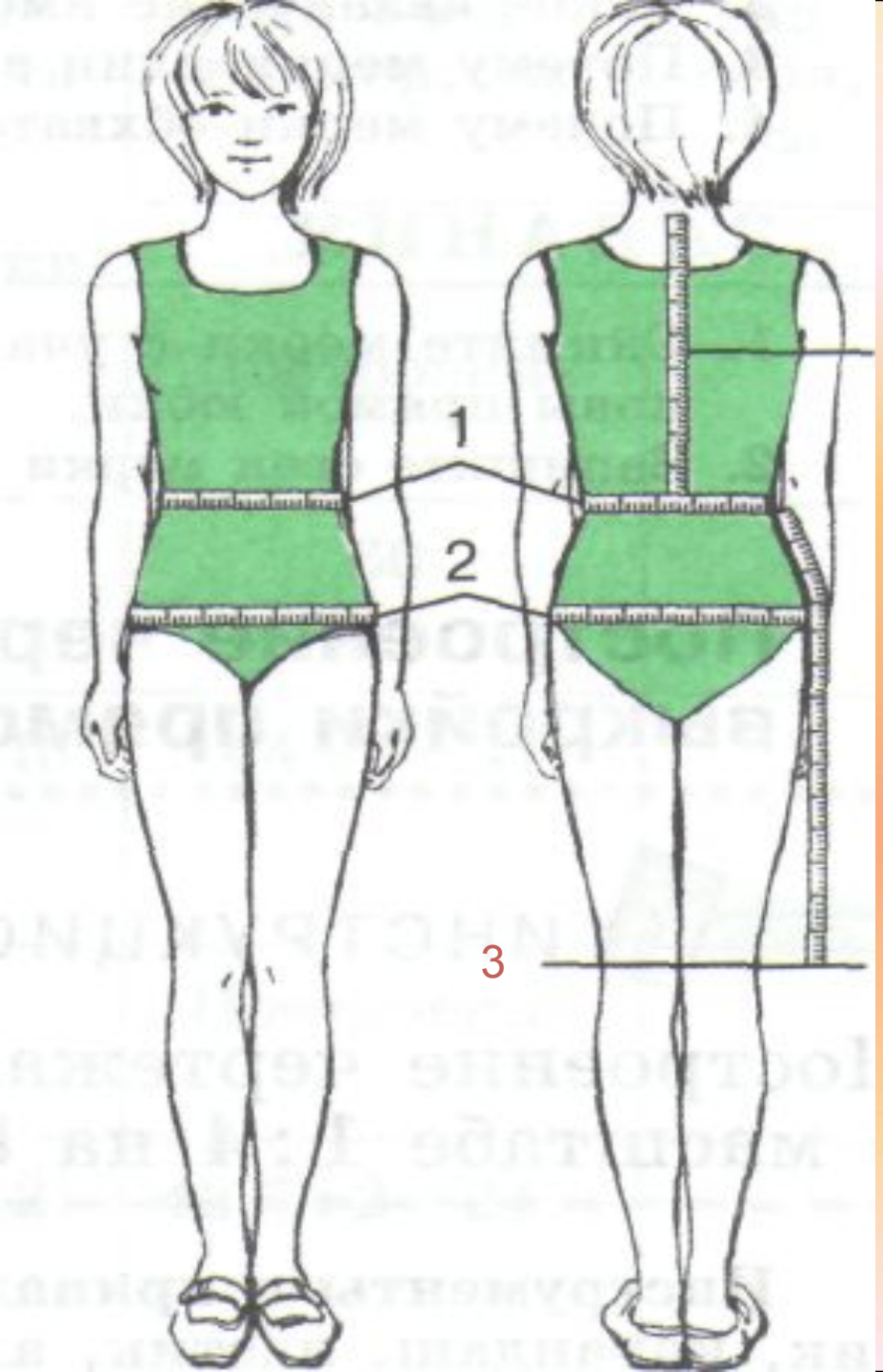

1-обхват талии;
2-обхват бедер;
3-длина изделия.

Мерки для построения чертежа фартука на поясе

Чертеж выполняют на правую половину фигуры, поэтому мерки обхватов записывают в половинном размере. Мерки длин записывают полностью.

№ п/п	Название мерок	Обозначение мерок	Назначение мерок
1	Полуобхват талии	Ст	Определение длины пояса
2	Полуобхват бедер	Сб	Определение ширины изделия
3	Длина изделия	Ди	Определение длины изделия
Прибавки		Пт – 1см Пб – 3см	Прибавка к полуобхвату талии Прибавка к полуобхвату бедер

Линии, используемые для построение чертежа

Наименование линий	Начертание линий	Применение
Сплошная основная		Обводка контуров основных деталей
Сплошная тонкая		Вспомогательные линии построения, выносные и размерные линии
Сплошная волнистая		Прерывание чертежа
Штриховая		Сгиб ткани, местоположение детали на выкройке
Штрихпунктирная		Оси симметрии детали или изображения

Последовательность построения чертежа фартука на поясе

1.

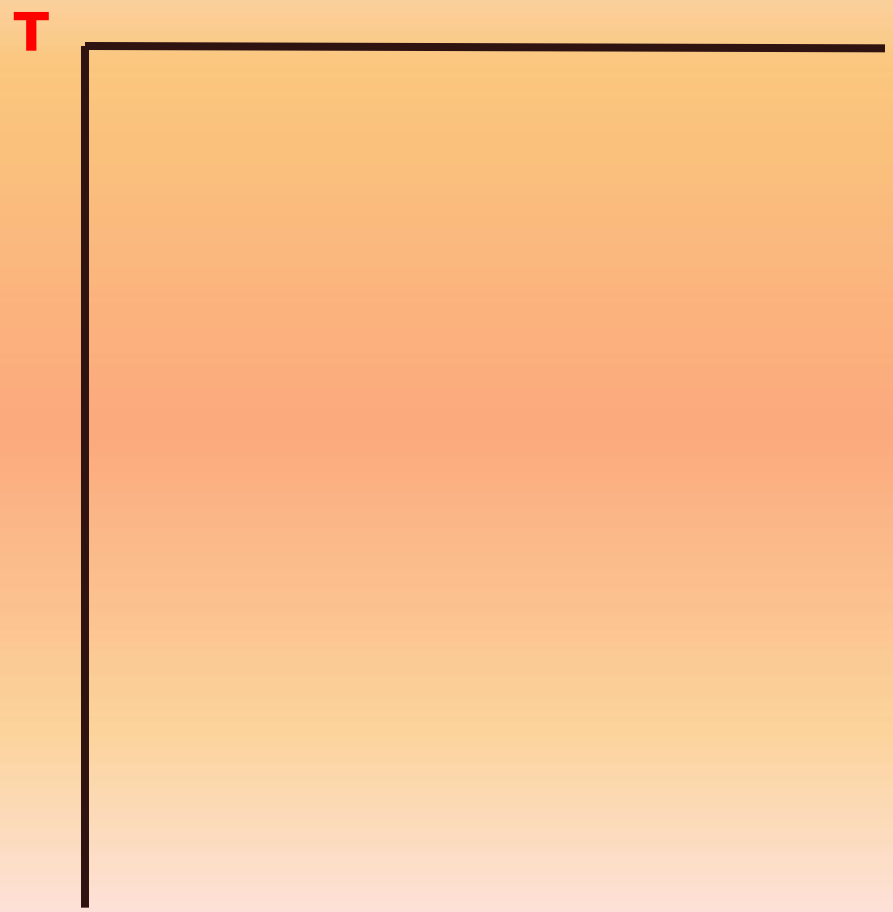

Построить прямой угол с вершиной в точке **Т.**

2.

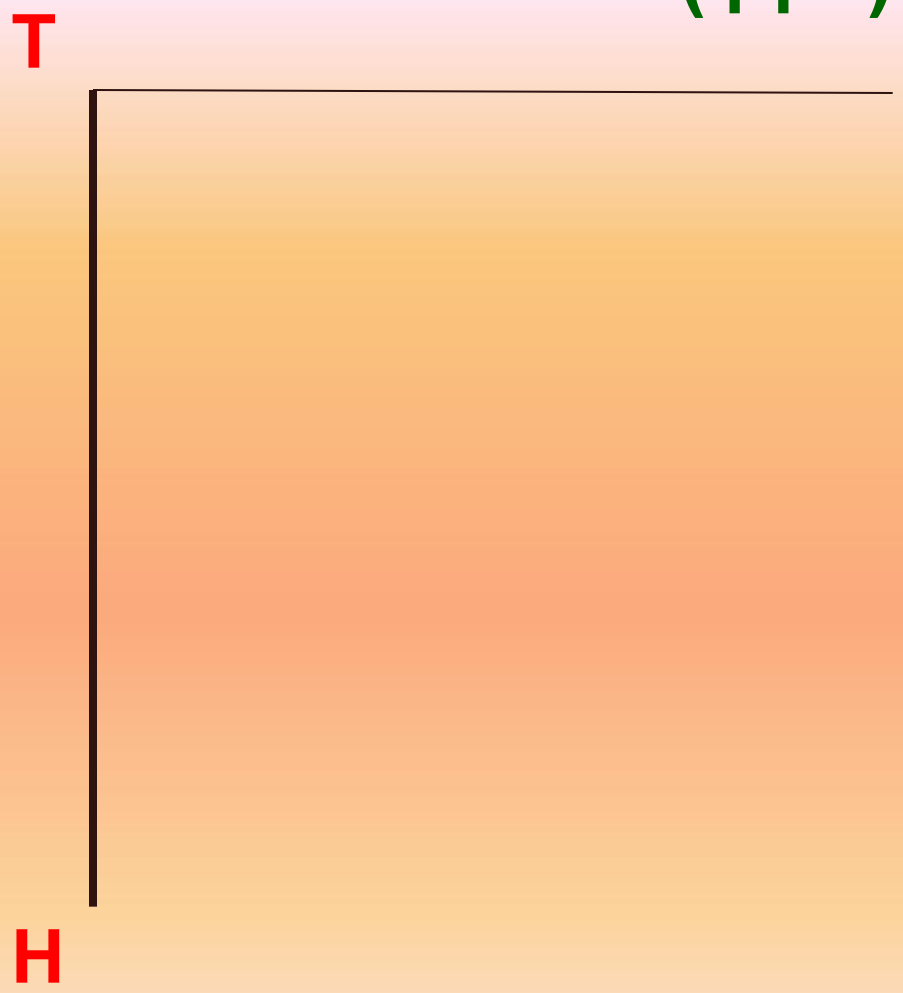

Из точки Т , отмерить ТН- длину изделия (Ди).

3.

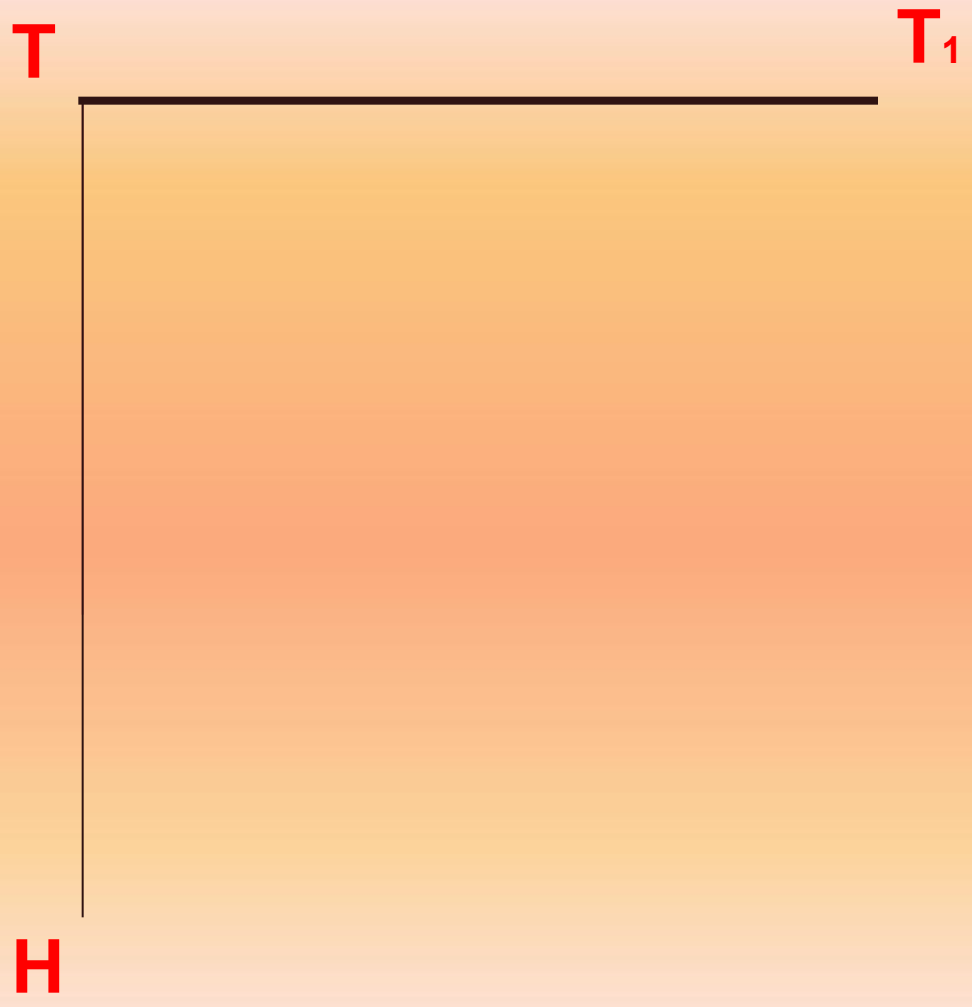

Из точки Т в правую сторону, отмерить $ТТ_1$ – ширину фартука (Сб:2 + 6)

4.

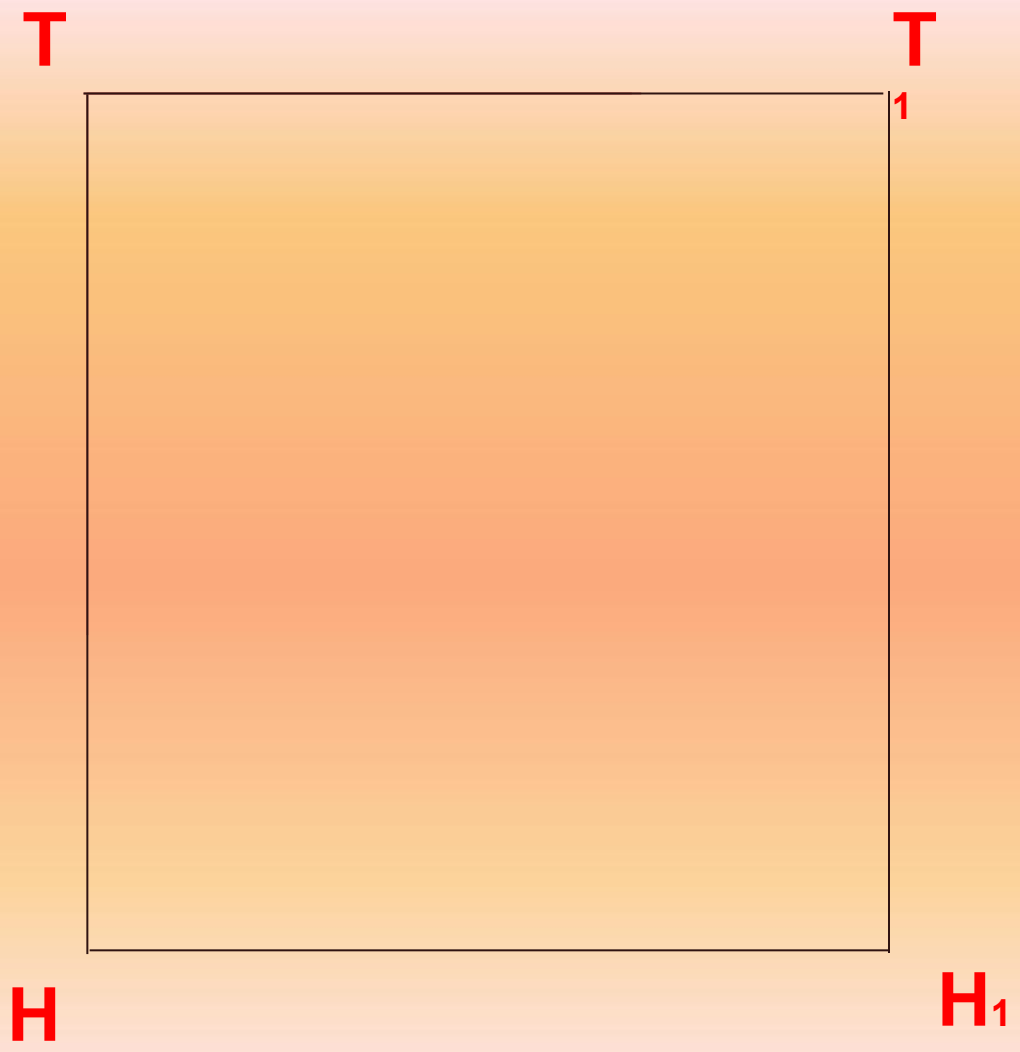

Построить прямоугольник с точками TT_1H_1H.

5.

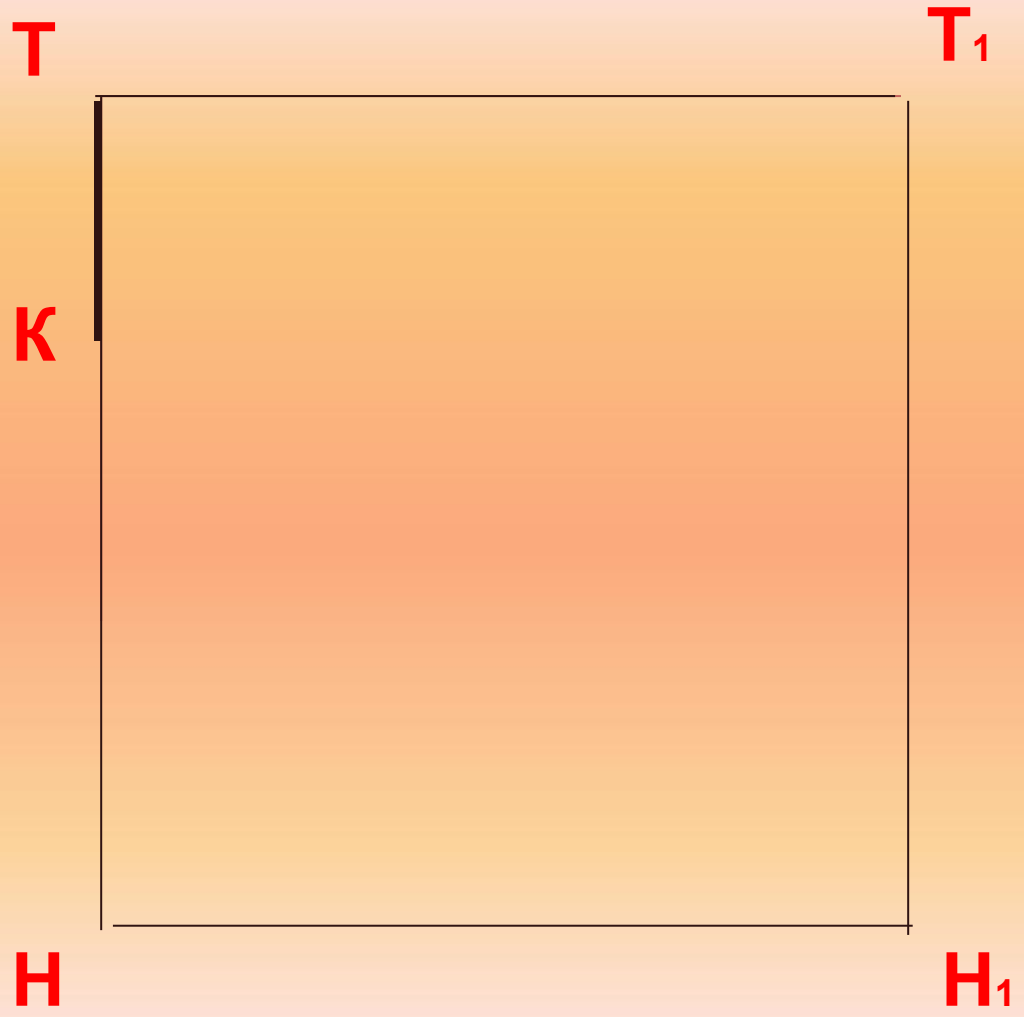

Определяем месторасположение кармана. Из точки Т отложить вниз 6см-ТК (величина постоянная)

6.

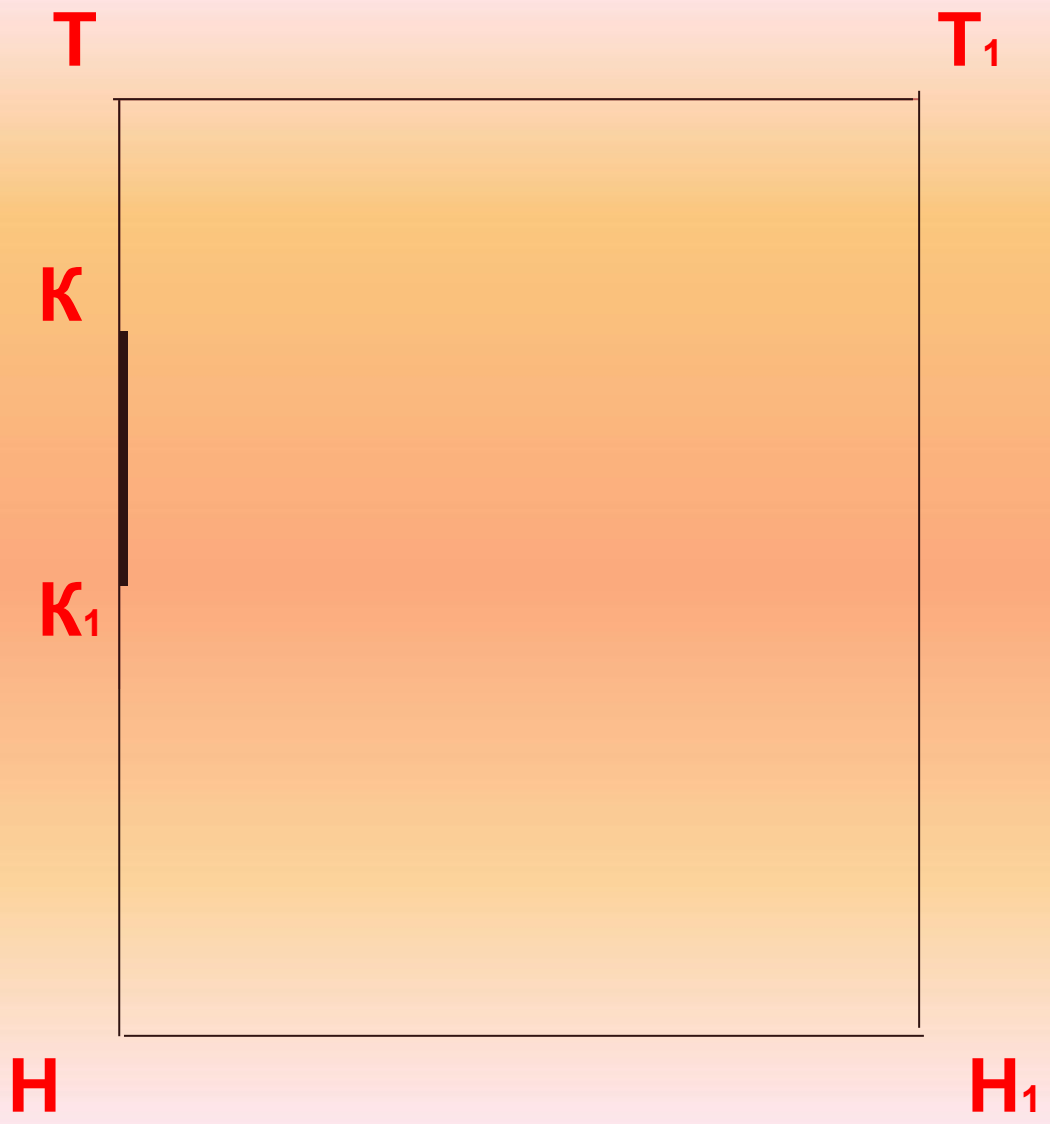

Определяем длину кармана.
От точки К вниз отложить 14см и поставить точку $К_1$ (величина постоянная)

7.

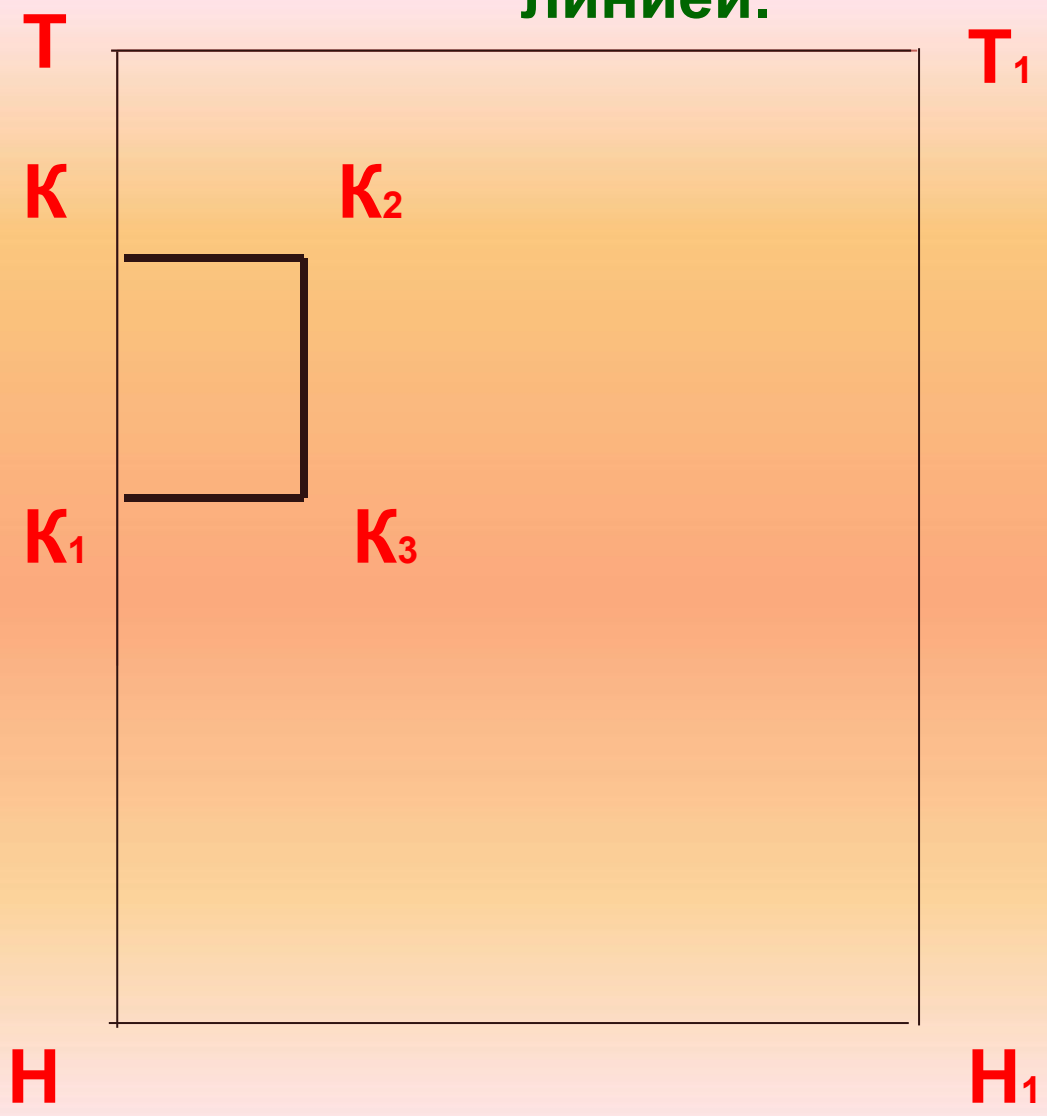

Определяем ширину кармана. Из точек К и $К_1$ в правую сторону отложить 10см, провести прямые линии и поставить точки $К_2$ и $К_3$. Соединить точки $К_2$ и $К_3$ прямой линией.

8.

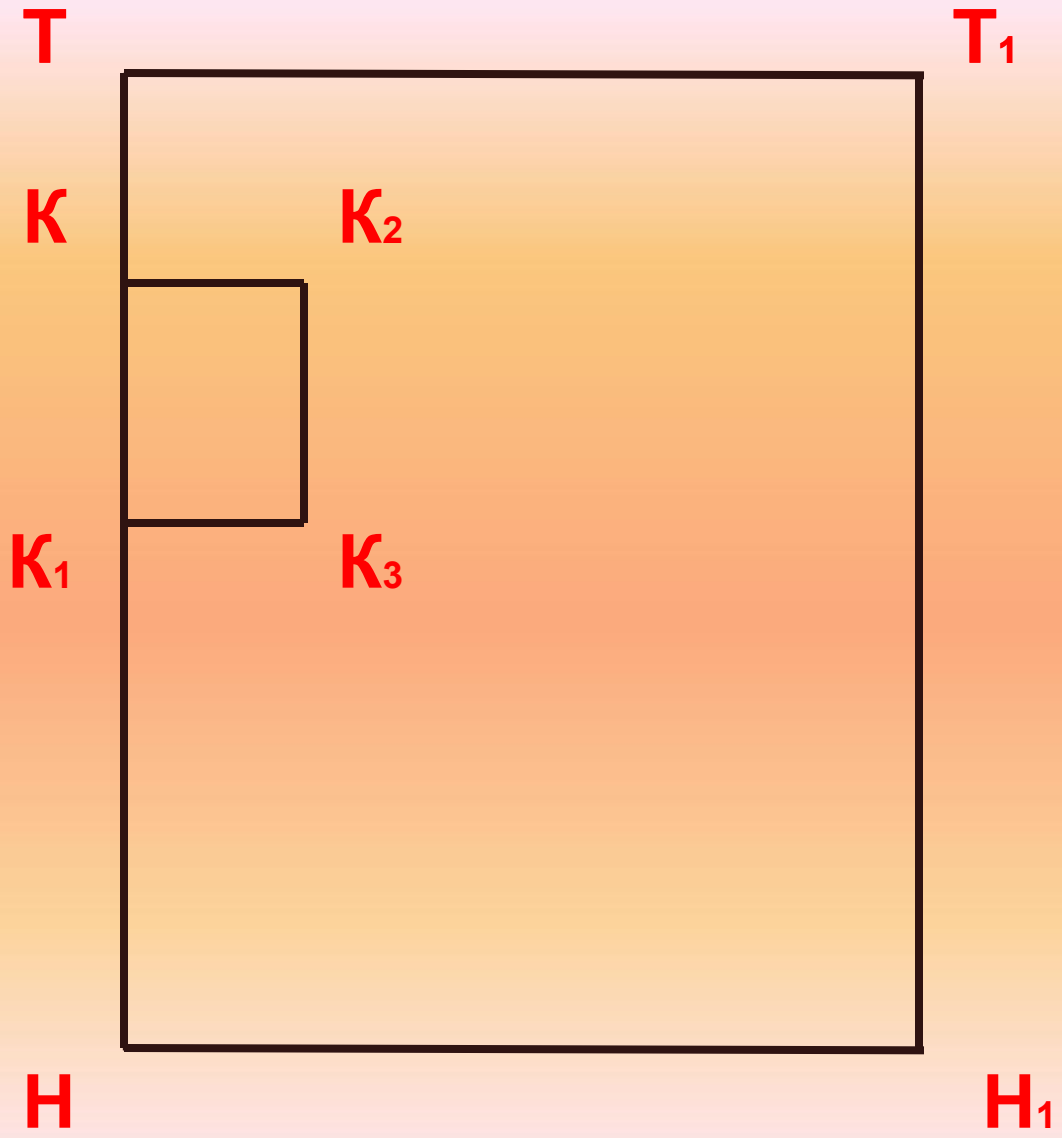

Обвести контур фартука сплошной основной линией.

9. Построение пояса.

Построить прямой угол с вершиной в точке П.

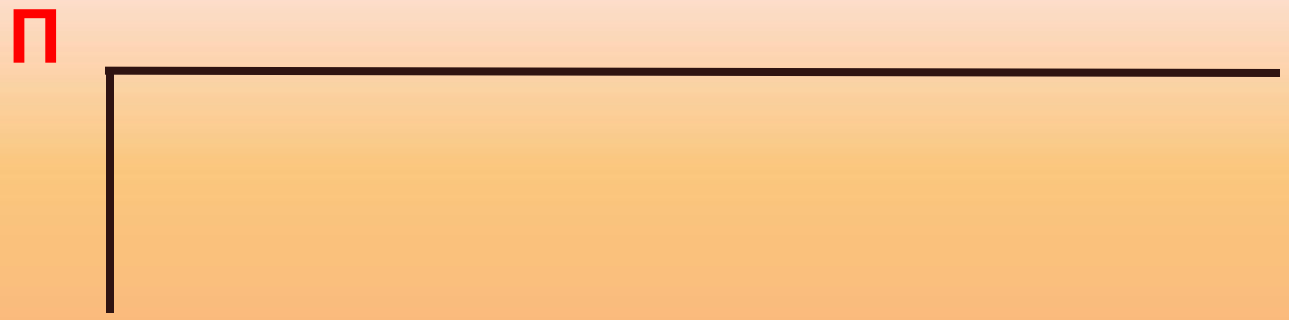

10.

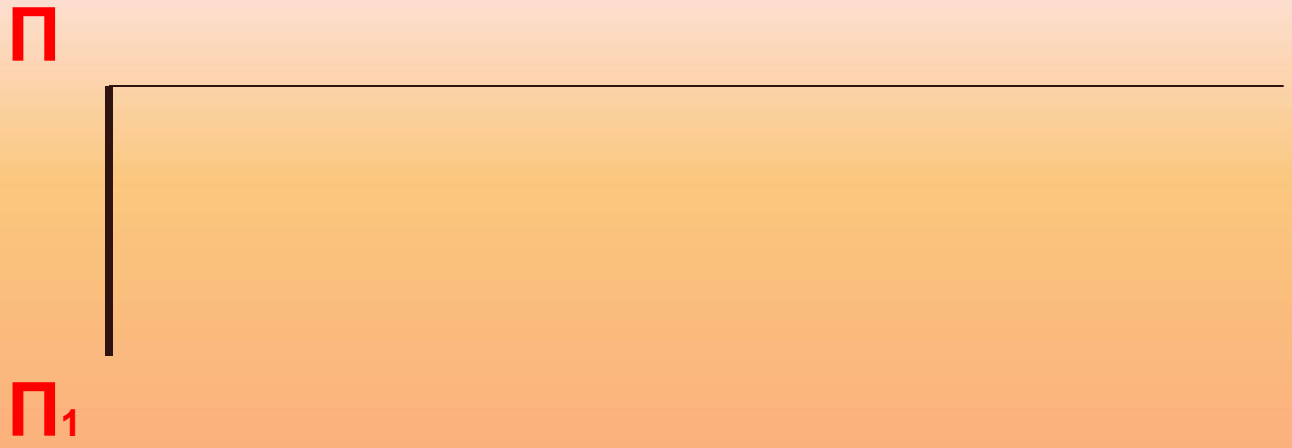

Из точки П отложить вниз ширину пояса равную 9см. Поставить точку $П_1$ (величина постоянная).

11.

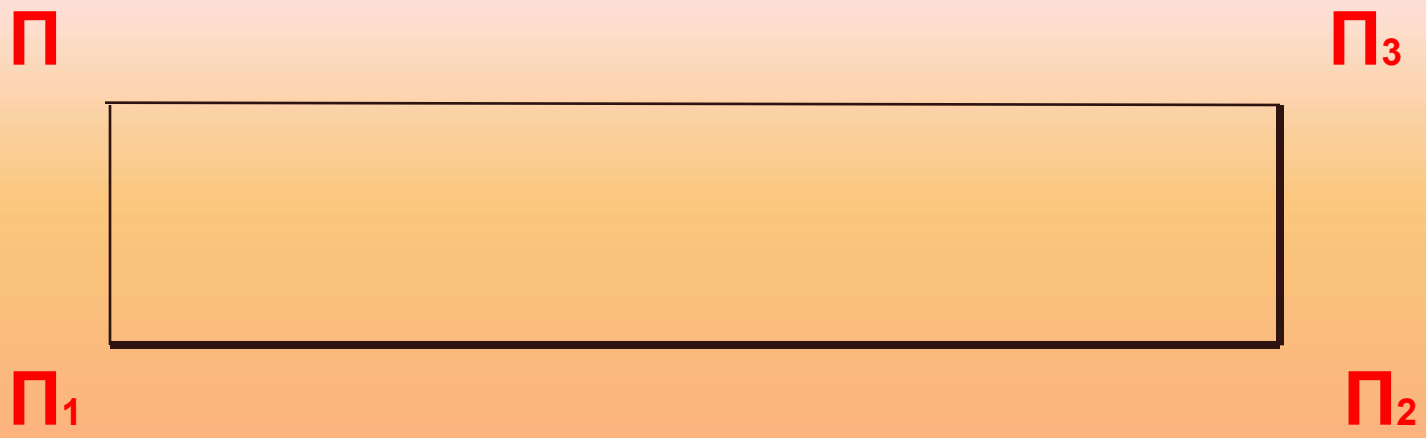

Из точки $П_1$ вправо отложить длину пояса (Ст х 2 + 25см) и построить прямоугольник $ПП_1П_2П_3$.

12. Обвести контур пояса сплошной основной линией.

П

$П_3$

Пояс

$П_1$

$П_2$

Чертеж готов