Какое у нас настроение

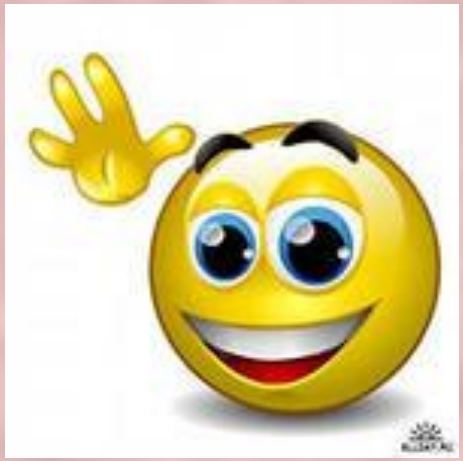

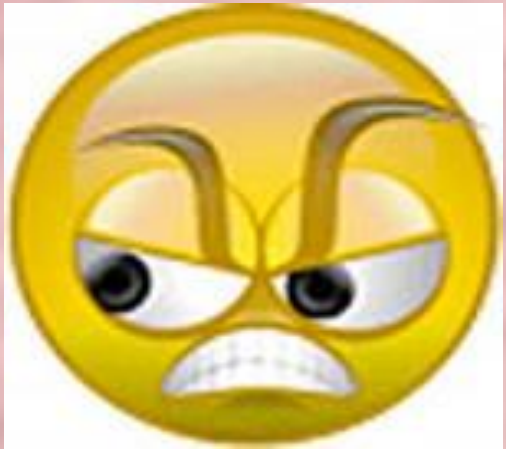

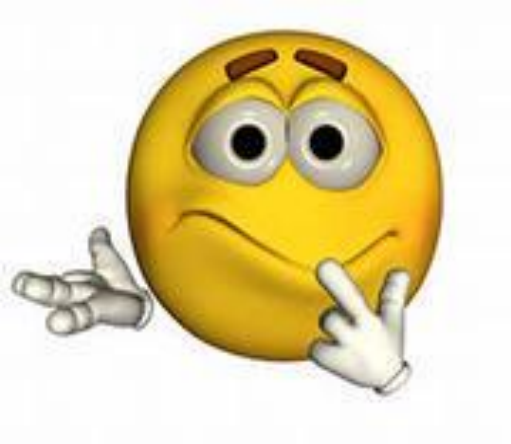

Какие мерки необходимы для построения чертежа?

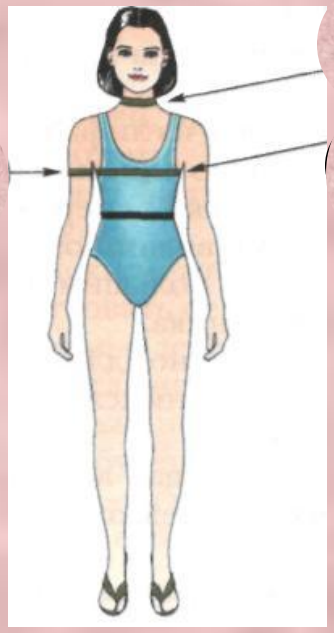

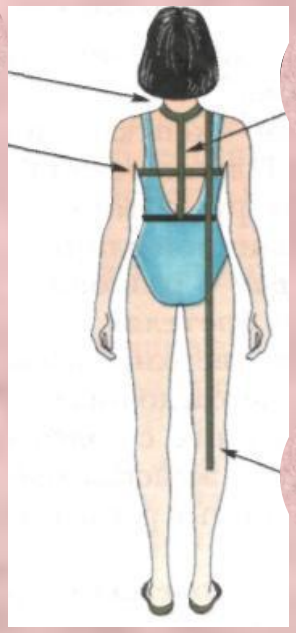

Мерки

- **Сш**
- **Сг II**
- **Дст**
- **Ди**
- **Оп**

Прибавки

Пг

14 декабря

Построение сетки чертежа плечевого изделия

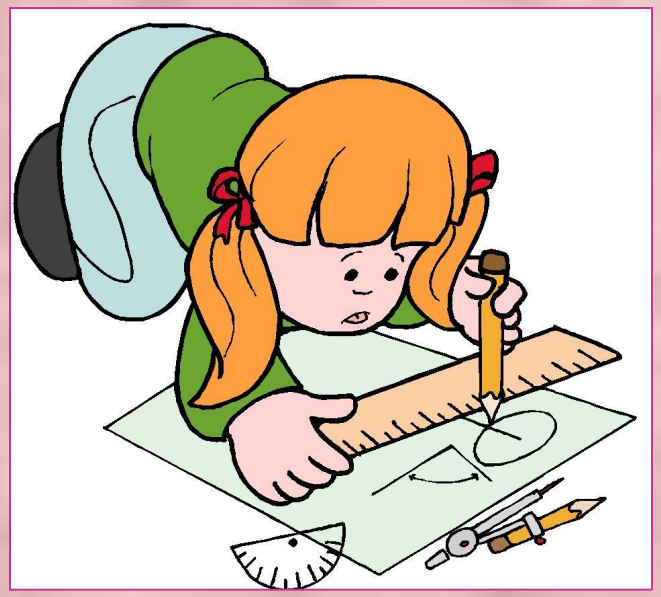

Конструирование **– это построение чертежа выкройки изделия**

- **Чертеж**

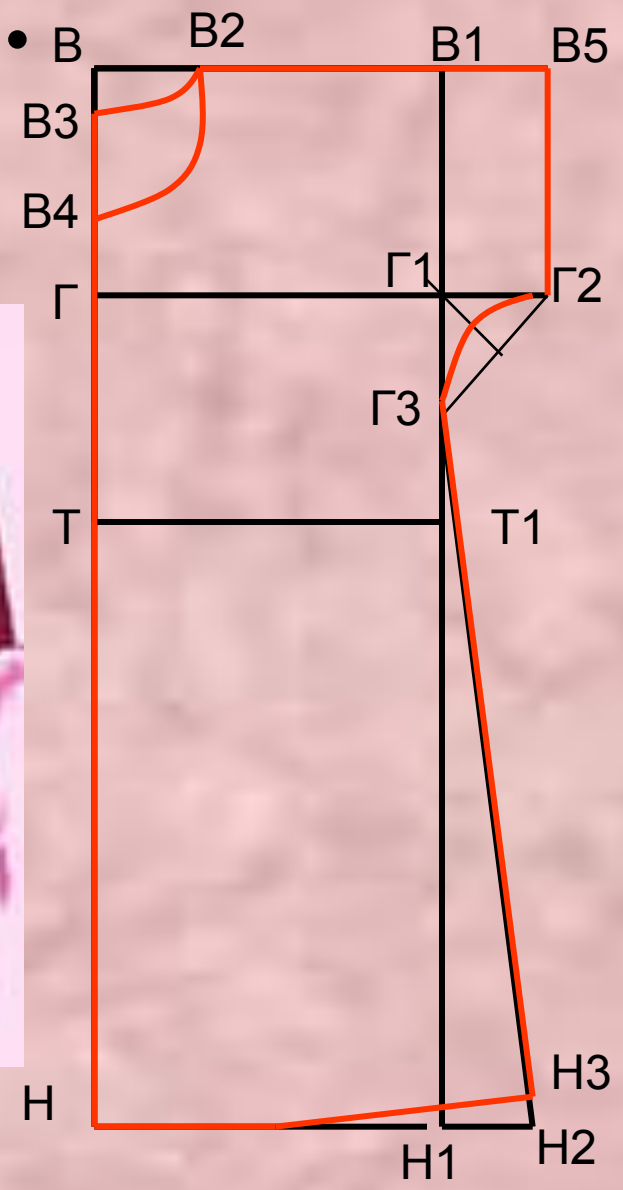

Готовое изделие

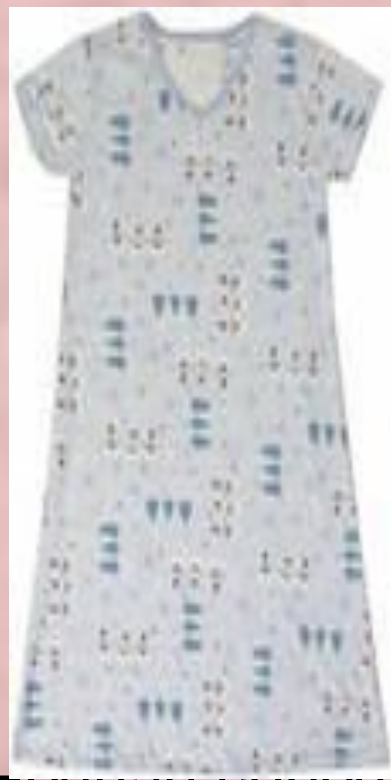

Ночная сорочка

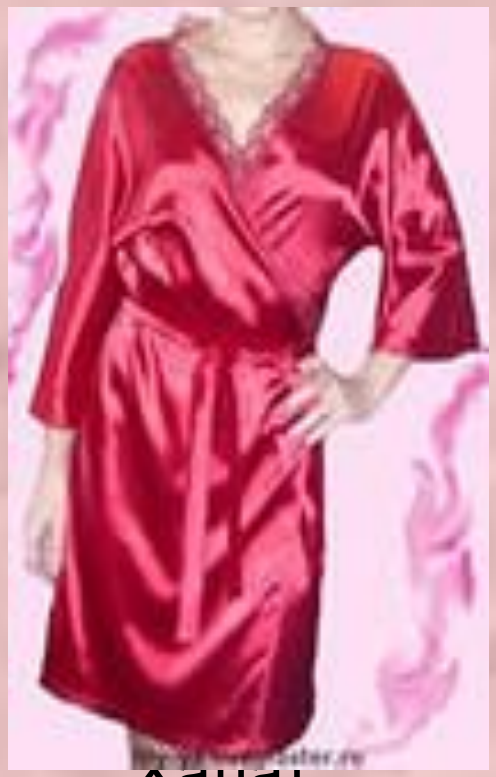

Халат

Инструменты и принадлежности для построения чертежа

- Миллиметровая бумага
- Простой карандаш
- Сантиметровая лента
- Линейка
- Ластик

1. Построить прямой угол в точке В

1. Построить прямой угол в точке В

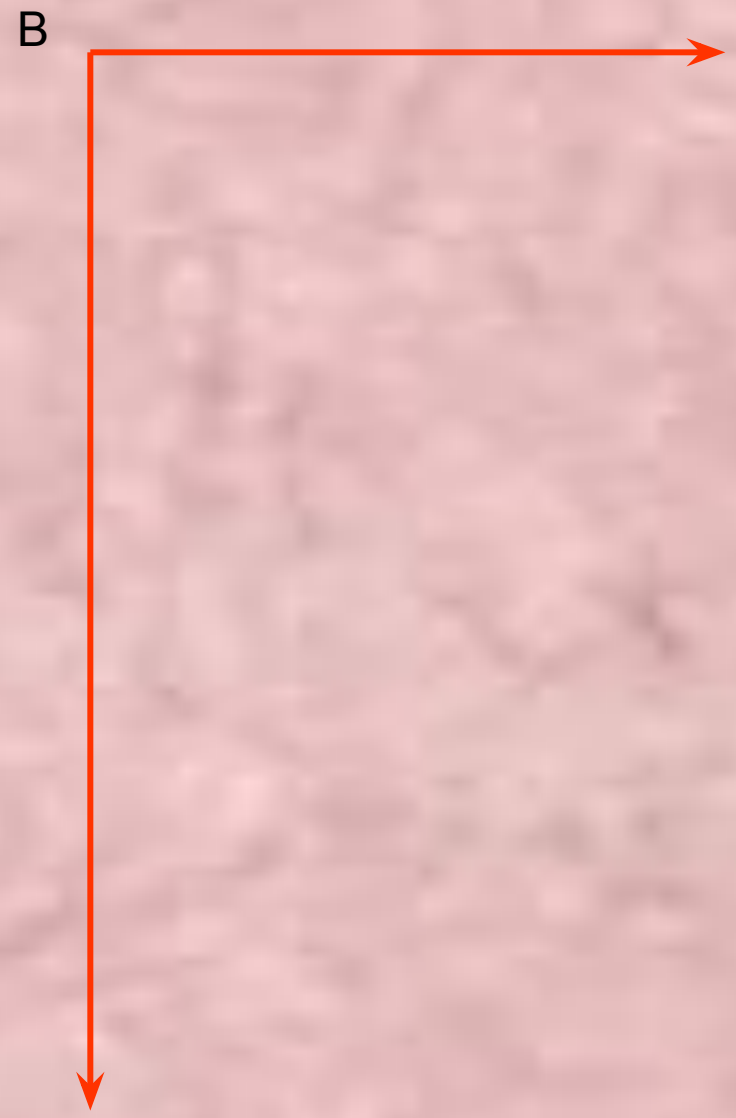

Какая мерка поможет определить длину сорочки?

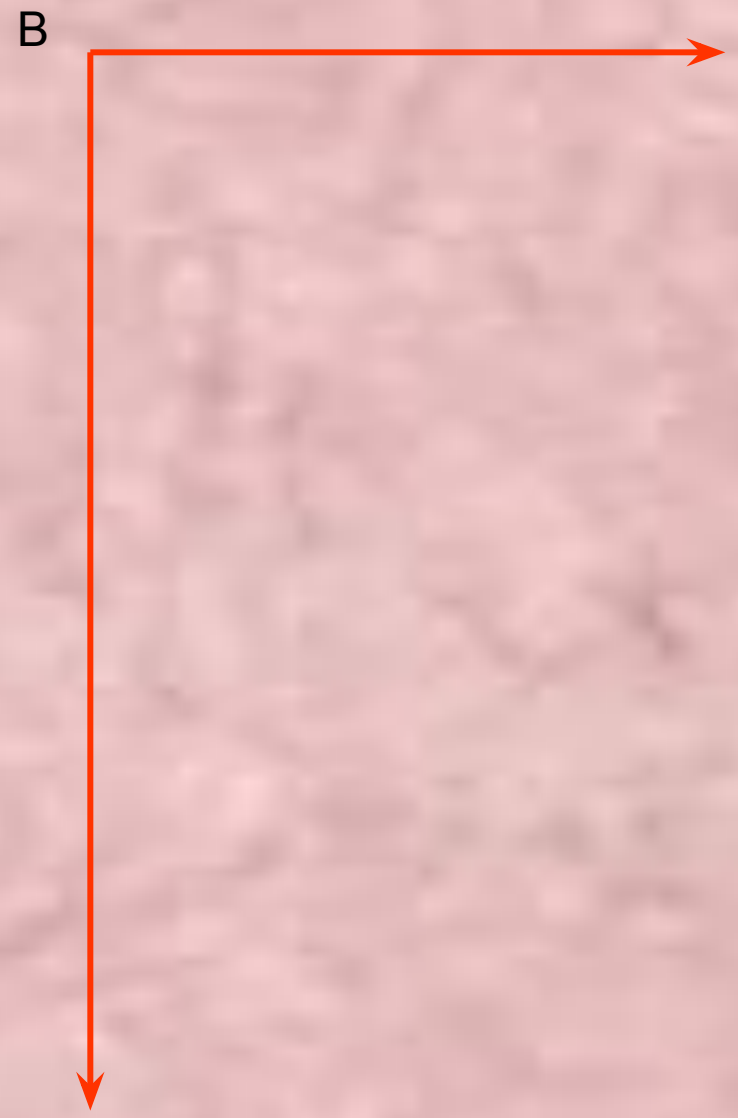

Ди

2.

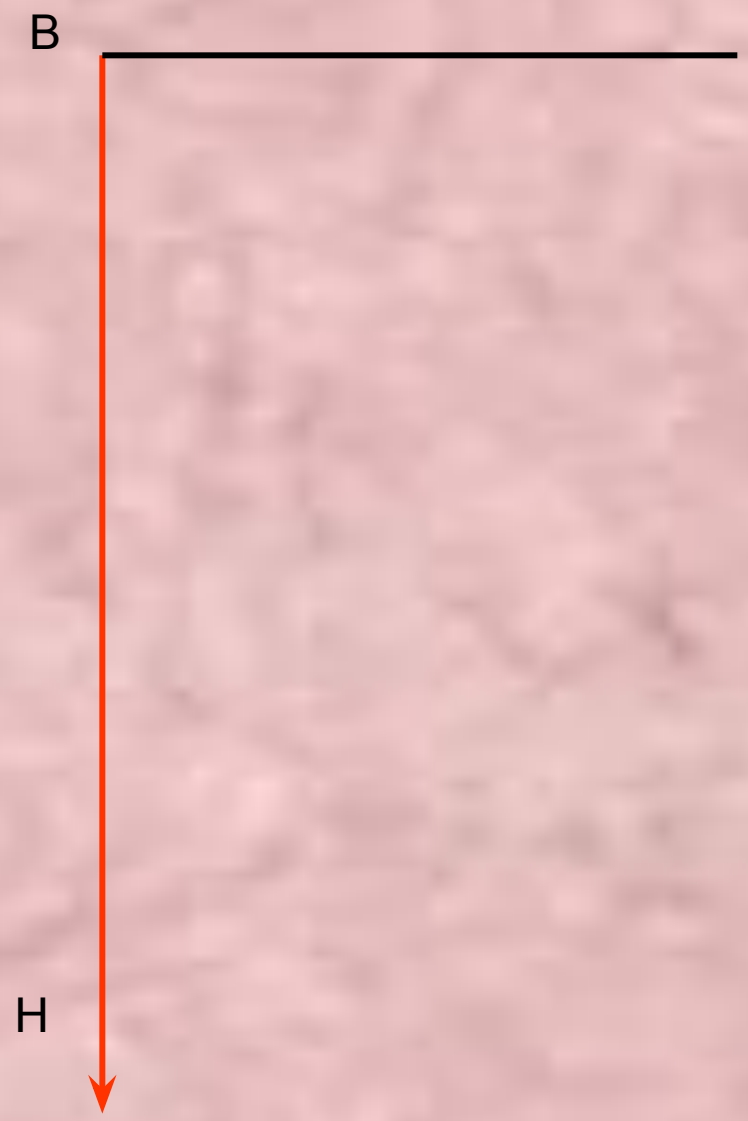

Длина изделия

ВН = Ди =

Вниз от точки В отложить длину изделия

ВН – линия середины детали

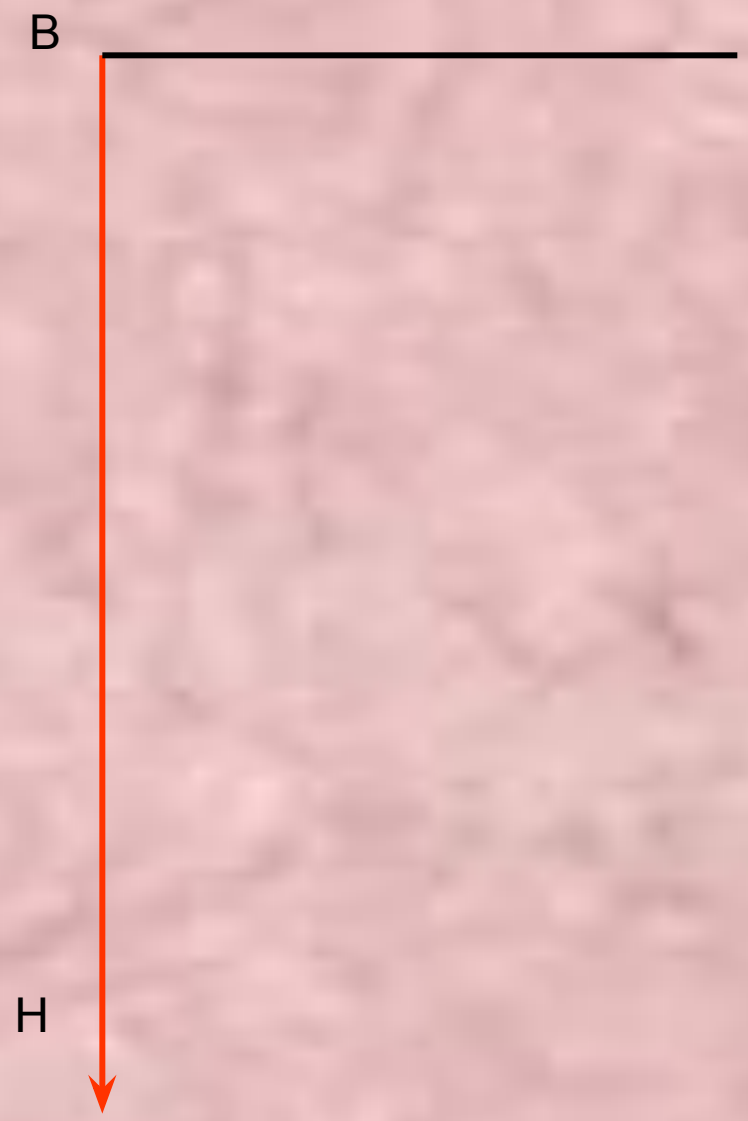

Какая мерка поможет определить ширину сорочки?

Сг

3.

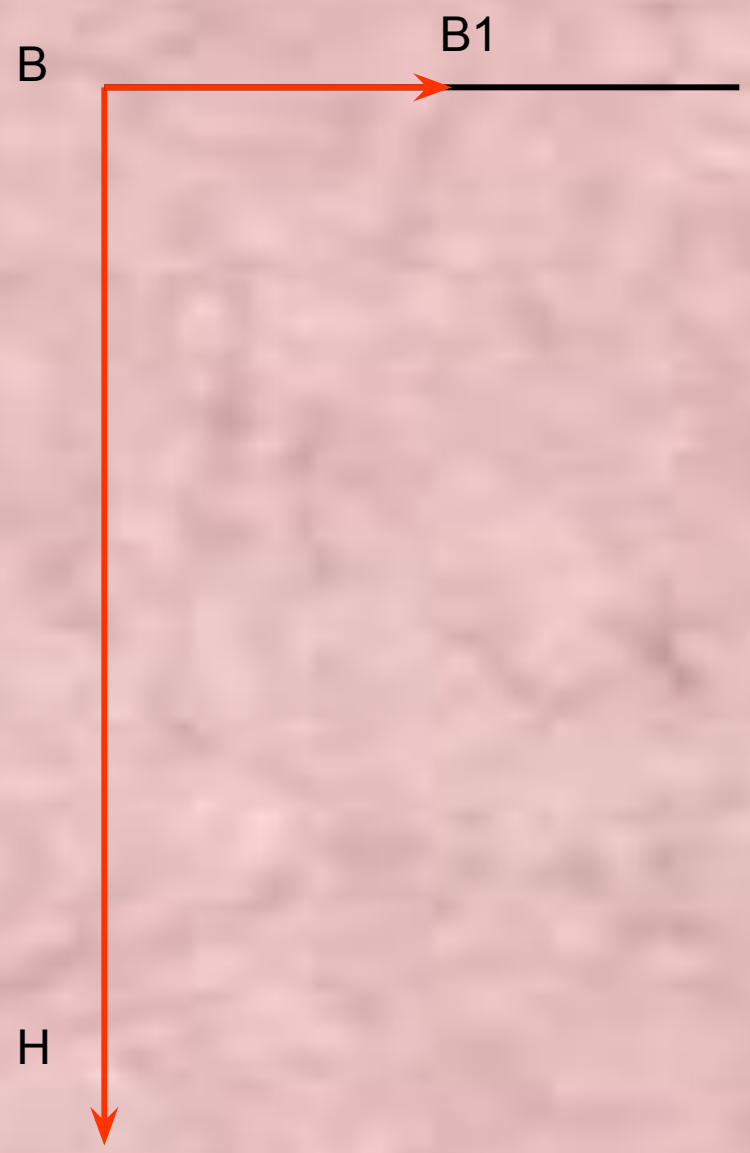

Ширина изделия

ВВ1 = (Сг+Пг):2

Пг = 6…8

ВВ1 – линия плеча

Физминутка

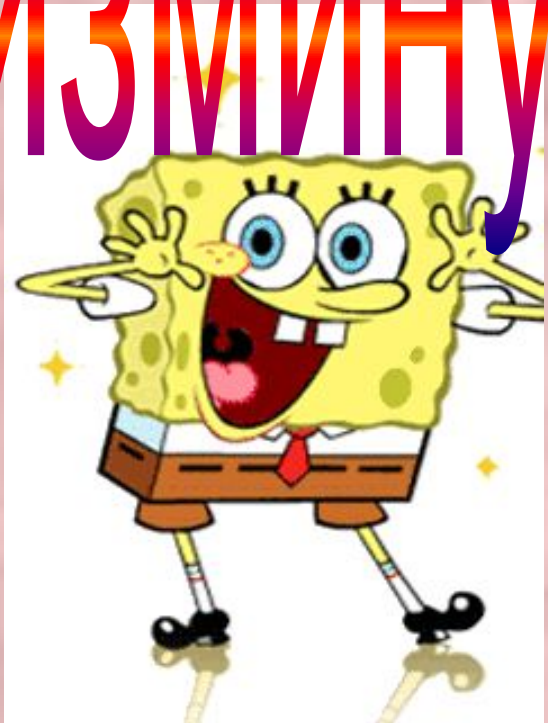

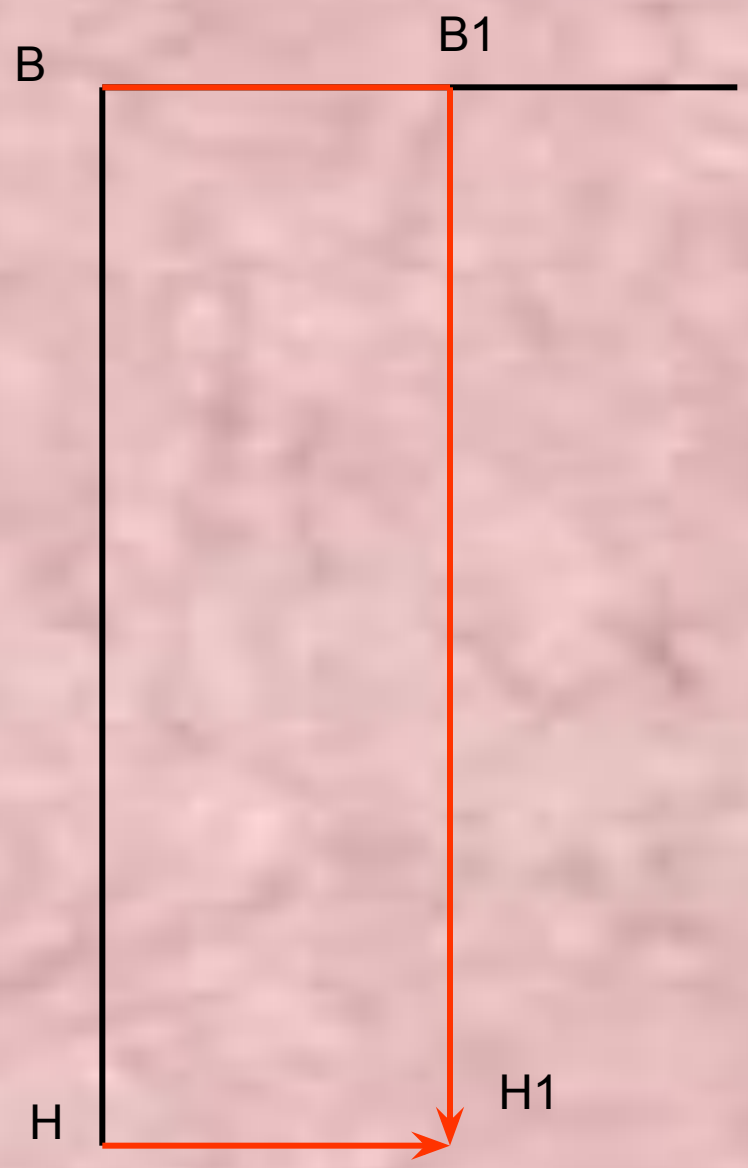

4 Достроить прямоугольник

- **ВВ1Н1Н**

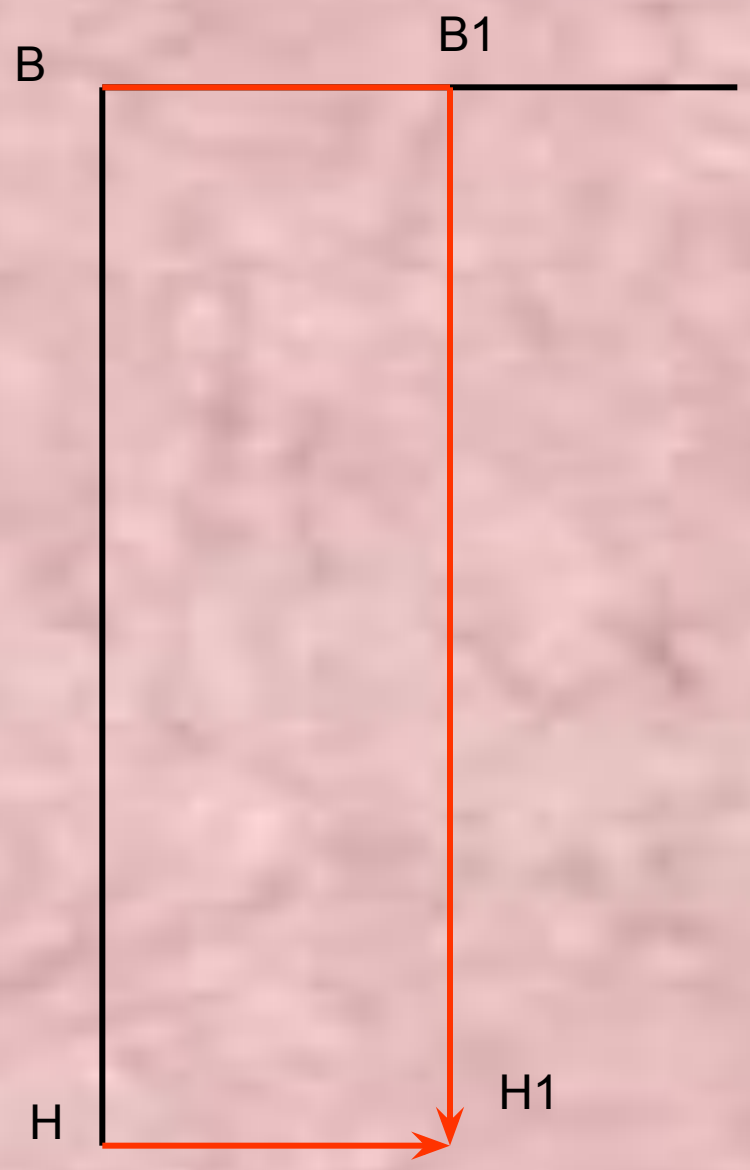

Какая мерка поможет определить положение линии талии?

Дст

5.

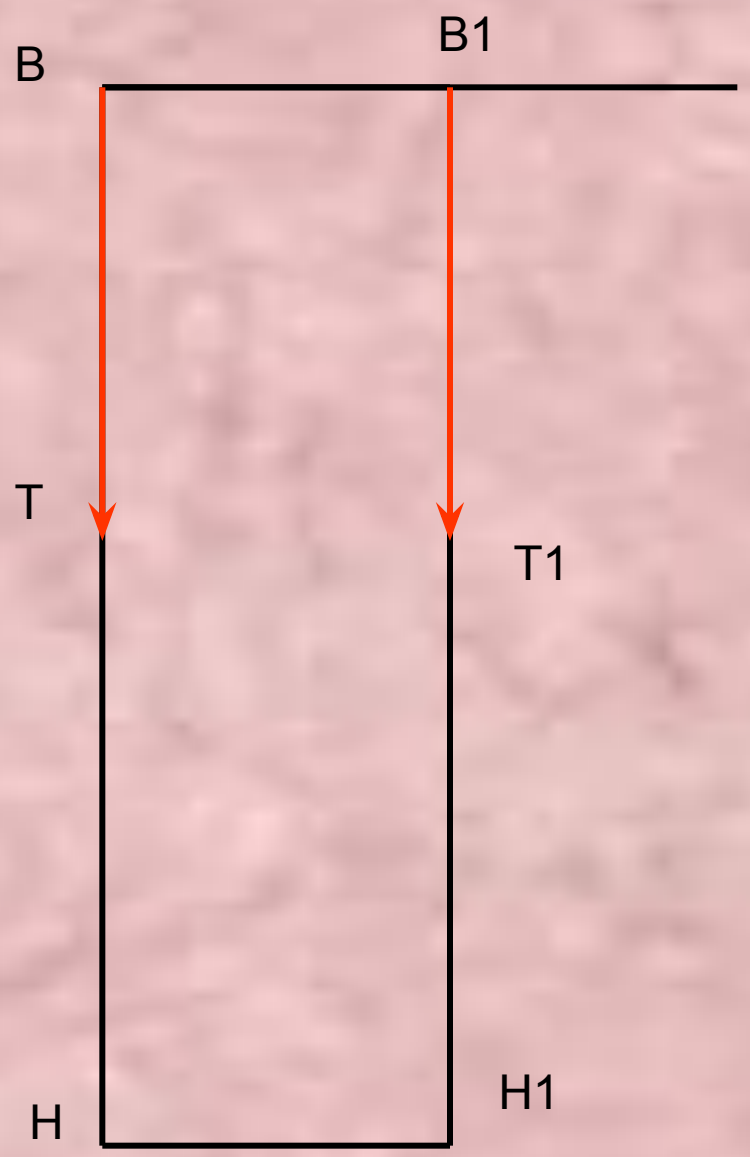

Положение линии талии

ВТ = В1Т1 = Дст

5.

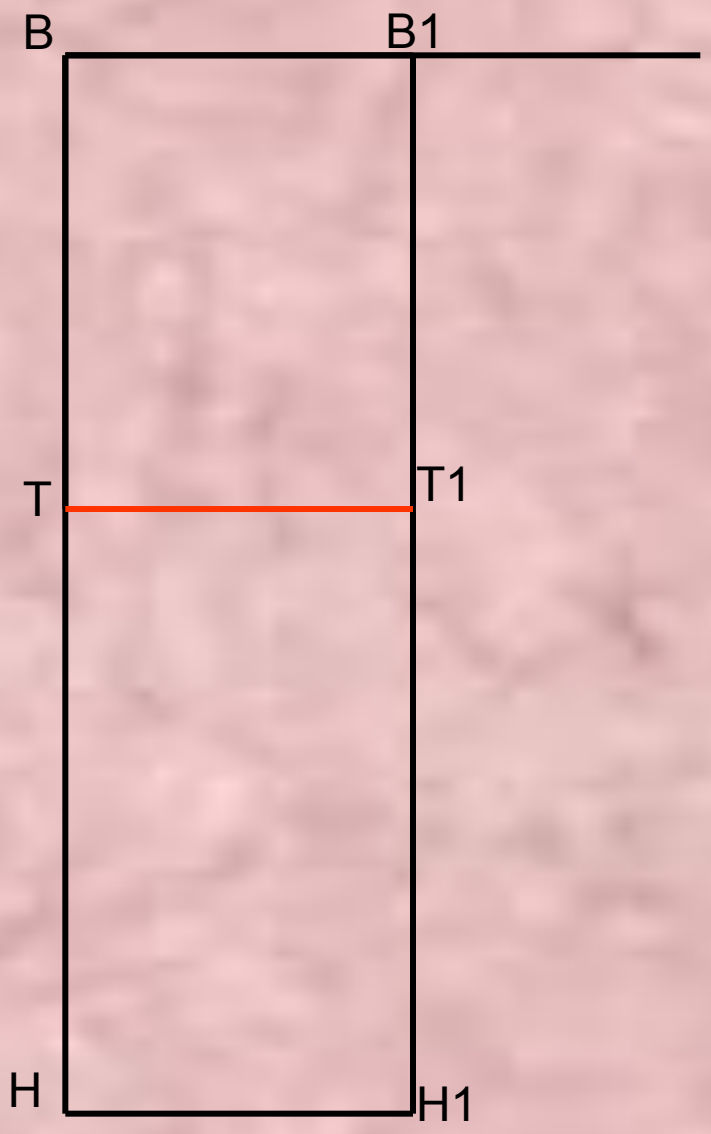

Строим линию талии

Соединить точки

Т и Т1

ТТ1 - линия талии

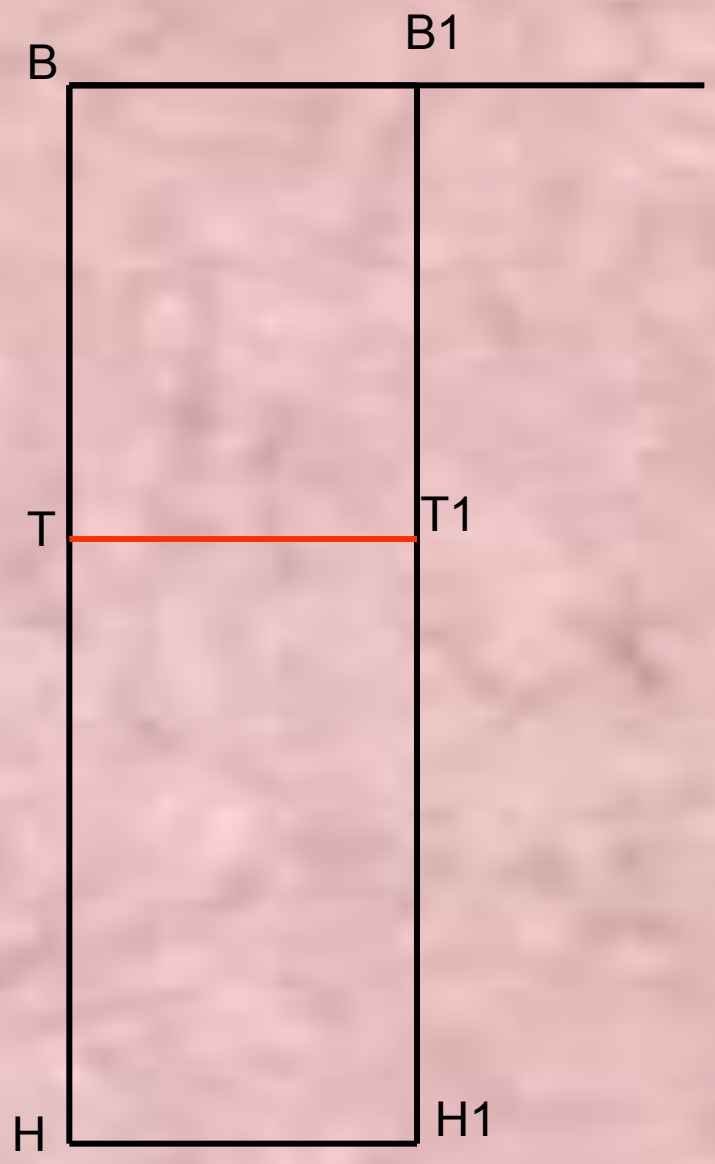

Какая мерка поможет определить положение линии груди?

Дст

6.

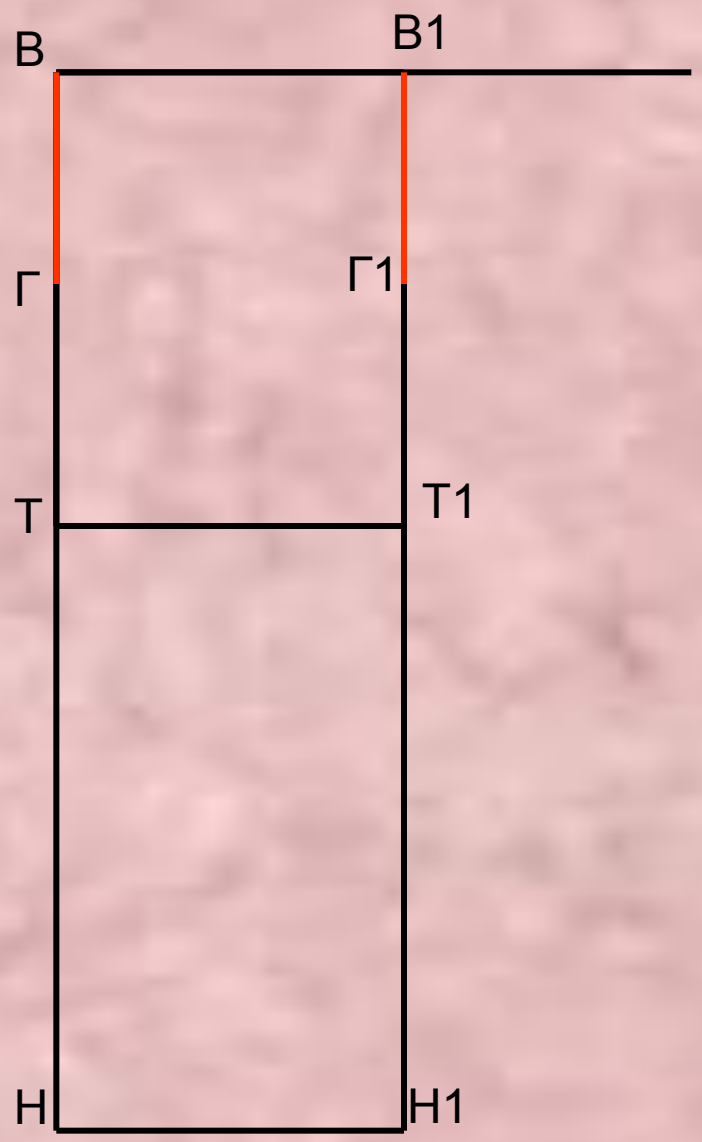

Положение линии груди

ВГ = В1Г1= Дст :2 + 1

7.

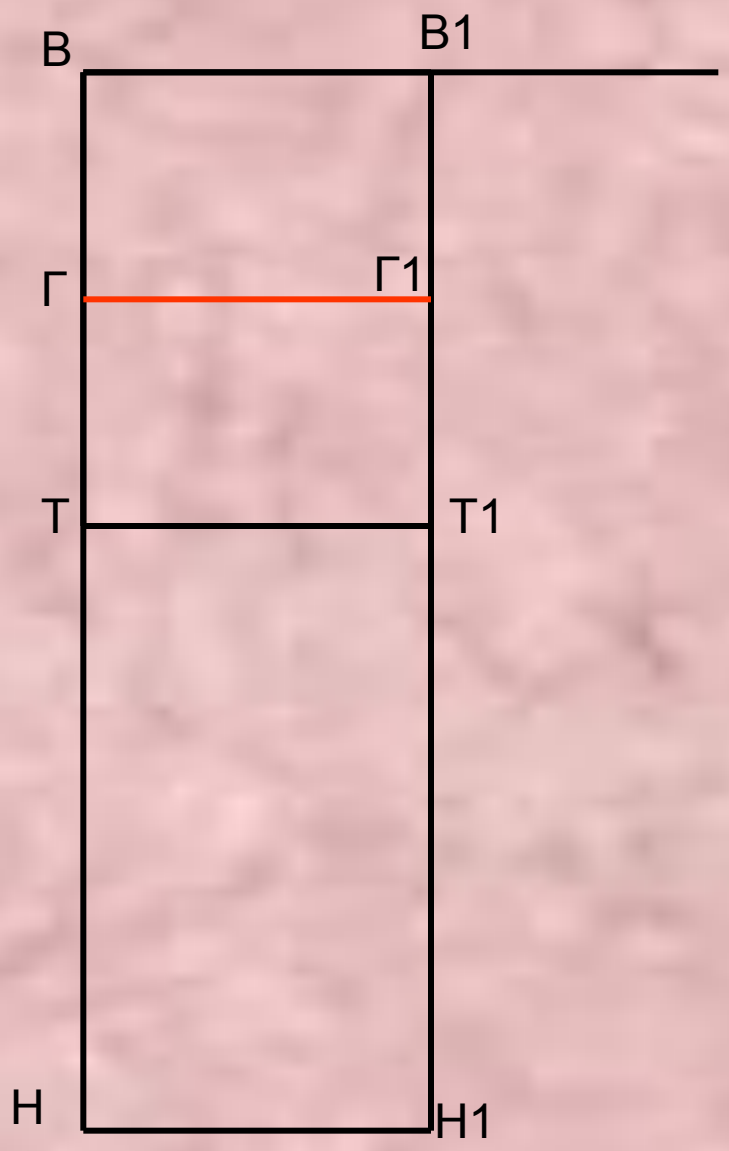

Построение линии груди

Соединяем точки

Г И Г1

ГГ1 - линия груди

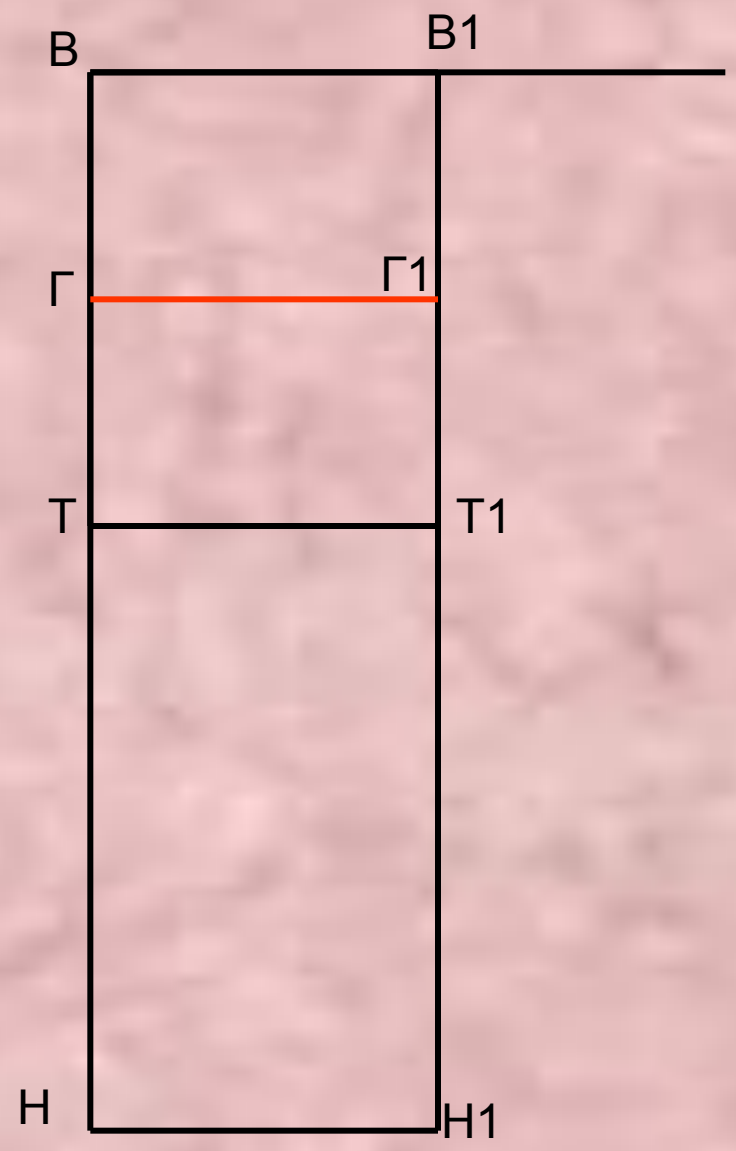

- **Чертёж**

Назовите основные линии на чертеже?

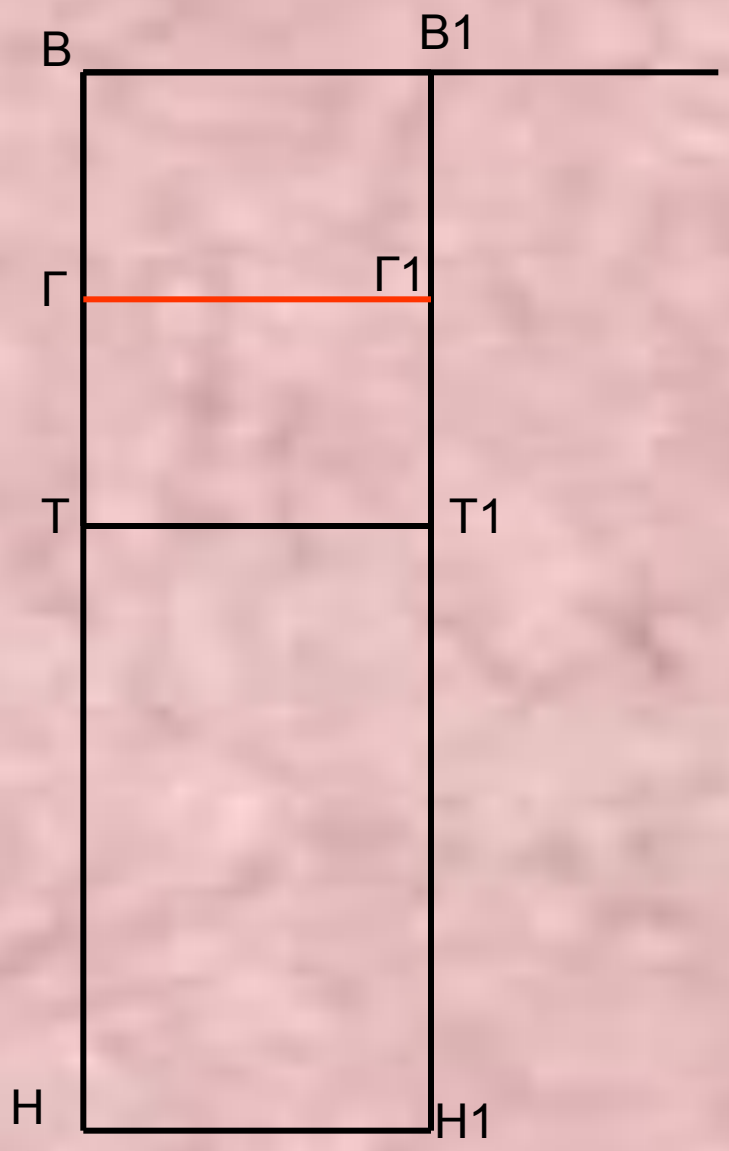

- **Чертёж**

Назовите основные линии на чертеже?

ВВ1 – линия плеча

ГГ1 – линия груди

ТТ1 – линия талии

НН1 – линия низа

Расставьте буквы

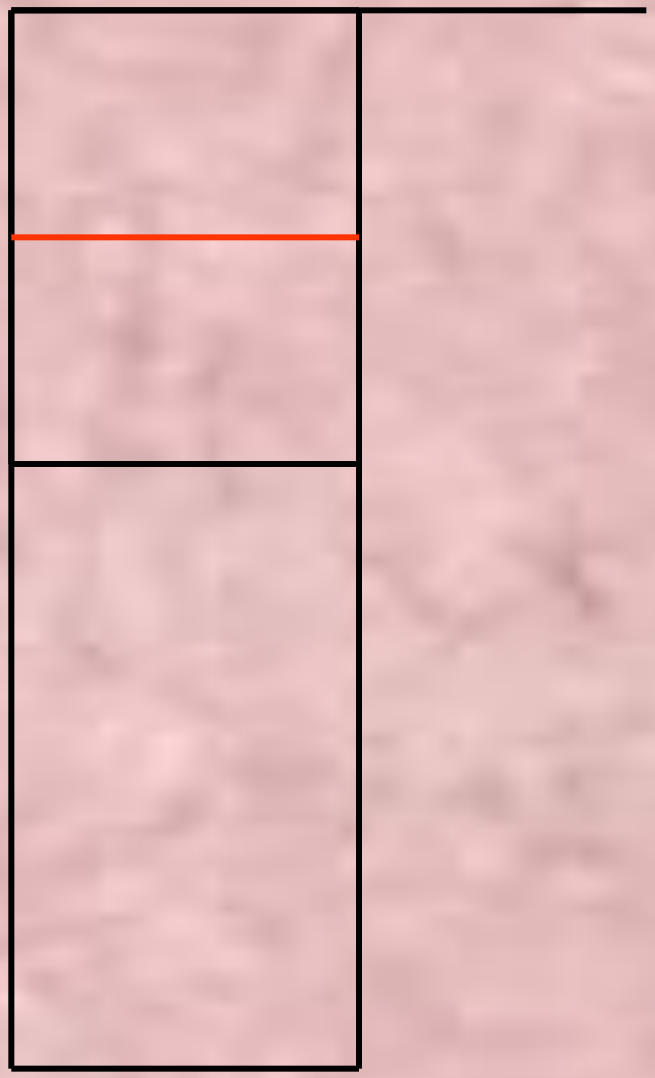

Рефлексия урока

Оцени себя.

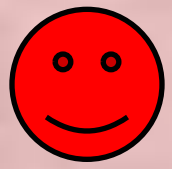

- умница

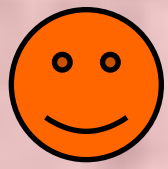

- старалась

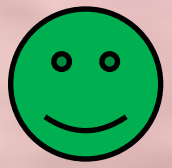

- не все получилось

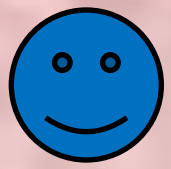

- было лень