Что такое машина?

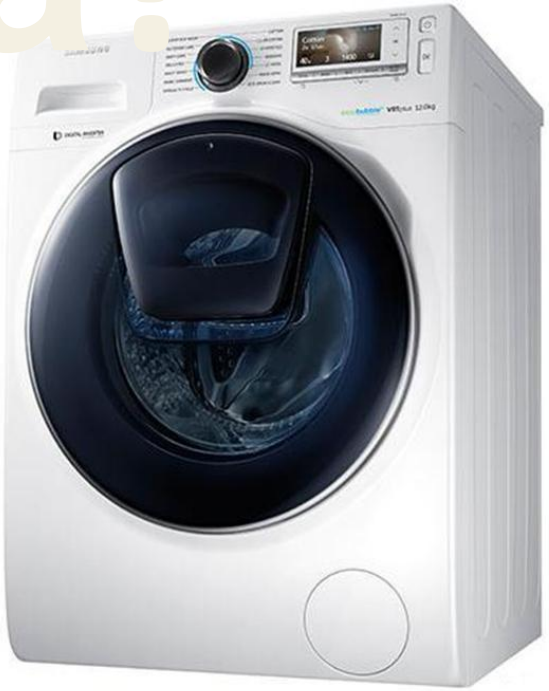

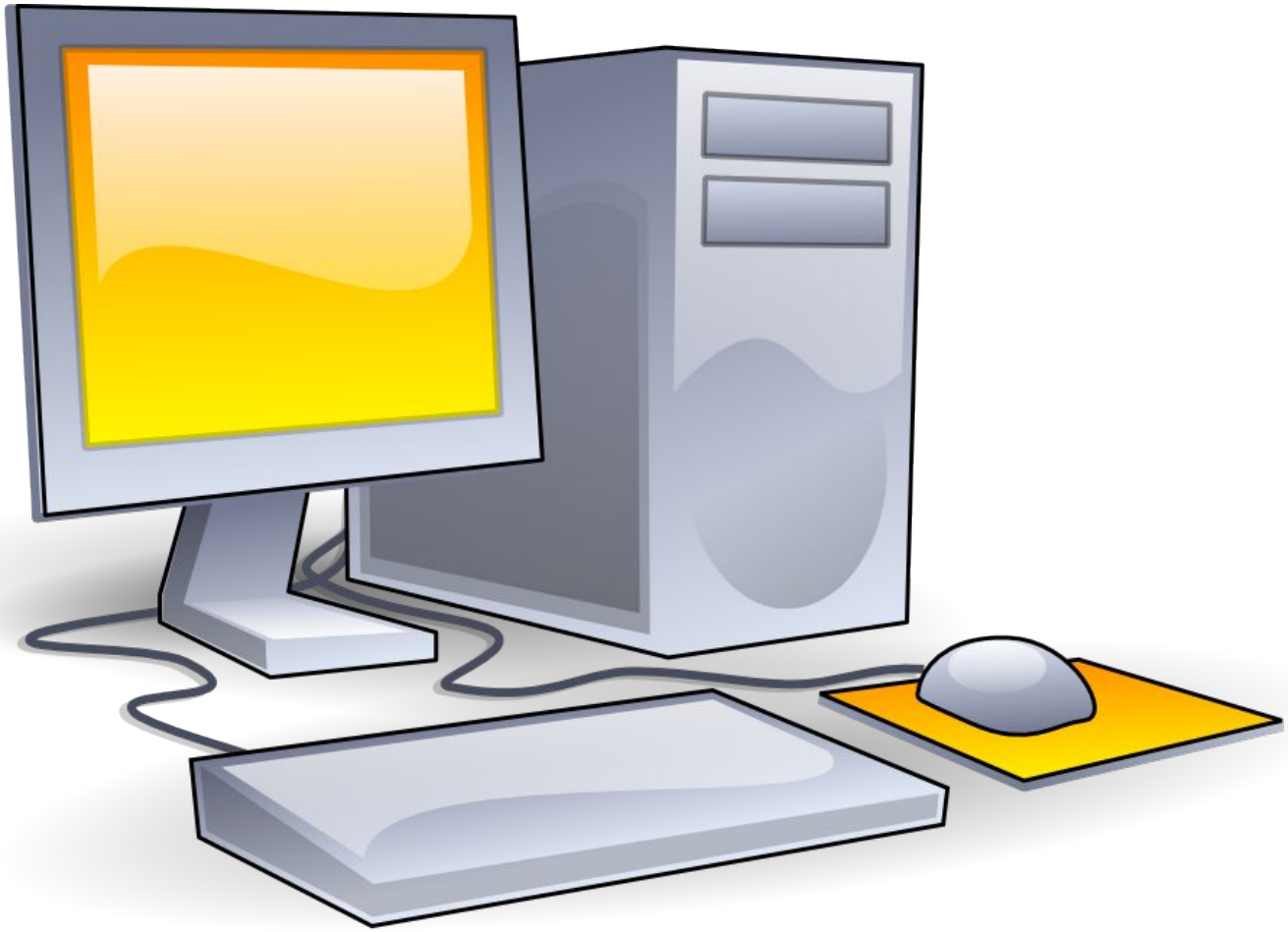

ЭВ

Машина – техническое устройство, состоящее из механизмов и преобразующее энергию, материалы или информацию;

Что такое станок?

Станок – технологическая машина, предназначенная для изменения формы и размеров различных материалов

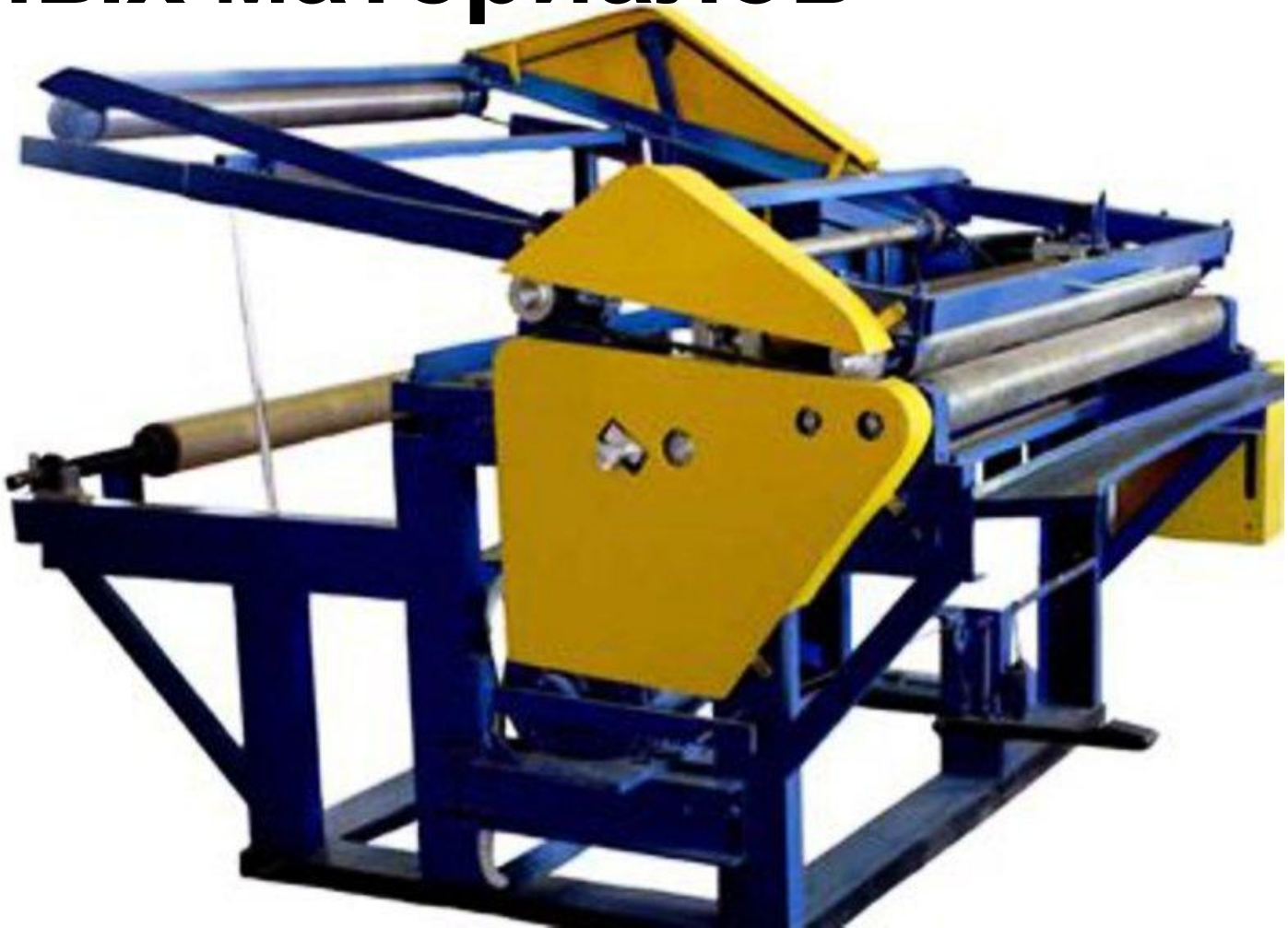

Сверлильный станок - технологическая машину, предназначенная для получения отверстий

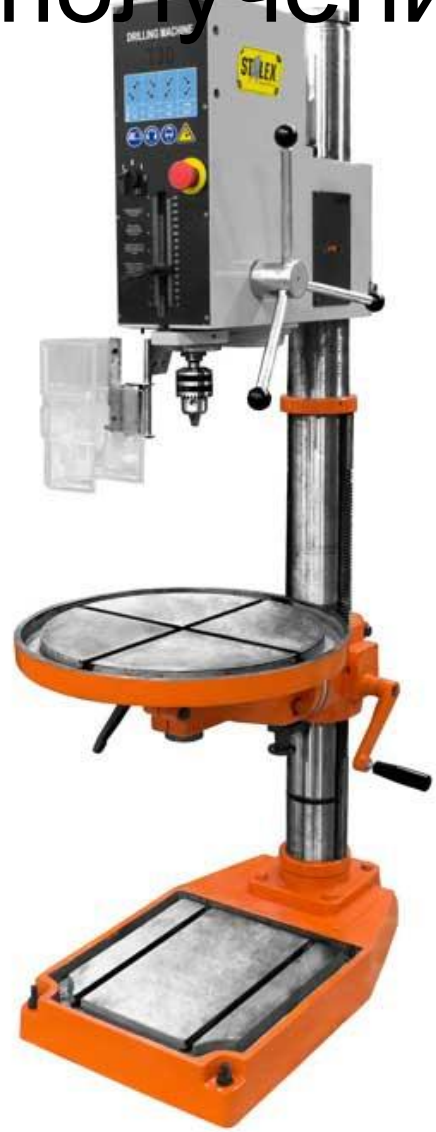

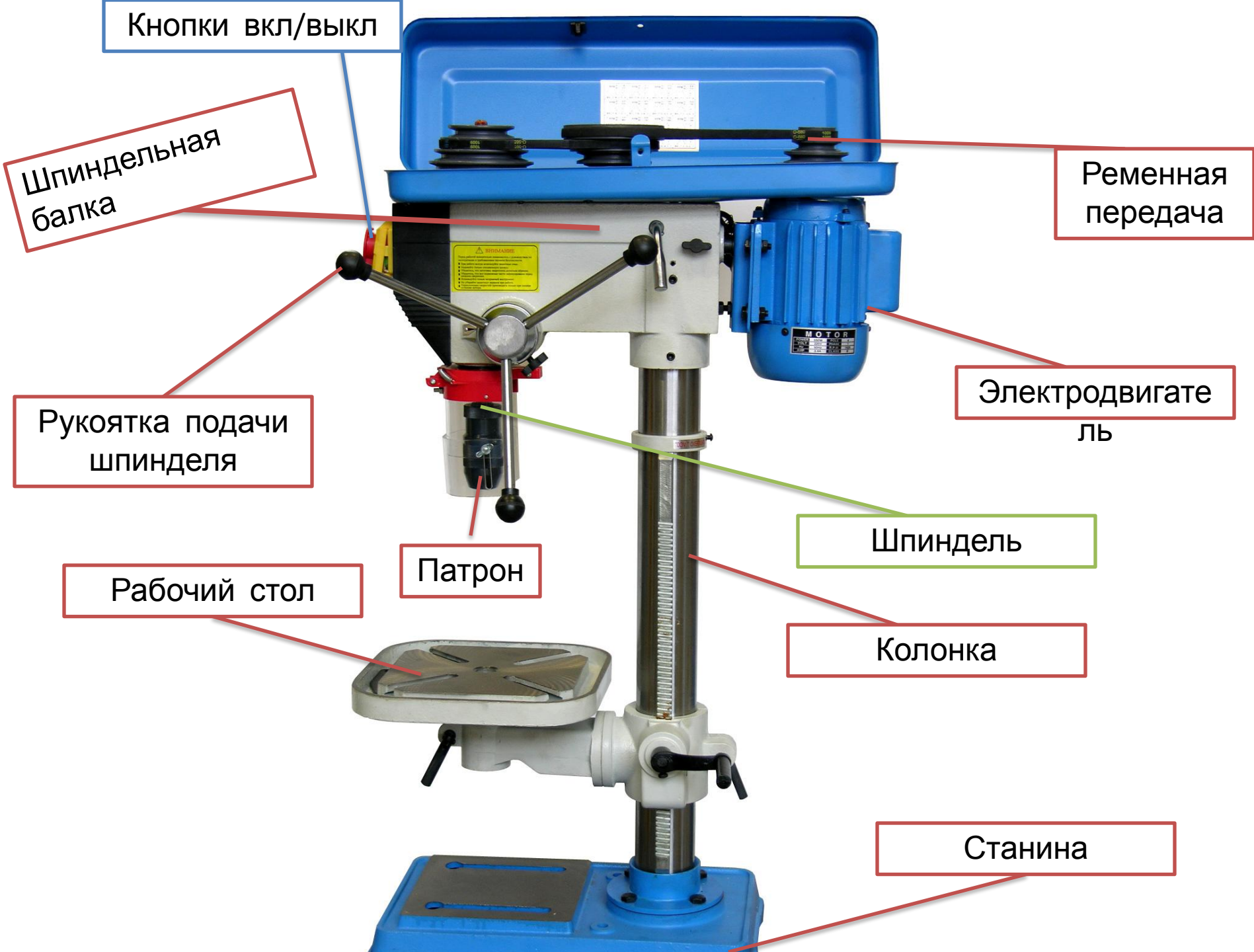
Кнопки вкл/выкл
Шпиндельная балка
Ременная передача
Электродвигатель
Рукоятка подачи шпинделя
Шпиндель
Патрон
Рабочий стол
Колонка
Станина

Что такое передача?

Механическая передача - это устройство для передачи механического движения от одного объекта к другому.

Механические передачи

- Зубчатая передача;
- Ременная передача;
- Червячная передача;
- Реечные передачи.

Зубчатая передача

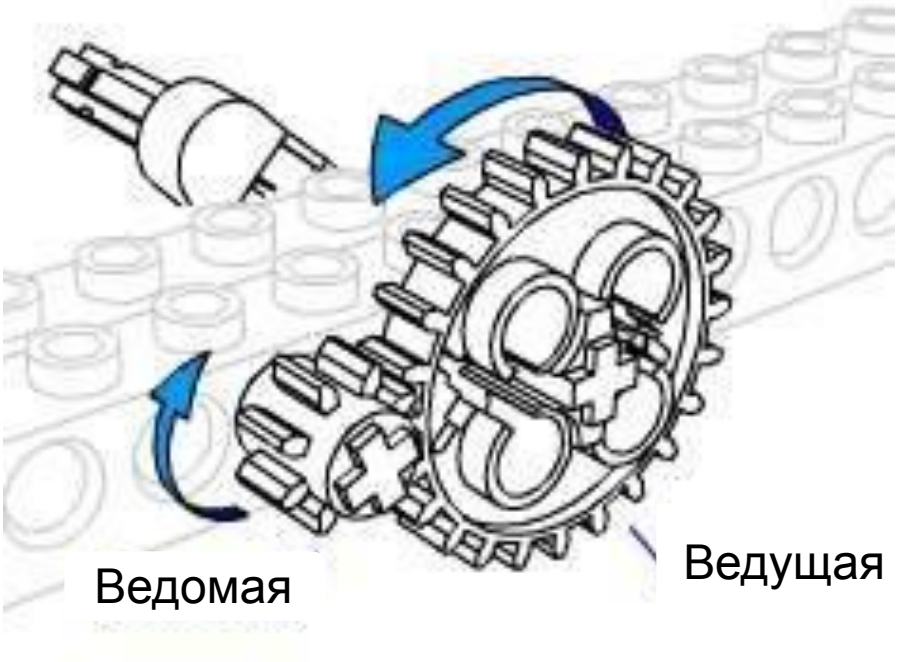

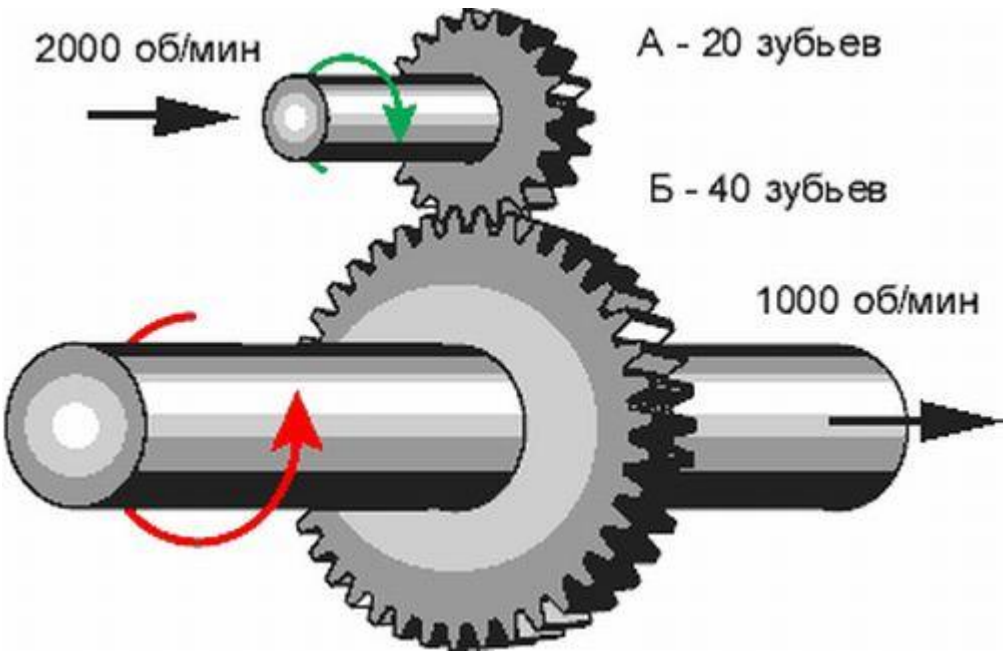

$N_1 : N_2$

Расчет передаточных отношений

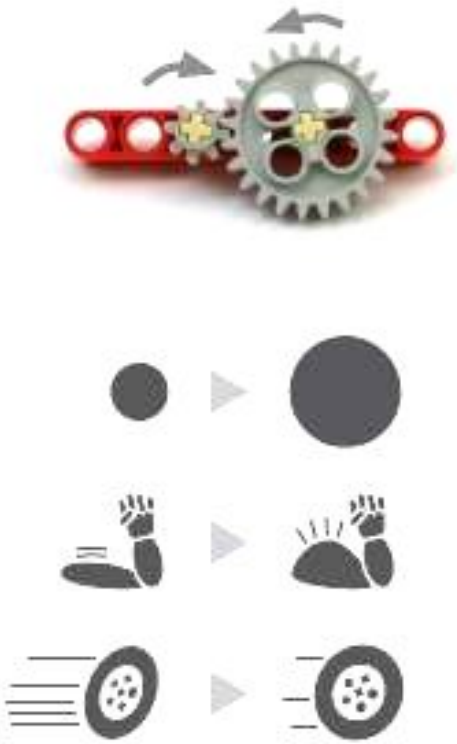

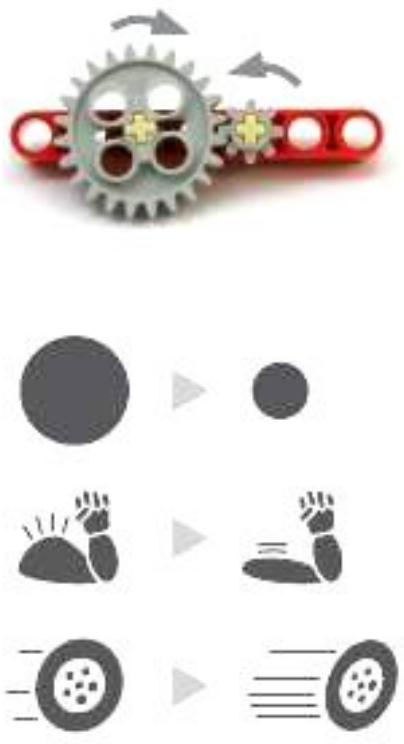

Ведущая меньше ведомой – скорость уменьшается.

Мощность увеличивается.

Ведущая больше ведомой – скорость увеличивается.

Мощность уменьшается.

Понижающая зубчатая передача :

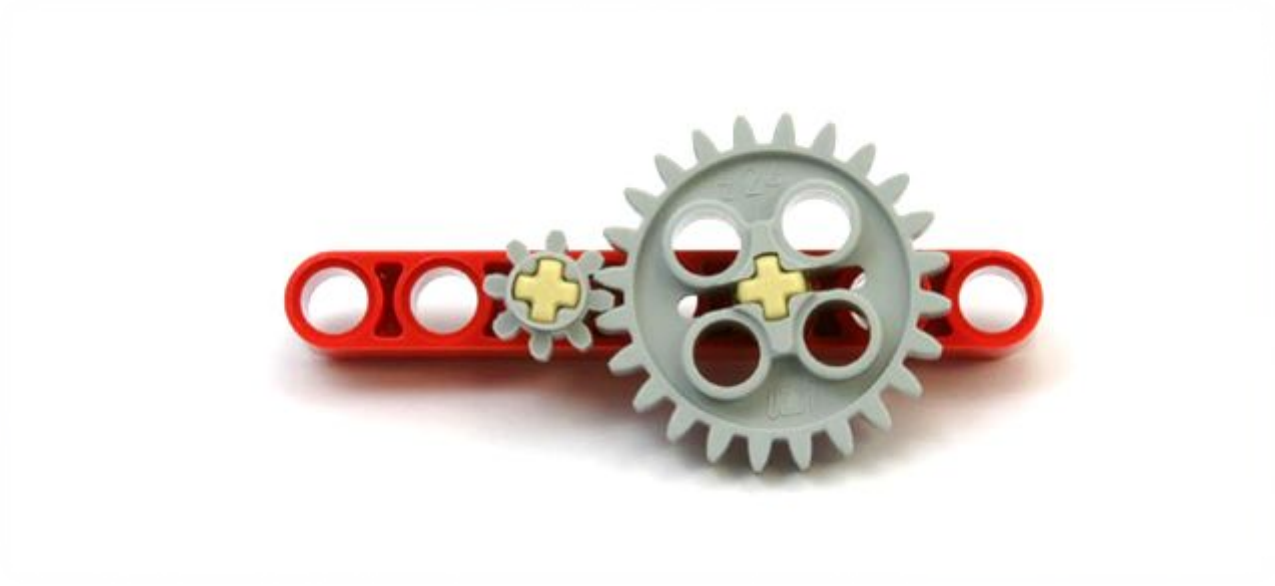

Повышающая зубчатая передача :

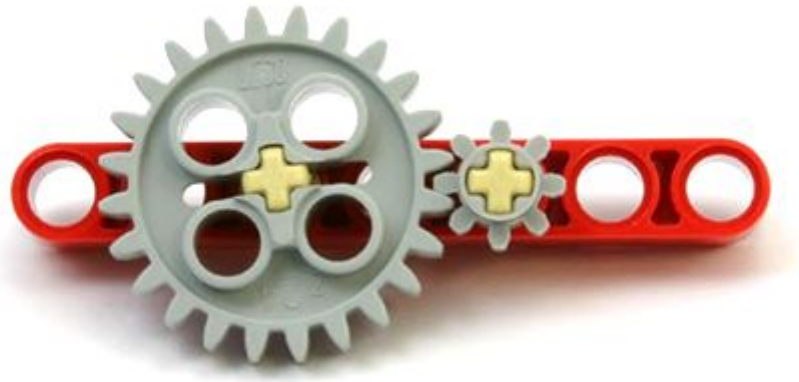

Коническая зубчатая передача :

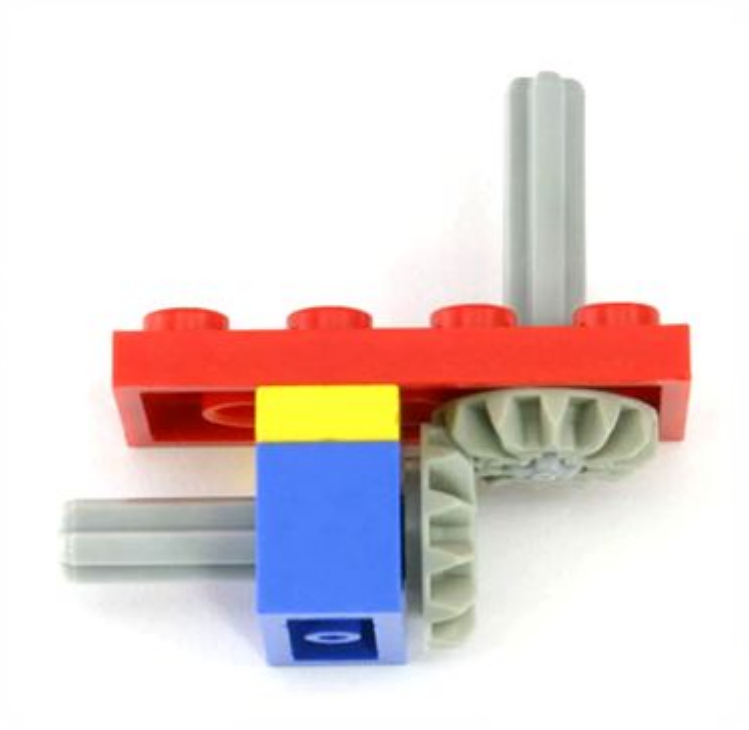

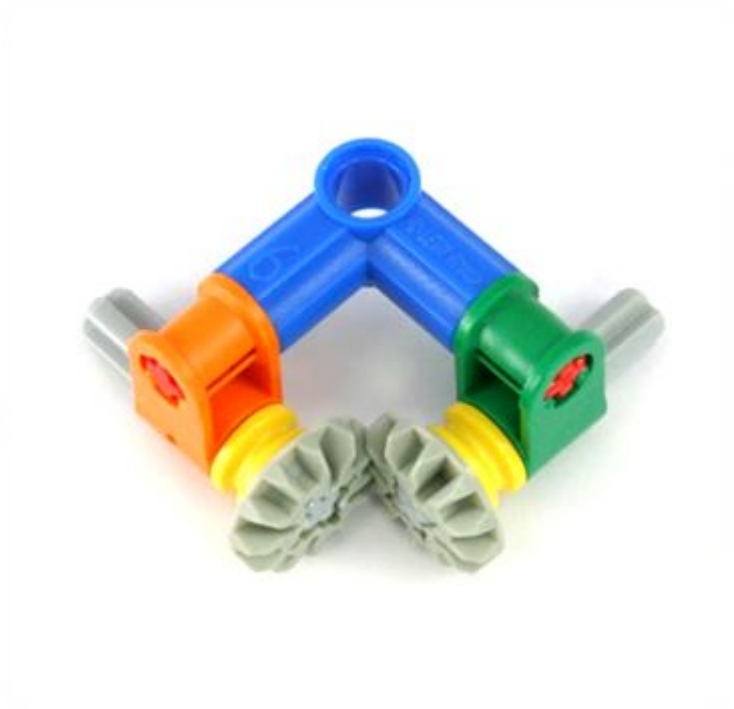

Зубчатая передача под углом 90 градусов:

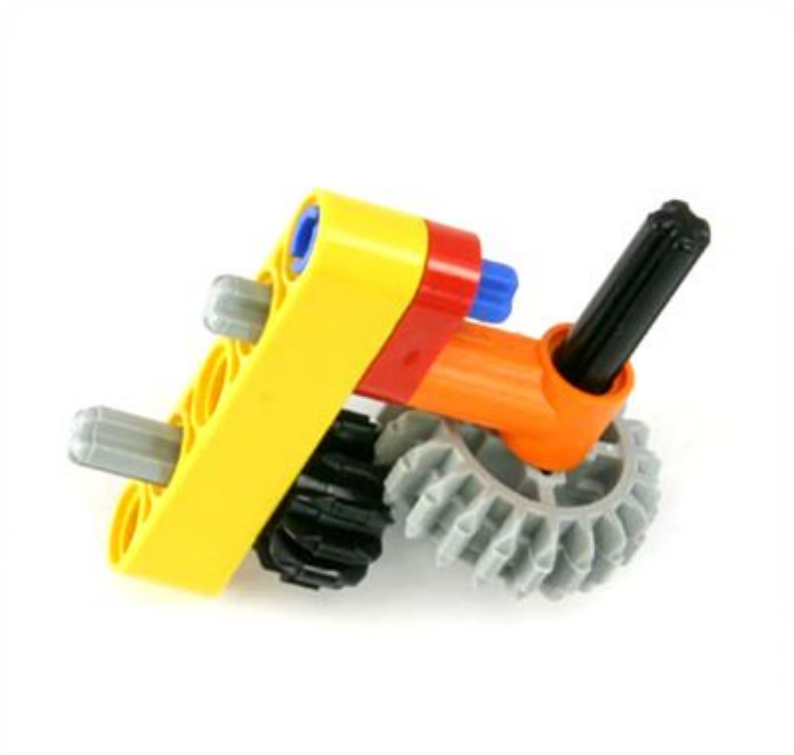

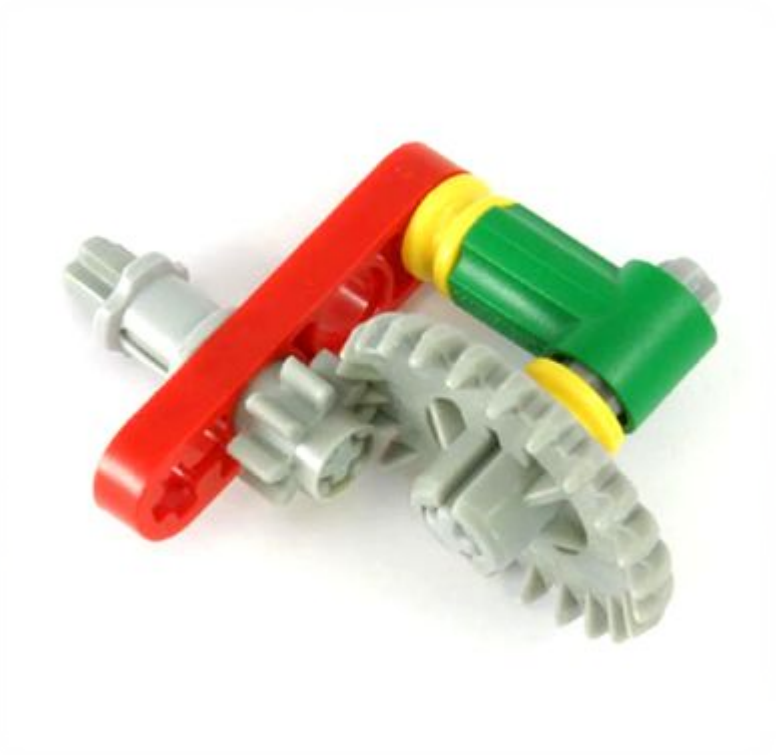

Зубчатые передачи бывают многоступенчатые

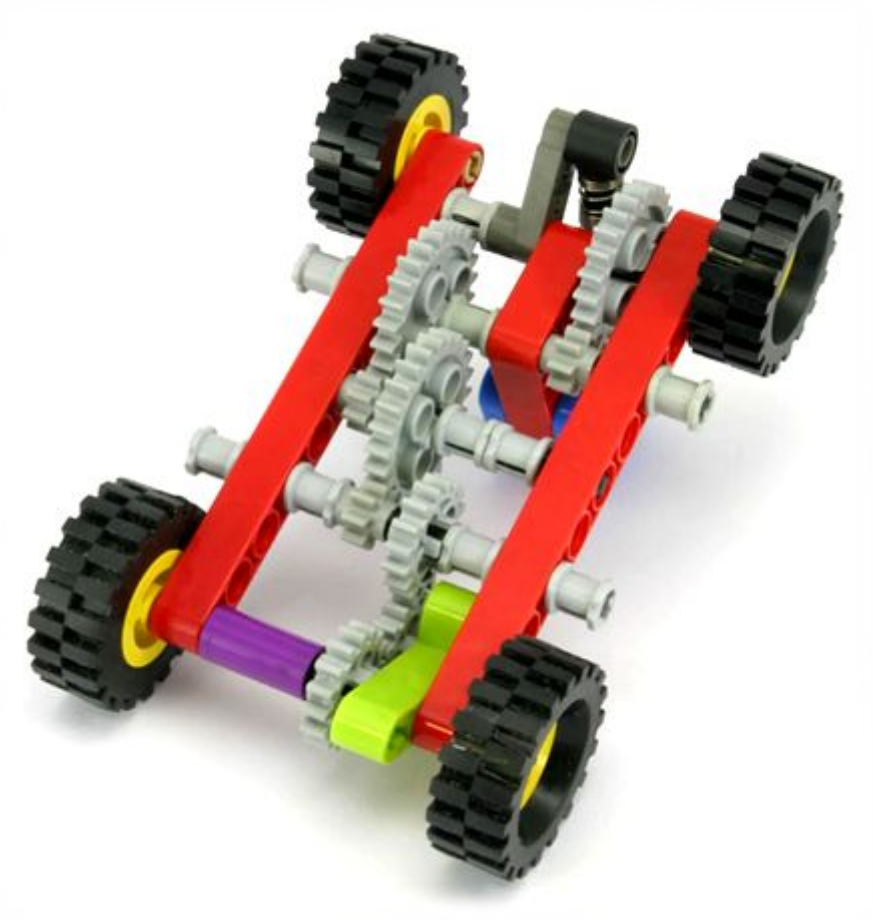

Что такое ременная передача?

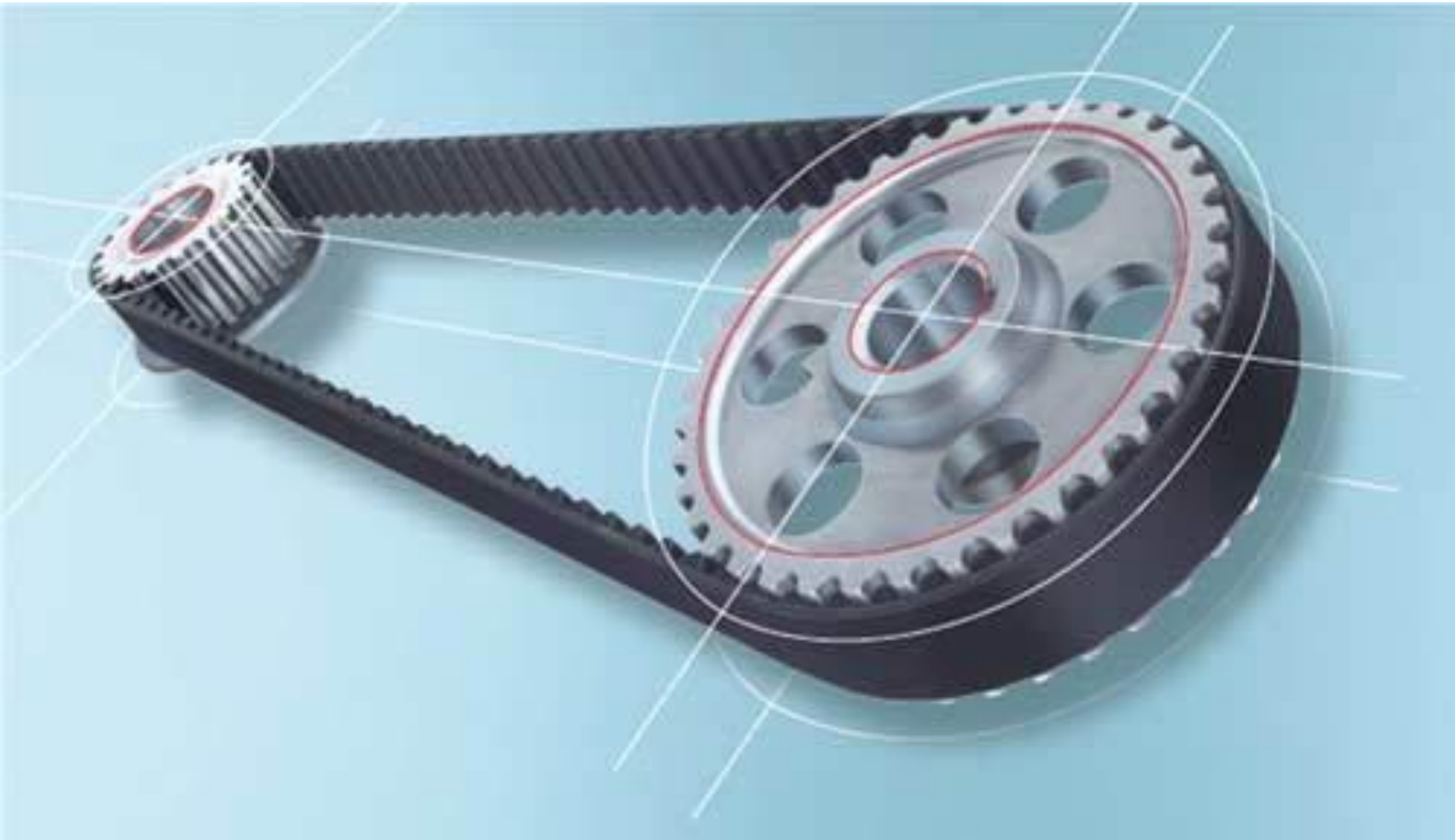

Ременная передача — это передача механической энергии при помощи гибкого элемента (ремня)

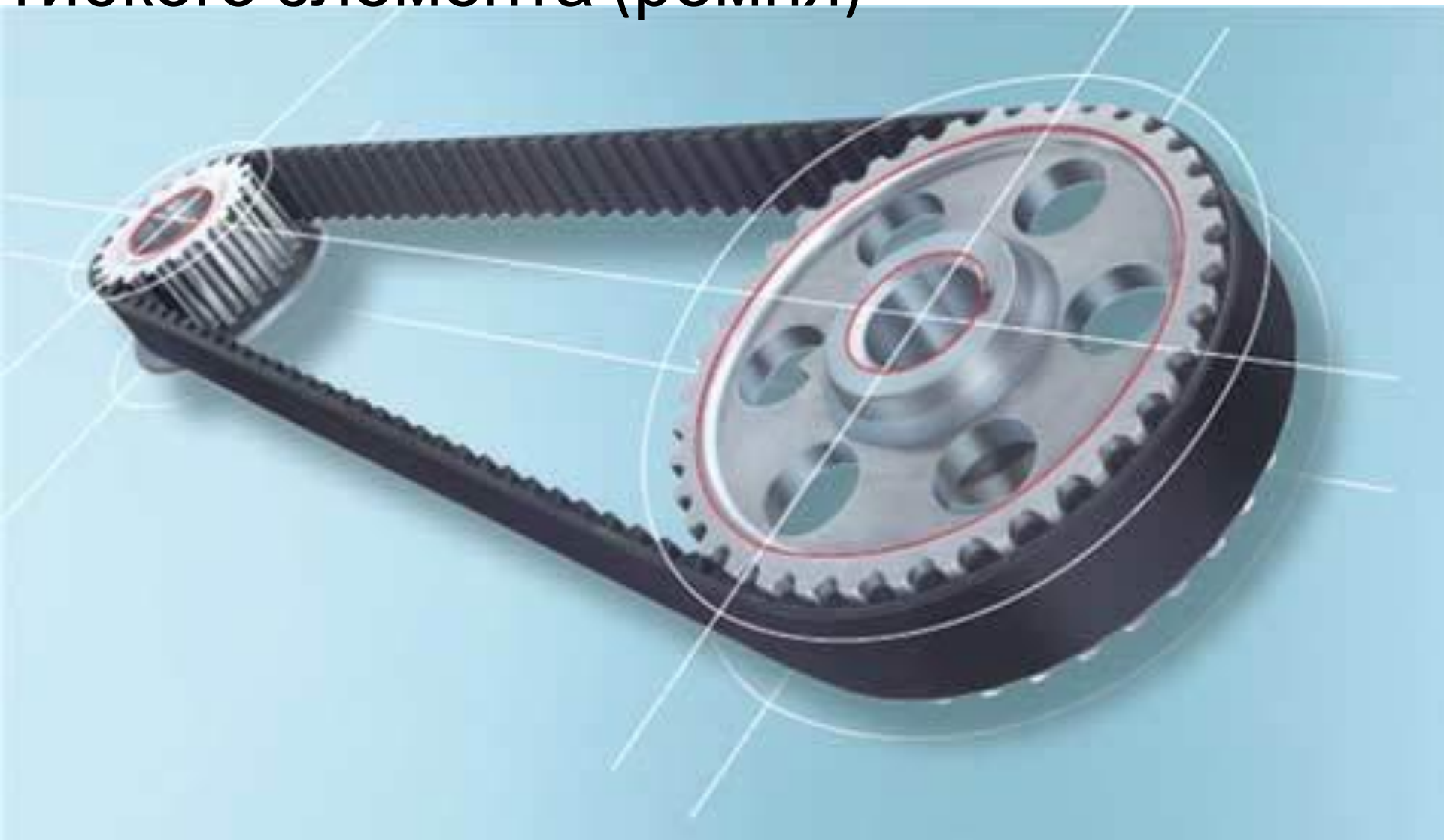

Ременная передача

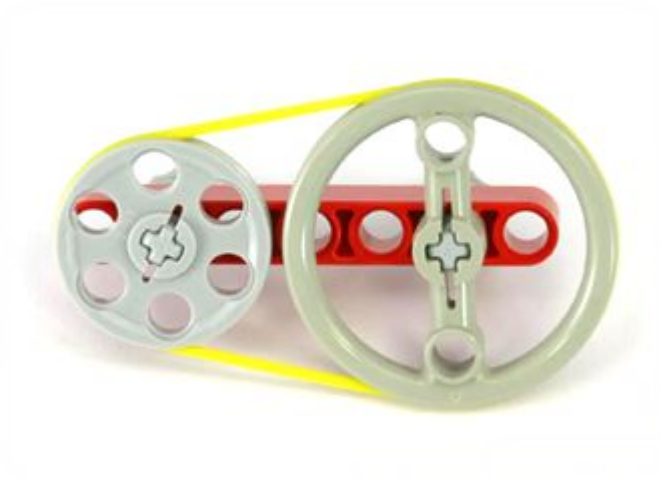

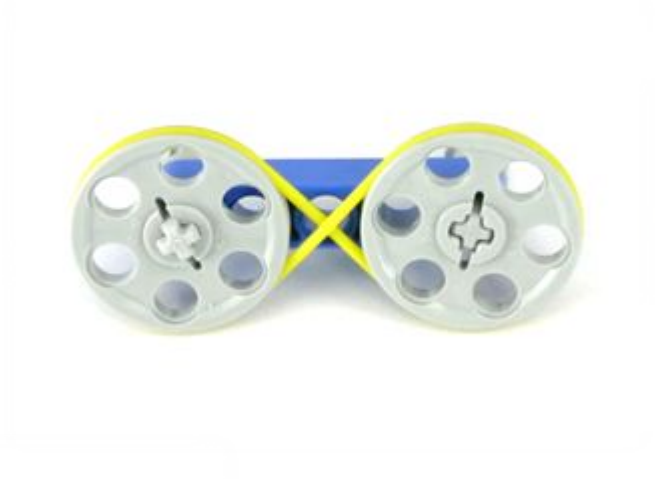

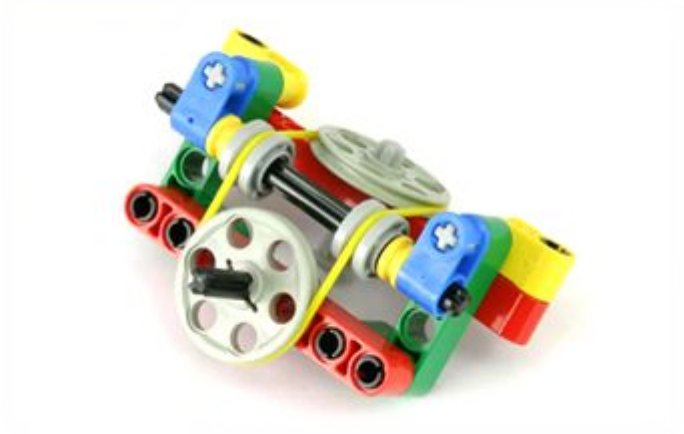

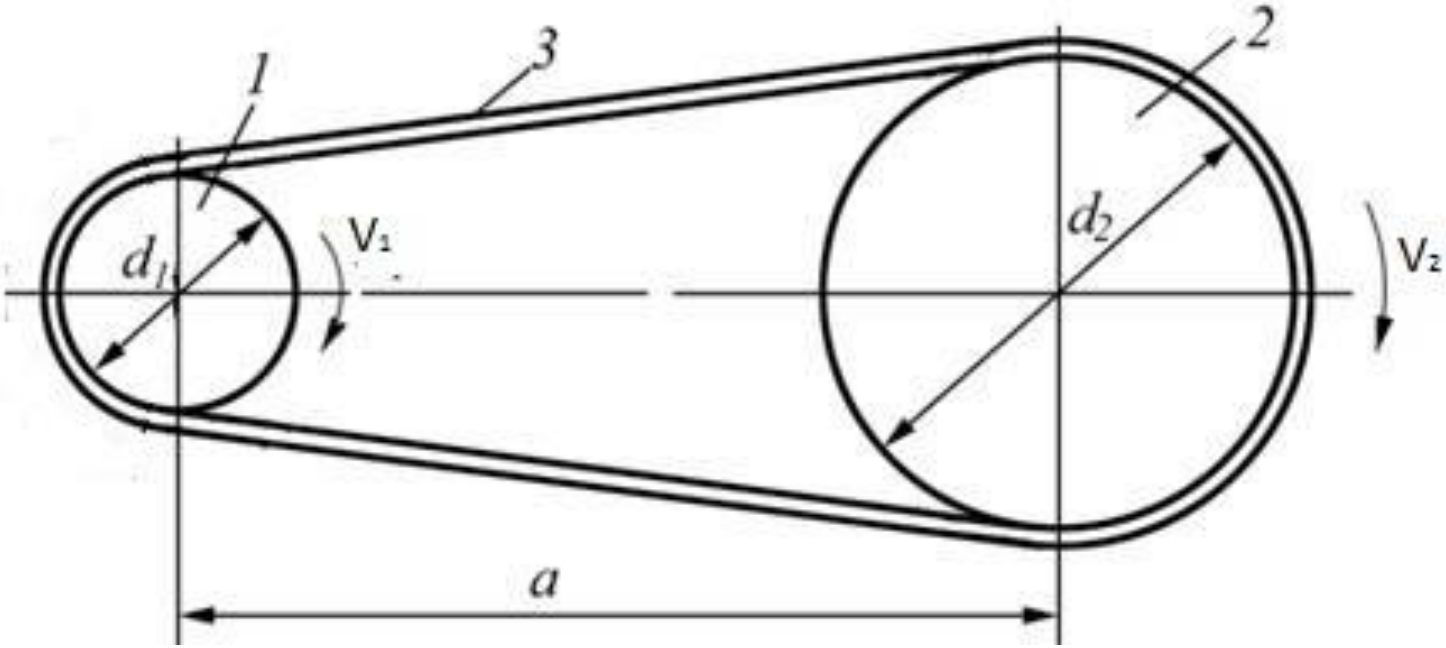

$d_1 : d_2$

Схема вариатора

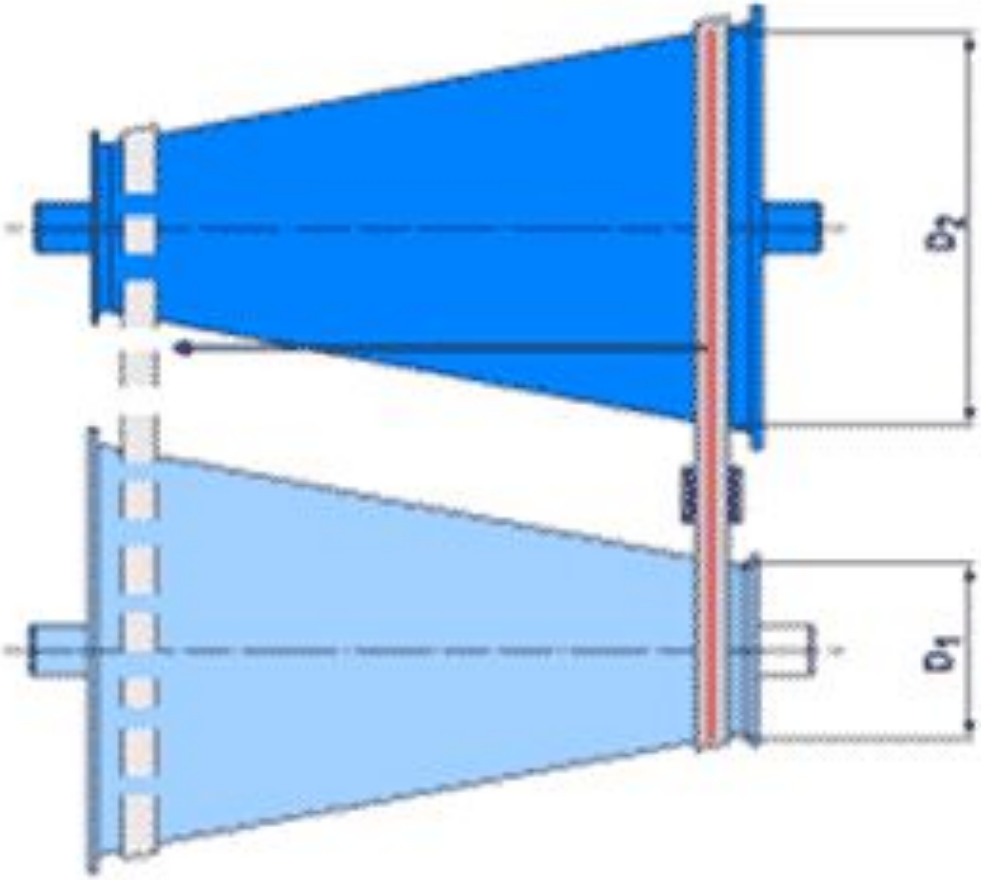

Реечная передача

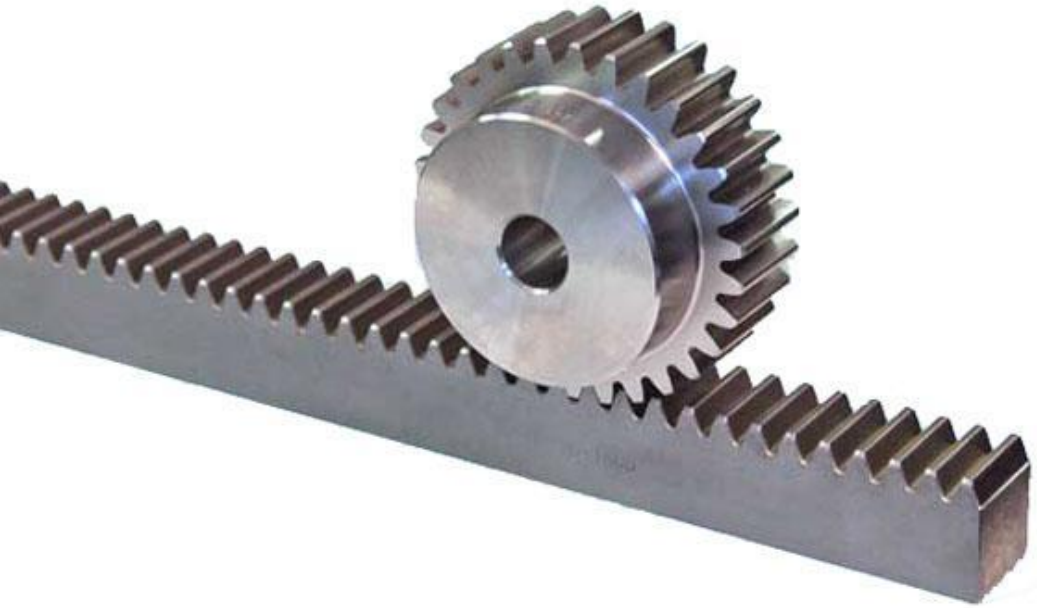

- один из видов механических передач, преобразующий вращательное движение в поступательное.

Червячная передача

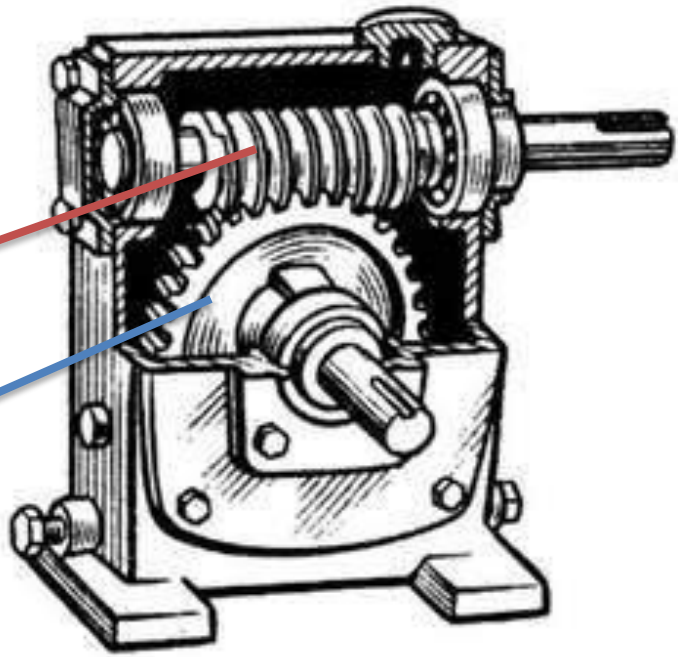

Передача вращательного движения на скрещивающиеся оси с помощью червяка и зубчатого колеса.

Расчет передаточных отношений

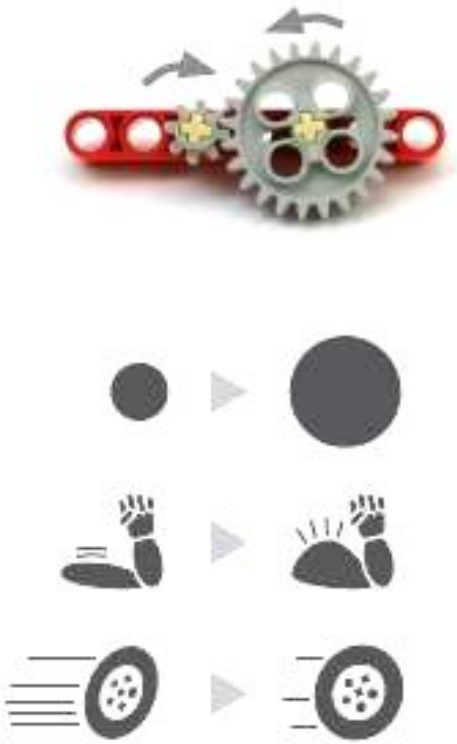

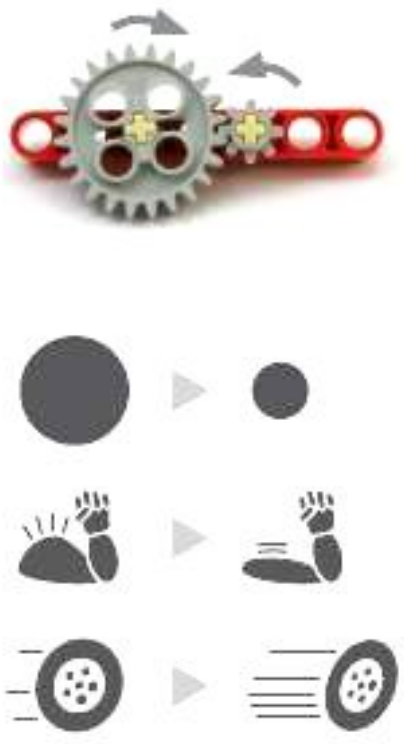

Ведущая меньше ведомой – скорость уменьшается.

Мощность увеличивается.

Ведущая больше ведомой – скорость увеличивается.

Мощность уменьшается.

Примеры: Посчитайте передаточное отношение зубчатых передач изображенных на рисунках.

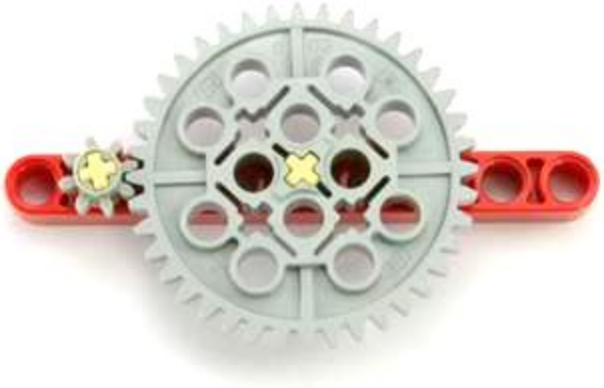

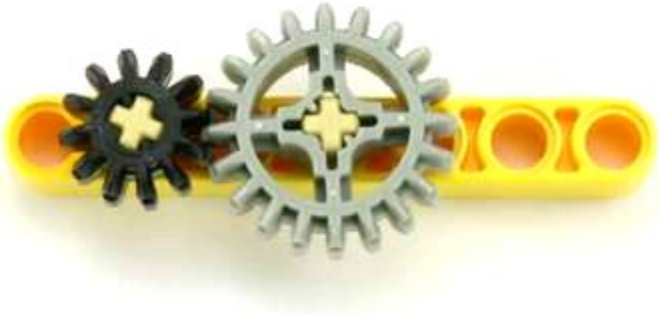

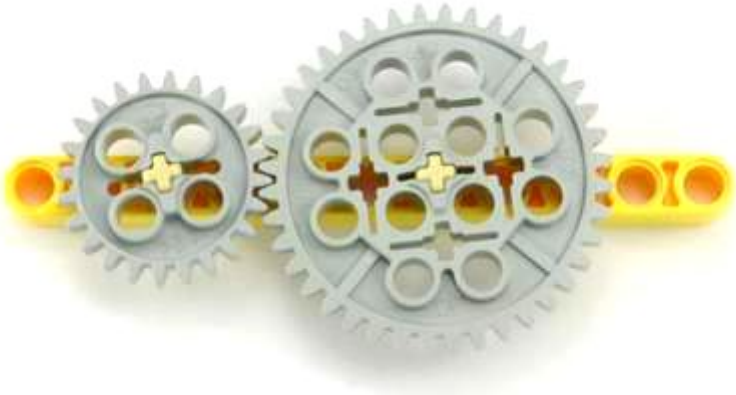

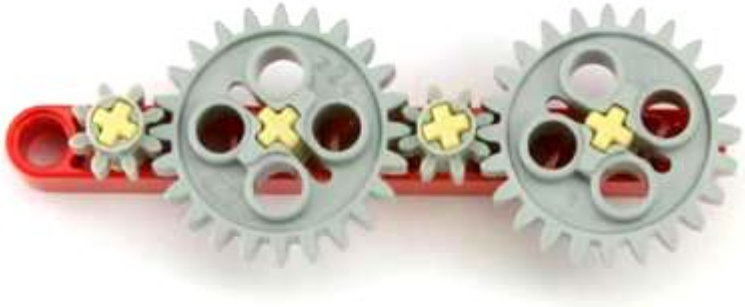

Пример:

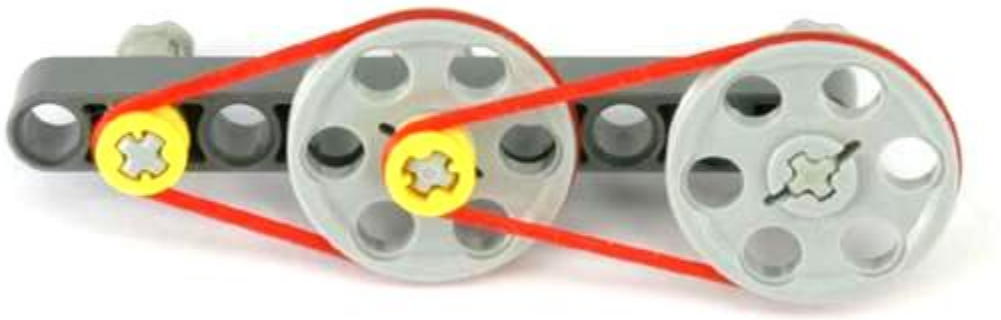

Посчитайте передаточное отношение ременной передачи изображенной на рисунке.

Автор:
Кулинич Тимофей
Учитель технологии
МКОУ А-Донская СОШ

urok.moy.su