






Интеллектуальная
ГОТОВНОСТЬ К ШКОЛЬНОМУ
обучению




Сгруппируй фигуры по различным признакам



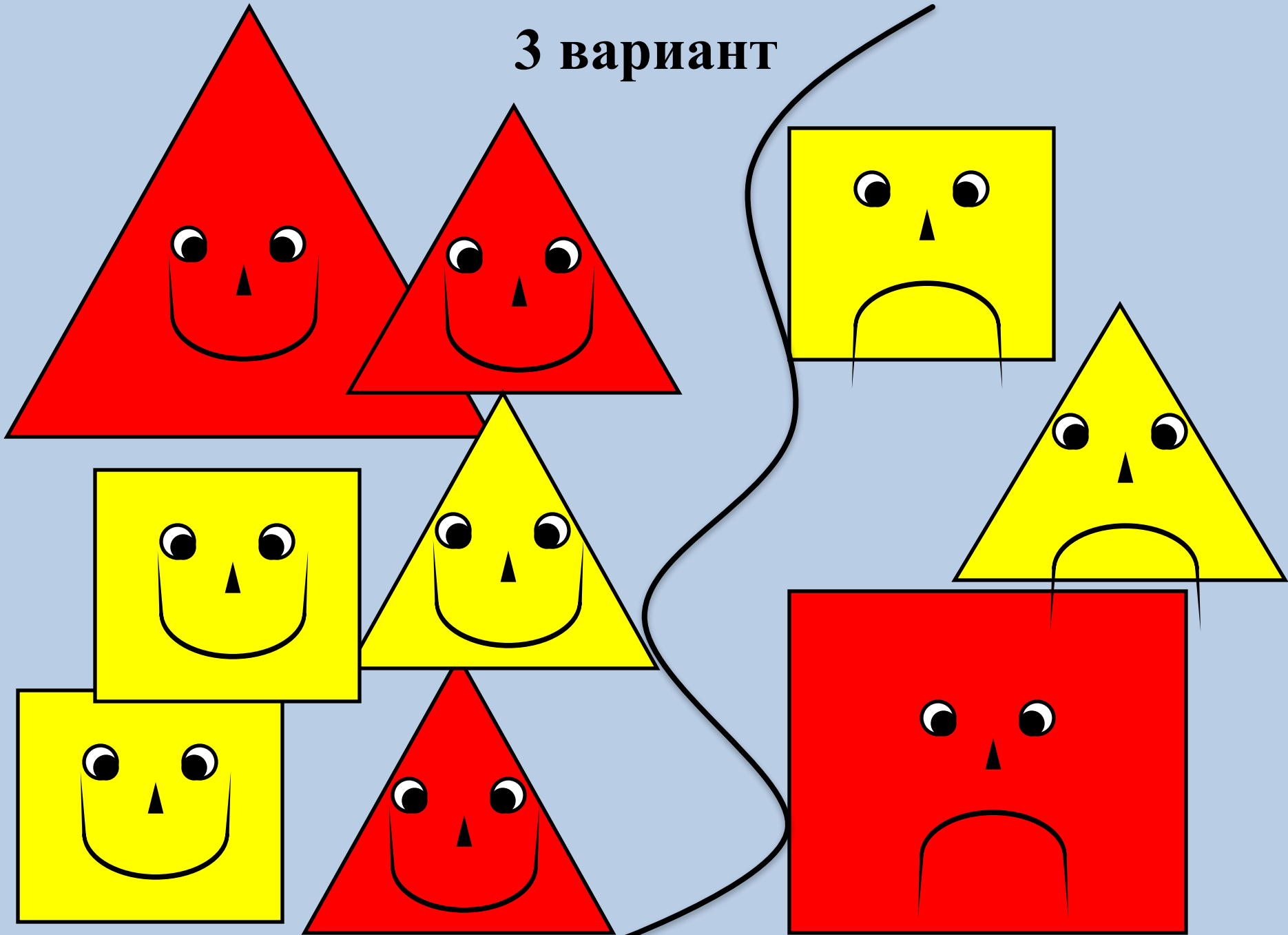
1 вариант












2 вариант




3 вариант




4 вариант




**Сосчитайте, сколько здесь
прямоугольников?**




Считаем вместе



Считаем вместе




Считаем вместе




Считаем вместе


Считаем вместе




Считаем вместе




Считаем вместе



Считаем вместе



Считаем вместе



Правильно!

Всего 9 прямоугольников

