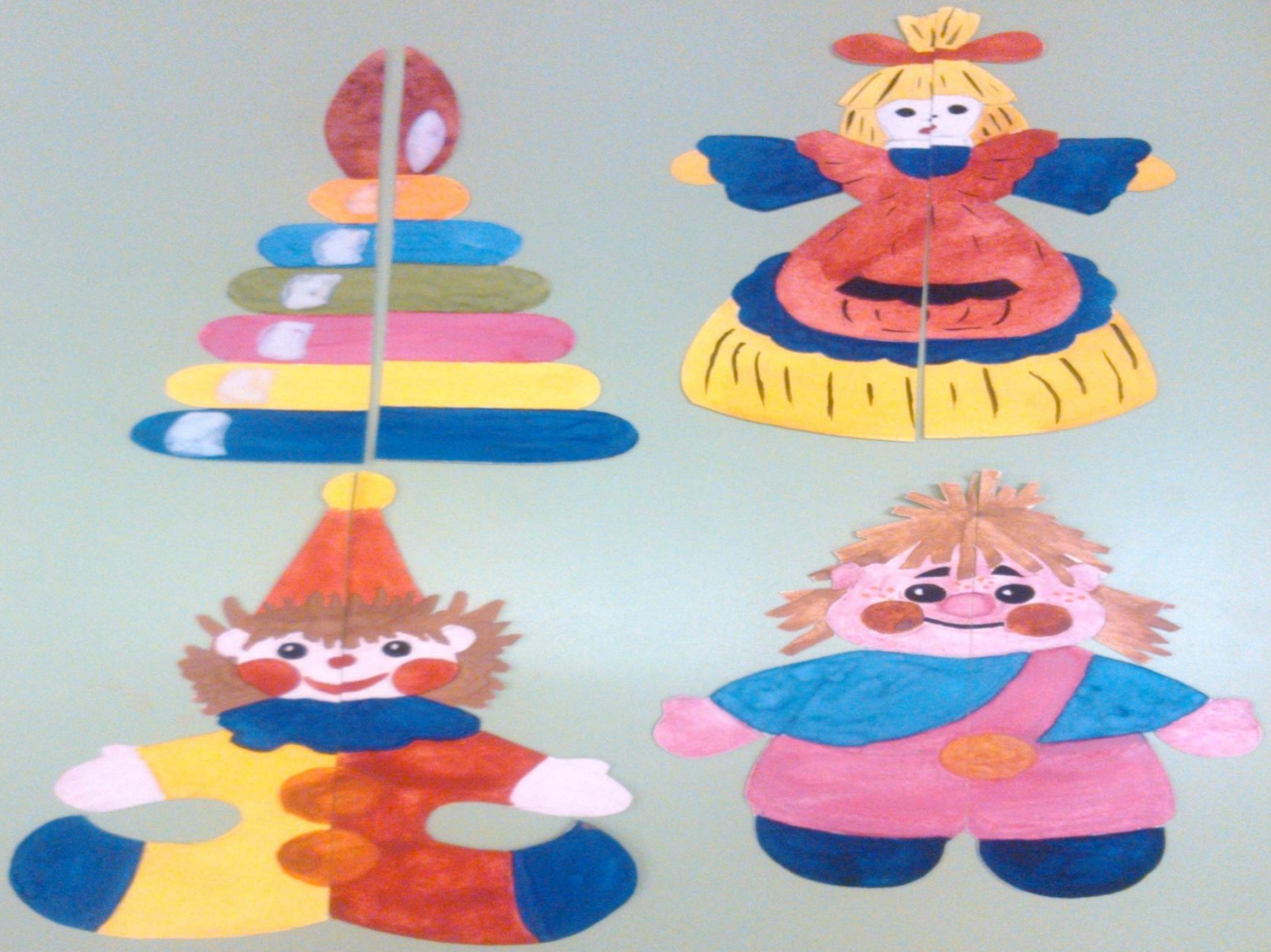

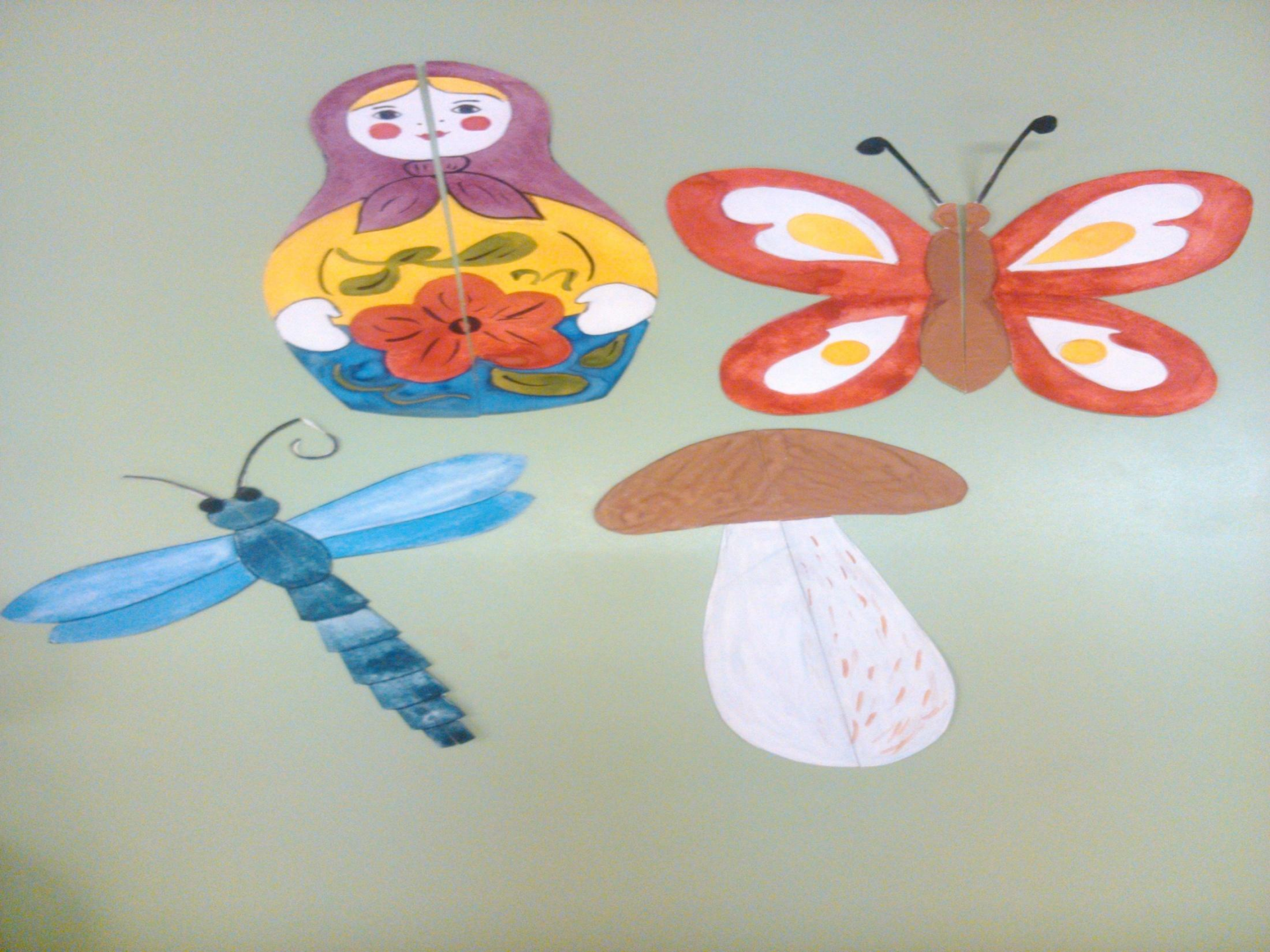

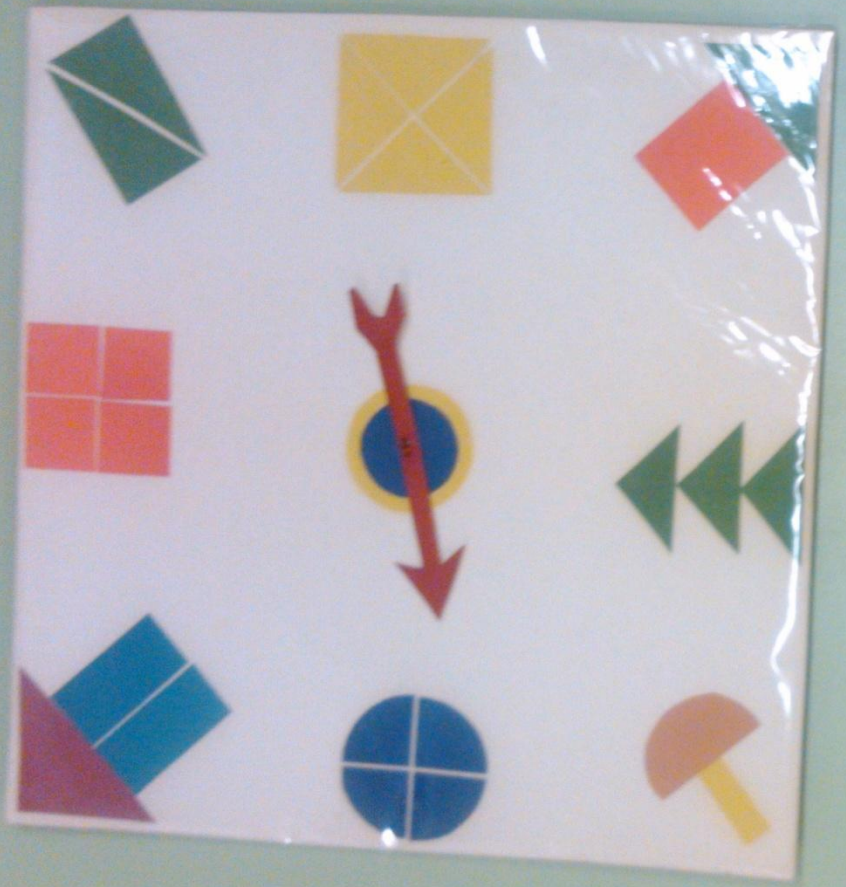

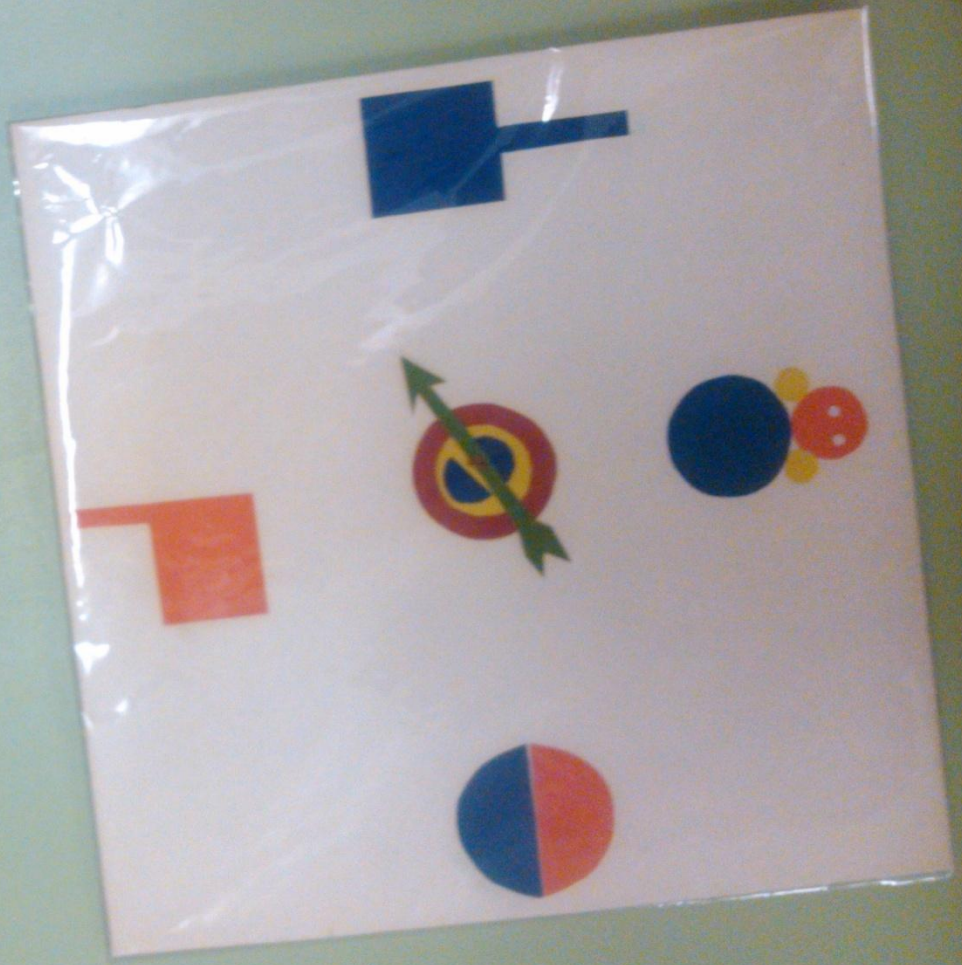

больше
х и серых?
зайцев?
?
?

больше
или один?

чиков

сказ про

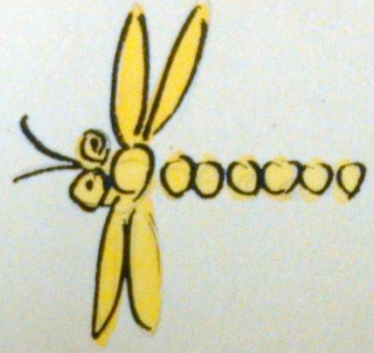

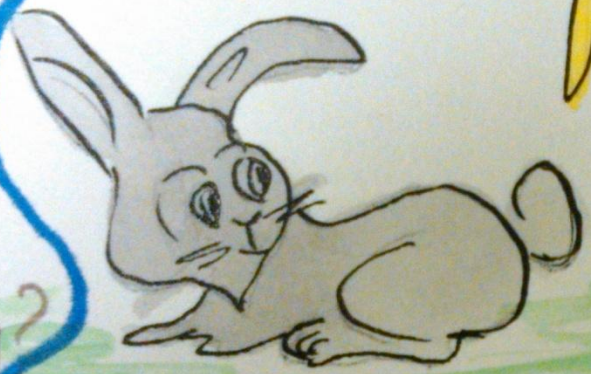

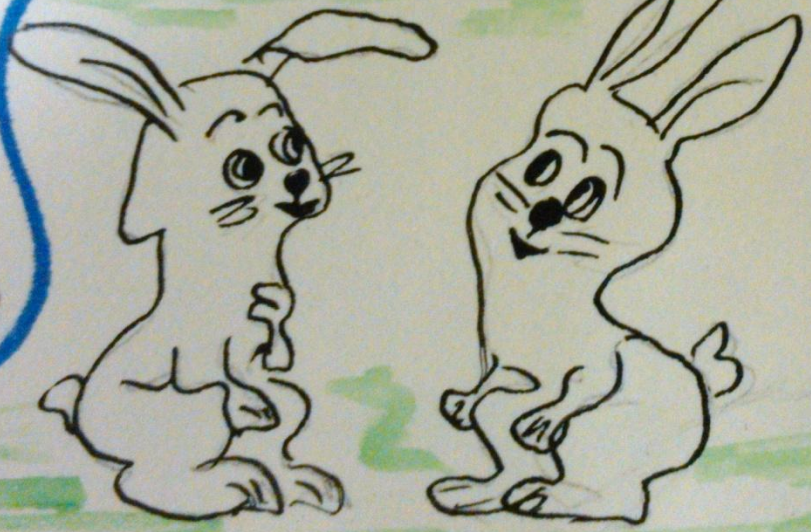

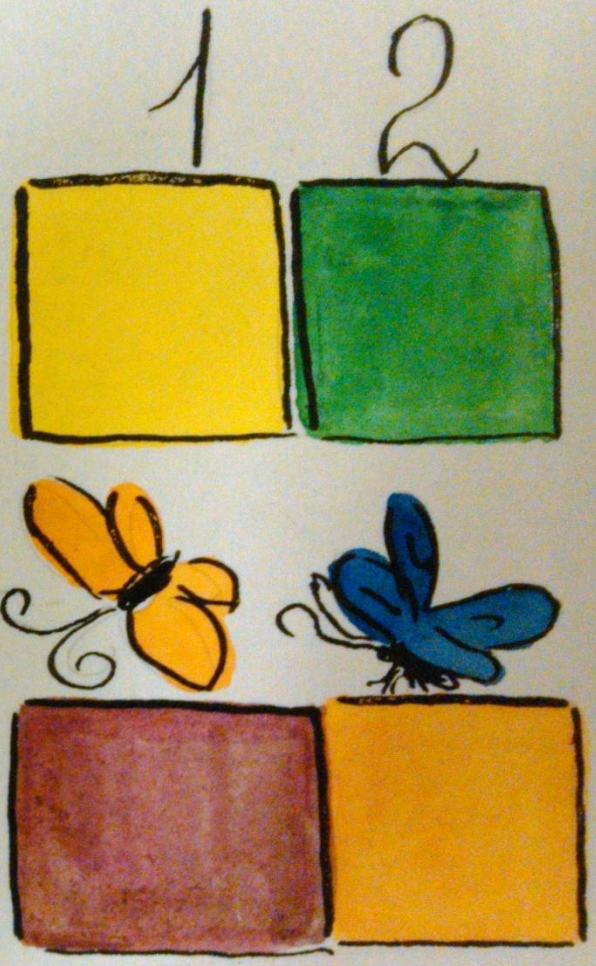

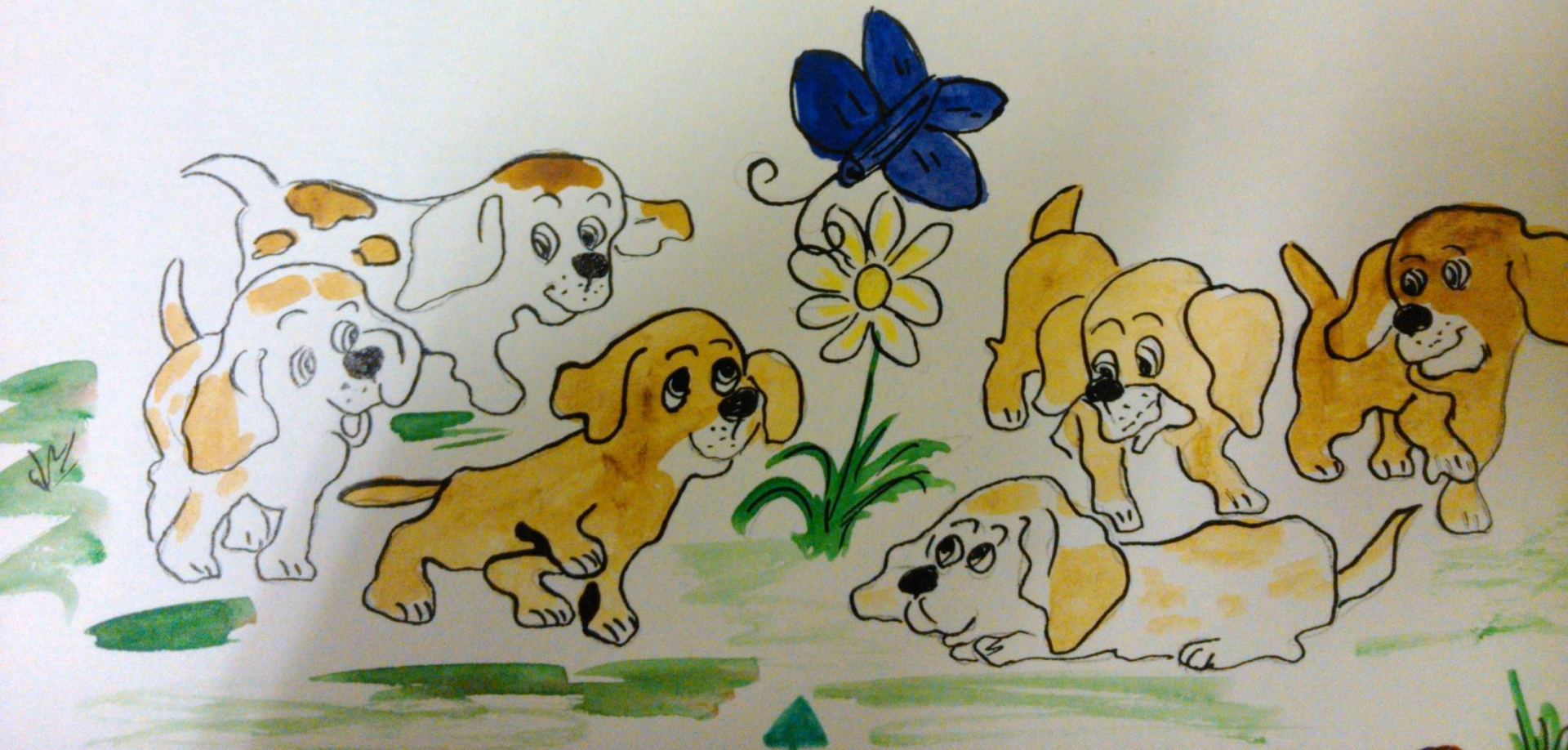

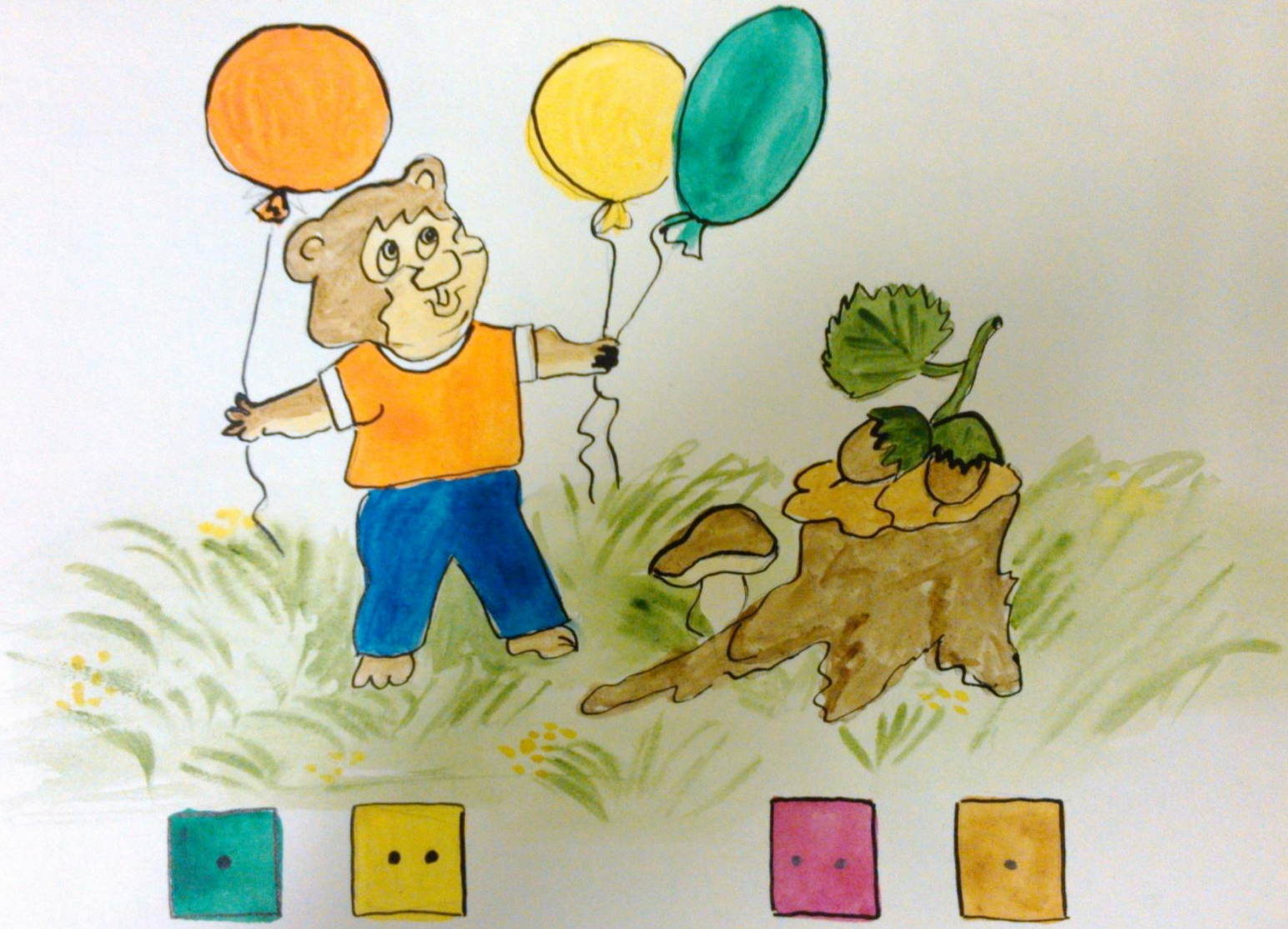

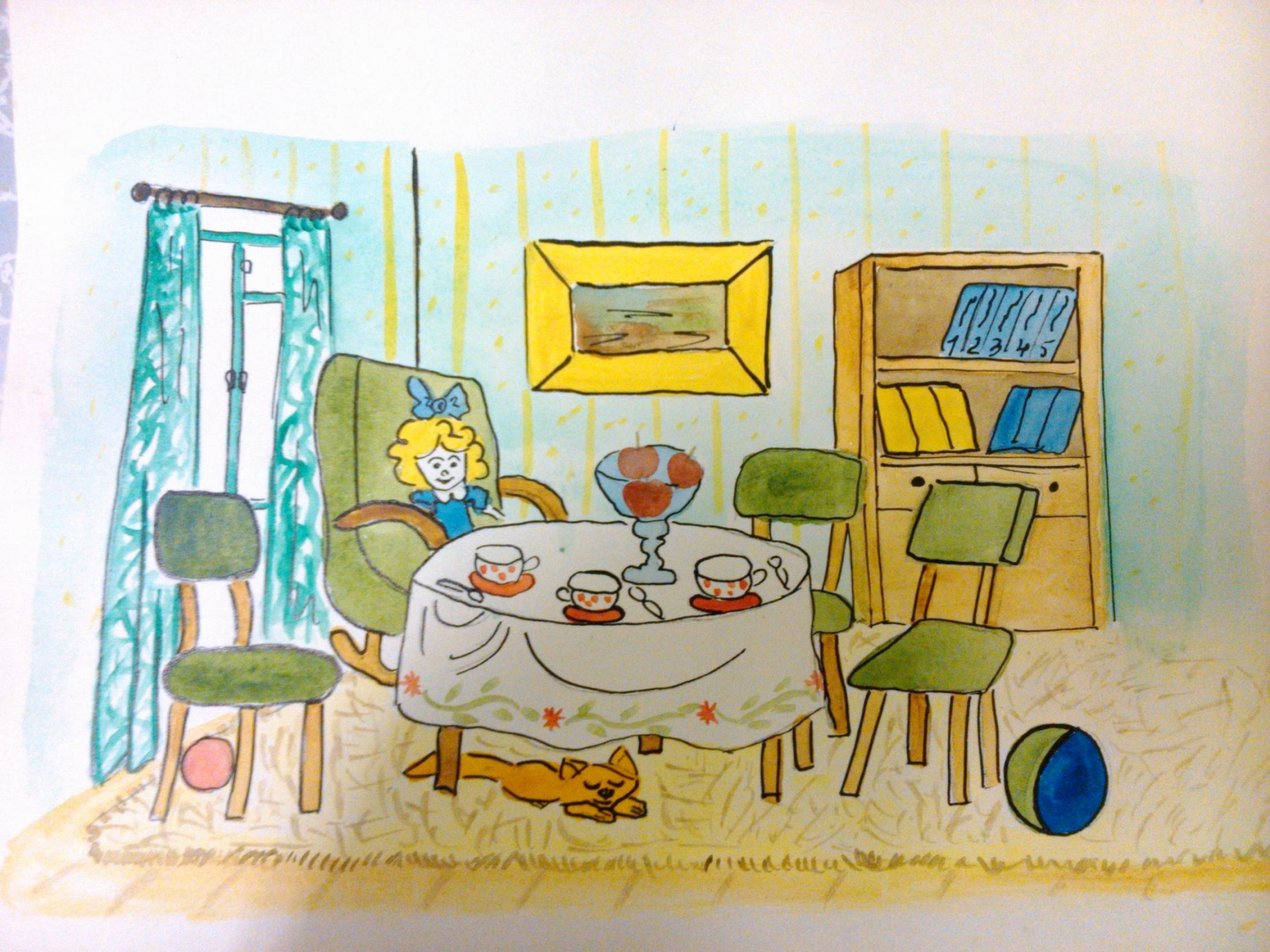
1 2 3 4 5

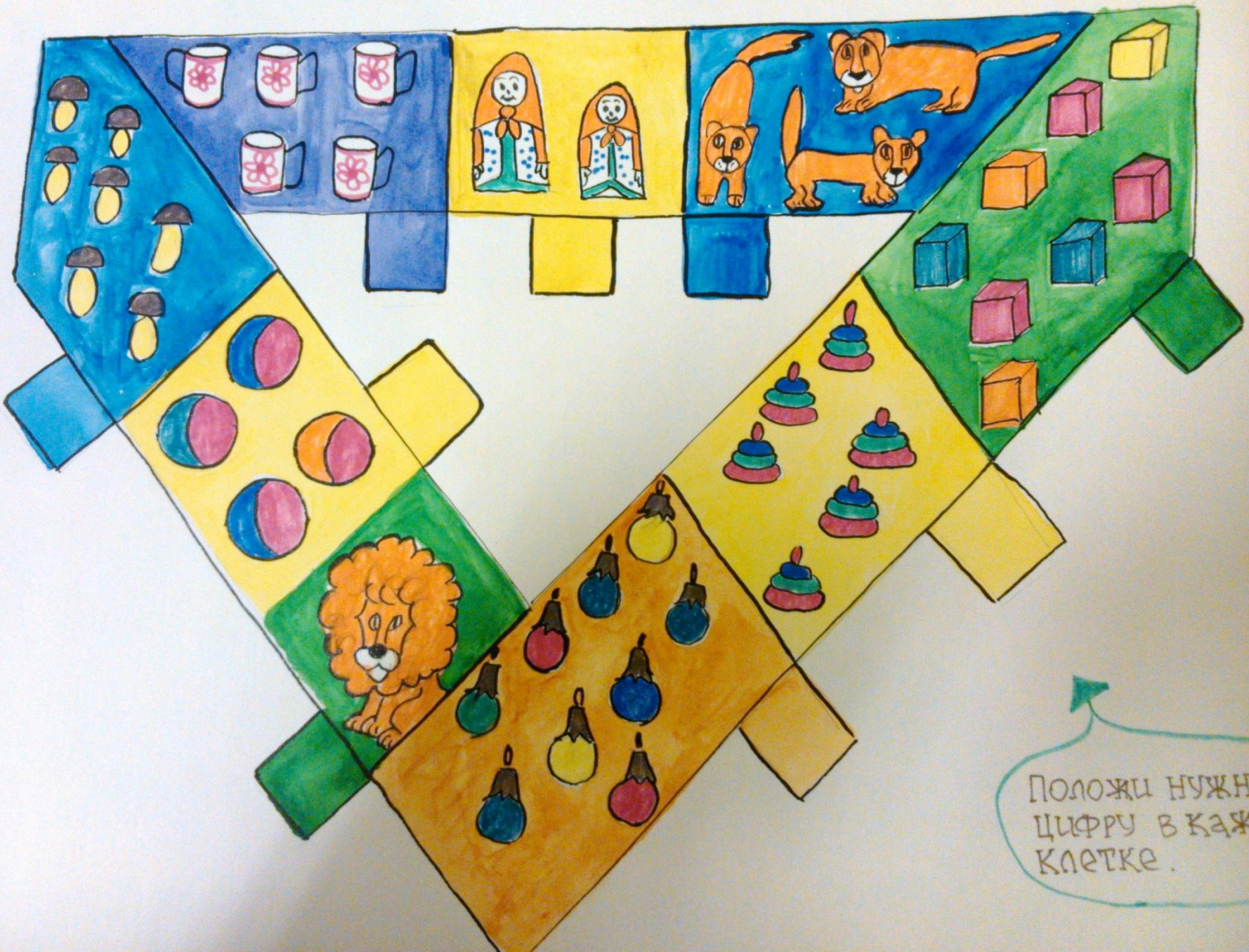
Положи нужн
цифру в каж
клетке.

Катя Д.

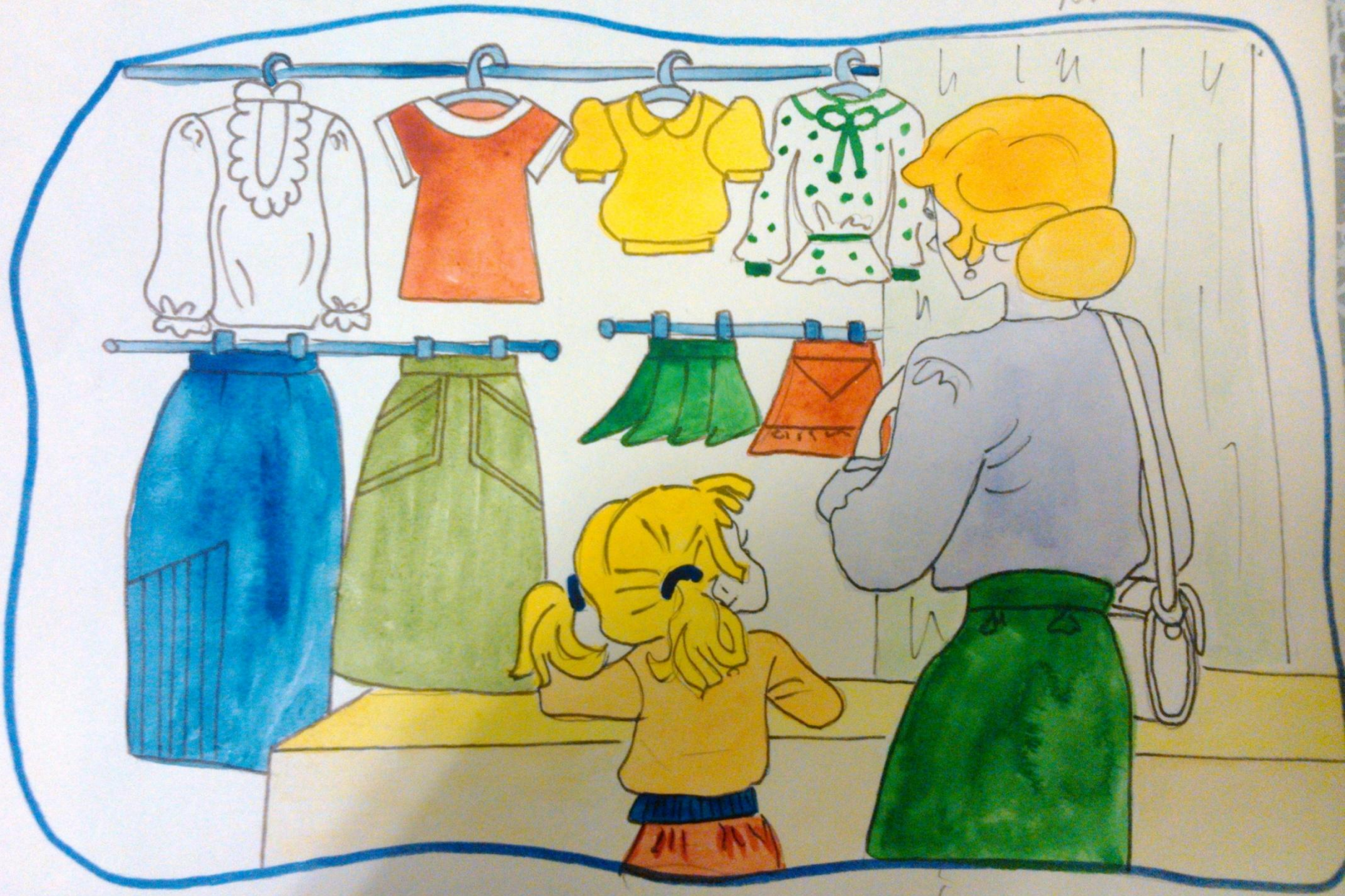

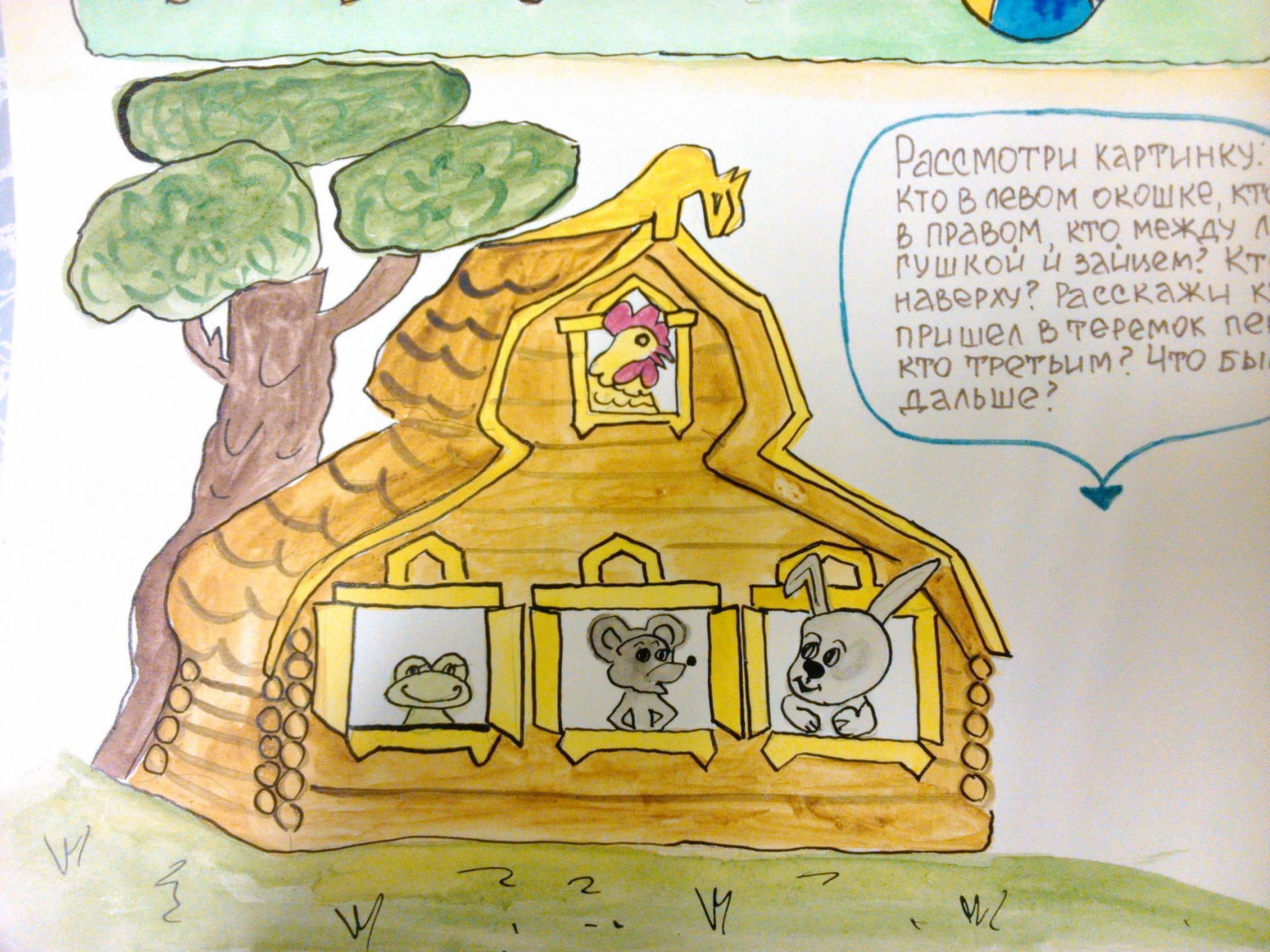

колько юбок, сколько кофт висит на вешалке?

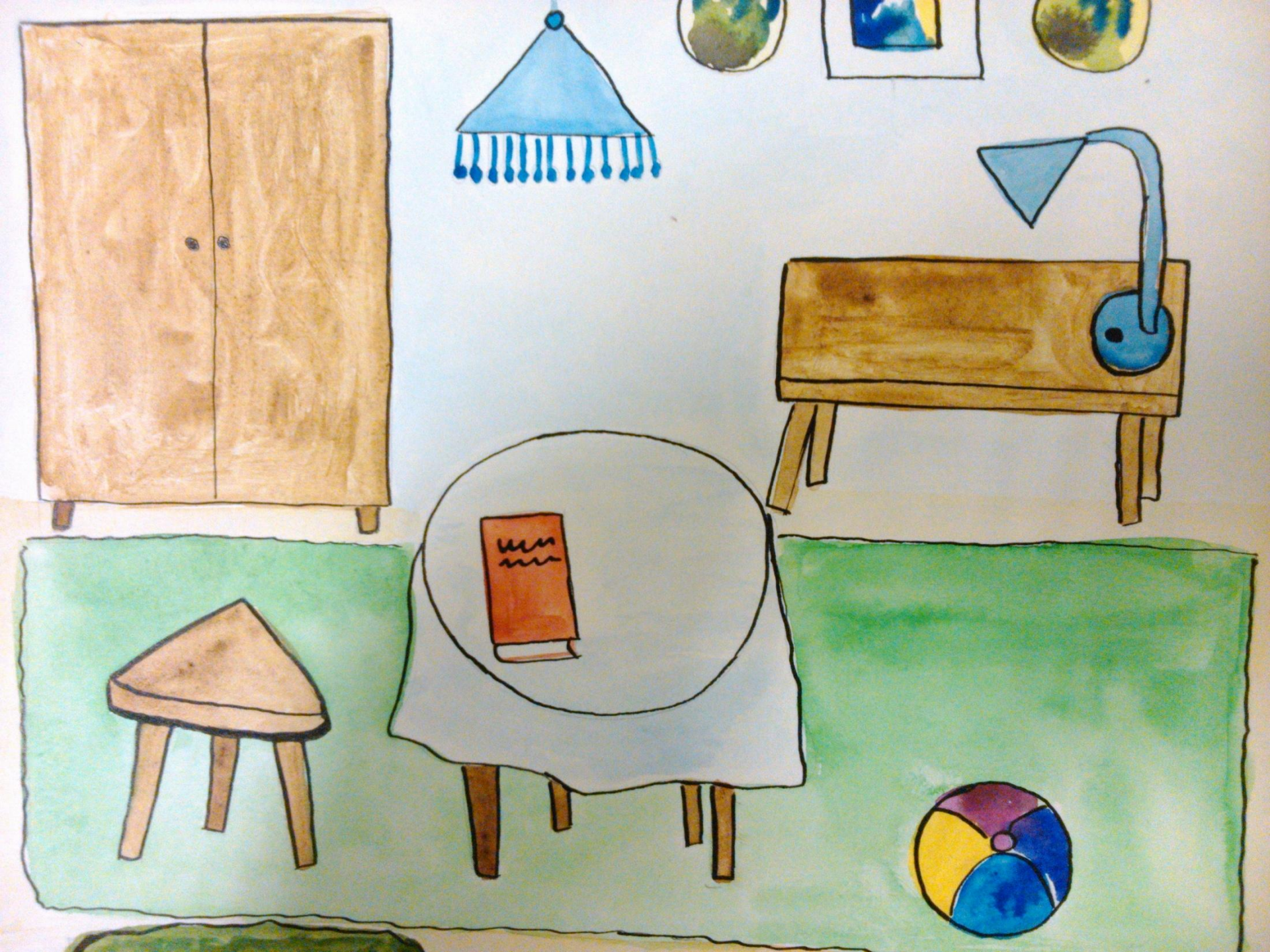

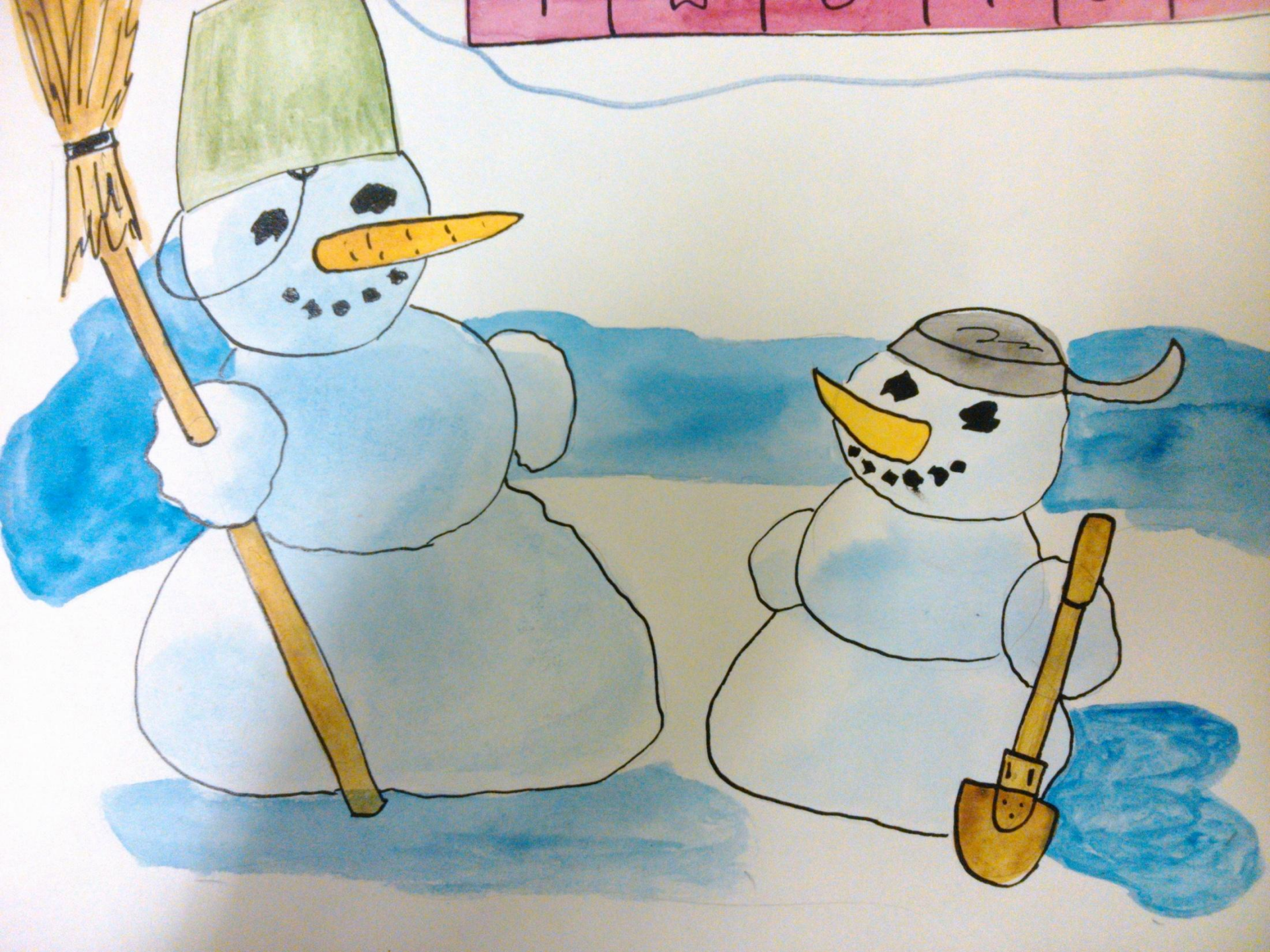

Рассмотри картинку:
кто в левом окошке, кто
в правом, кто между л
гушкой и зайцем? Кт
наверху? Расскажи к
пришел в теремок пе
кто третьим? Что бы
дальше?