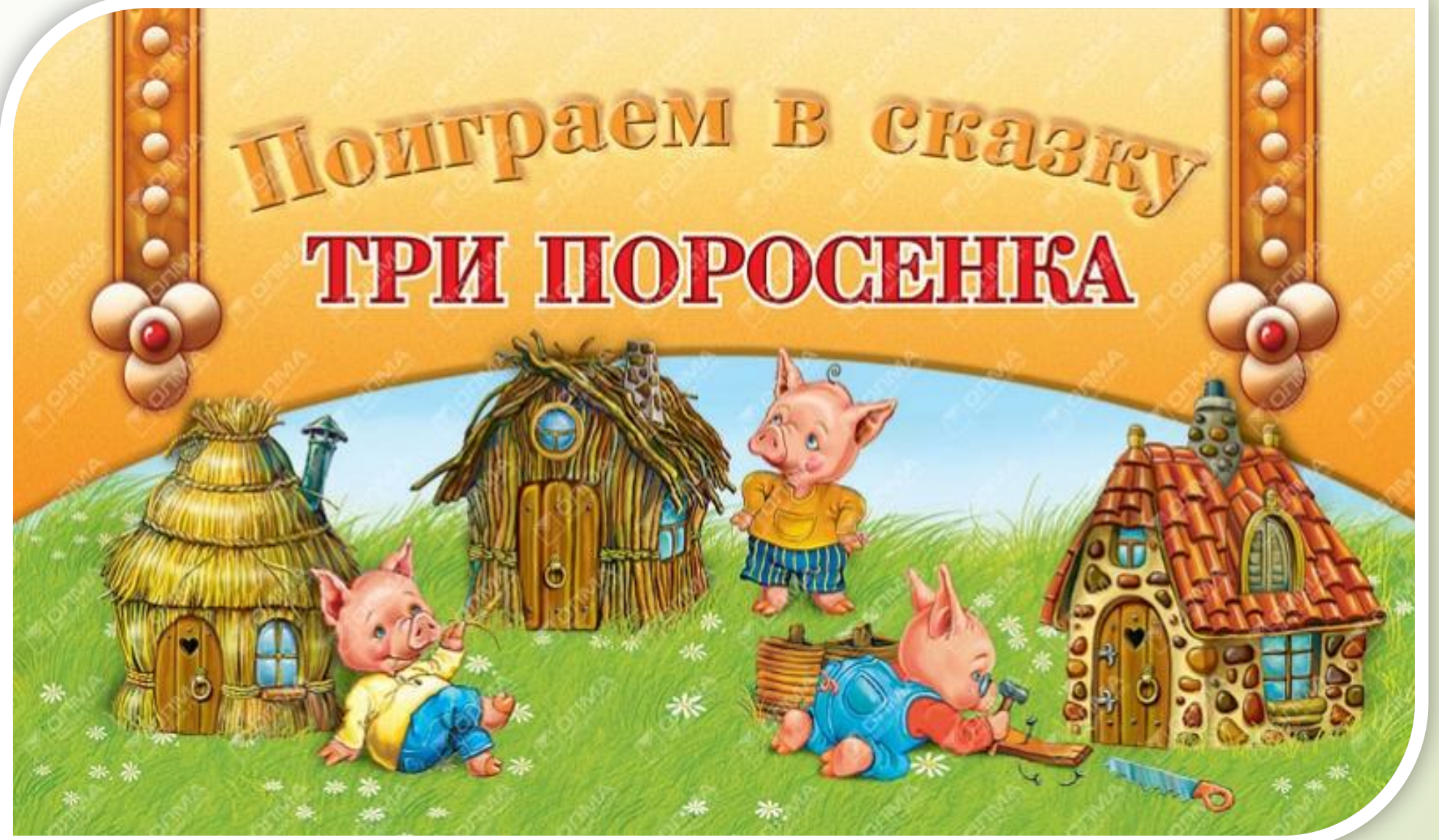

Учитель начальных классов

ГБОУ Школы №2083 СП «Ерино»

Чувашова Ольга Фёдоровна

Жили – были на свете три брата.
Ниф –Ниф, Наф – Наф, Нуф – Нуф.

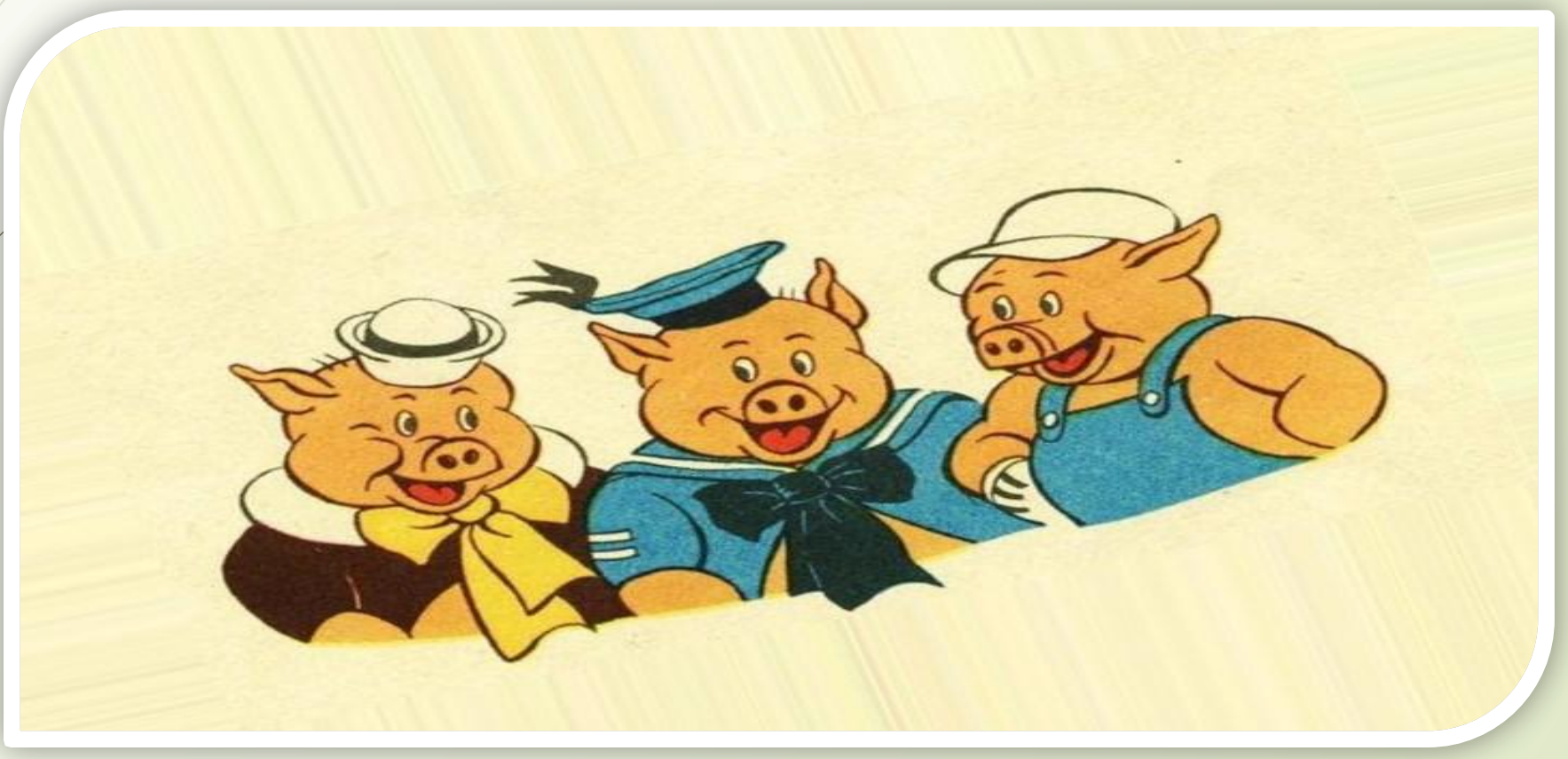

Как –то раз сидели друзья на опушке леса и решили поиграть в слова.

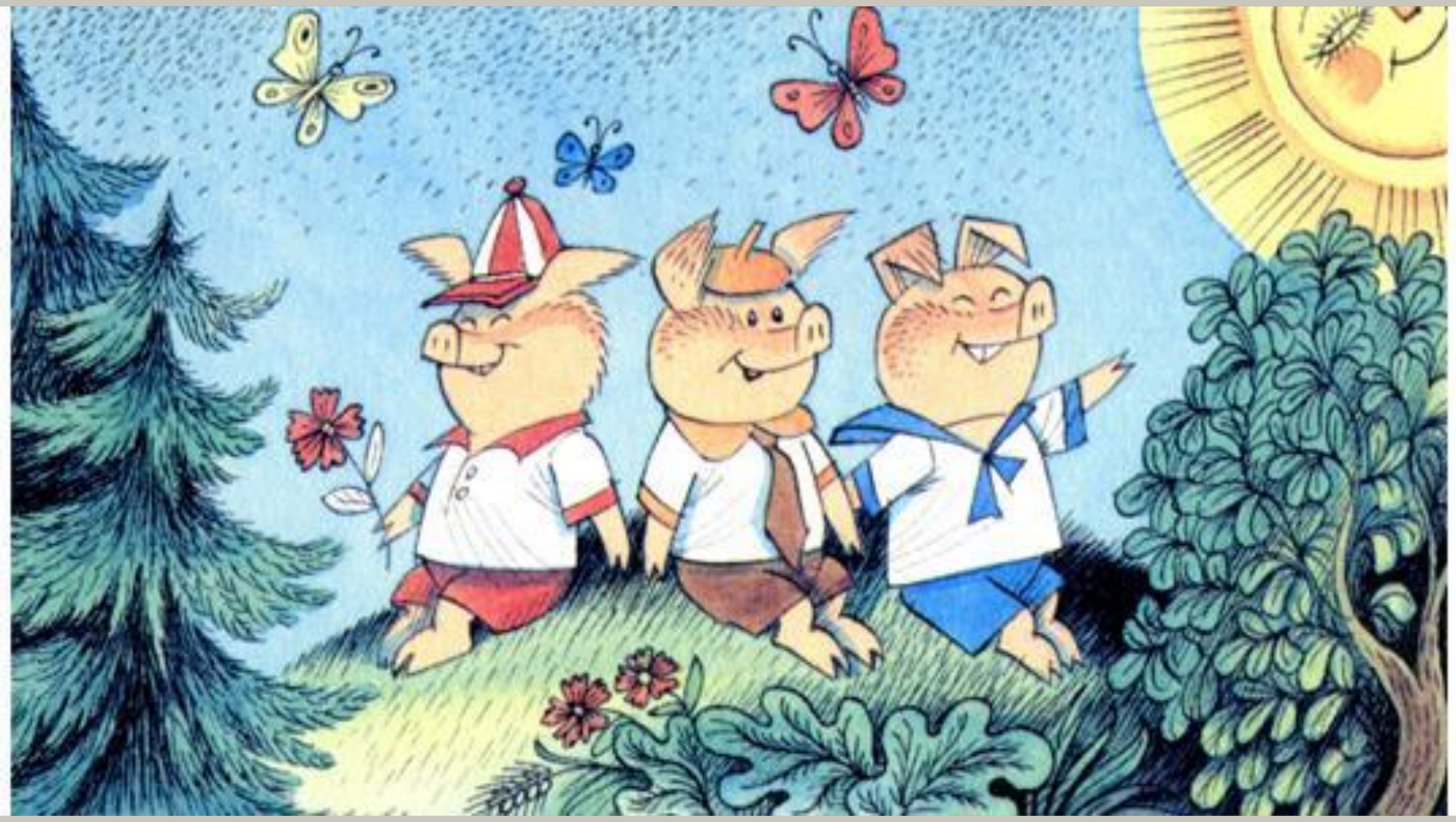

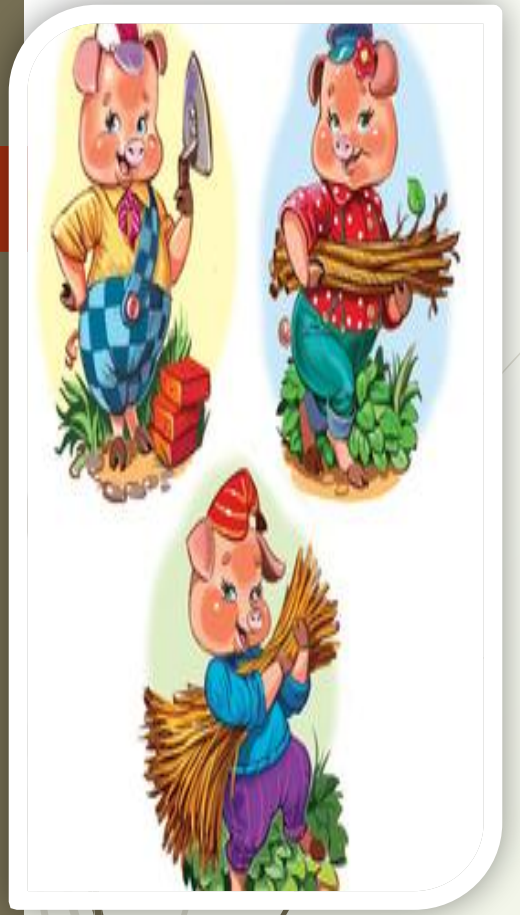

ОТГОДАЙ СЛОВА

шинама

смокос

тараке

намосковт

аед

тпоёл

леисдовасние

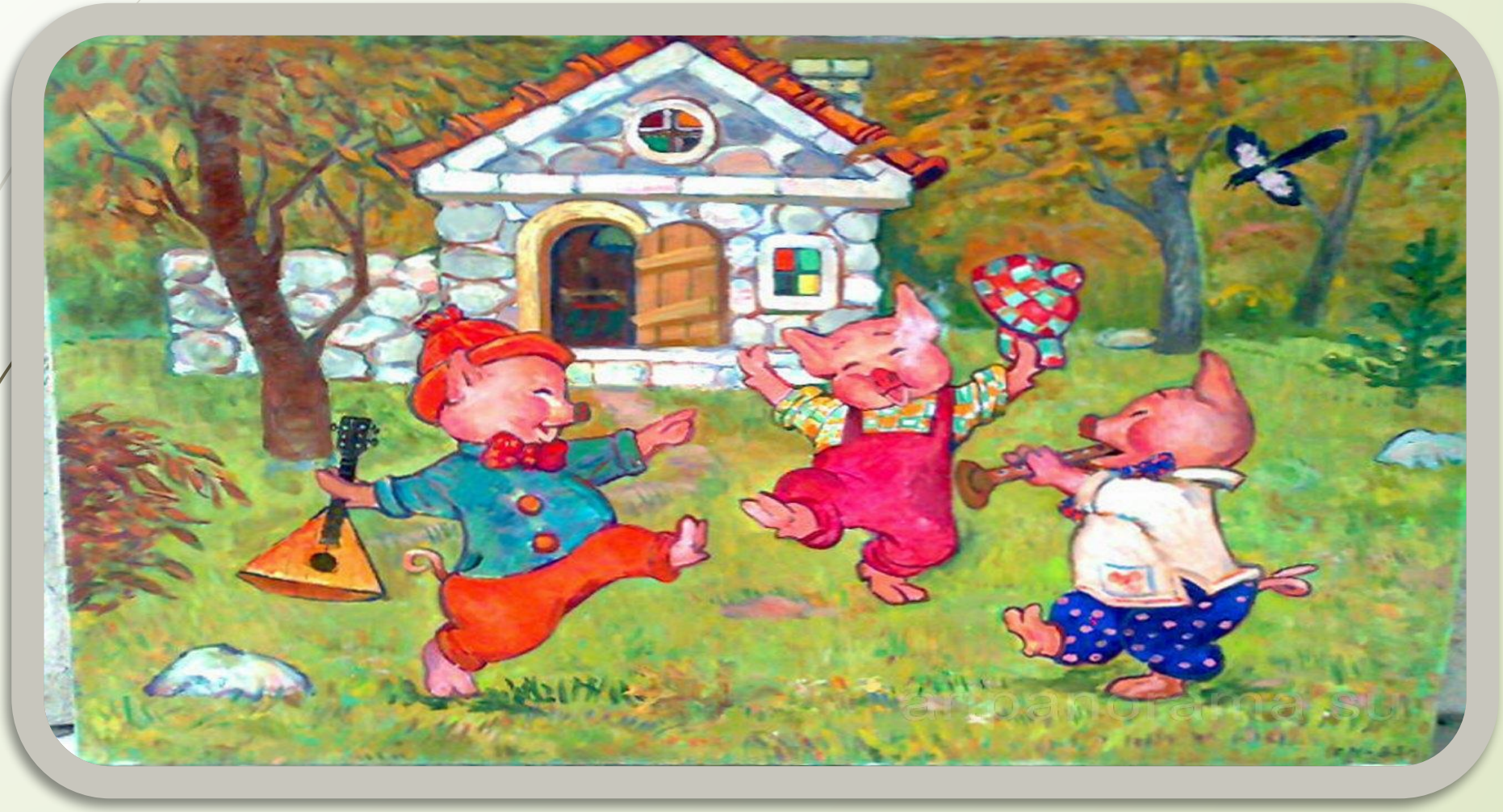

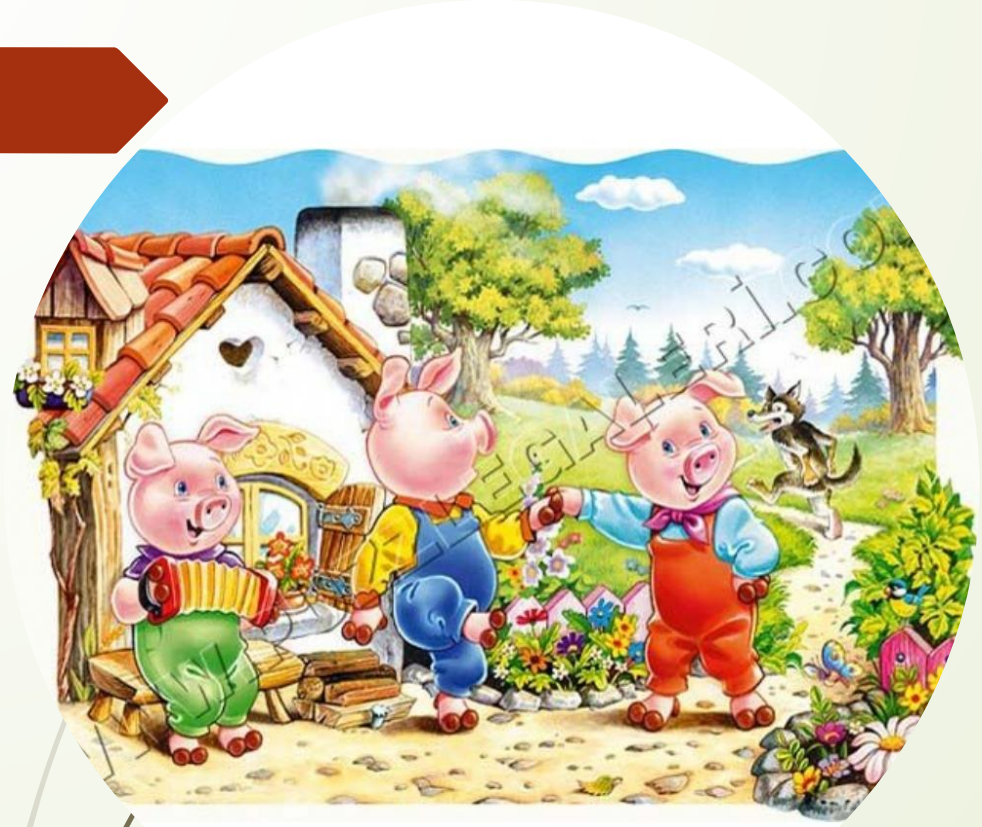

Решили братья отправиться в путешествие. А куда, подсказала игра. Решили поросята собираться. А на чём лететь?

П О Д У М А Е М

42 +8 +10 – 30 + 37 =

100 -80 + 69 – 9 - 68 =

54 - 50 + 6 + 10 – 5 =

89 -20 – 19 - 40 + 46 =

70 – 50 - 10 + 8 – 6 =

100 – 61 – 9 - 30 + 35 =

15	12	56	35	67	12

Стали братья собираться в дорогу

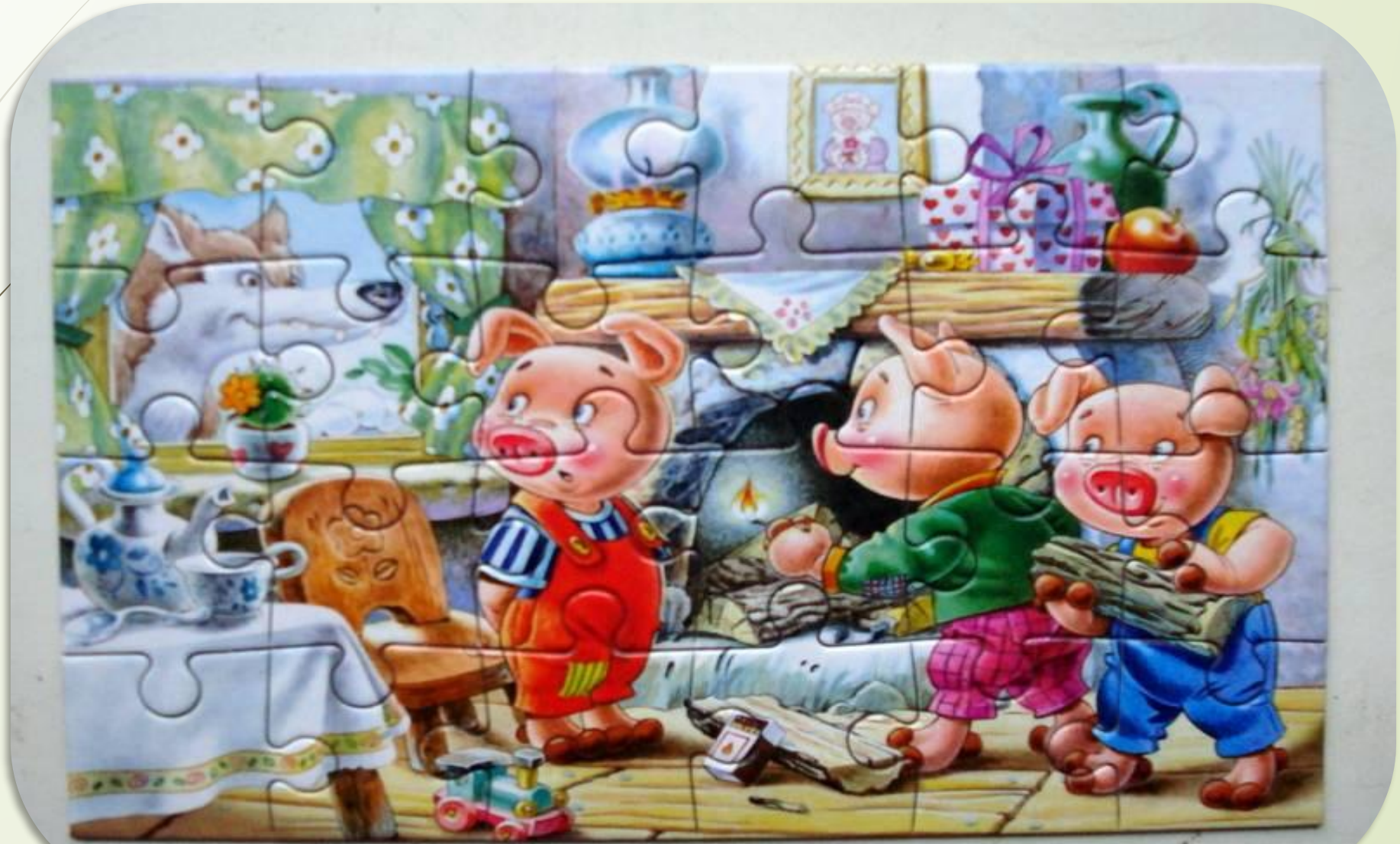

Что с собой взять?

ПОМОЖЕМ БРАТЬЯМ собрать слова

I- группа [йаблак и] , [вэнаграт], [кампот], [канфэты], [пичэн йэ]

II –группа [хл эп] , [мокороны] , [шакалат], [грушы], [малако]

III- группа [мачик] , [игры] , [скокалку], [рокэтку] , [книги]

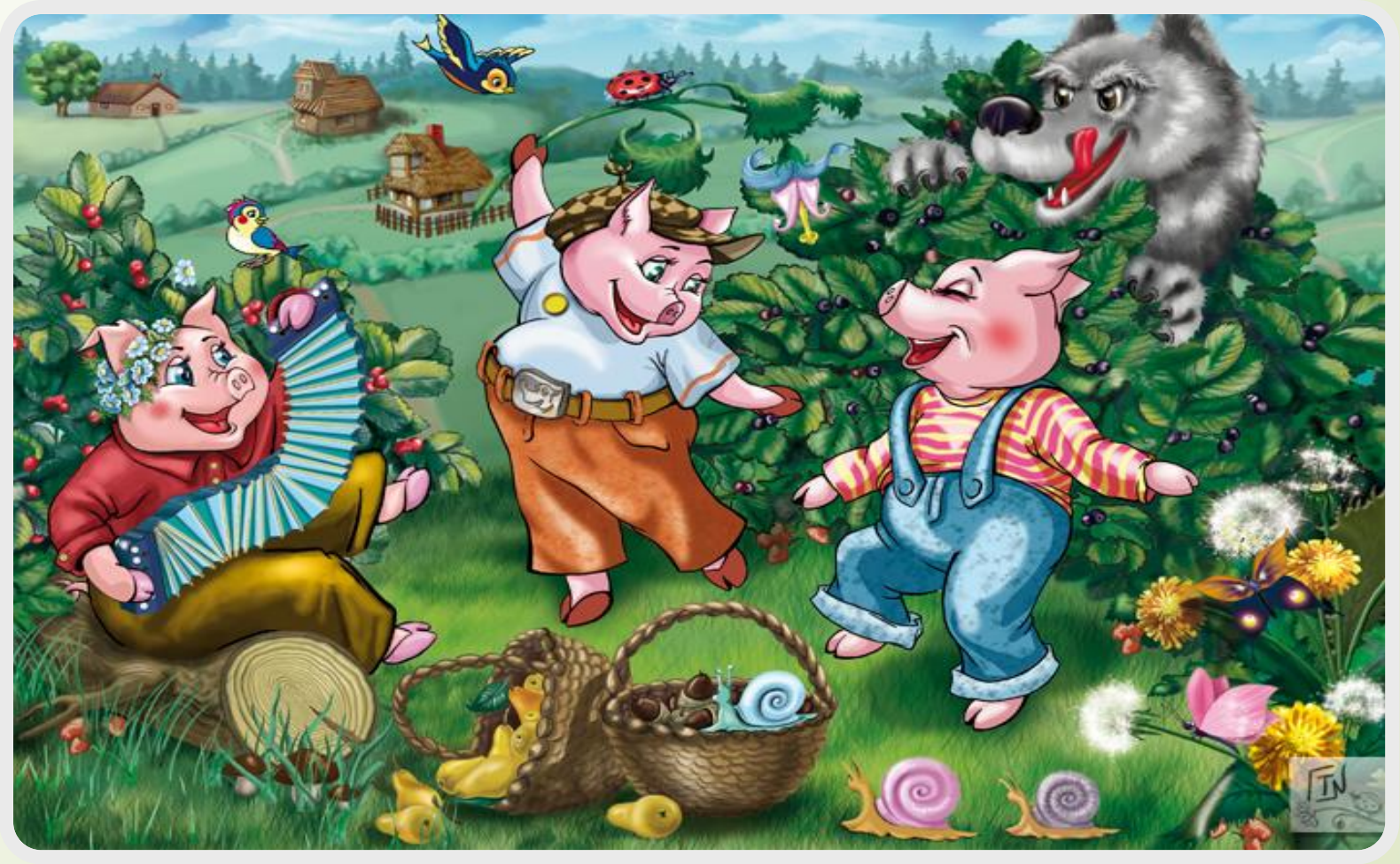

Всё собрано. Можно отправляться в путешествие. Но братья и не догадываются, что за ними наблюдает волк.

Братья увидели волка и предложили лететь с ними, если он решит задачи.

Петя выкладывает из ракушек узор: в первом ряду одна ракушка, во втором три, в третьем пять….

Сколько ракушек он положит в шестом ряду?

Волк и лиса живут в соседних домах и учатся в одном школе. Волк до школы бежит 9 минут, а лиса 10 минут. Почему волк тратит меньше времени на дорогу?

Лиса старше волка на 4 года и старше медведя на 5 лет. Кто моложе волк или медведь?

У поросёнка Нафа было 11 желудей. Он отдал Нифу на 1 больше. Чем Нуфу. Сколько желудей получил Ниф и сколько желудей получил Нуф, если 2 желудя Наф оставил себе?

По какому правилу составили поросята ряд чисел. Продолжи его:

3, 7, 6, 10, 9, 13, 12, [ ], [ ], [ ], [ ]

Волк предложил братьям тоже решить задачу.

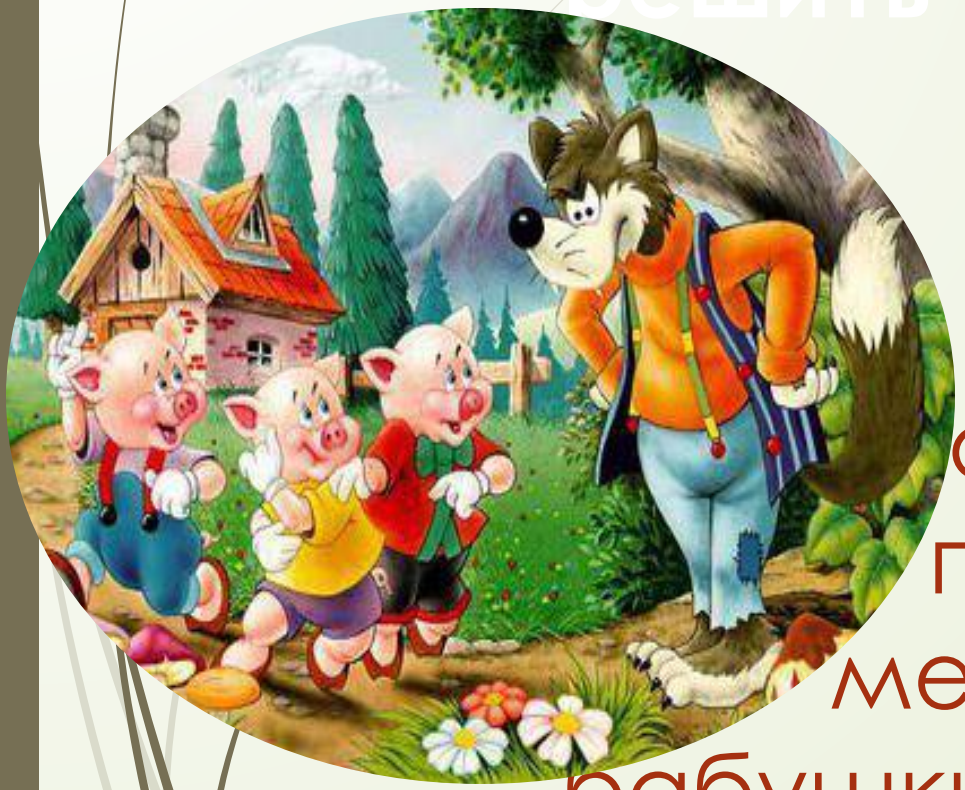

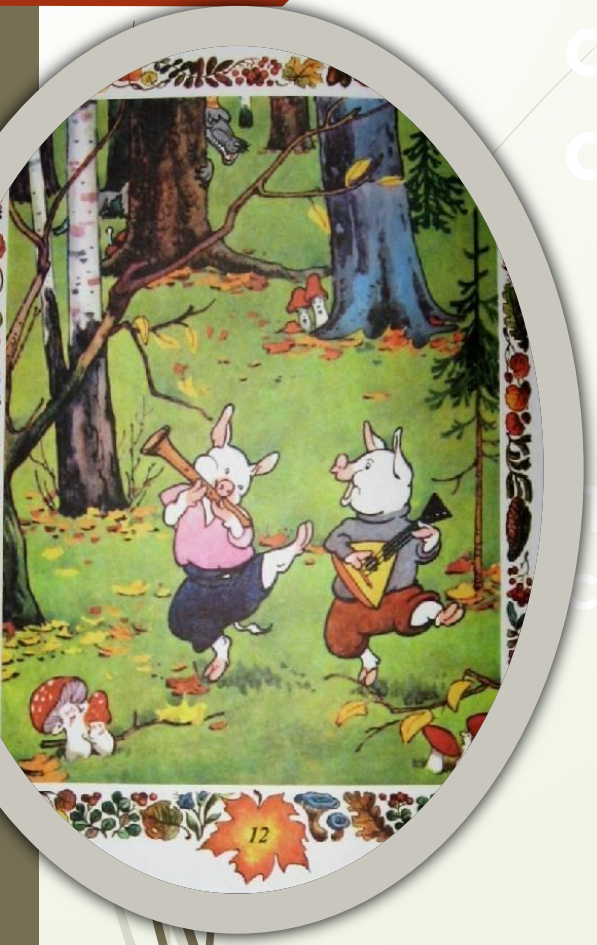

Моя бабушка хочет обшить кружевом платочек прямоугольной формы. Размеры платочка 30 см и 50см У бабушки 1метр кружева. Хватит ли кружева на платочек?

Братья и волк прокладывают маршрут и определяют, сколько часов будут отдыхать

ДОГАДАЙСЯ

Мы будем отдыхать 2часа да ещё секрет. Получится всего 3часа да плюс 4часа. Чему равен секрет?

Составь и реши уравнение

Волк спросил у братьев: « На чём мы отправимся в путешествие?»

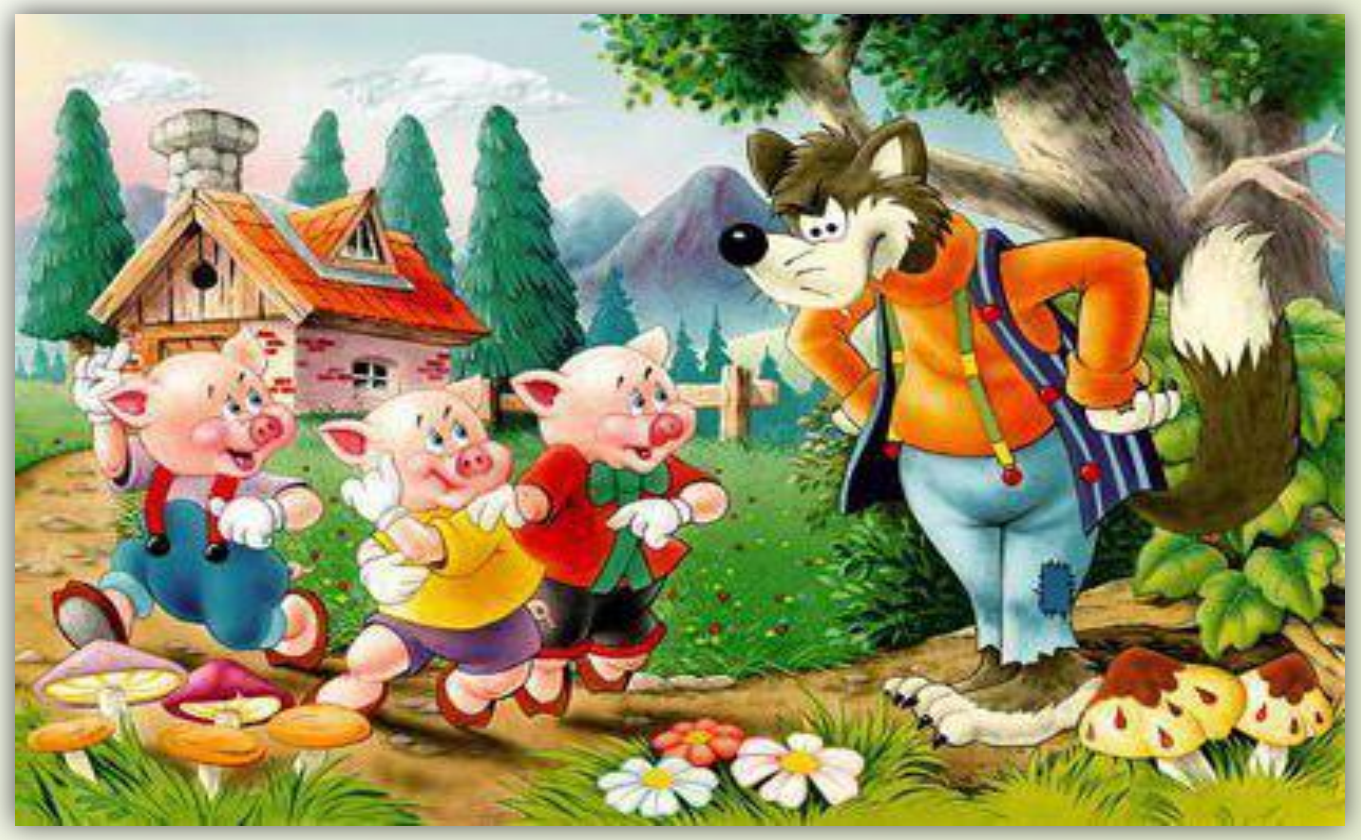

- Только теперь поросята поняли, что лететь не на чем. А как построить ракету друзья и не знали.

Решили друзья отправиться в школу. А чему они будут учиться, вы должны определить.

Игра «Соберём слова»

I – группа М . . . . . К .

II - группа . У . . А .

III - группа . А . К .

Что получилось?

Что друзья будут изучать в школе?

До новых встреч

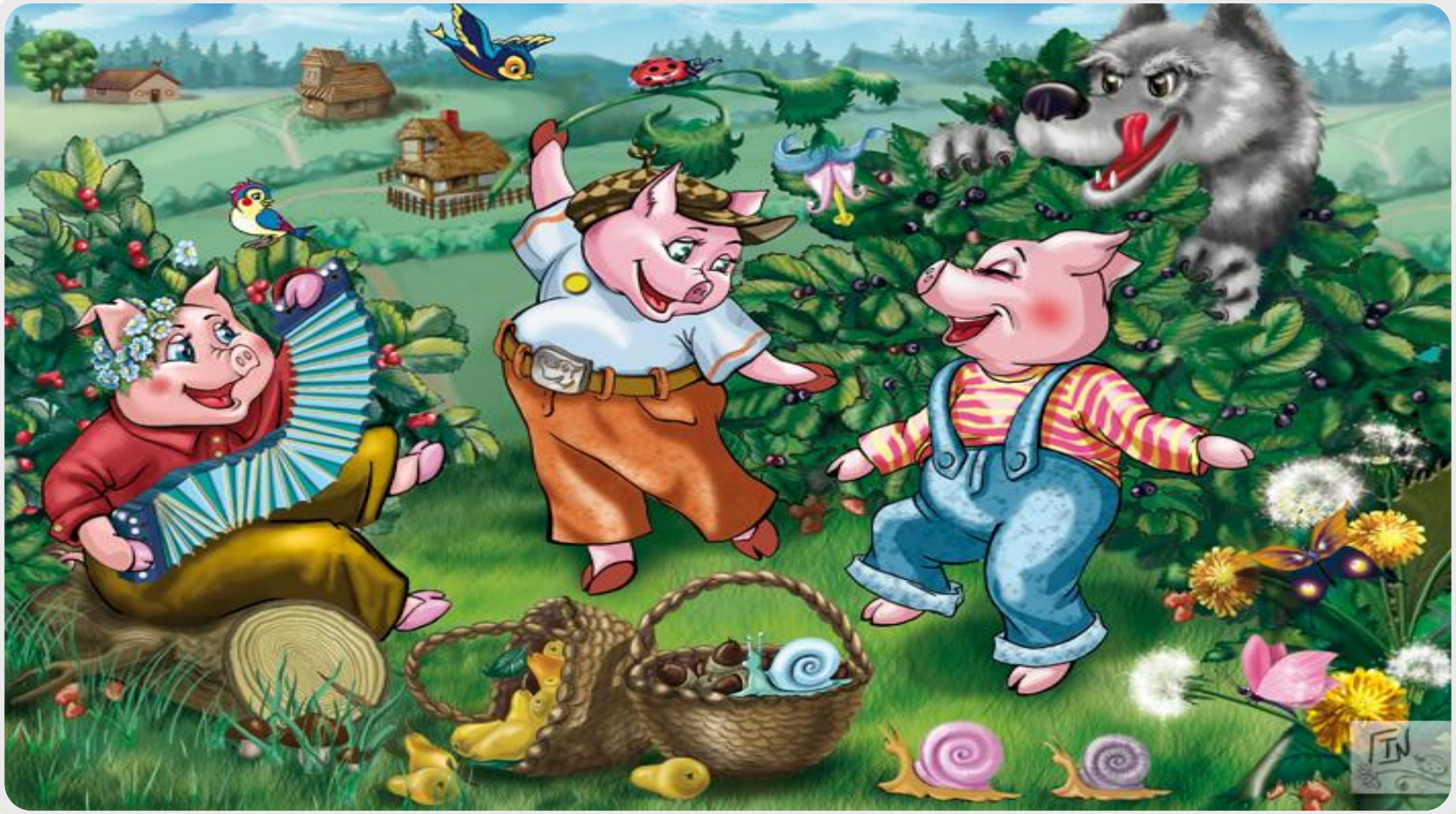