Доски

Интеллектуальная викторина

Федотова И.А. г.СПб
ГОУ СОШ №71

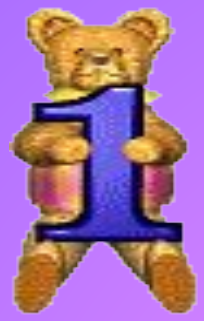

урок

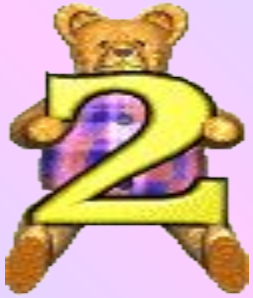

математика	3	4	5
русский язык	3	4	5
чтение	3	4	5
природоведение	3	4	5
история С-Пб	3	4	5
информатика	3	4	5

2 урок

математика	математика	математика
русский язык	русский язык	русский язык
чтение	чтение	чтение
природоведение	природоведение	природоведение
история С-Пб	история С-Пб	история С-Пб
информатика	информатика	информатика

МОЛОДЦЫ!

Чему равна сумма чисел 27 и 13?

Найдите разность 60 и 22.

Назовите компоненты вычитания.

К какой части речи относится слово «колбаса»?

Какое слово лишнее и почему?

прочитать

читать

читатель

Назовите известные вам всегда мягкие звуки.

К какому жанру устного народного творчества относится: «На дворе трава, на траве дрова.»?

Назовите автора рассказов о Незнайке.

Кто автор строк:

«Ветер по морю гуляет и кораблик подгоняет»?

Какие три правила поведения за столом вы знаете?

Прибор для определения сторон горизонта.

Назовите основные и промежуточные стороны горизонта.

В каком саду установлен памятник И.А. Крылову?

Какой мост украшен четырьмя скульптурами коней?

Какой мост украшен крылатыми львами?

Сколько элементов во множестве А?

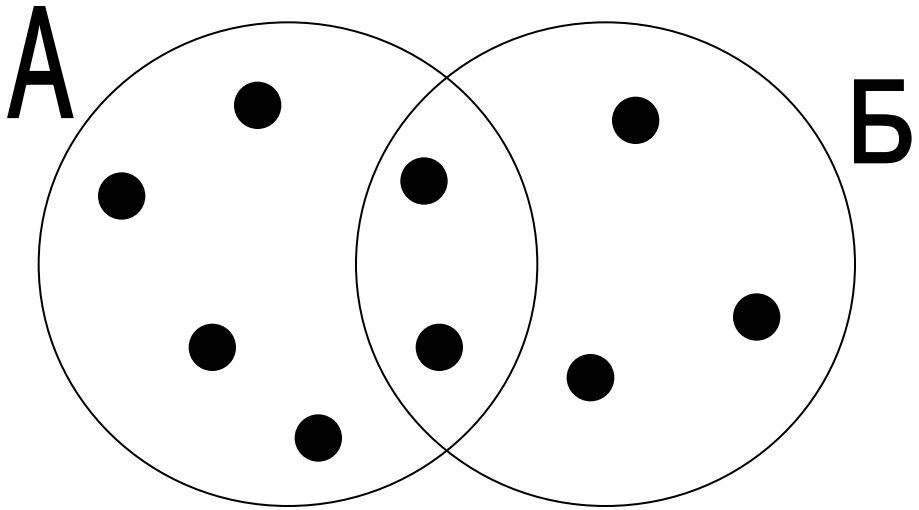

Сколько элементов в пересечении множеств?

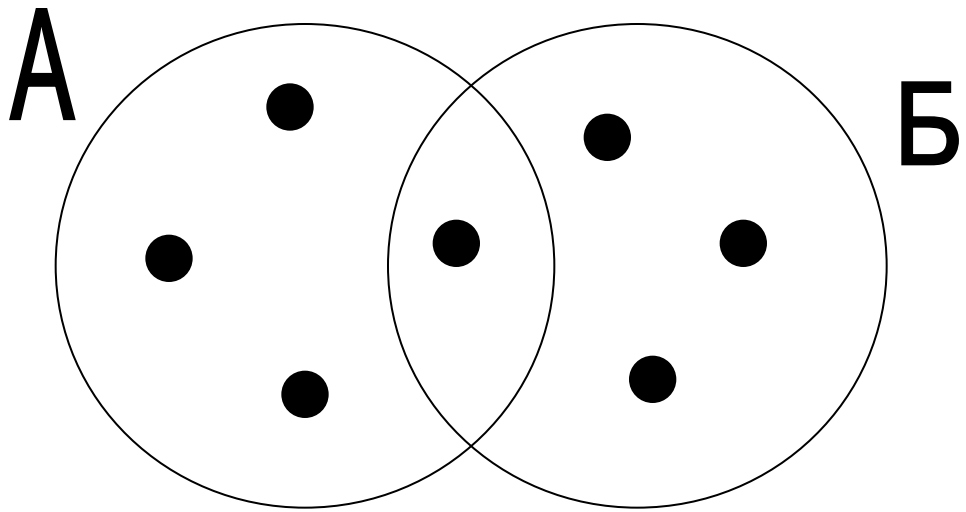

Сколько элементов в объединении множеств?

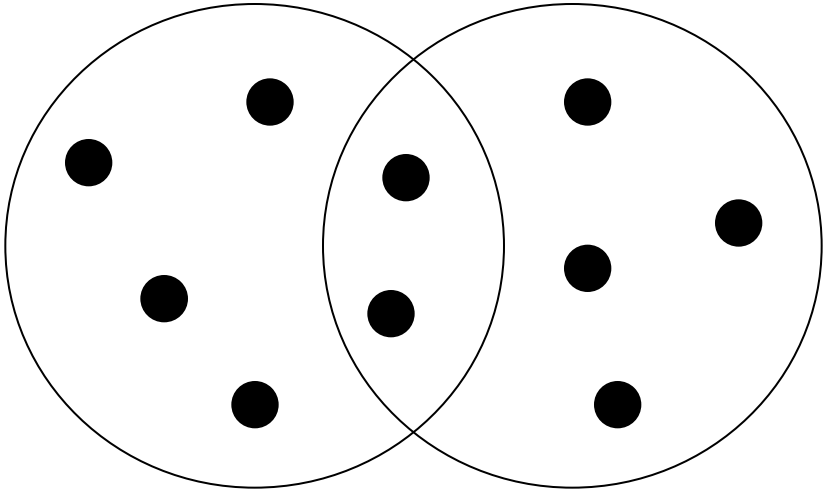

Составьте задачу, которая решалась бы так:

18 : 6 = 3

Сколько будет

2 * 2 * 2 ?

На каком рисунке изображена прямая линия?

А) 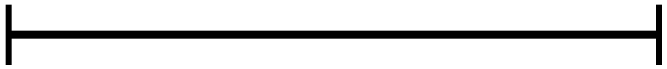

Б) 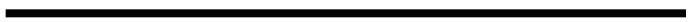

В) 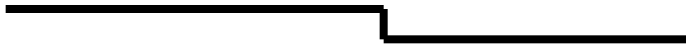

Найдите корень слова «приходить».

Подберите два однокоренных слова к слову «бегать».

Сколько звуков в слове «ель»? Назовите их.

Кто автор сказки «Кот в сапогах»?

Назовите автора строк: «Уронили мишку на пол…».

Как зовут главного героя рассказа В. Драгунского «Тайное становится явным»?

Как называются начало и конец реки?

Назовите основные части холма, горы.

Соедини в пары:

окунь	насекомое
муха	зверь
волк	птица
голубь	рыба

Назовите все цветные мосты через Мойку.

Какова длина реки Невы?

Какой мост через Неву появился самым первым?

Равны ли множества?

Множество второклассников

Множество учеников 2 «Б» класса

Сравни множества.

Множество учеников

Множество учеников 71 школы

Пересекаются ли:

множество мальчиков и множество девочек?