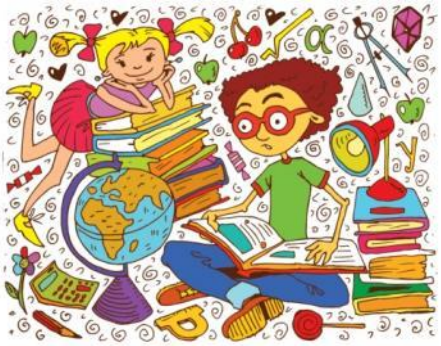
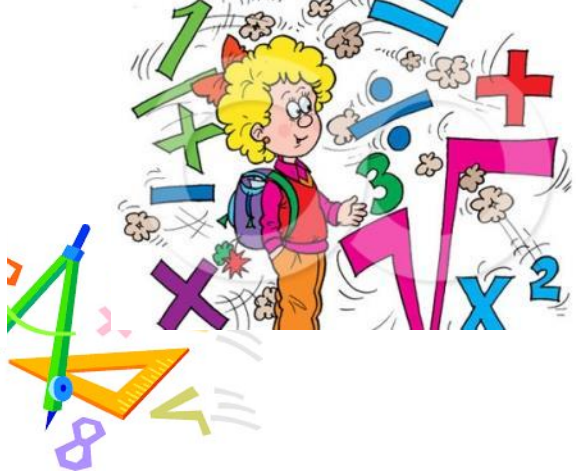
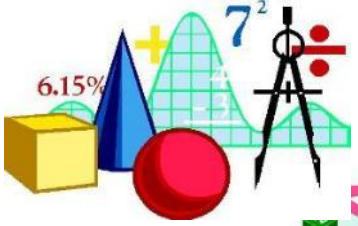
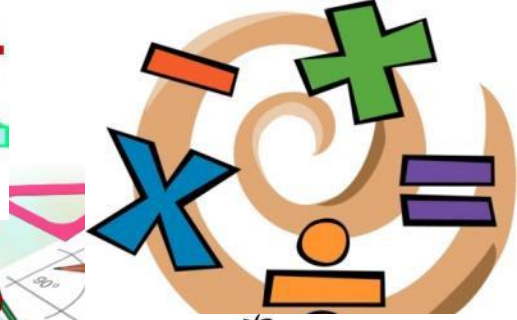
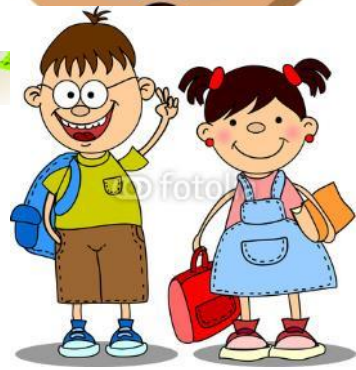

Командная игра – викторина «Юные математики»

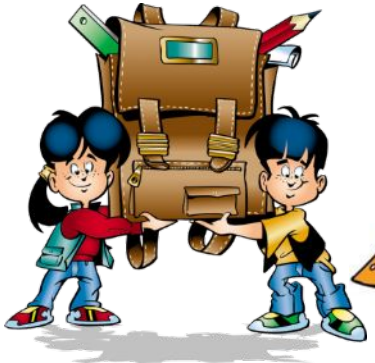
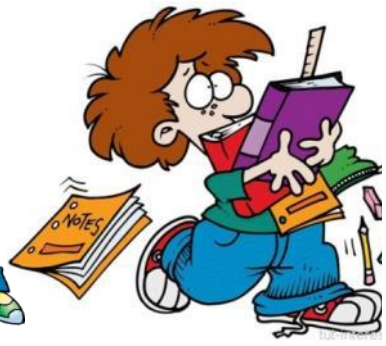
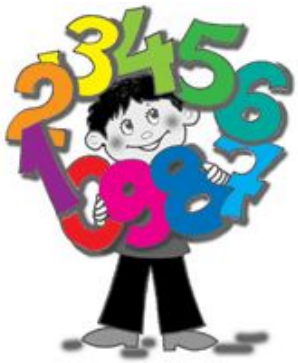
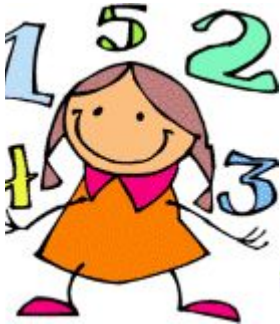
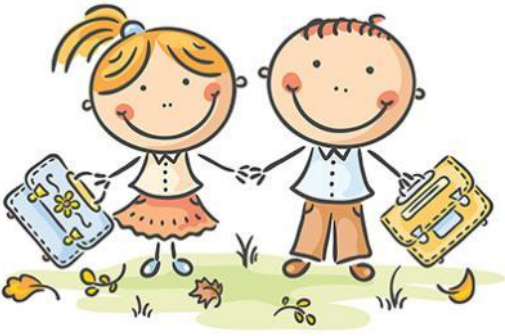

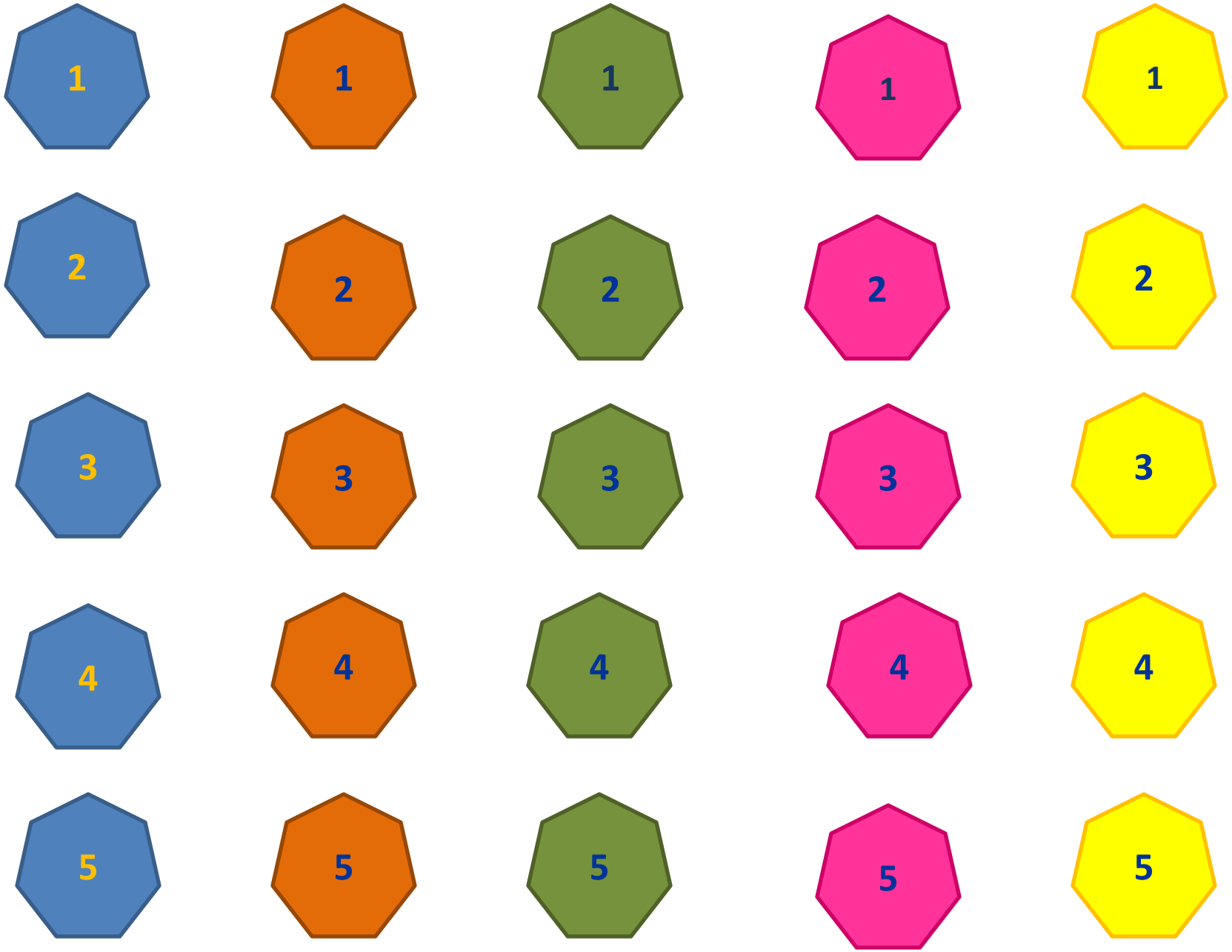

M

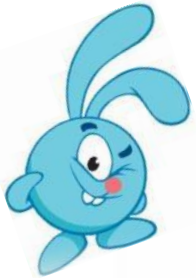

Назовите сколько разновидностей шаров у Клоуна?

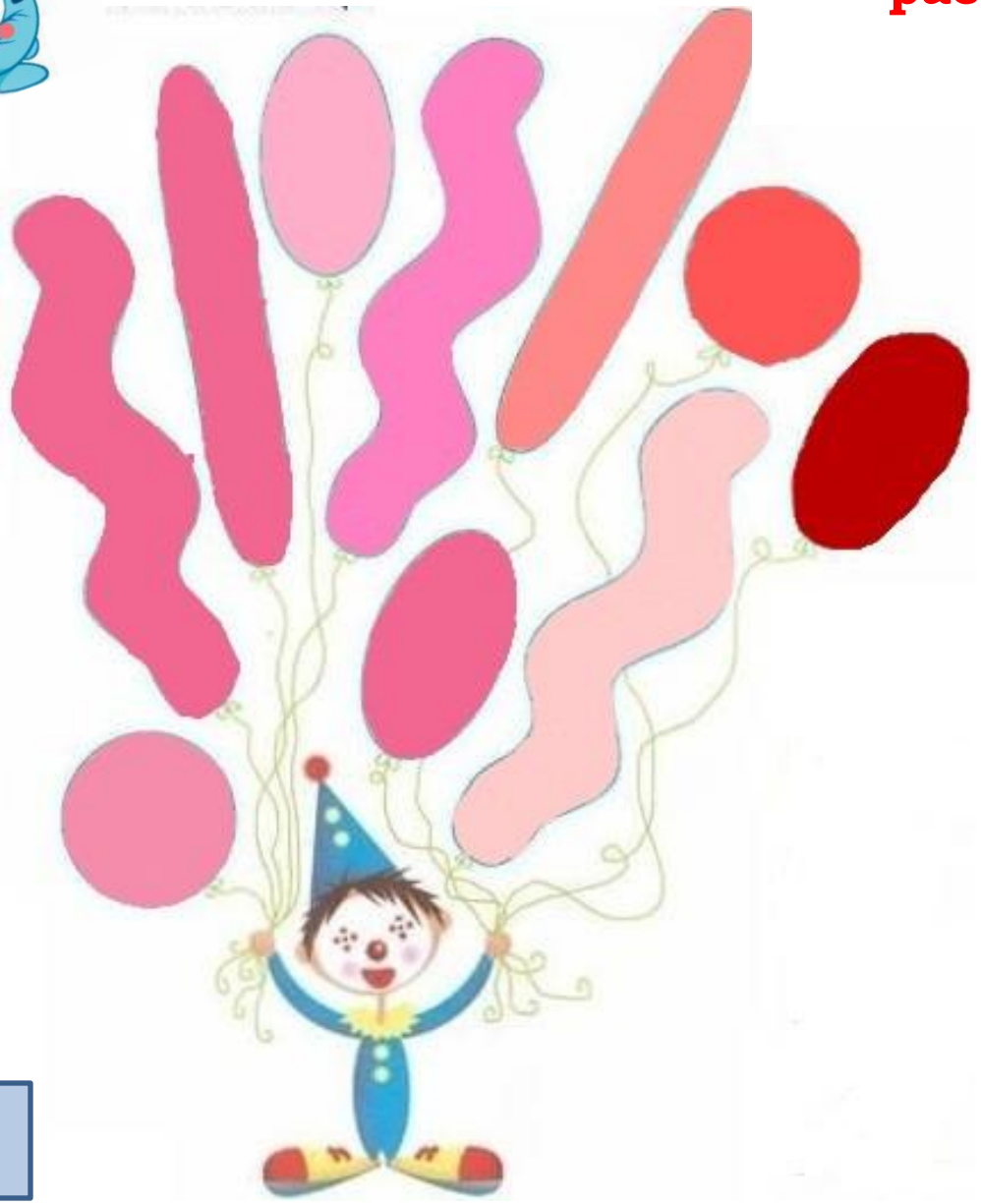

Правильный ответ:

4

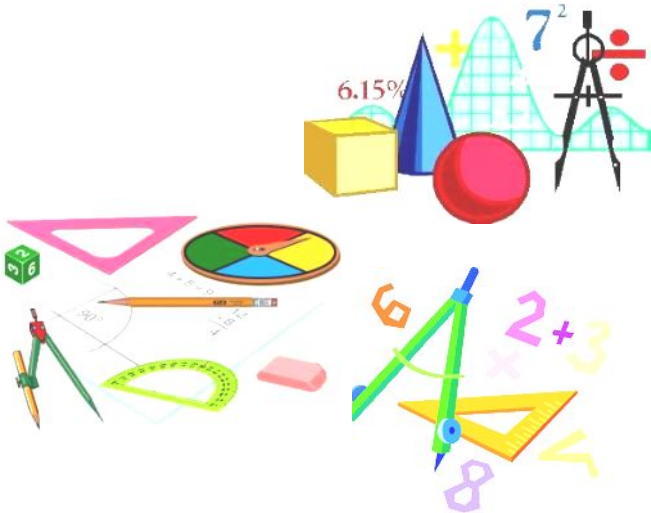

Д

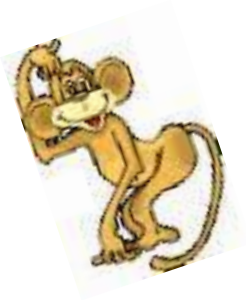

Впиши недостающие числа так, чтобы в каждом лепестке при сложении получилось то же число, что и в серединке цветка.

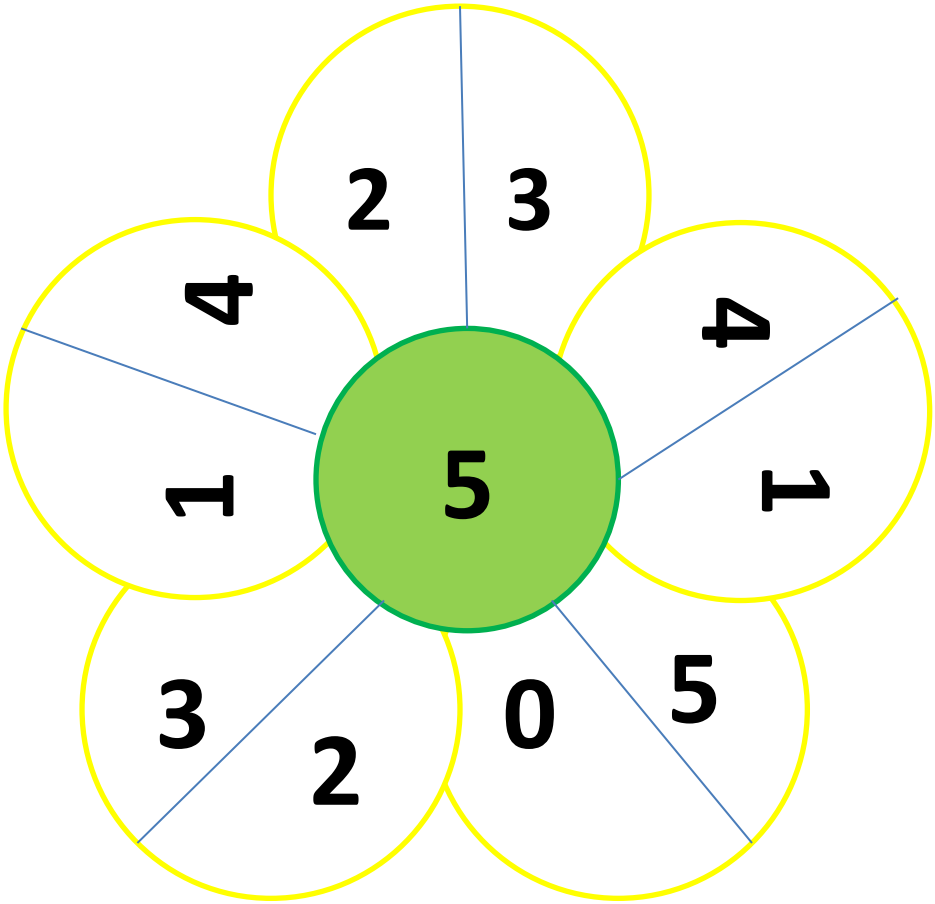

Д

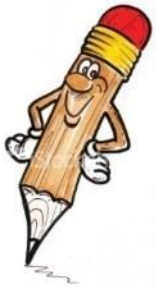

Расставьте цифры на циферблате

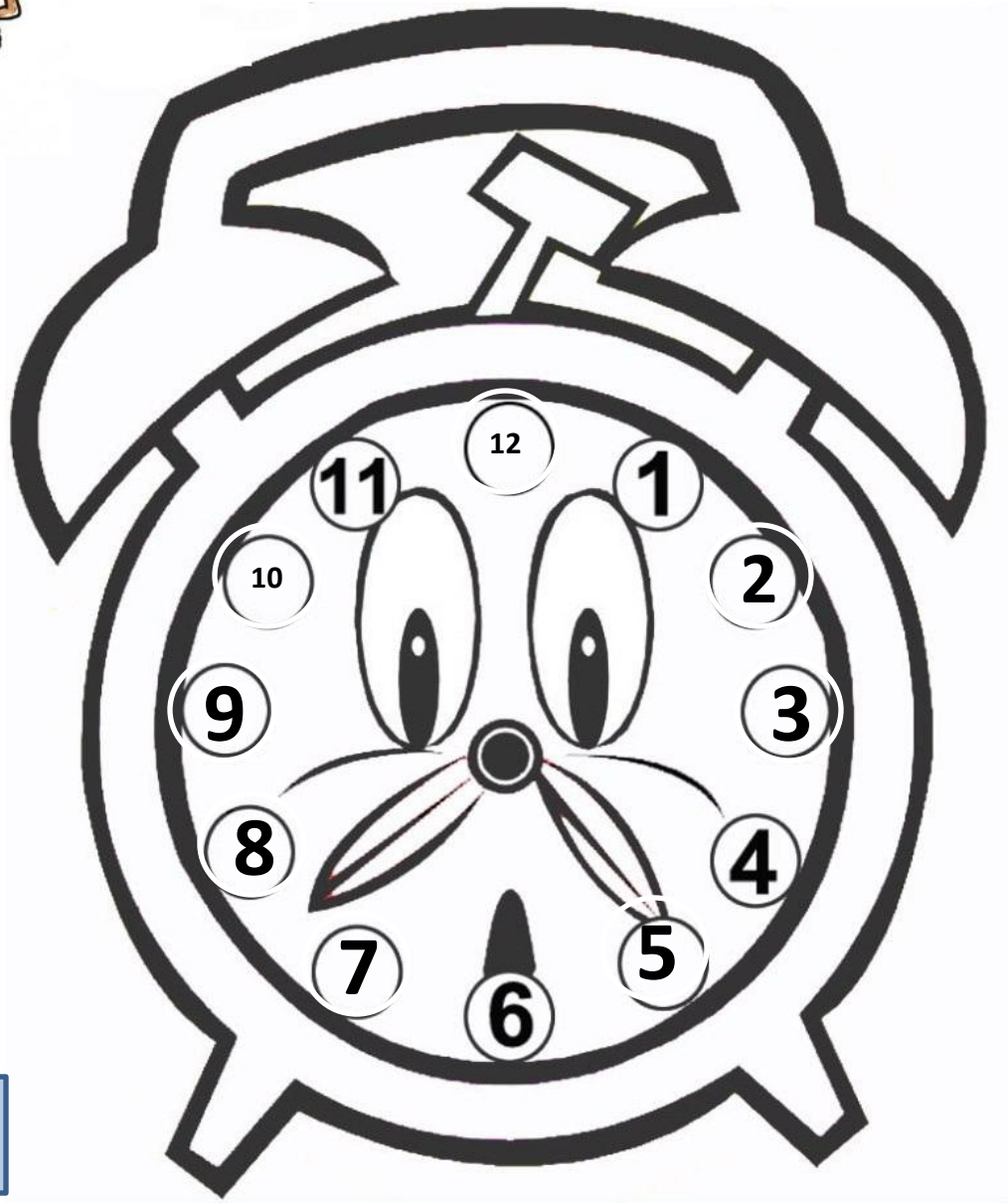

Правильный ответ:

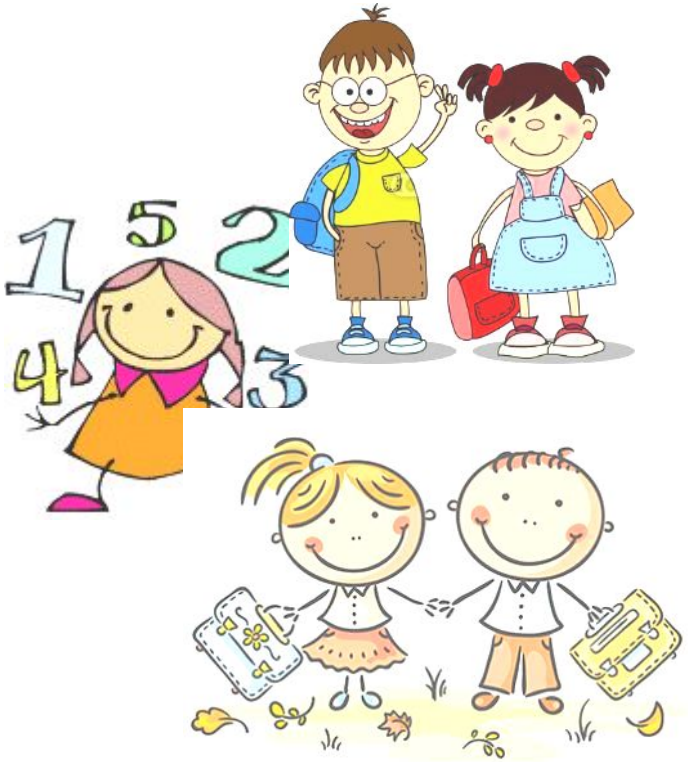

Д

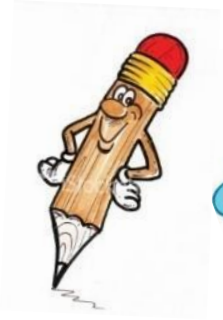

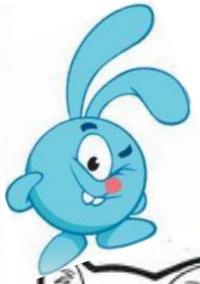

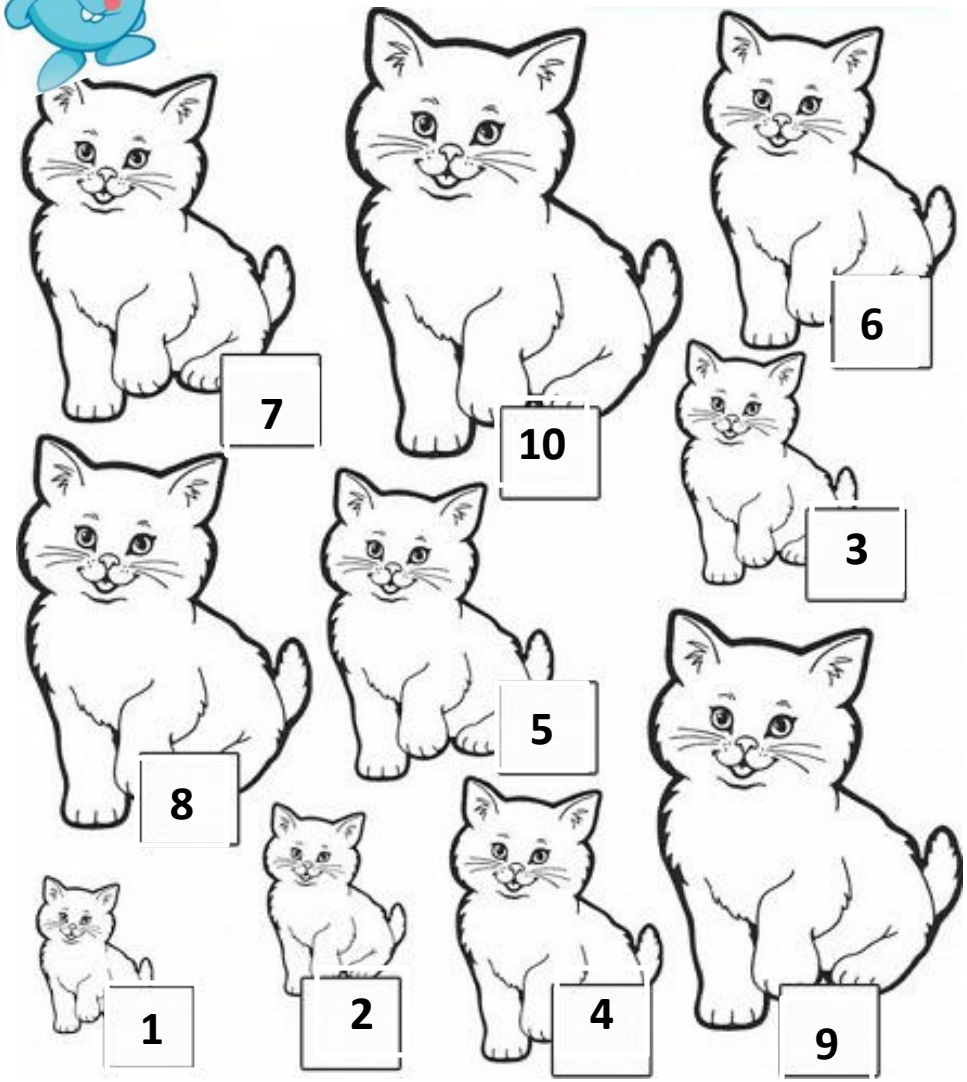

Напишите цифры от 1 до 10 начиная с самого маленького до самого большого котенка

Правильный ответ:

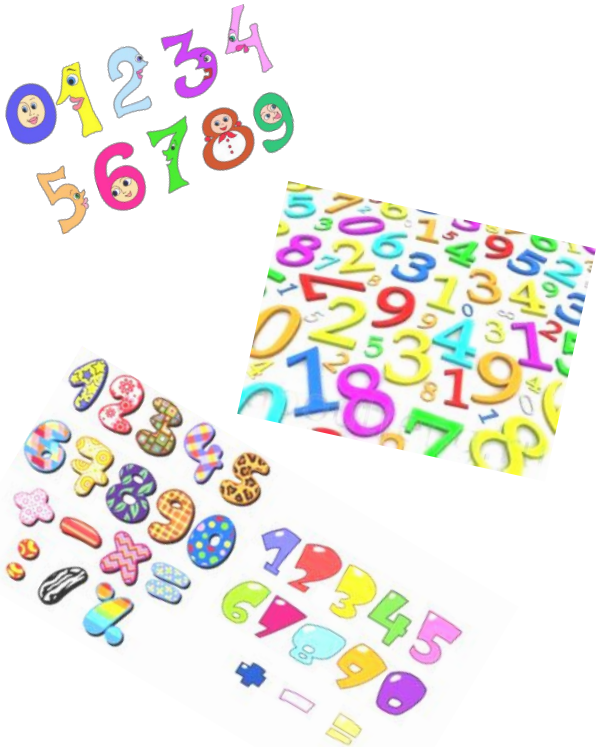

Д

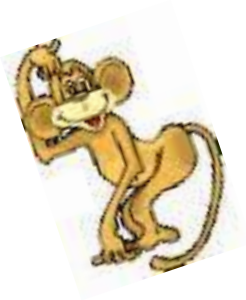

В каком кошельке больше всего количество монет, а в каком больше всего денег?

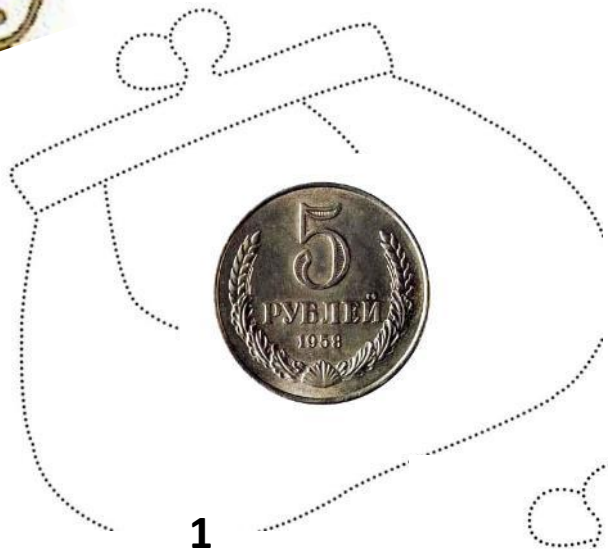

1

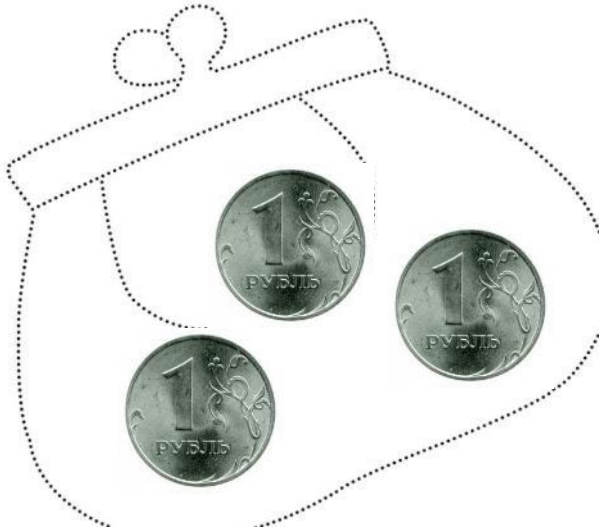

3

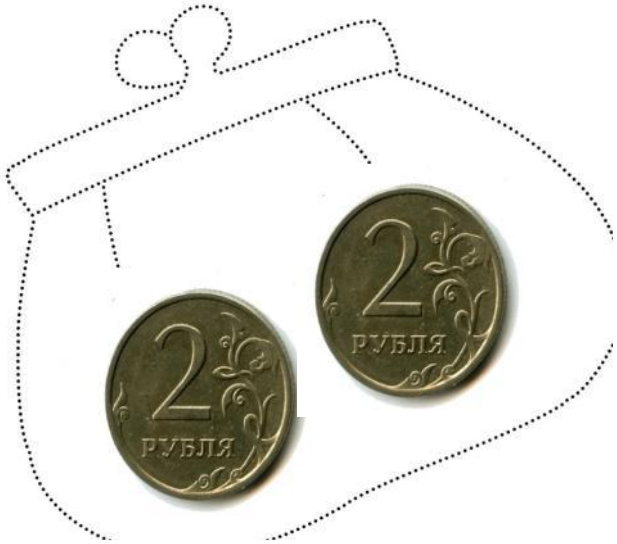

2

Правильный ответ:

3

1

Д

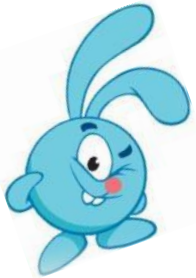

Какому медвежонку достанется горшочек с медом?

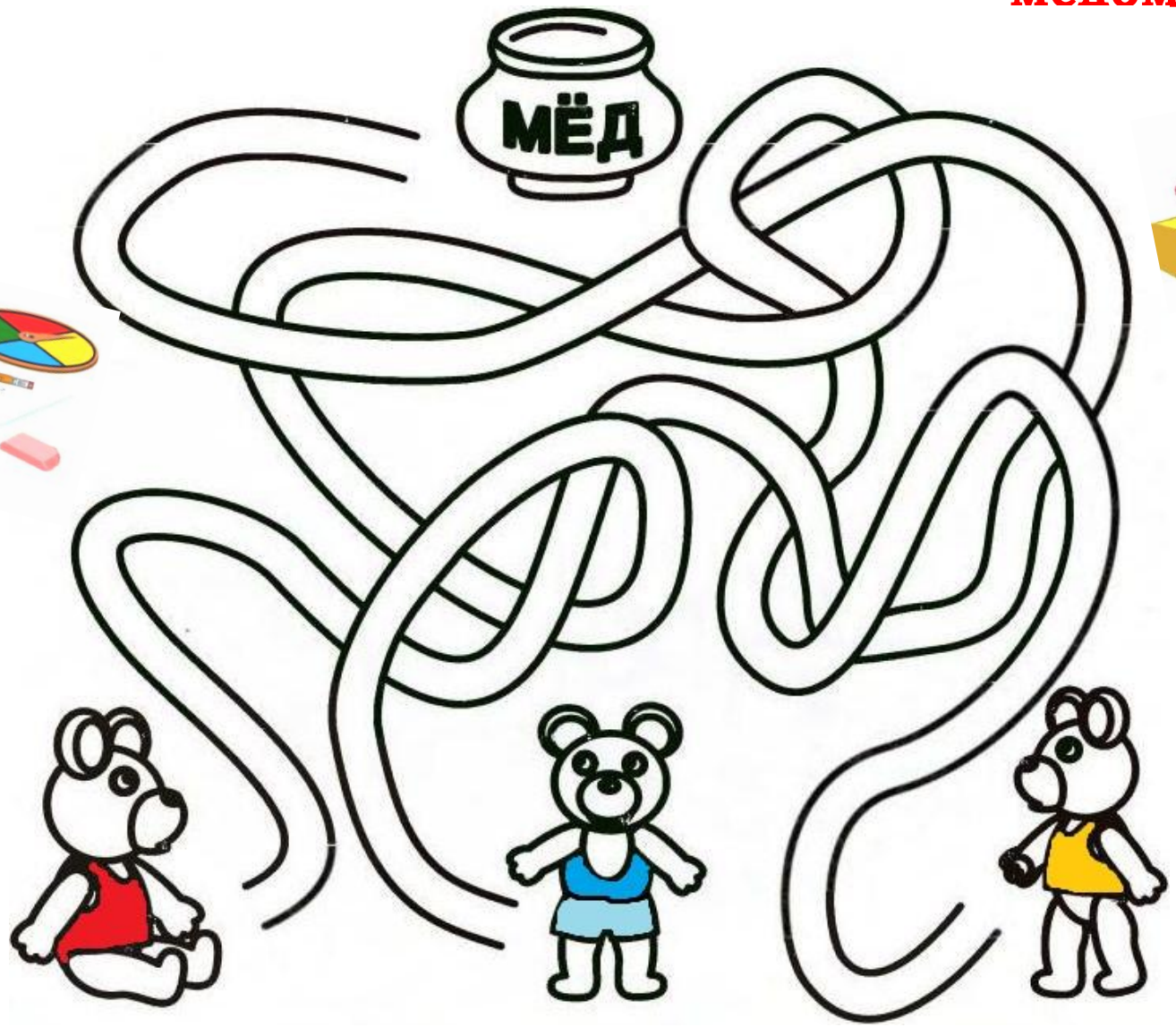

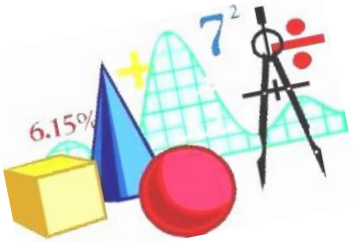

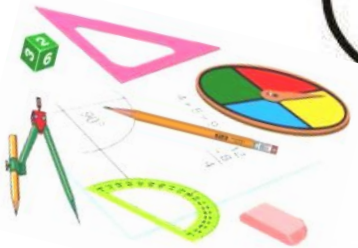

Ответ:

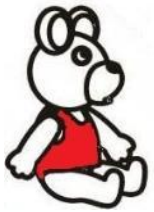

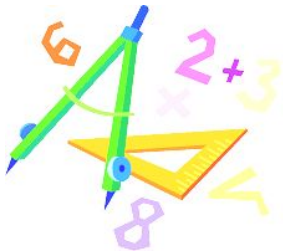

Д

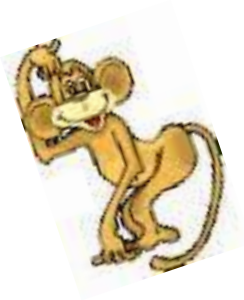

У Маринки целое яблоко, две половинки и четыре четвертинки. Сколько яблок у Маринки?

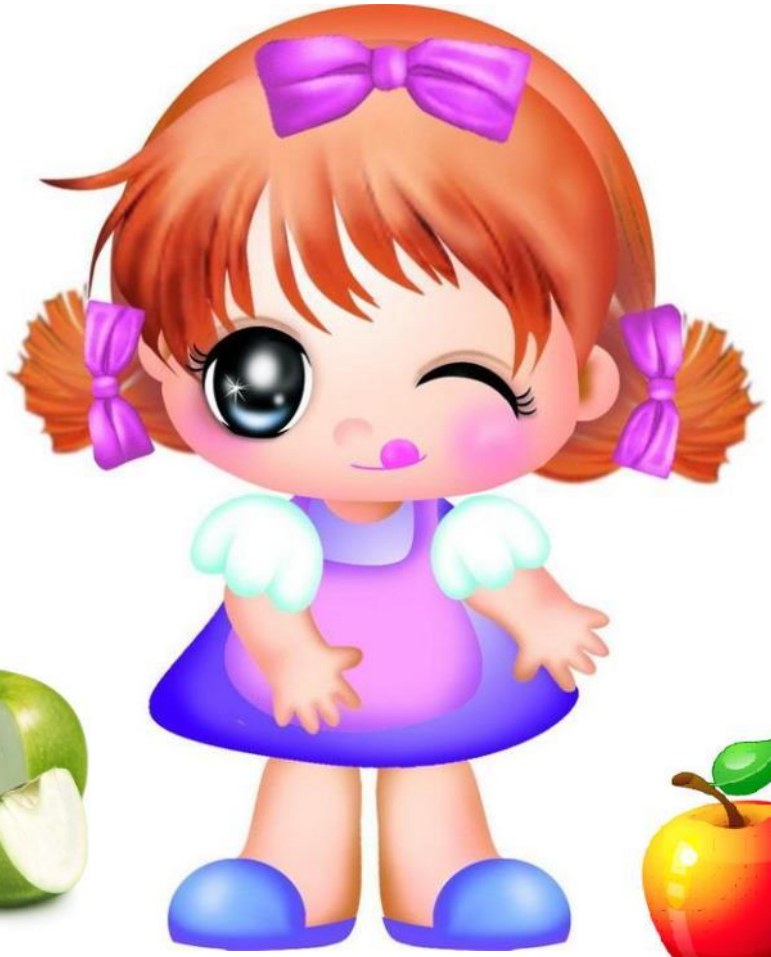

Правильный ответ:

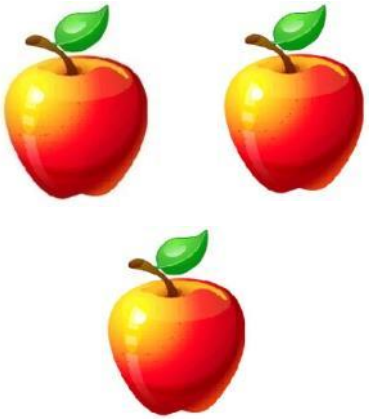

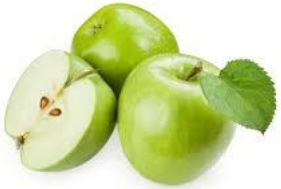

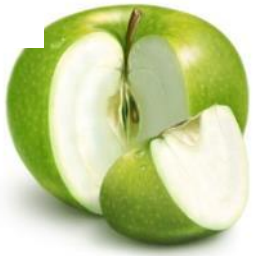

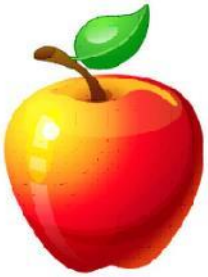

Д

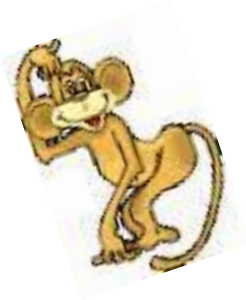

Реши геометрический пример и выбери правильный ответ из предложенных.

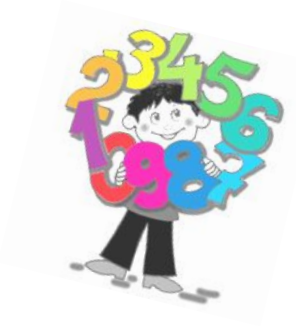

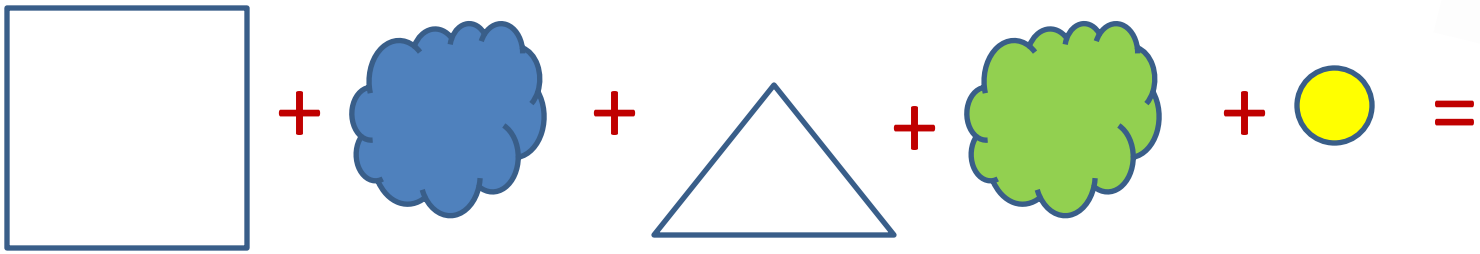

Правильный ответ:

1

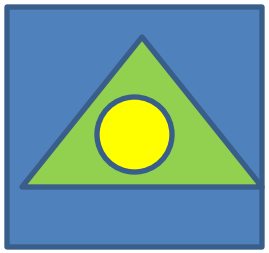

2

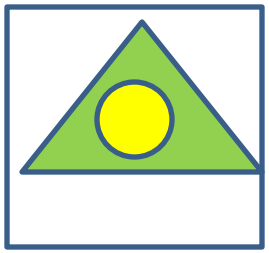

3

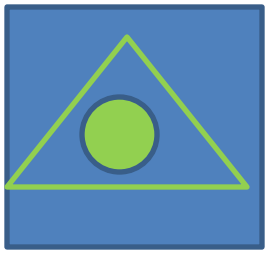

Д

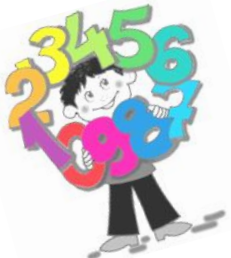

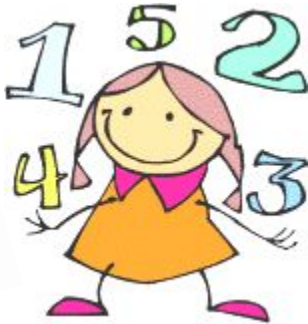

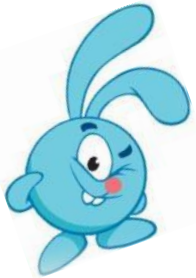

Назовите номер картинки, на которой гриб выше цветка

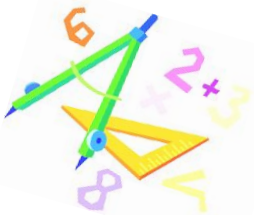

Правильный ответ: **2**

3 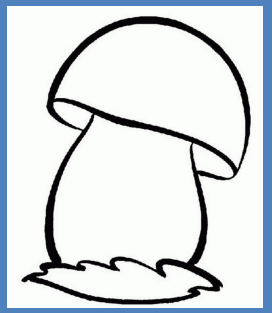 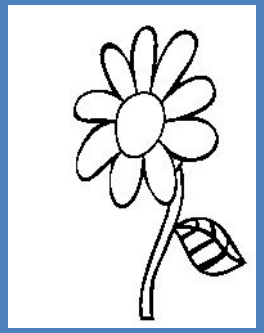	1 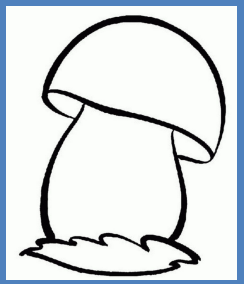 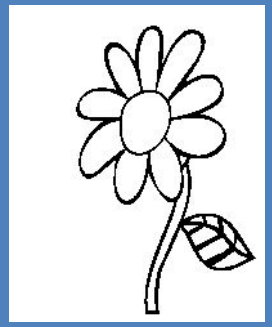
2 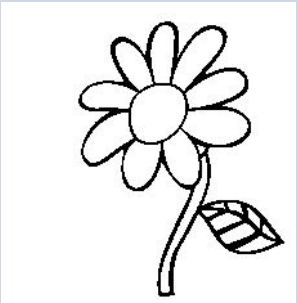 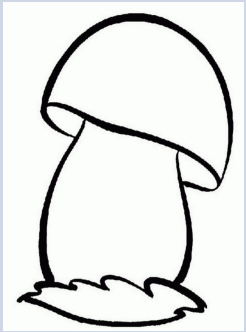	4 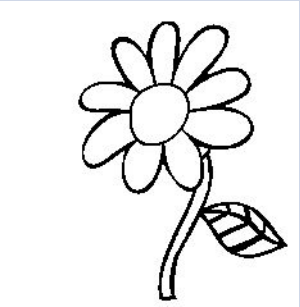 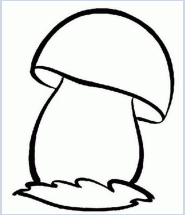

Д

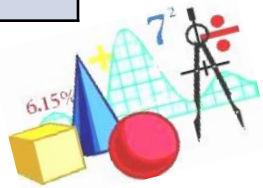

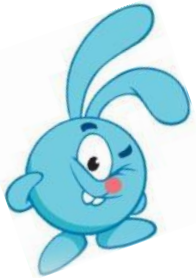

На какой картинке ель ближе к березе?

Правильный ответ: **3**

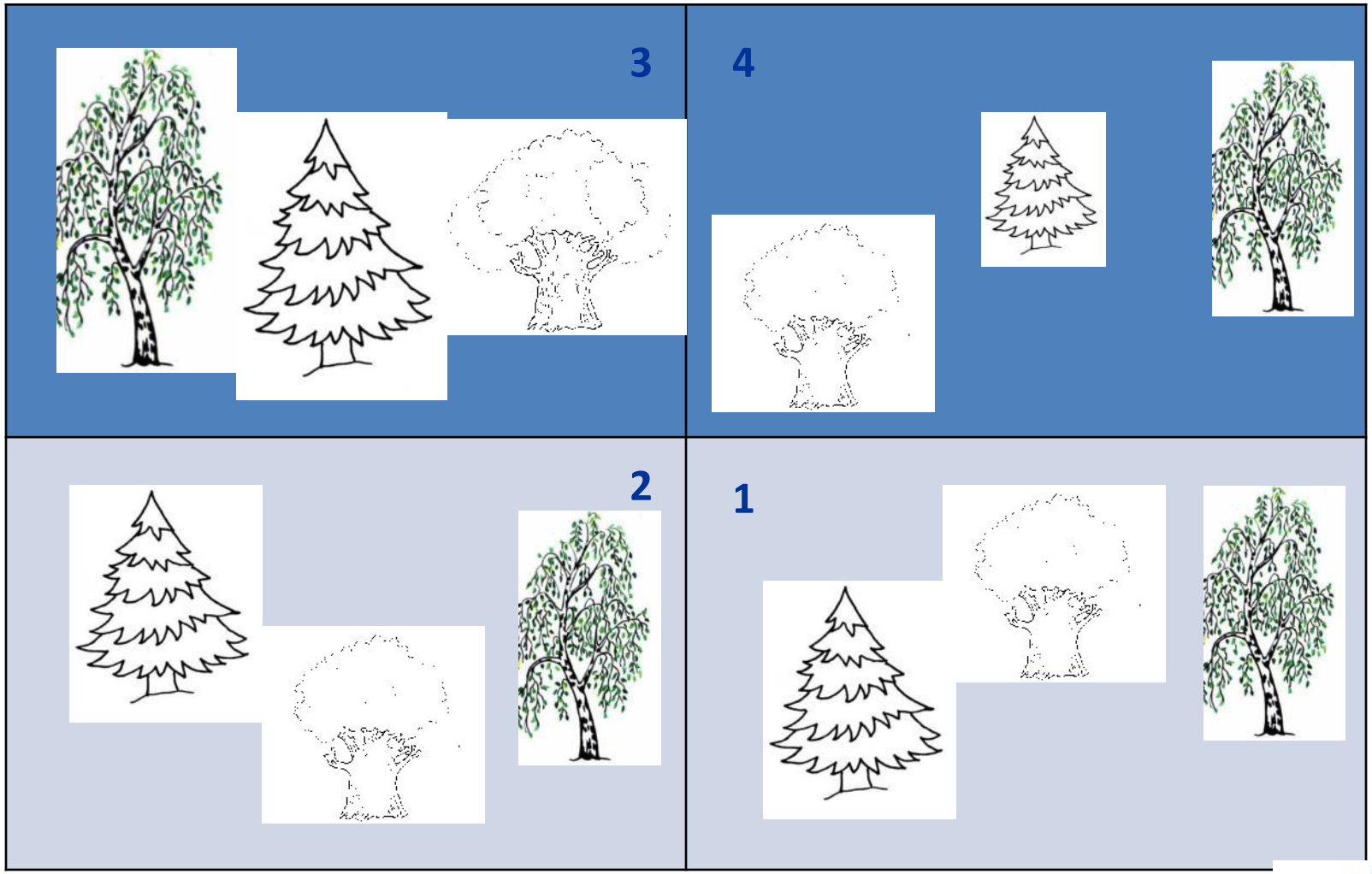

Д

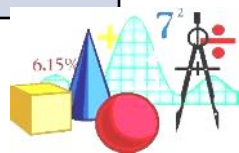

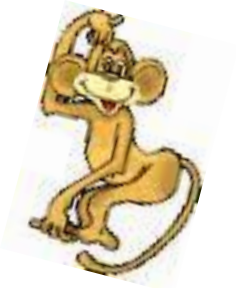

Внимательно рассмотрите картинку. Хватит ли всем детям варежек?

Правильный ответ: **да**

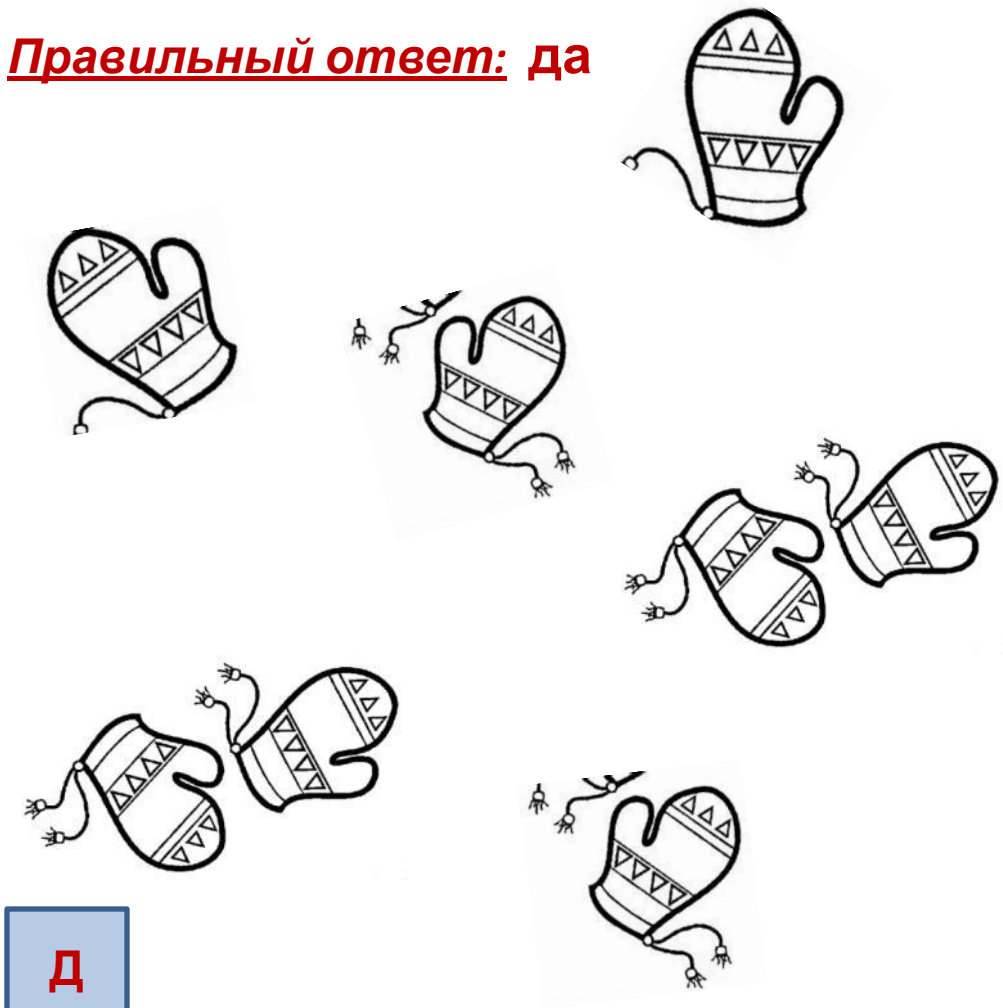

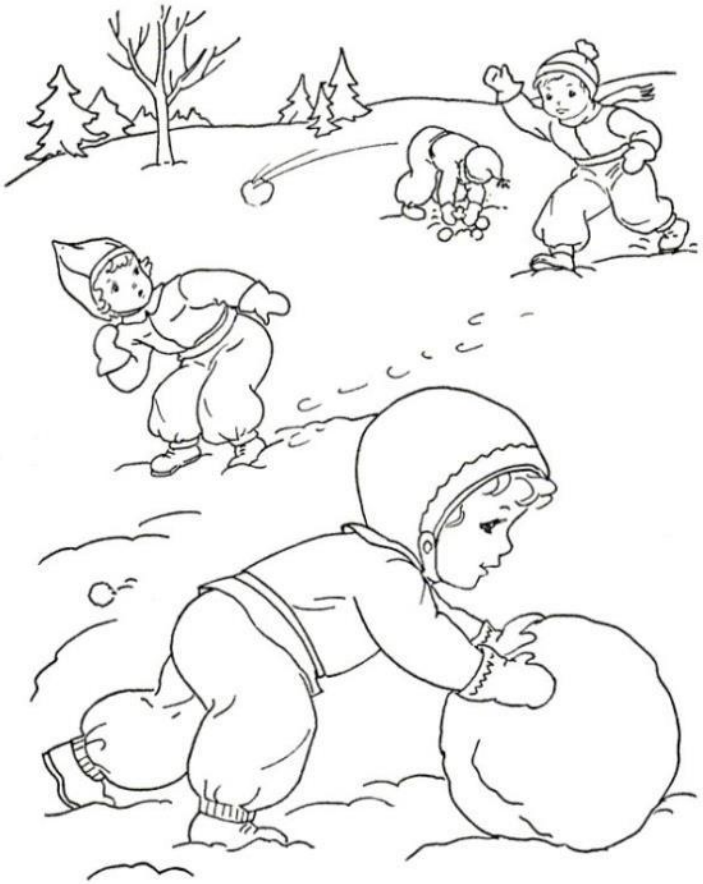

Д

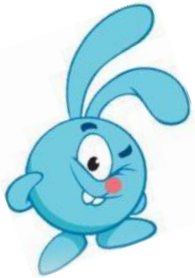

Под каким номерами часы, которые показывают одинаковое время?

Правильный ответ: *4, 5*

1

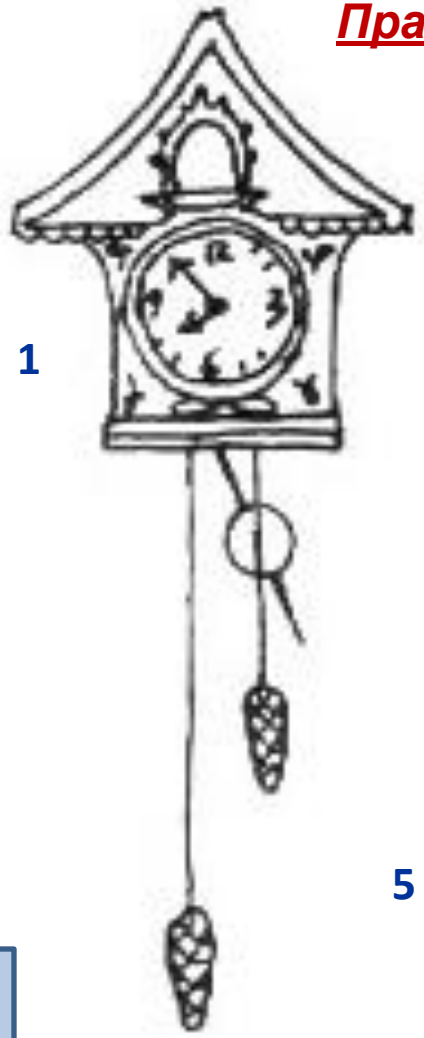

2

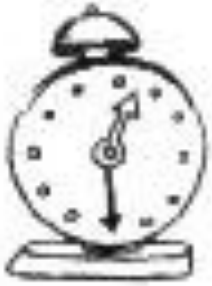

3

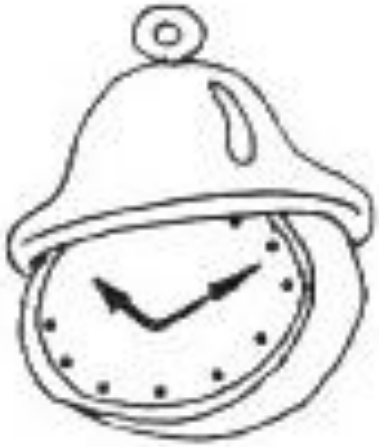

4

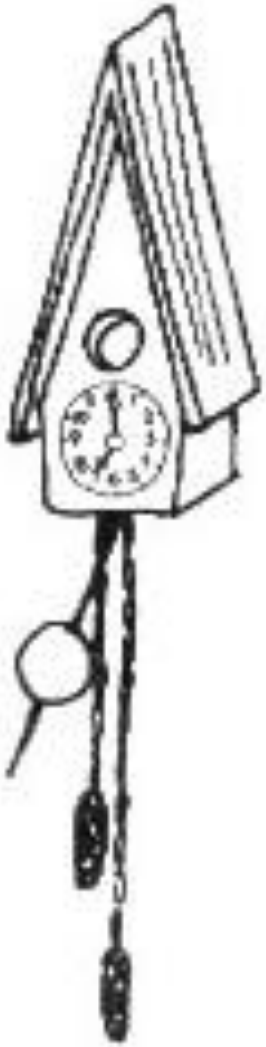

5

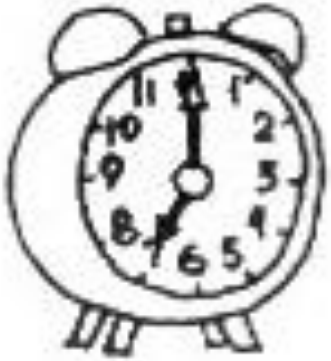

6

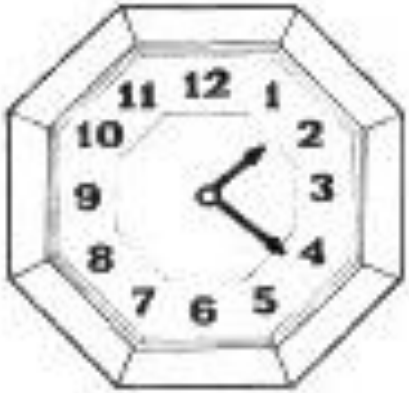

Д

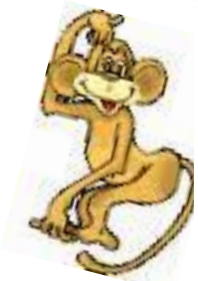

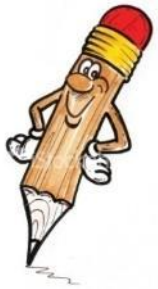

Заполни пустые клетки геометрическими фигурами

Правильный ответ:

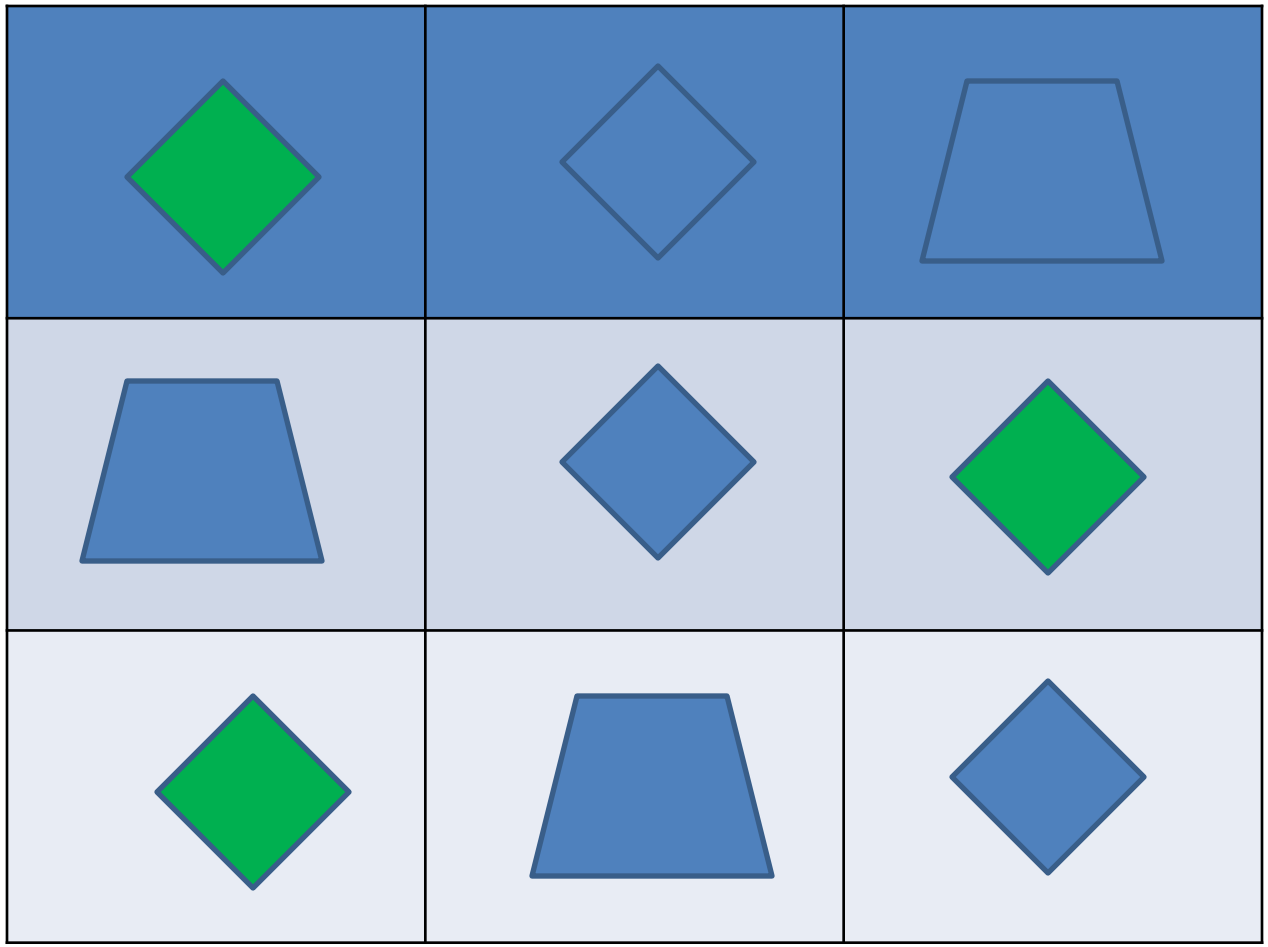

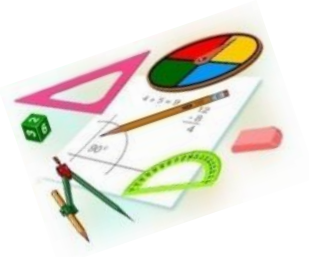

Д

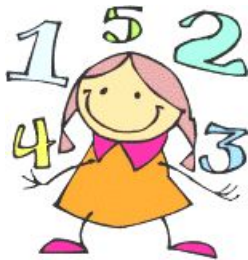

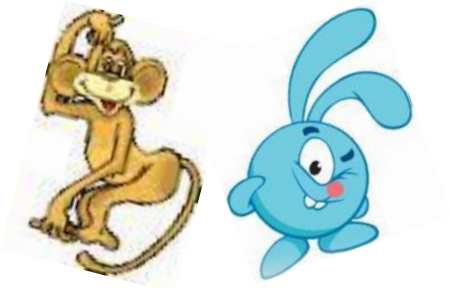

Сколько геометрических фигур спряталось в этой форме?

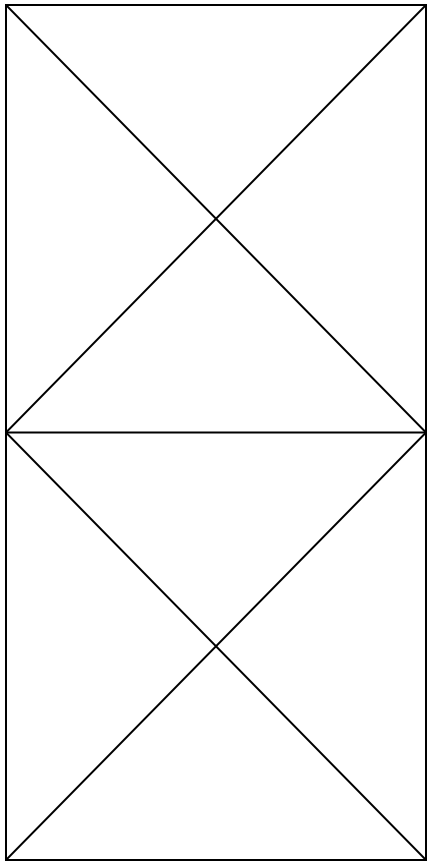

Правильный ответ:

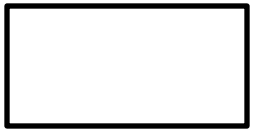

- 1

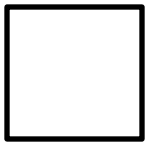

- 2

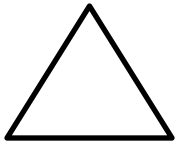

- 8

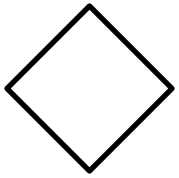

- 1

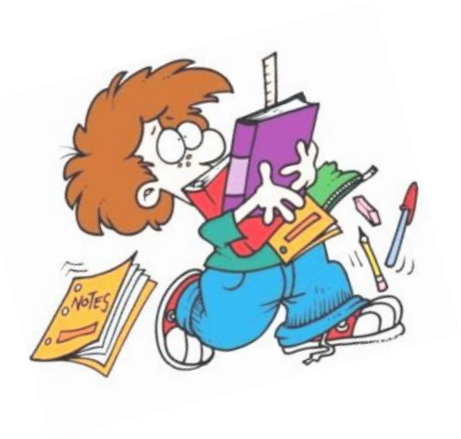

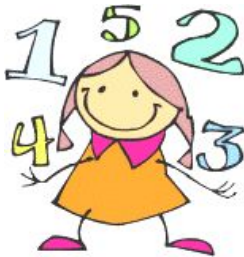

Д

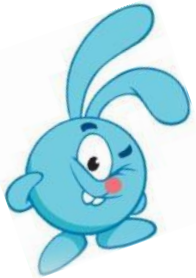

Сколько улиток ползет направо?

Правильный ответ: **6**

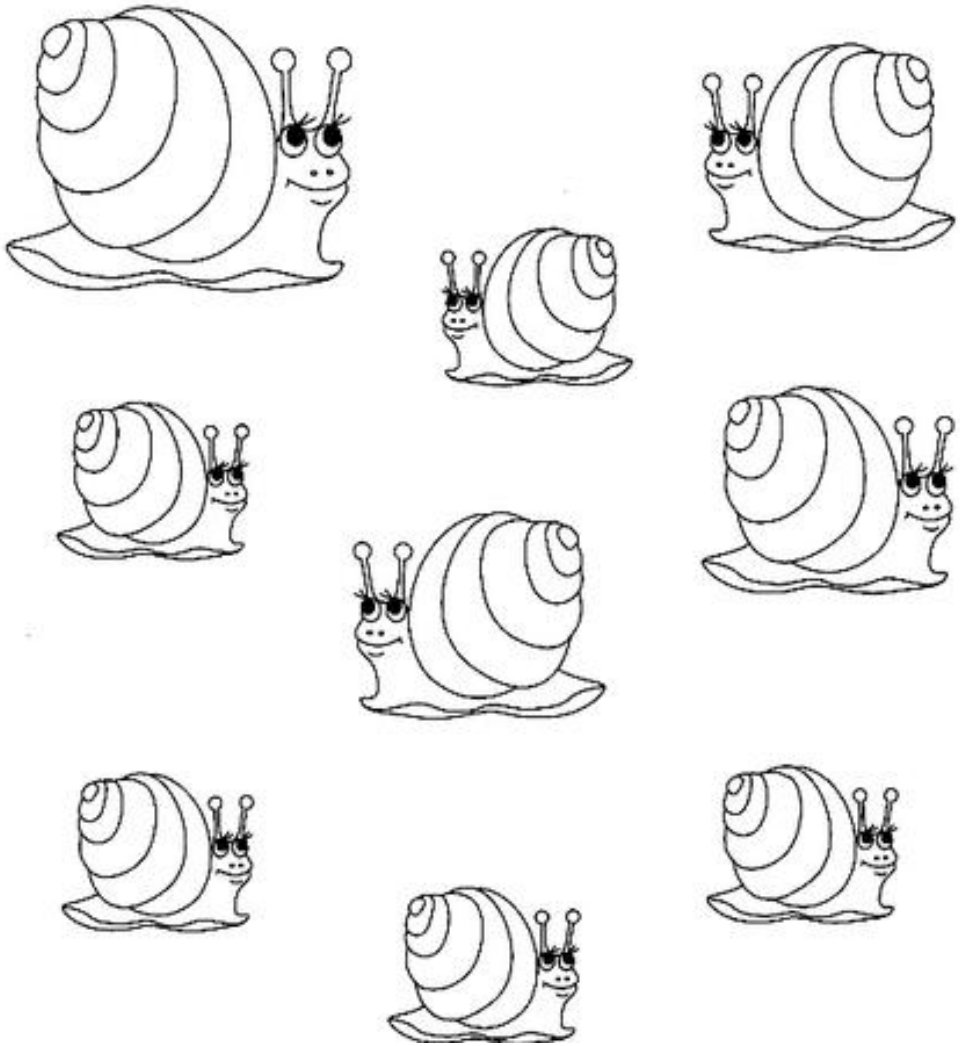

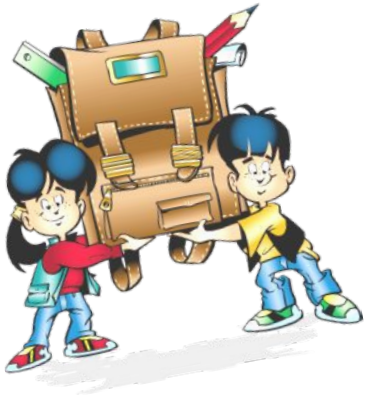

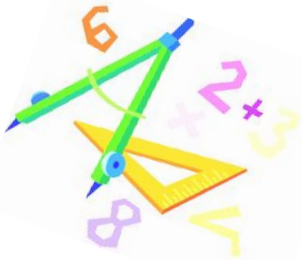

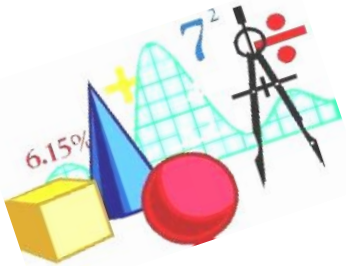

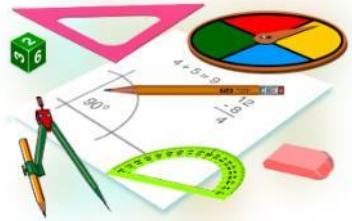

Д

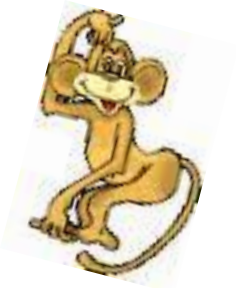

При помощи мерки определи, какая дорожка короче?

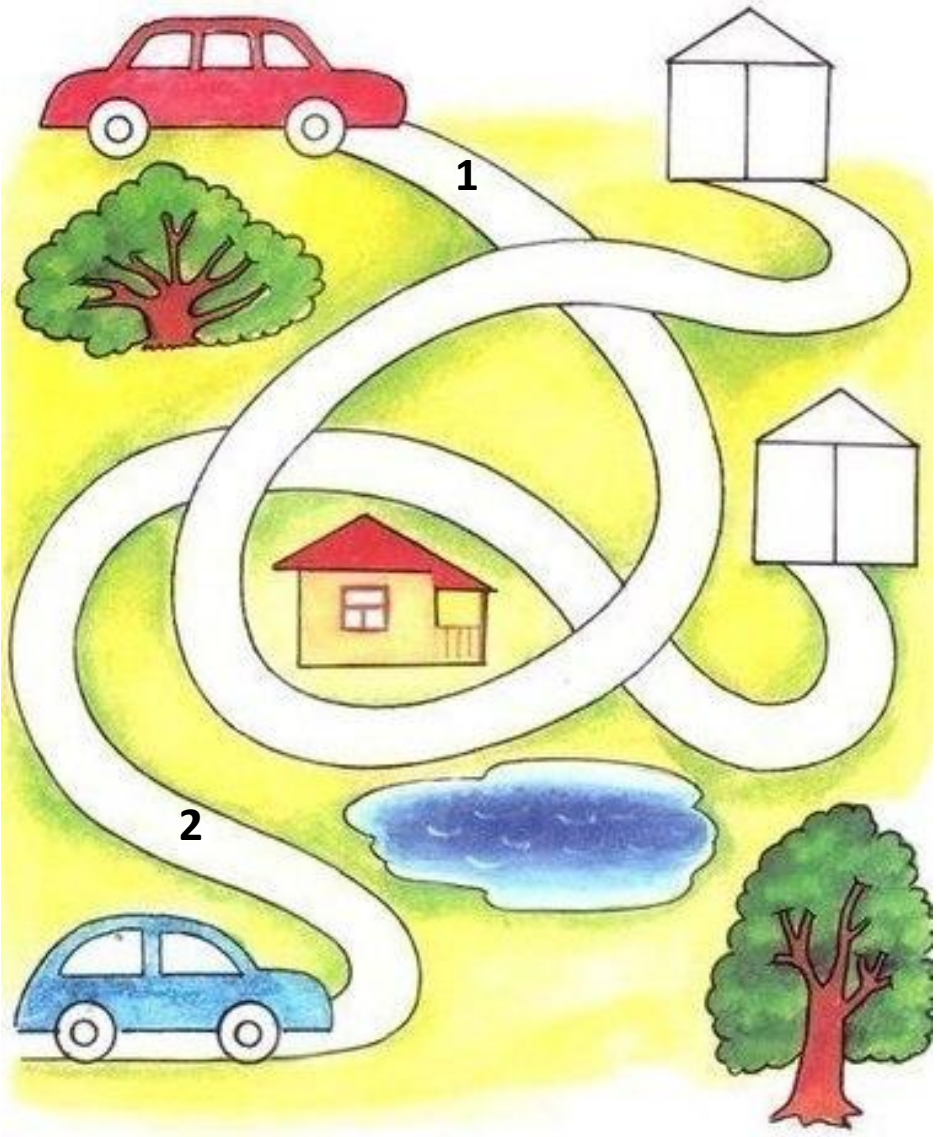

Правильный ответ:
2

Д

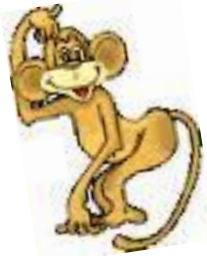

Домик зайца между домиками ежа и белки. Кто живет дальше от белки – еж или заяц?

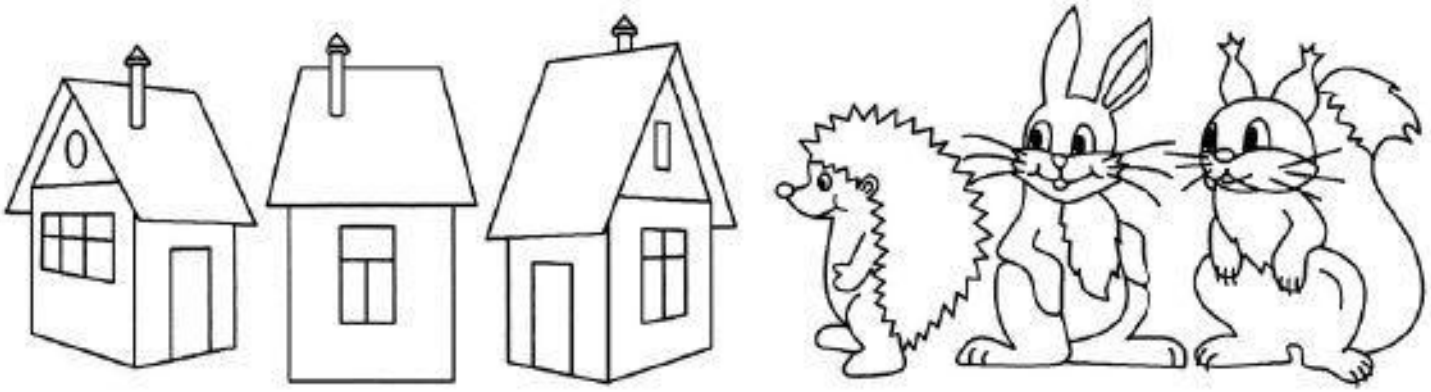

Правильный ответ:

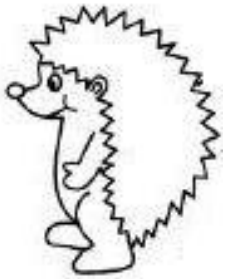

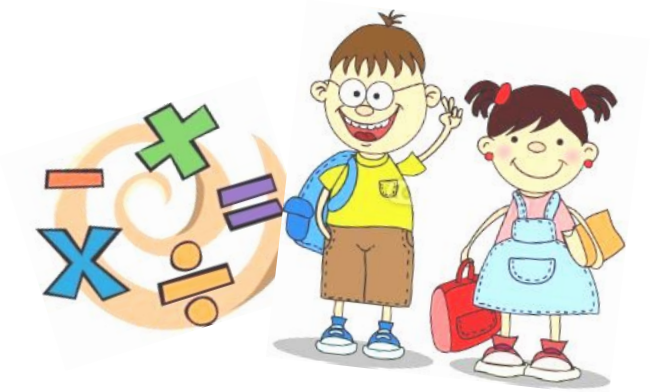

Д

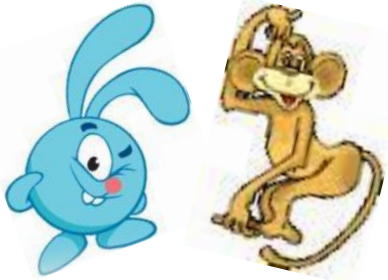

Аня ниже Маши, Маша ниже Лены. Назовите имена девочек на картинке.

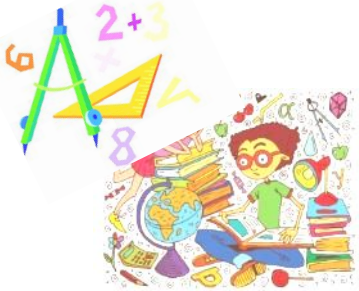

Правильный ответ:

Лена

Маша

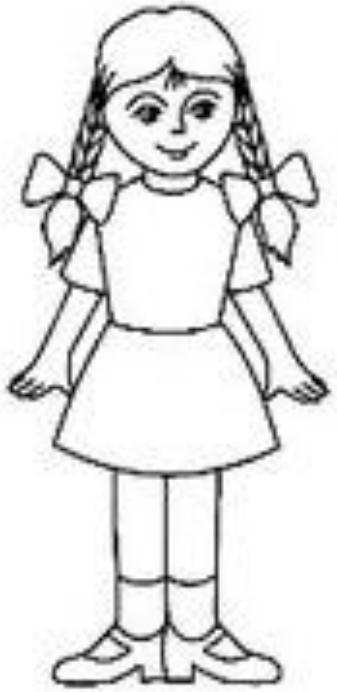

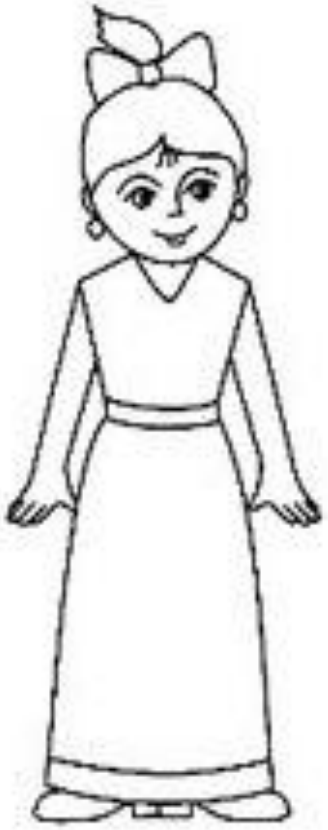

Аня

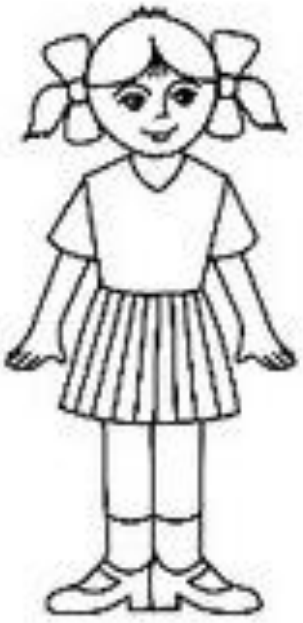

Д

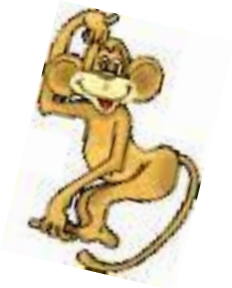

В каком ряду все три формы составляют круг?

Правильный ответ: **1**

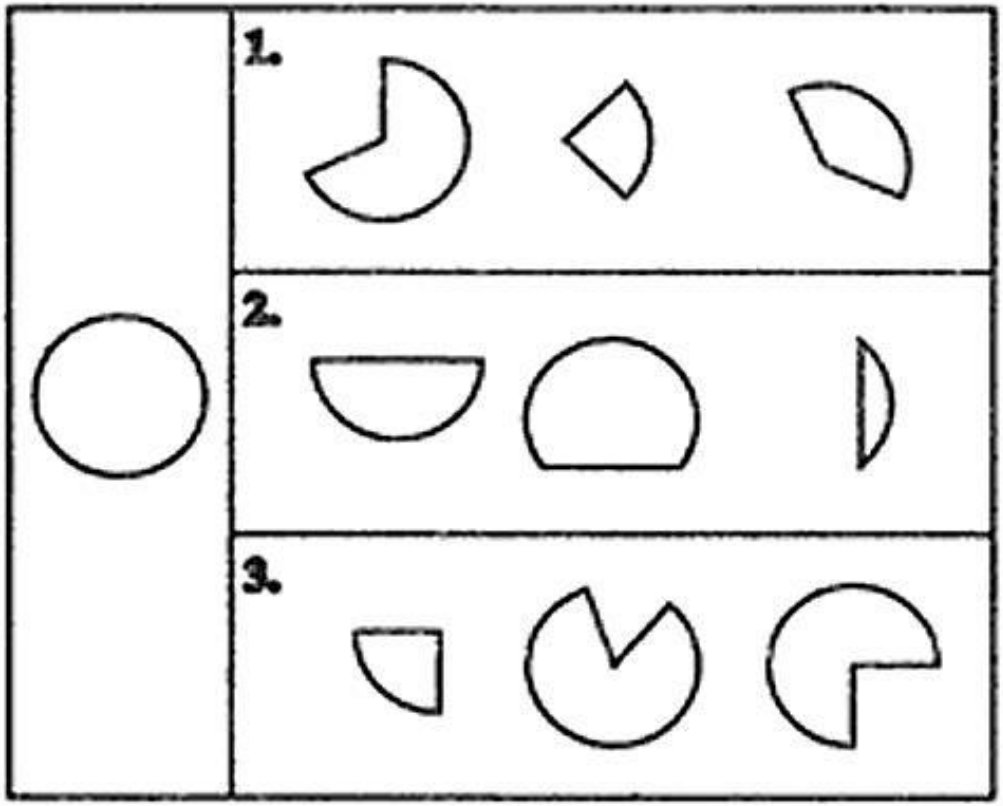

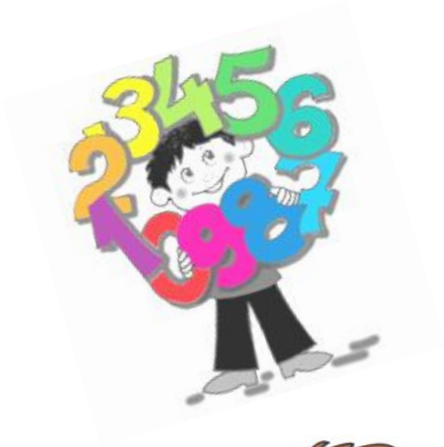

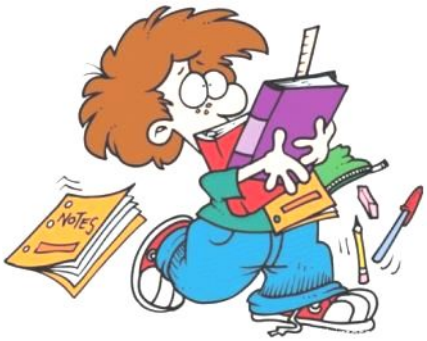

Д

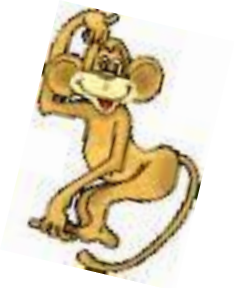

Какой снимок сделан раньше других?

Правильный ответ: В

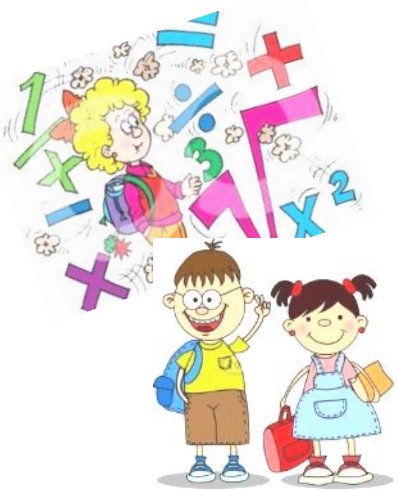

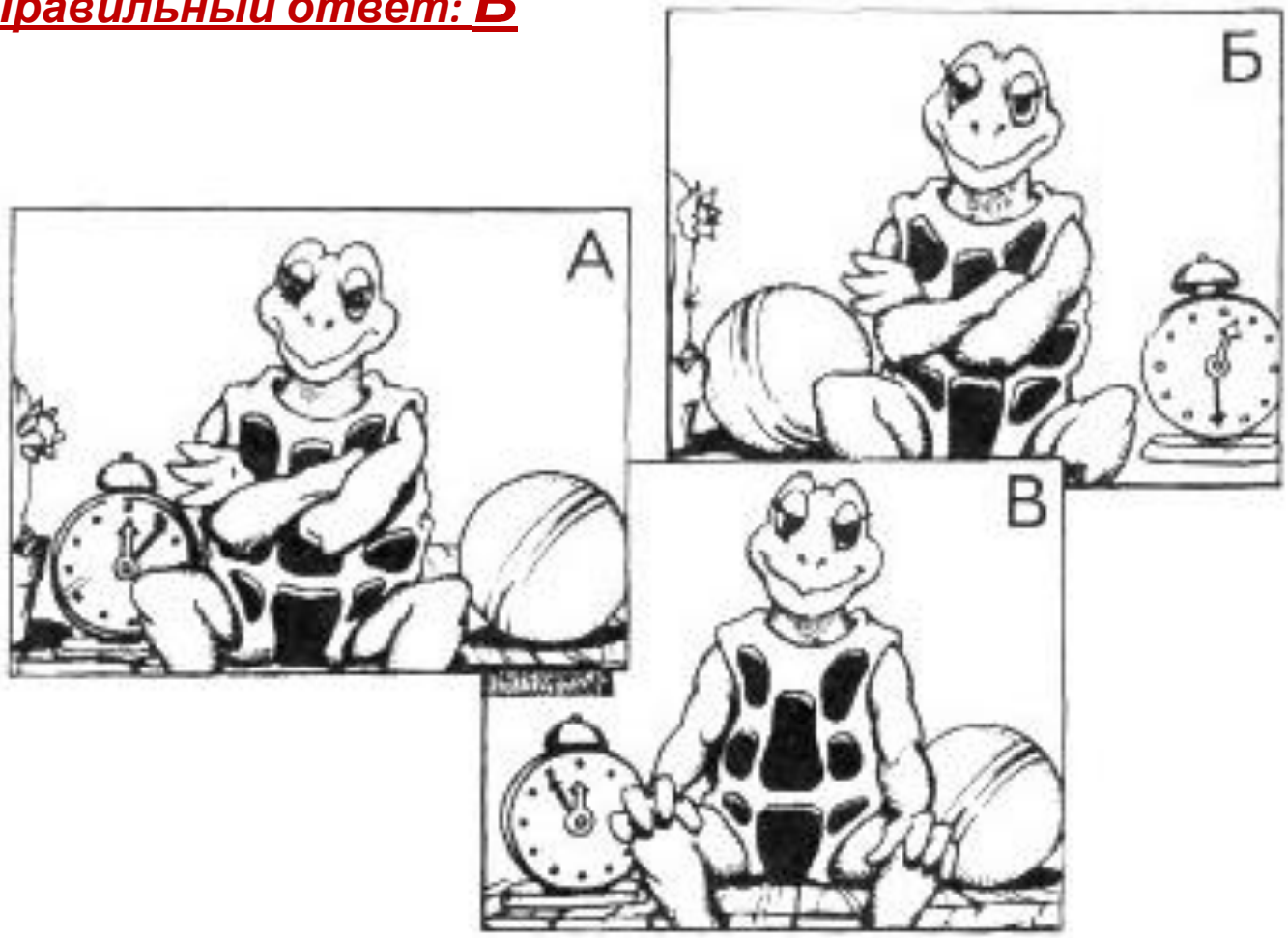

Д

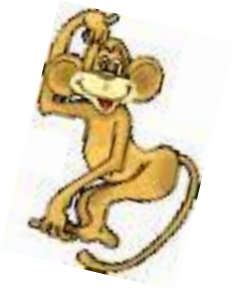

Сколько и каких овощей должно быть в пустой клетке?

Правильный ответ:

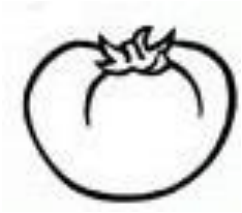

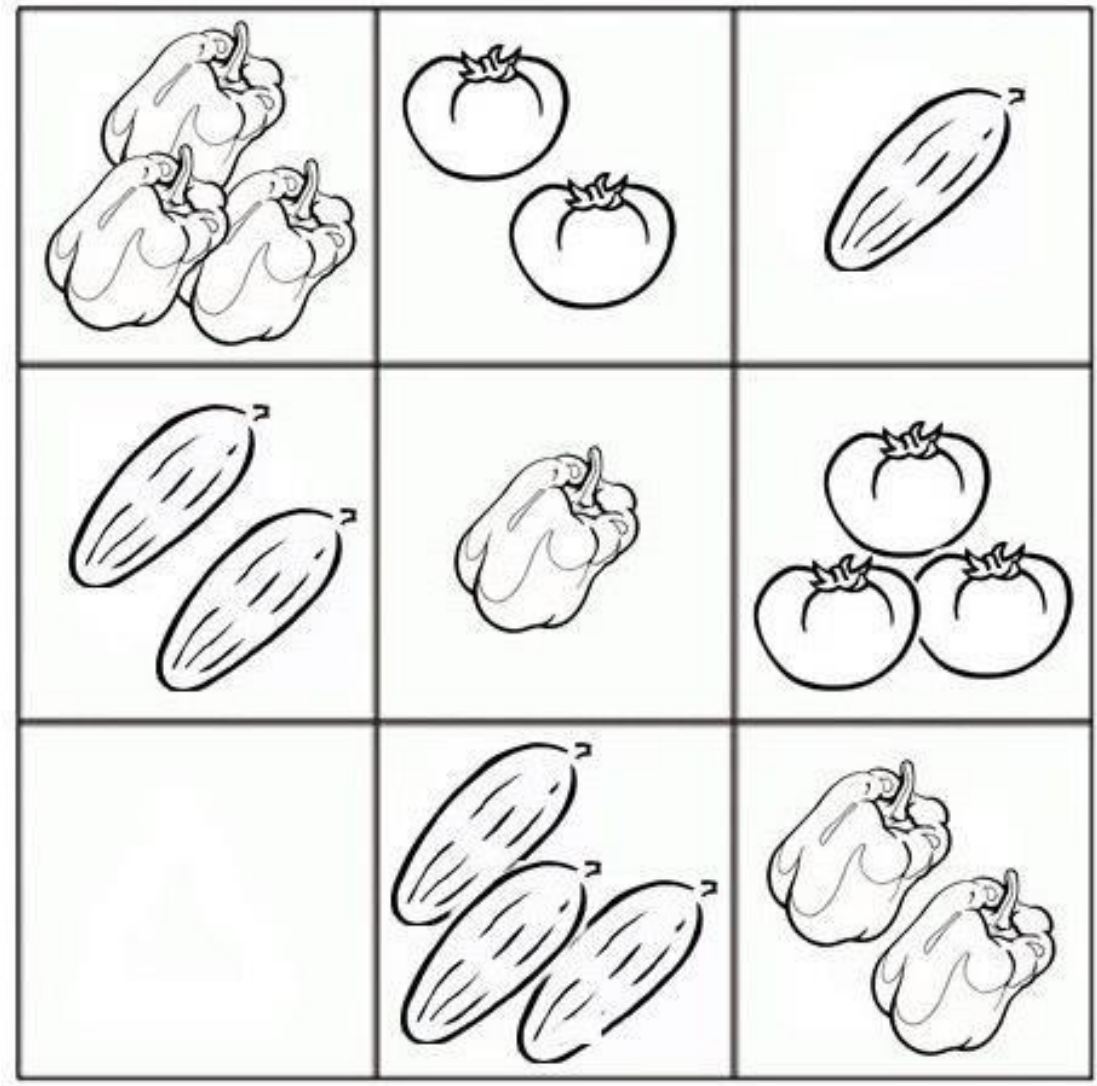

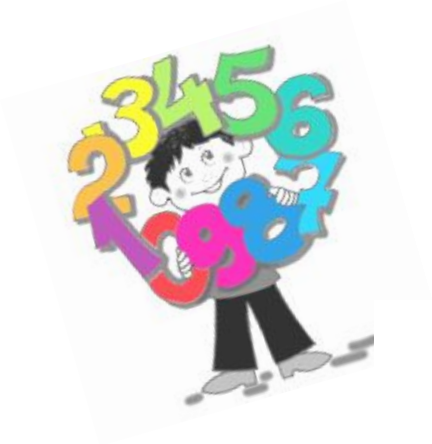

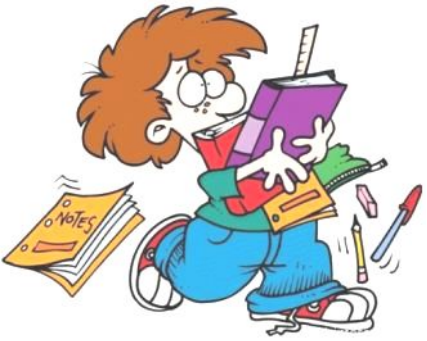

Д

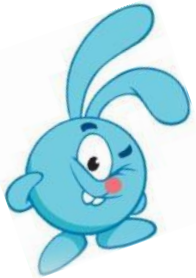

Назовите местонахождение котенка на каждой картинке

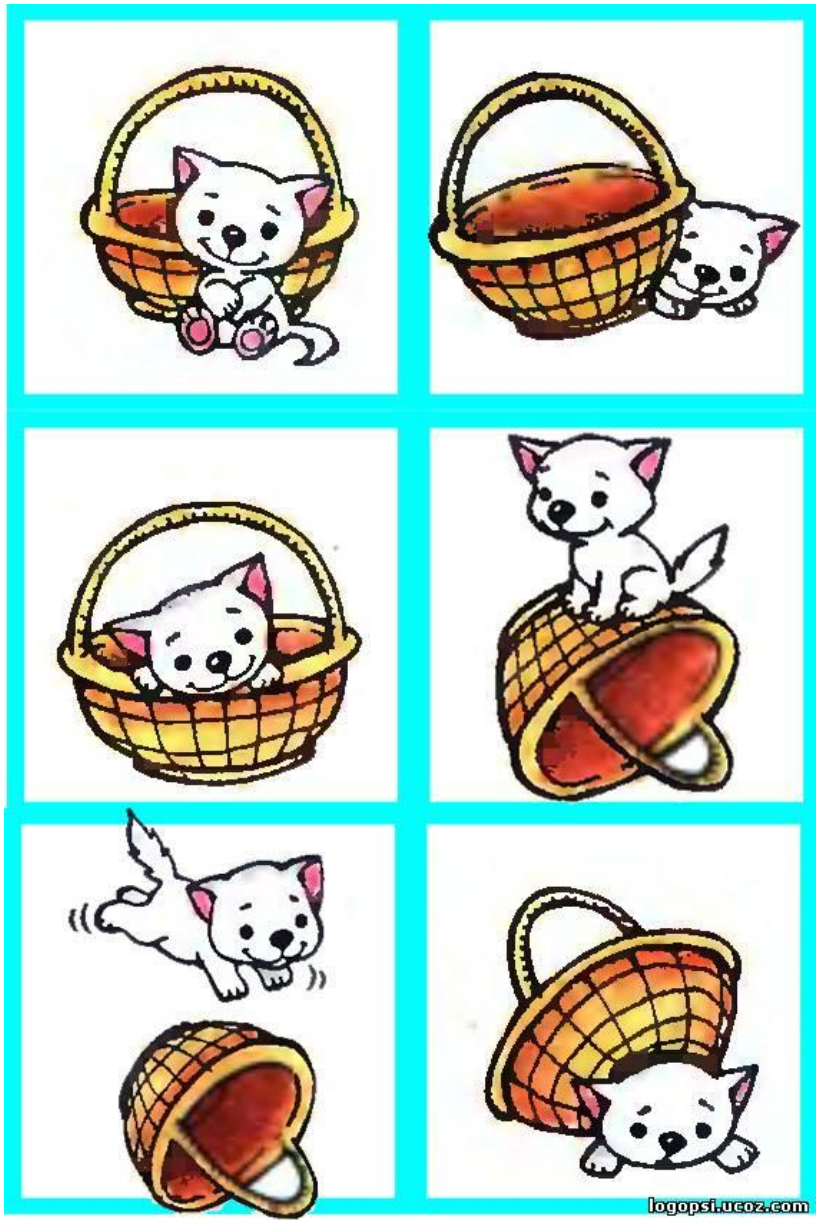

Д

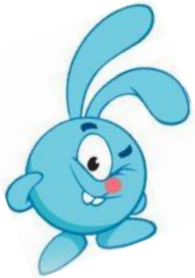

Назовите величину предметов

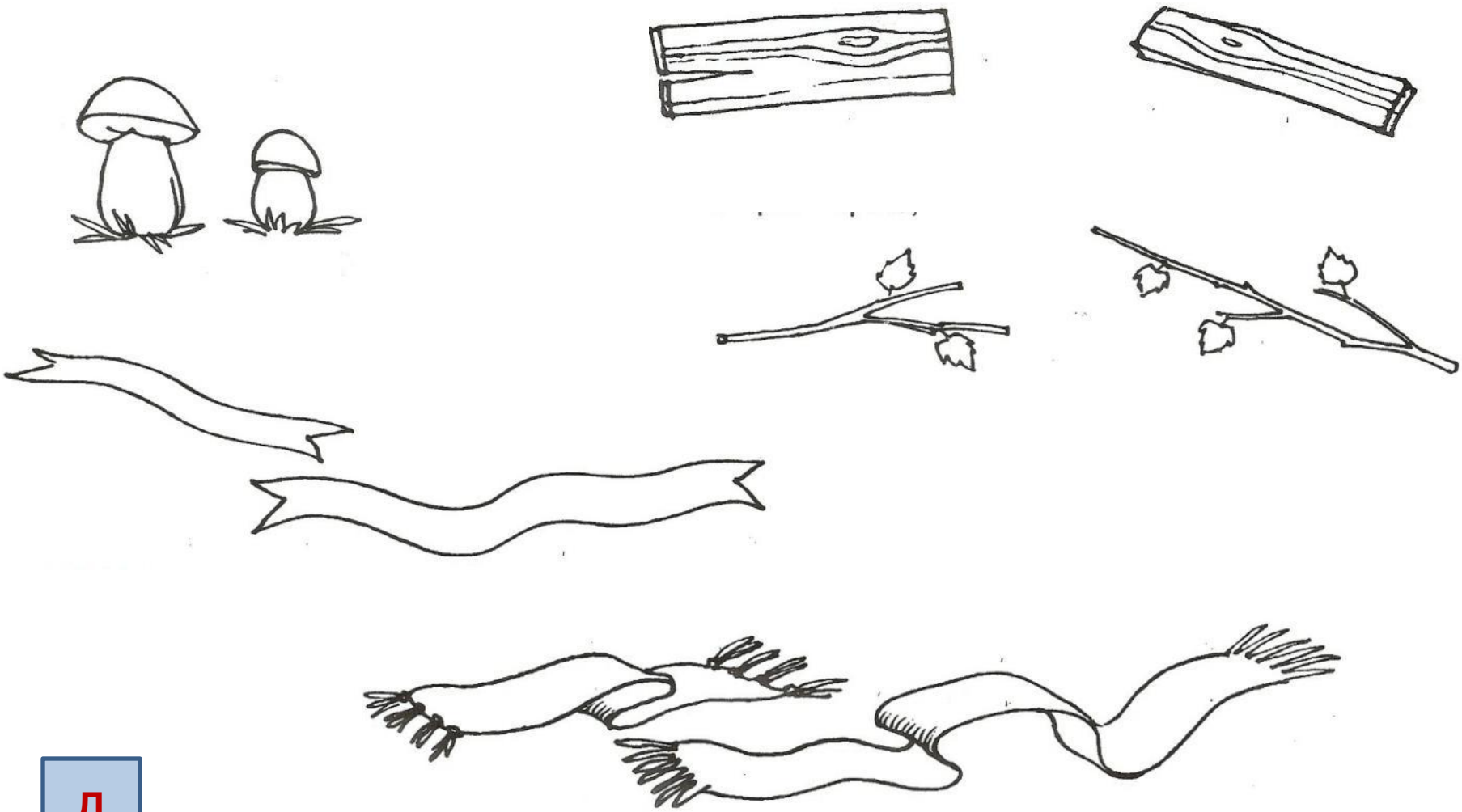

Д

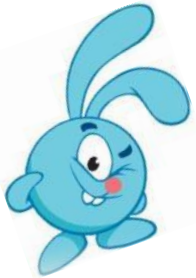

Какое время года изображено на картинках?

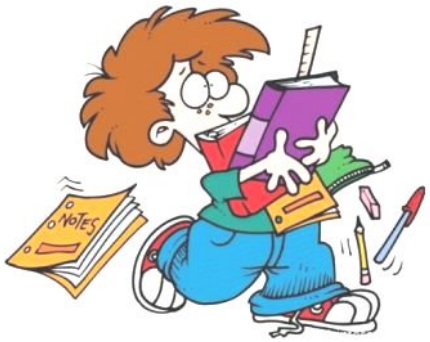

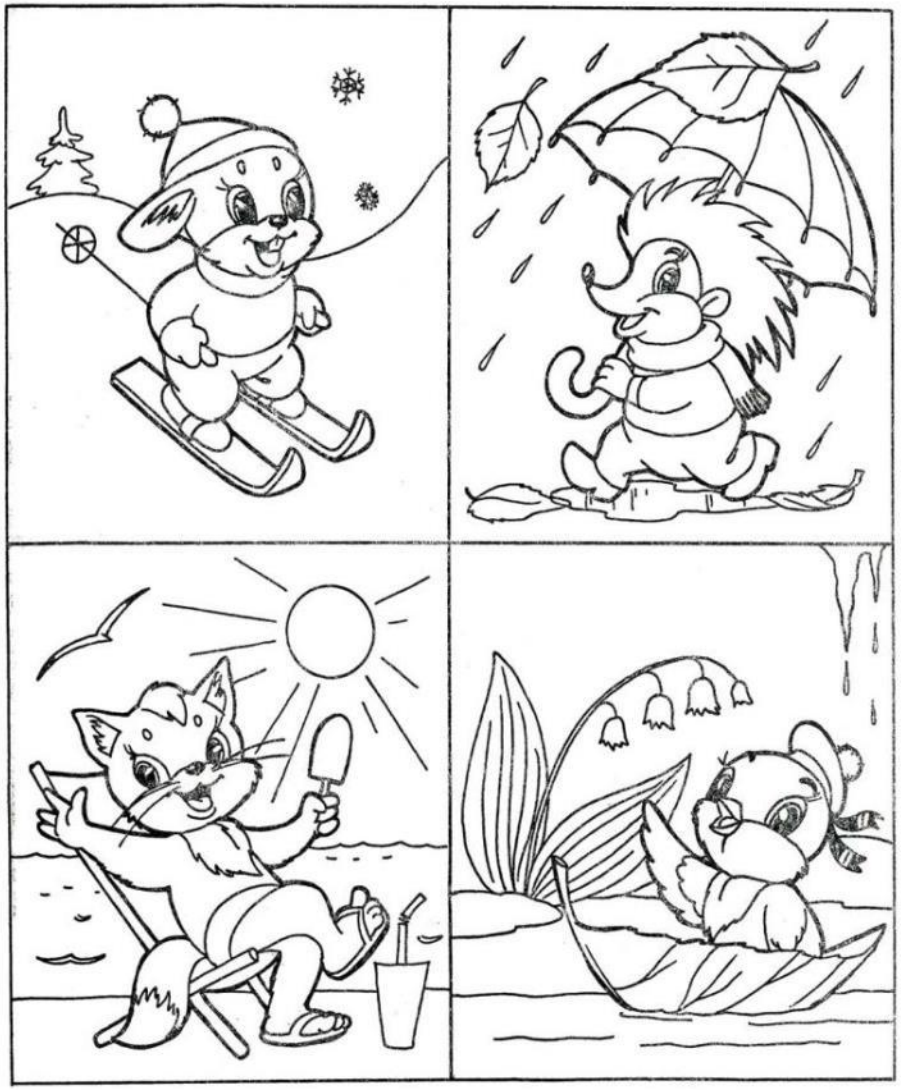

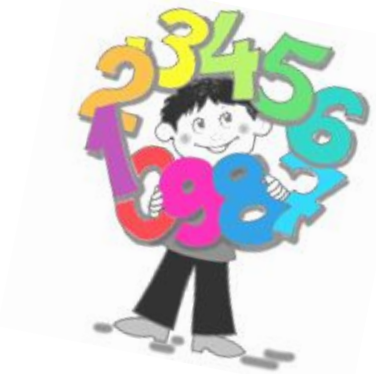

Д

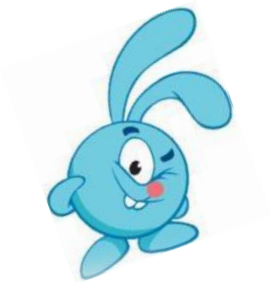

Расставьте картинки по порядку

Правильный ответ:

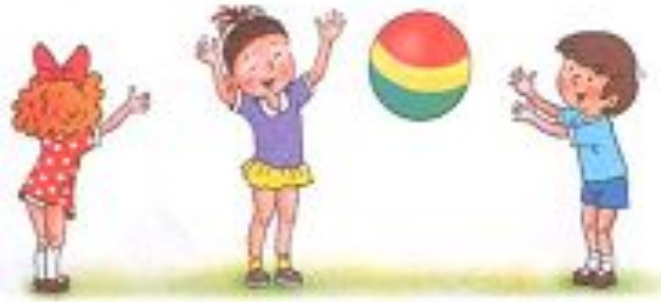

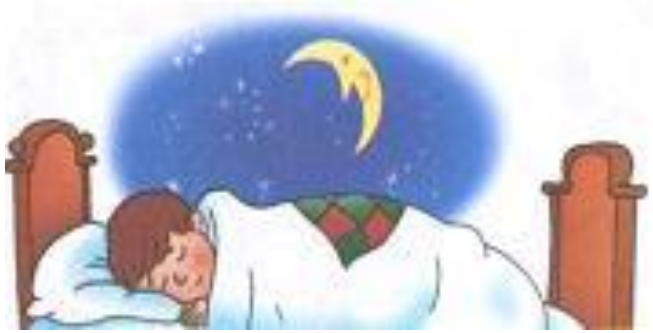

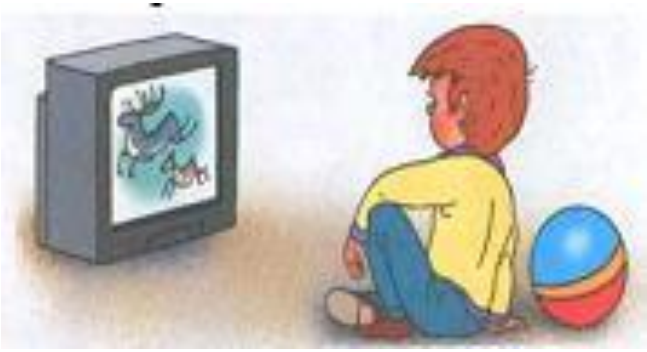

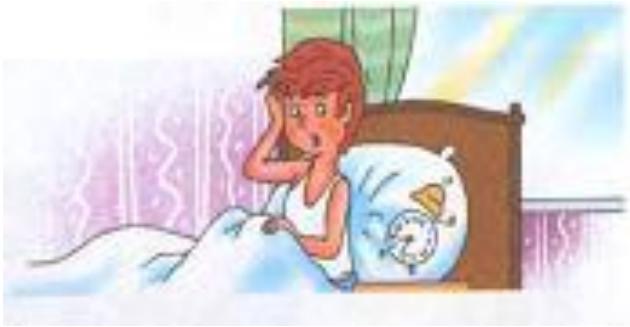

Д

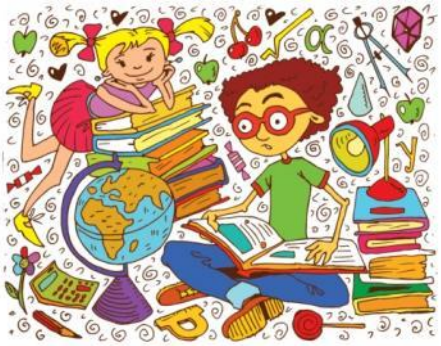
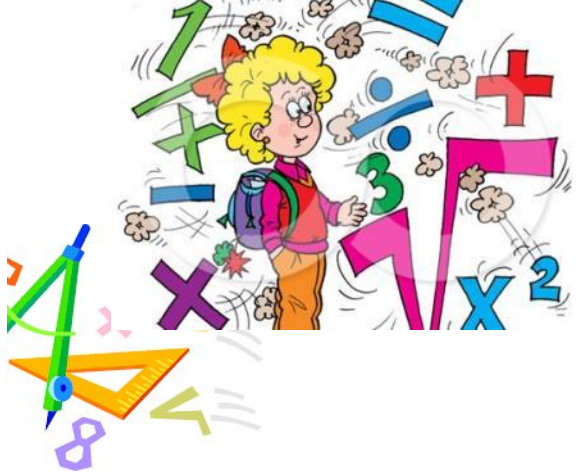
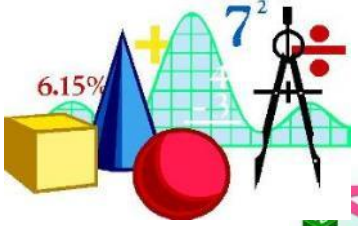

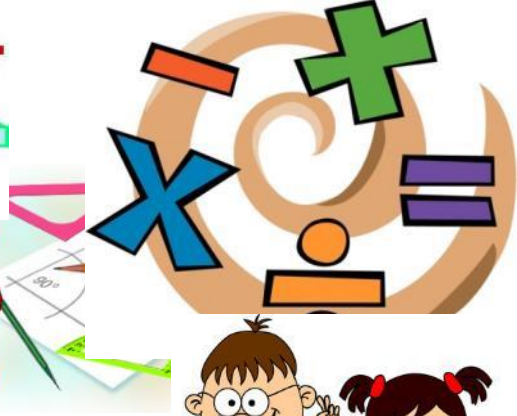
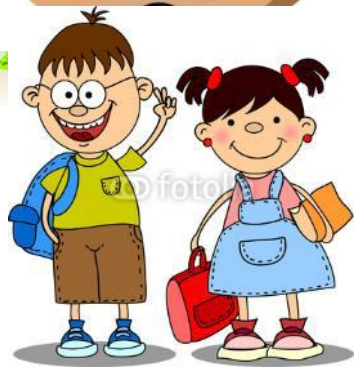

МОЛОДЦЫ!!!

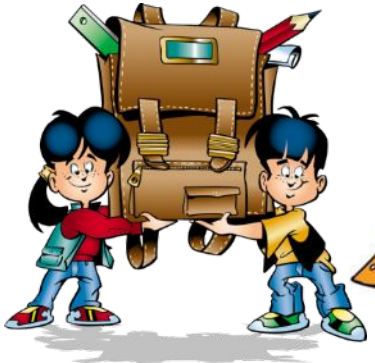
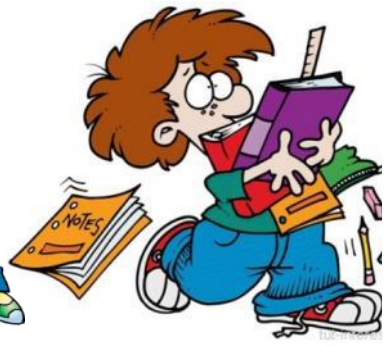

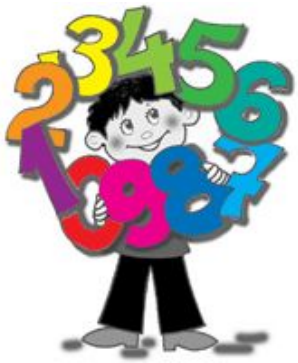
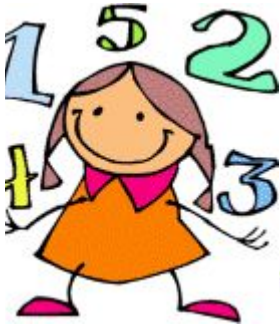
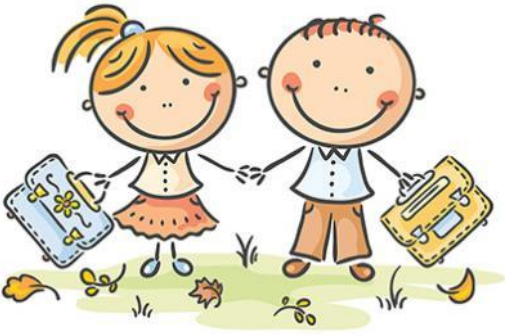