Математика.

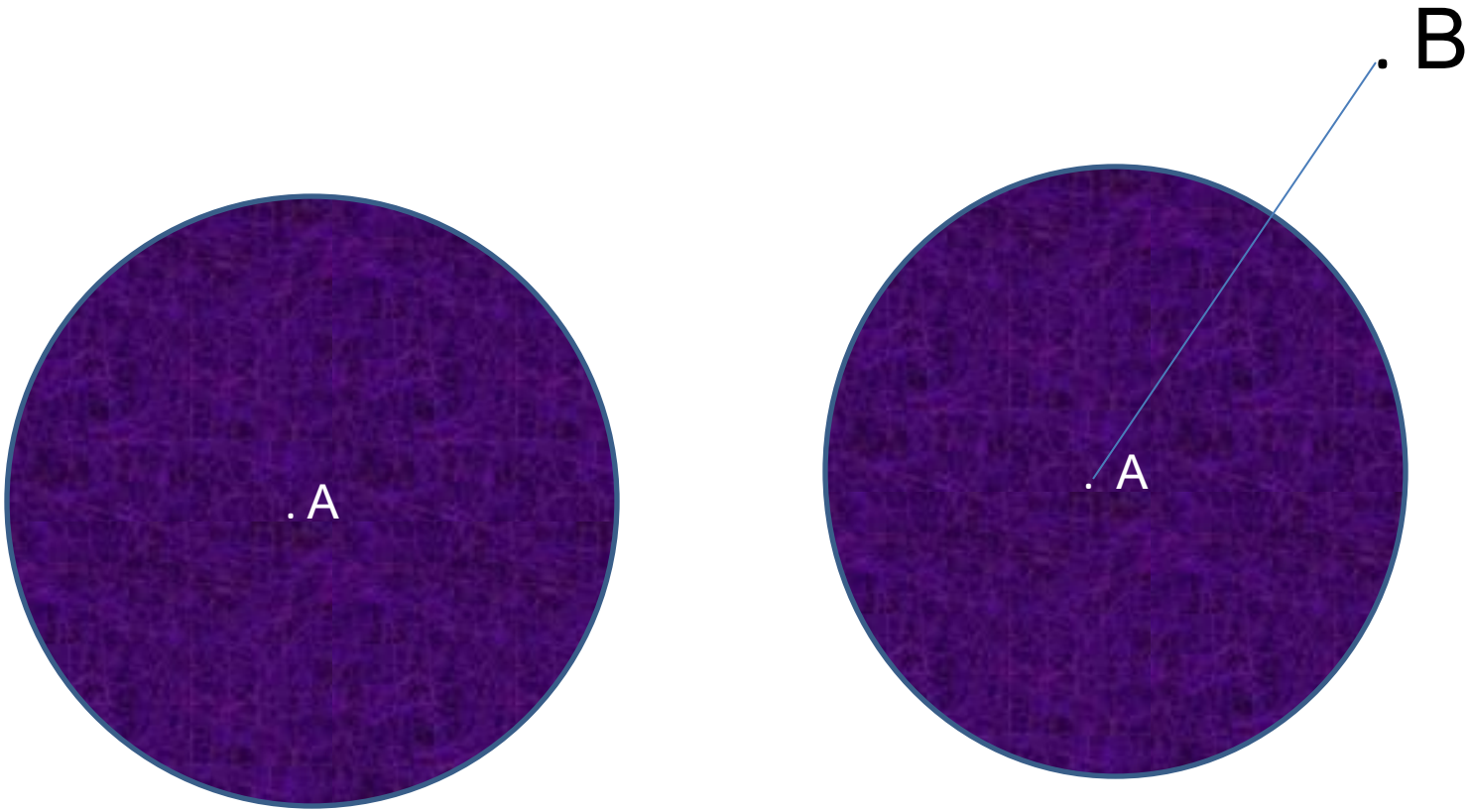

Упражнение номер 829

1,2 и 3 действия.

Точка пересечения.

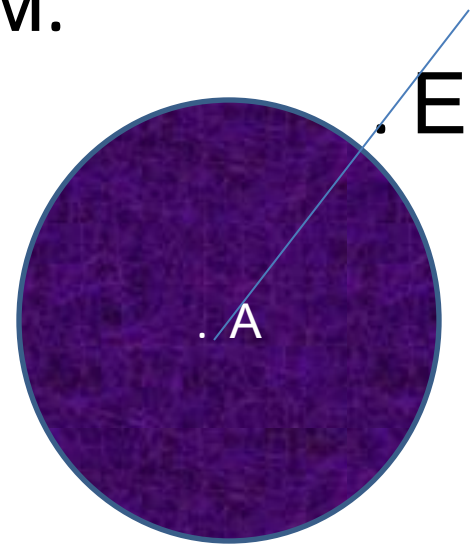

- Отрезок АВ= 4 см.

Ответ.

- Точка Е это пересечение точки В с окружностью. Радиус окружности = 3 см. Длина отрезка = 4 см.
  Ответ: Отрезок АВ пересекается с окружностью. Опр. Окр.(А;3см)