Путешествие в страну «Математика»

2 Б класс

Учитель: Мужипова Л.С.

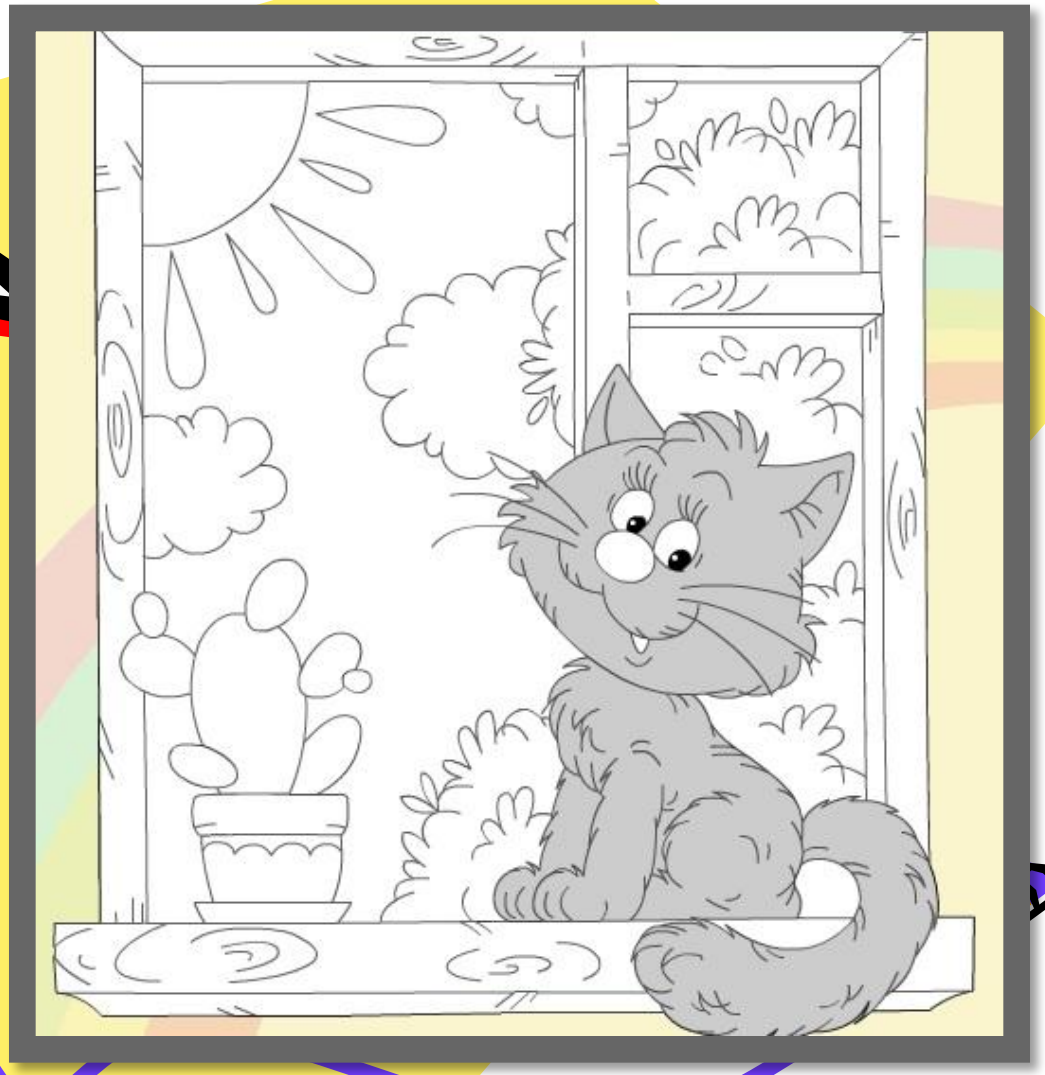

17

18

16

8 + 9

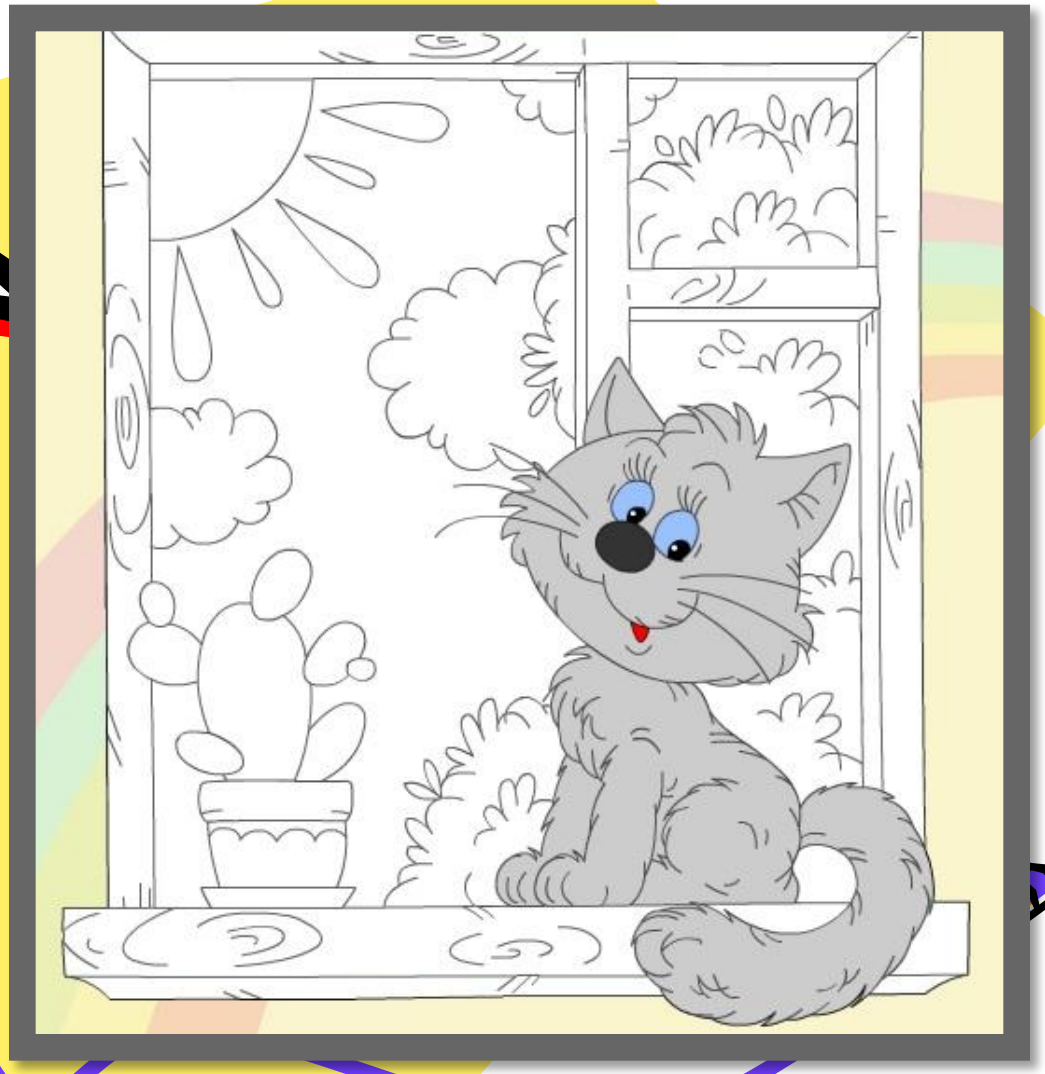

18

17

16

9 + 9

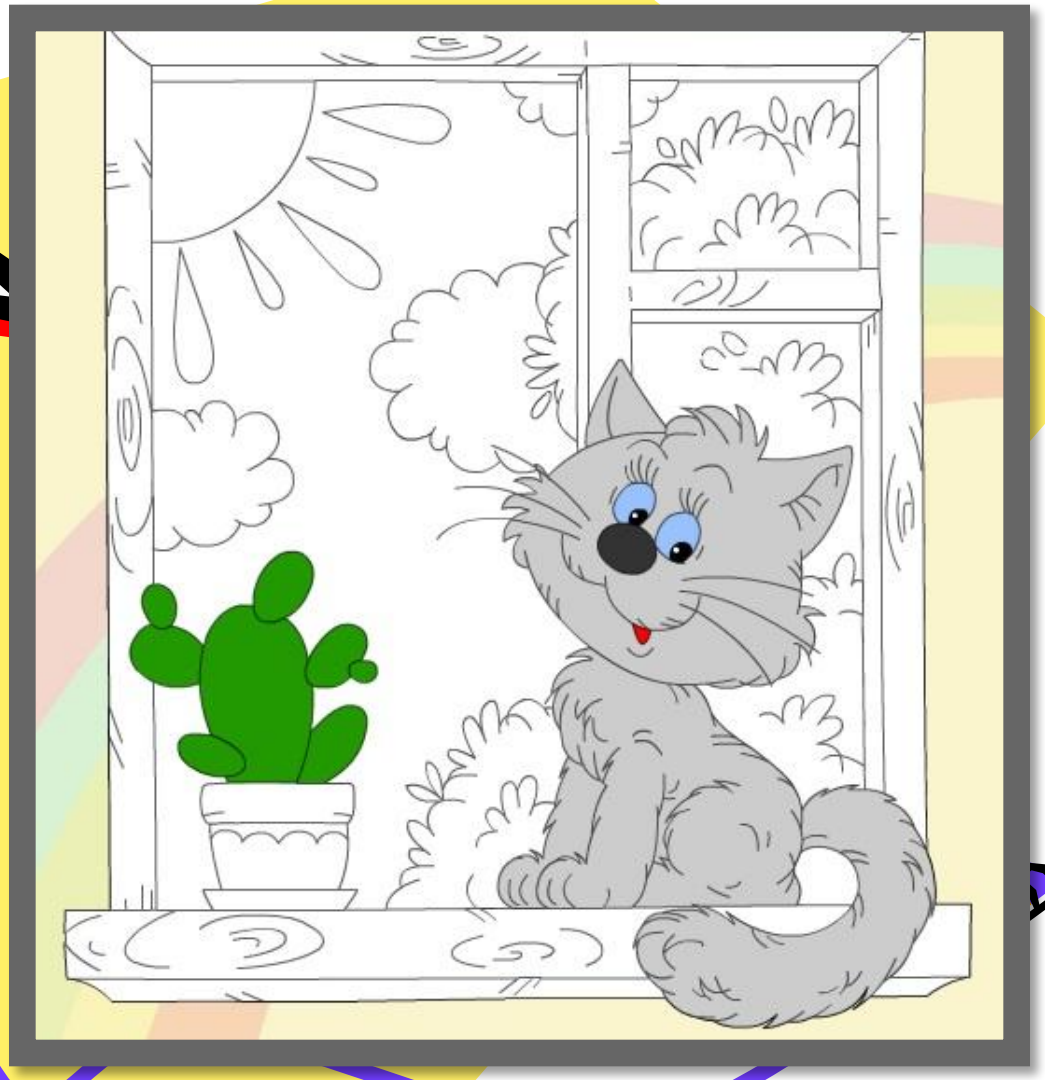

16

17

15

6 + 9

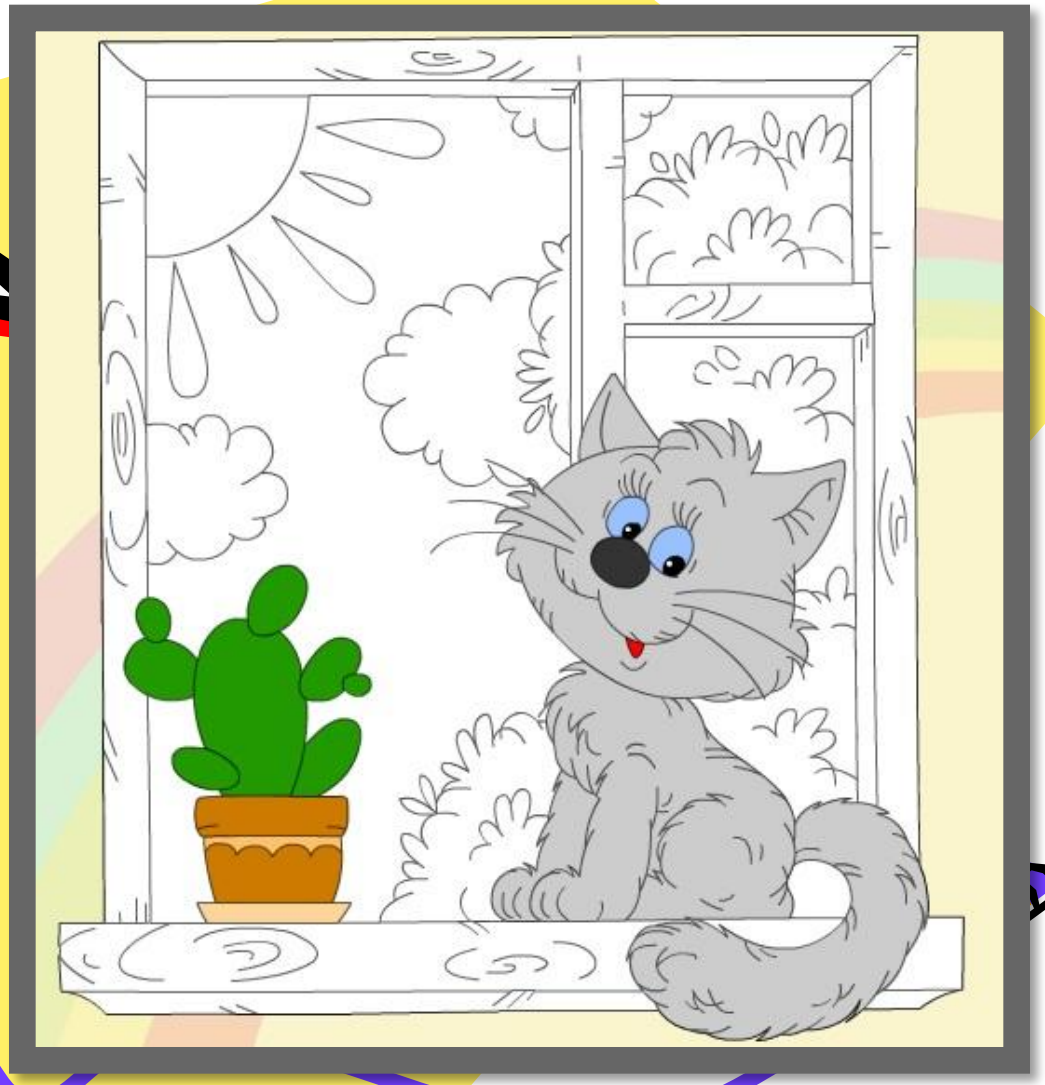

16

17

15

8 + 8

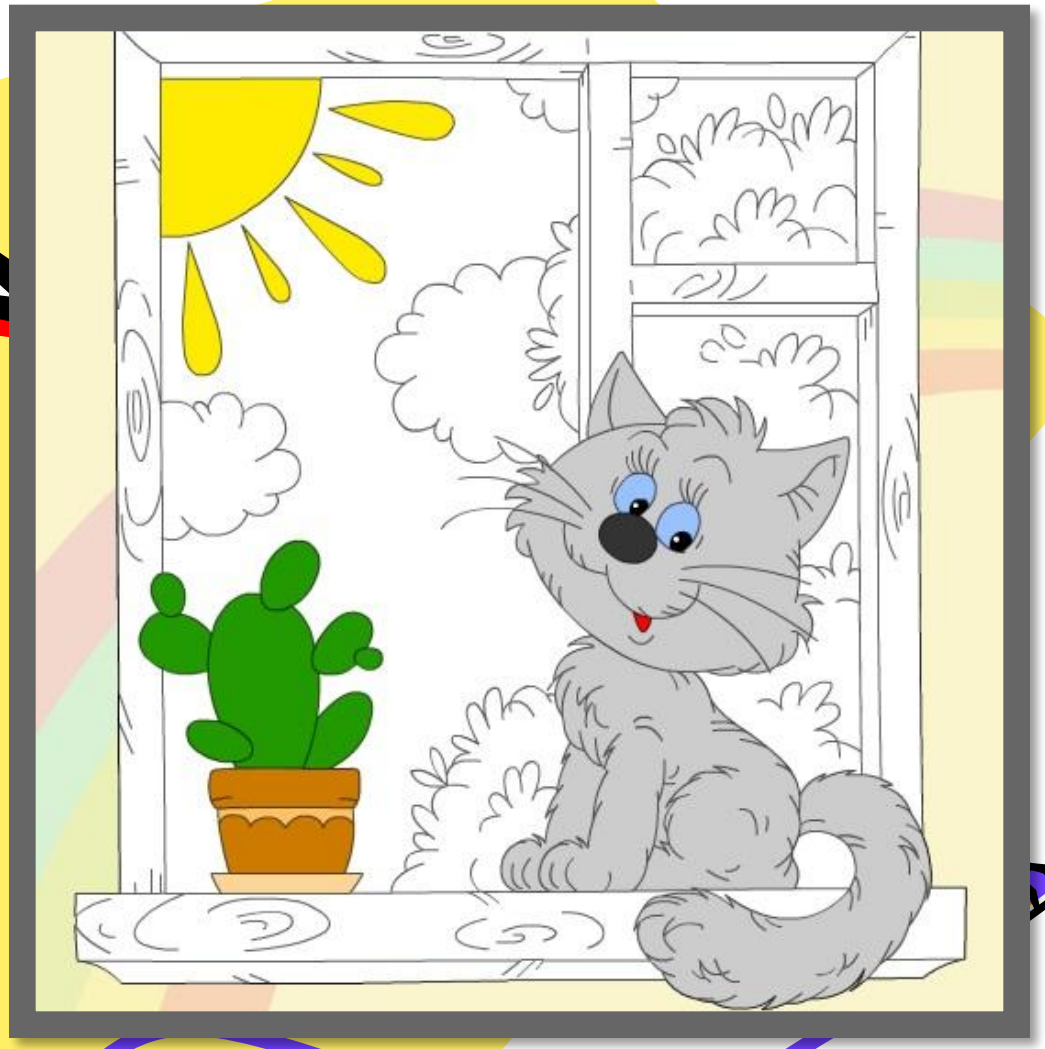

16

17

15

7 + 9

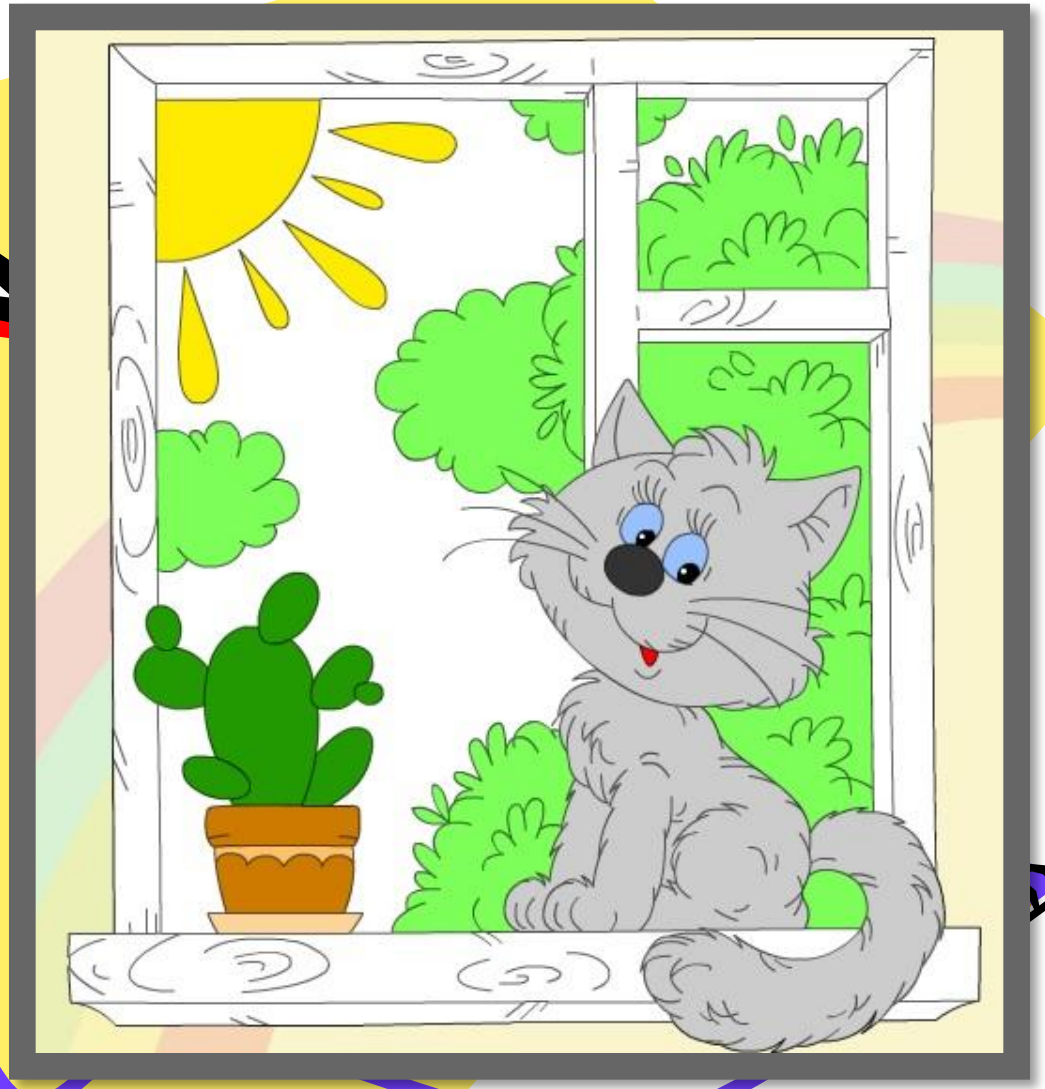

16

17

15

9 + 8

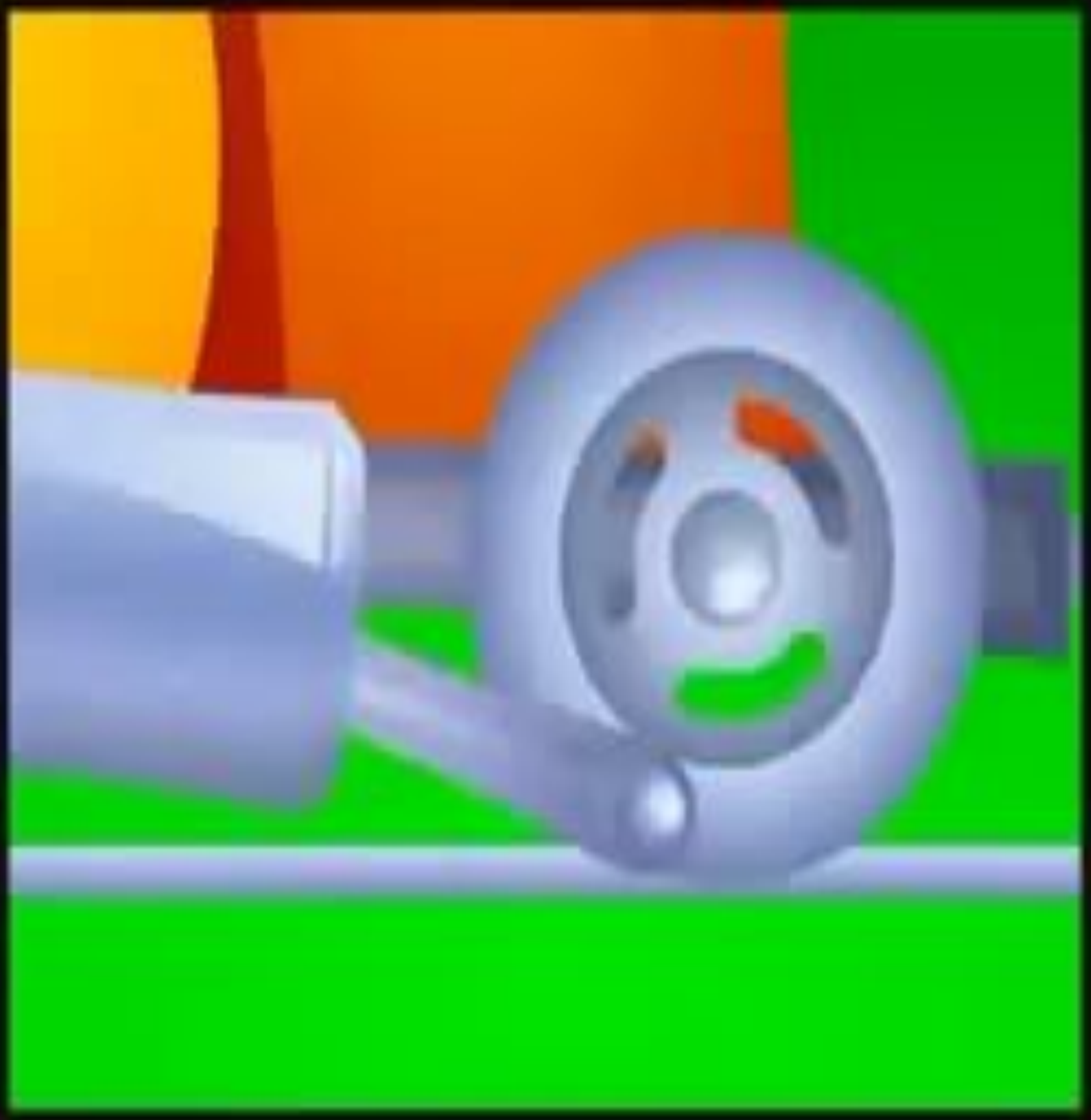

Математическая разминка

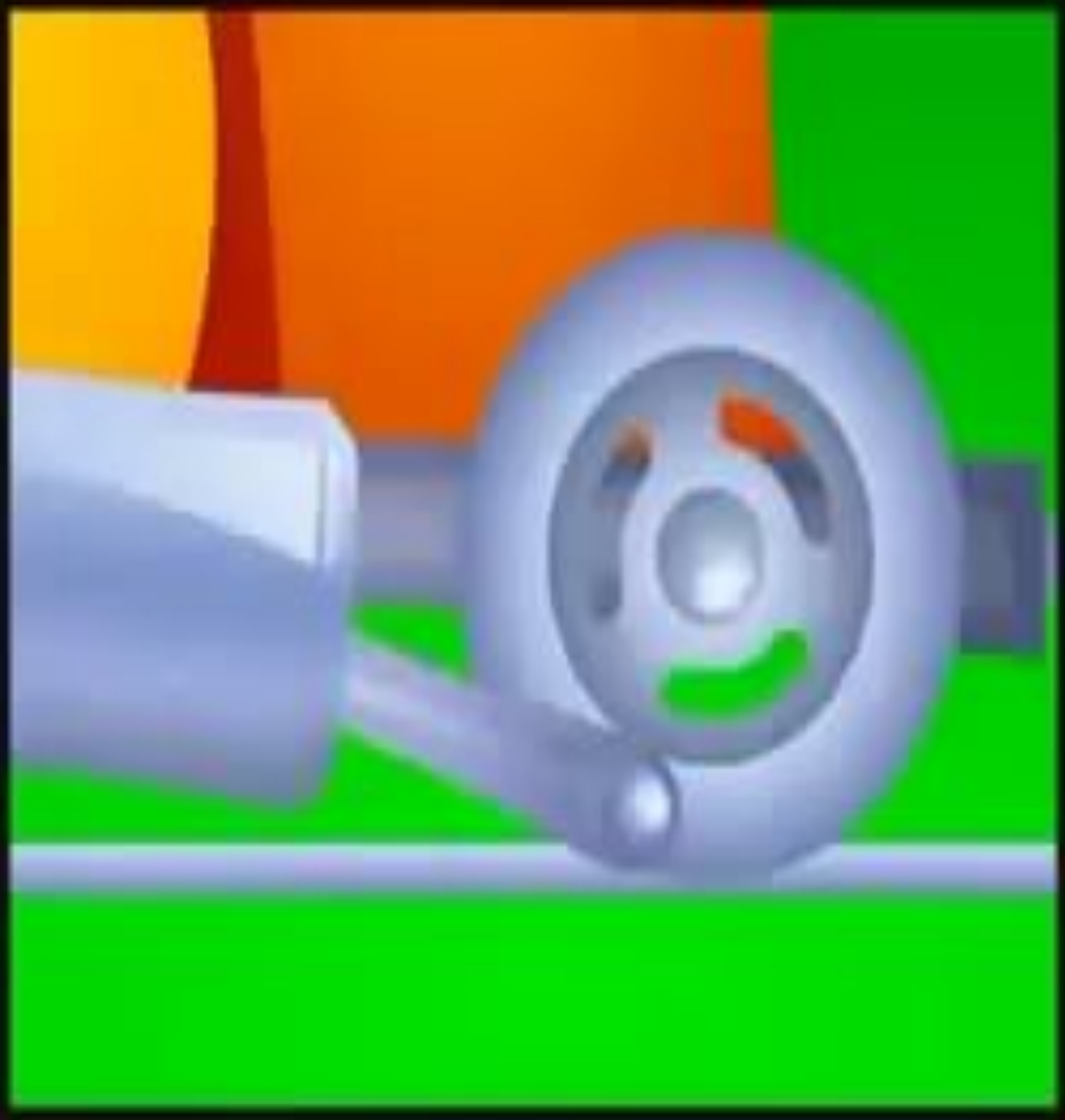

Игра « Молчанка» Игра «Веселые задачки»

Станция 1 « Разгадайкино» Запиши данные числа в порядке их уменьшения

57

40

100

60

89

15

53

97

78

29

Проверь себя

100, 97, 89, 78, 60, 57, 53, 40, 29, 15.

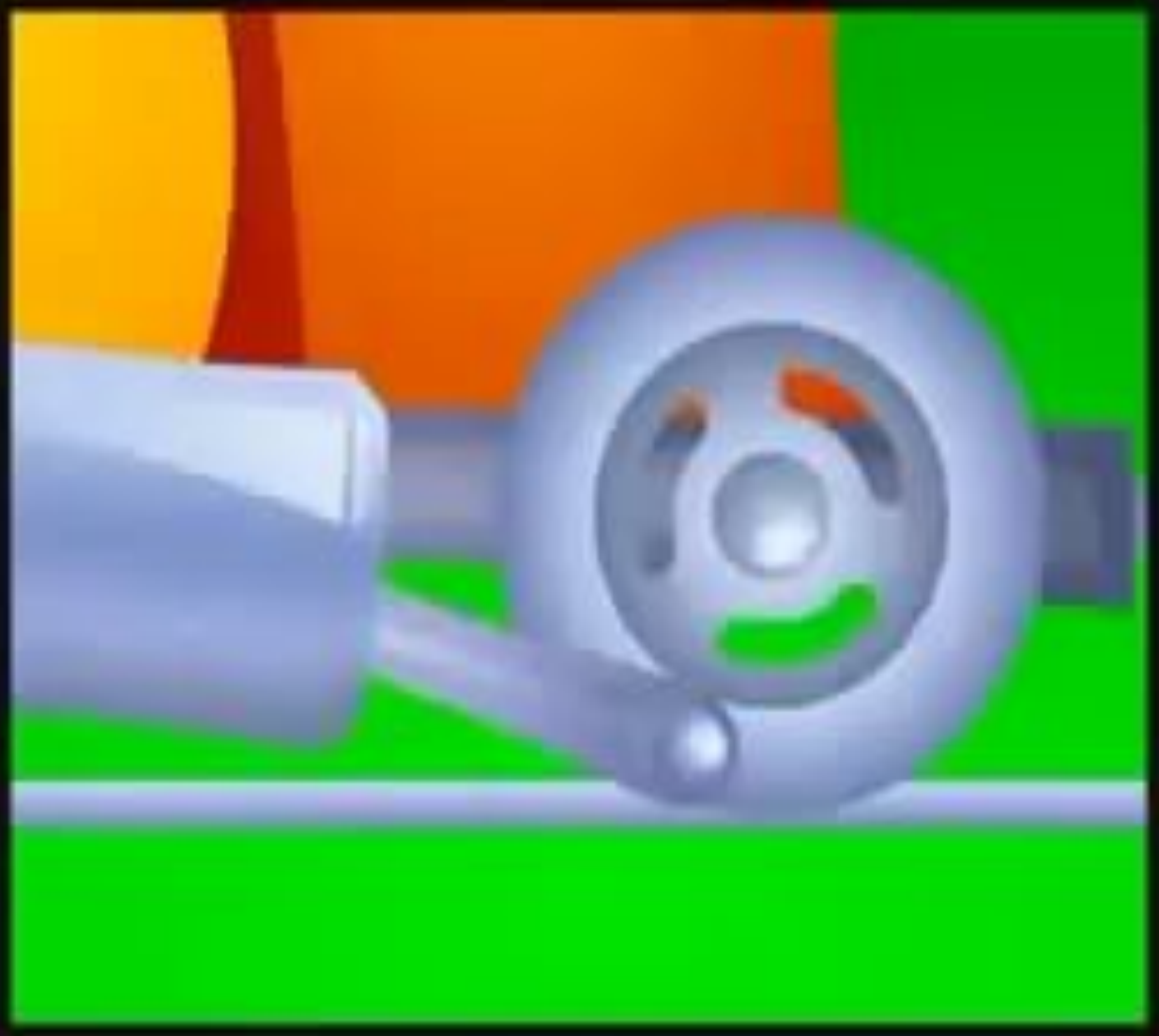

Станция «Задачкино»

- Откройте учебник на стр. 74.
- Прочитайте задание № 18

Физминутка

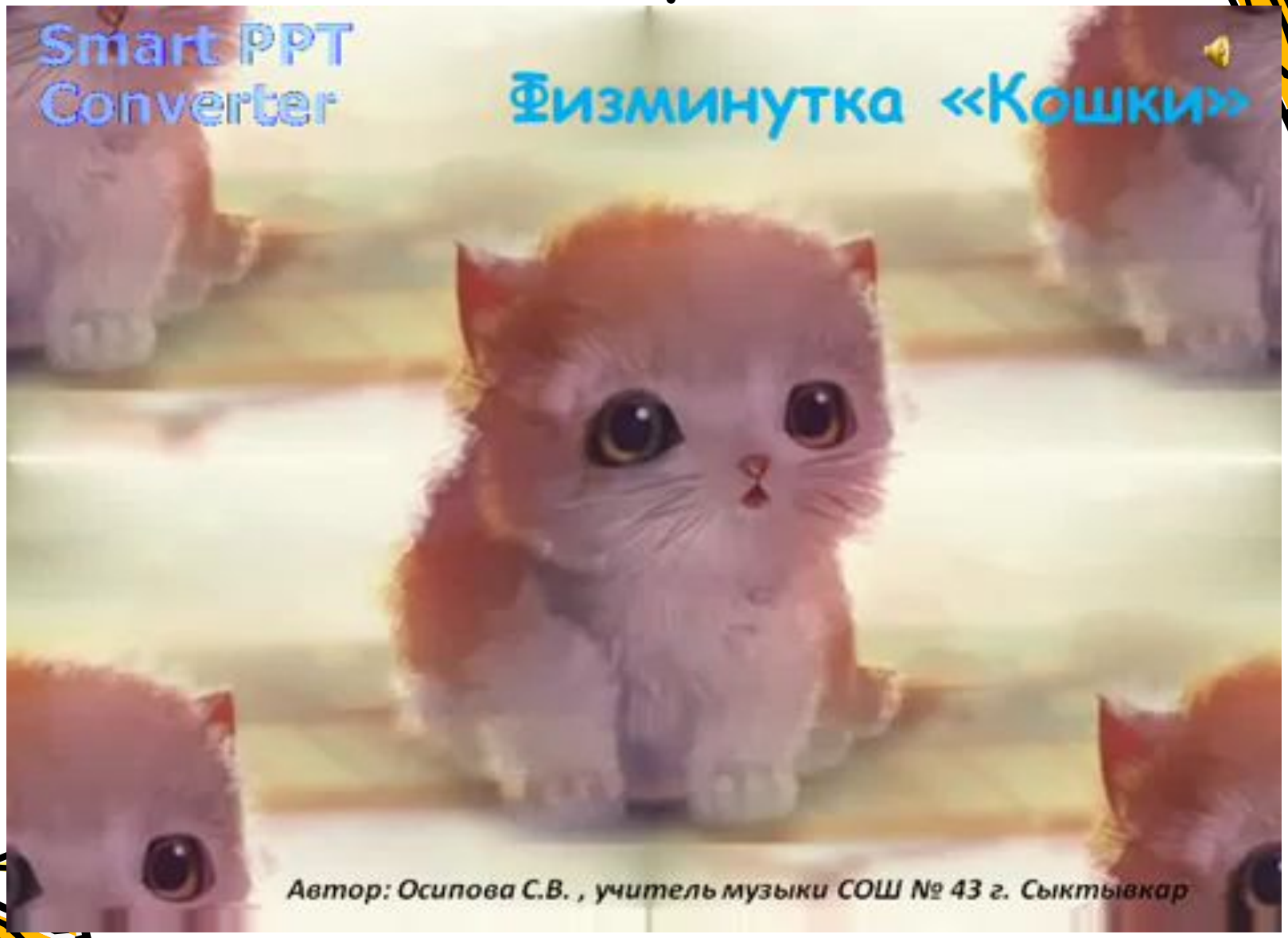
Smart PPT Converter
Физминутка «Кошки»
Автор: Осипова С.В. , учитель музыки СОШ № 43 г. Сыктывкар

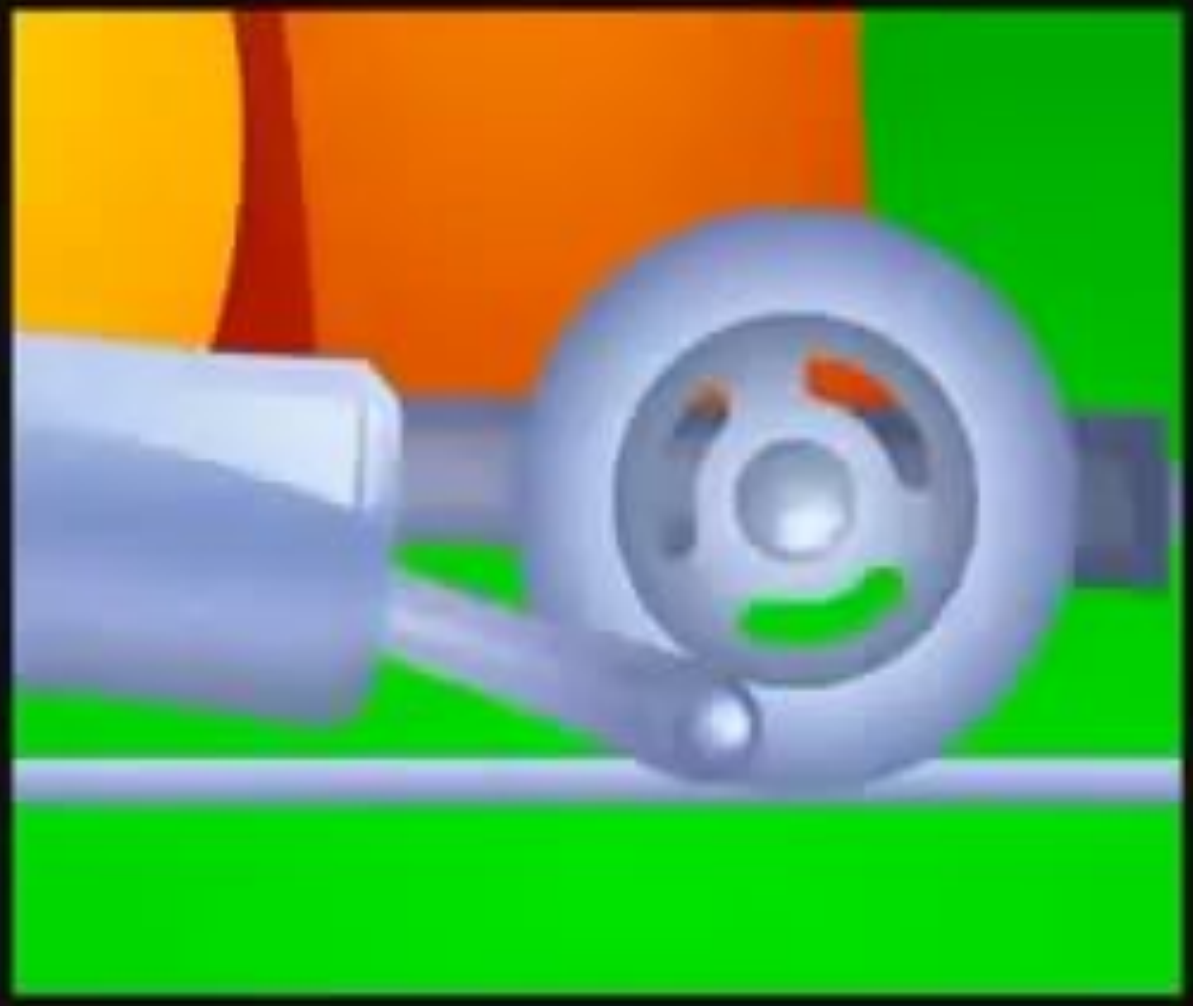

Станция 3 « Фигуркино»

По каким признакам можно разделить эти фигуры на группы?

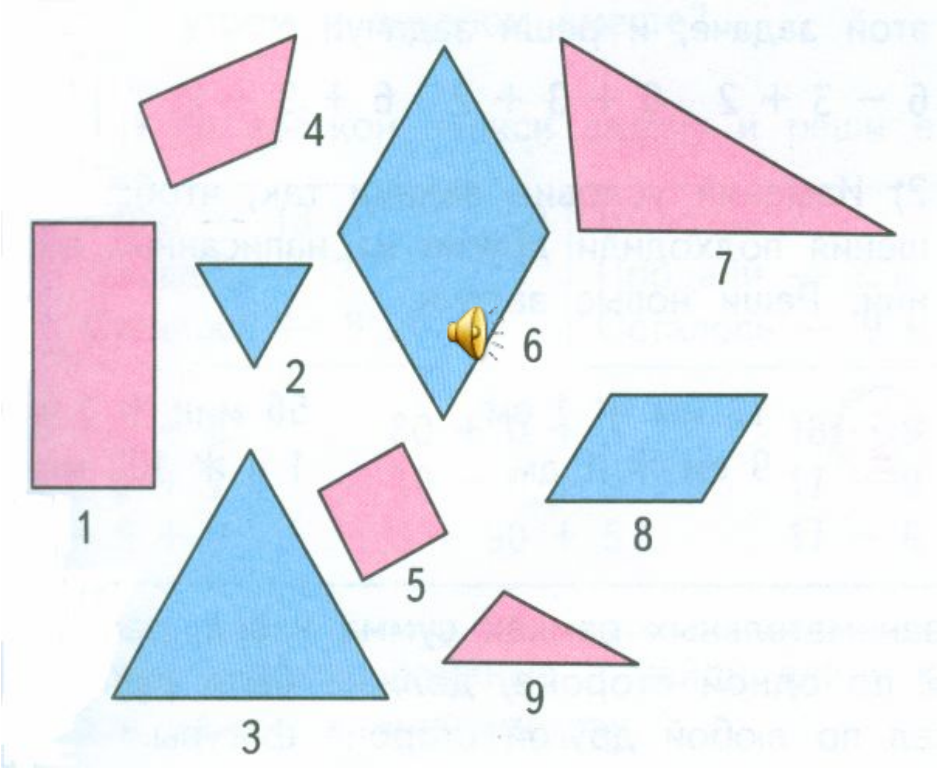

Определи, какая фигура пропущена?

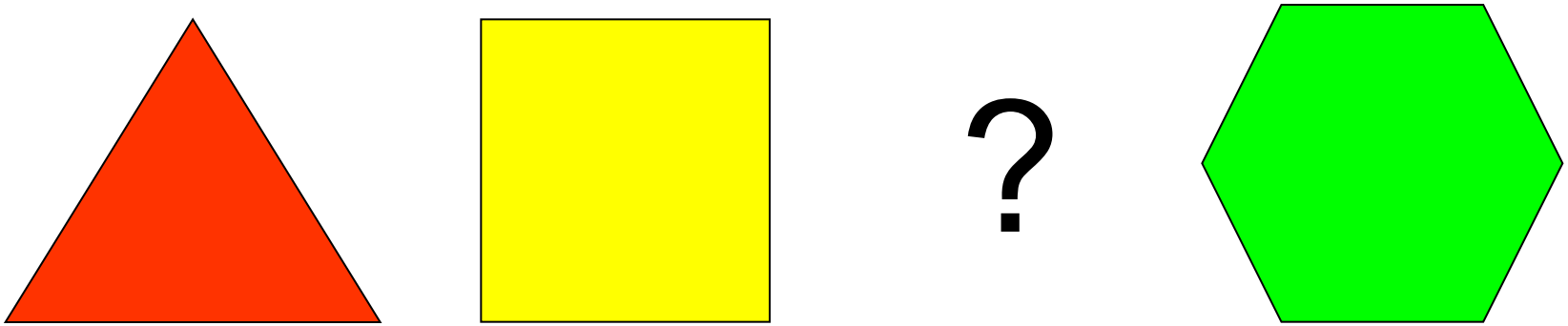

Правильно!

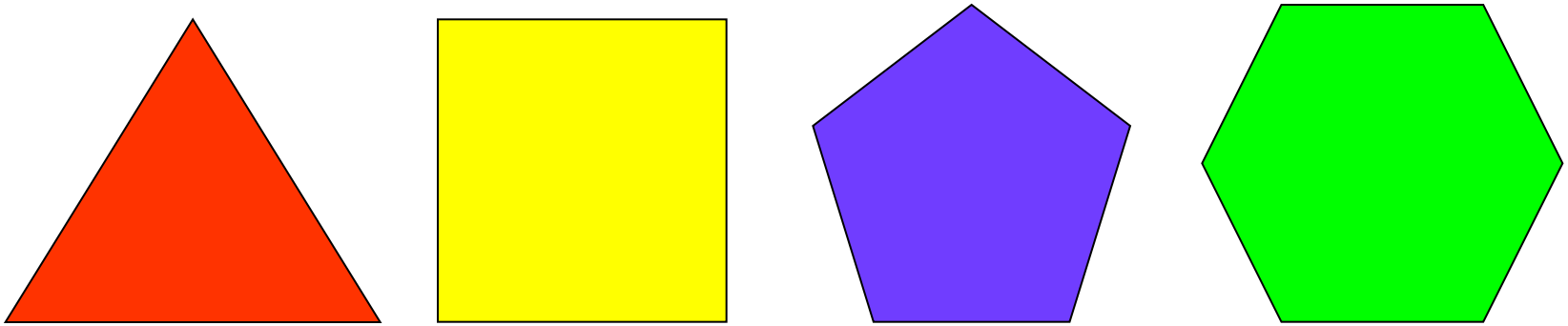

Соревнование между вагончиками

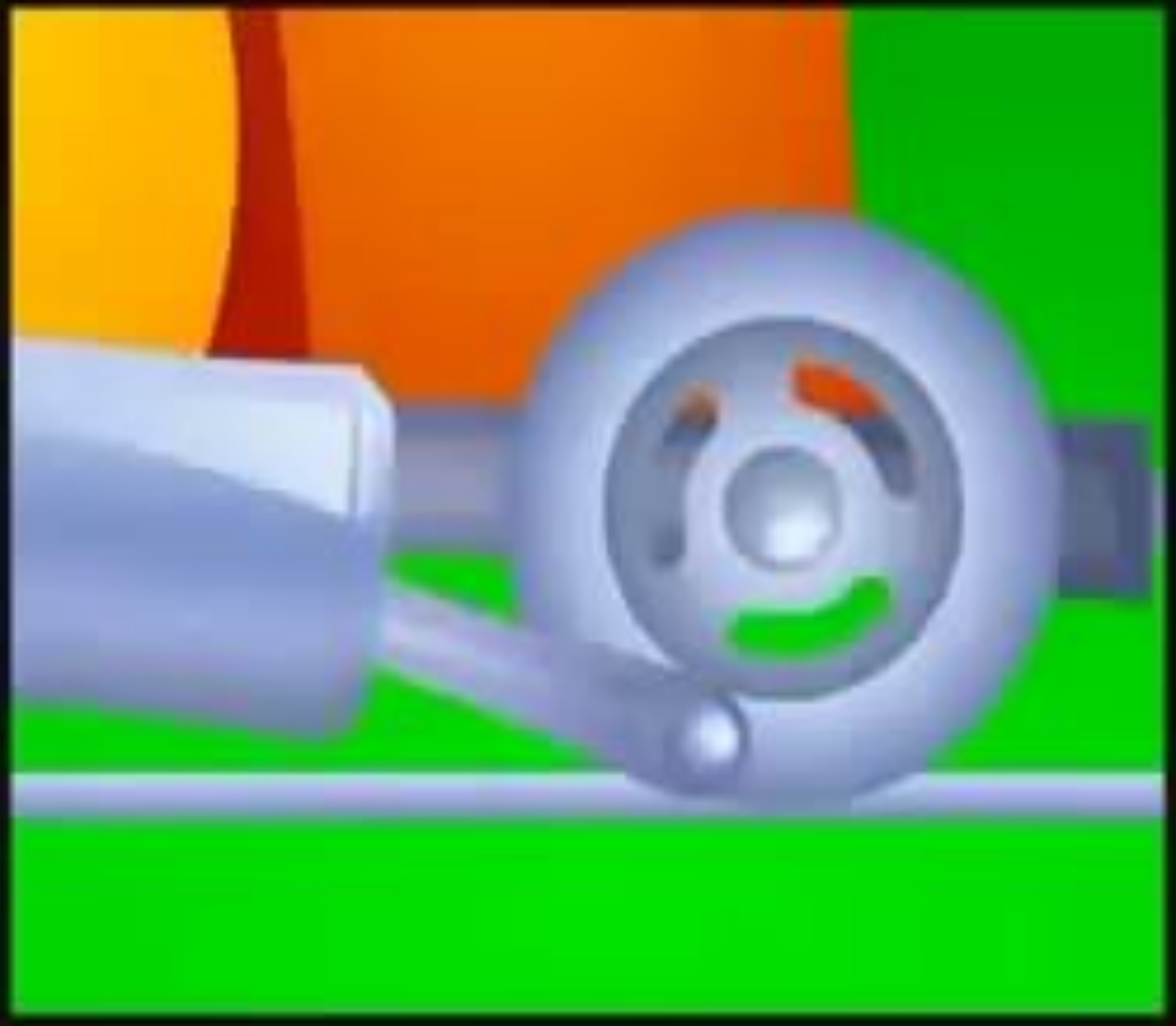

- Решите примеры и прочитайте строки из стихотворения.

Станция 4 « Самоделкино»

Кот Васька приготовил билетики с секретиком.

- Соедини последовательно числа и получишь рисунок.

Возвращаемся домой!!!

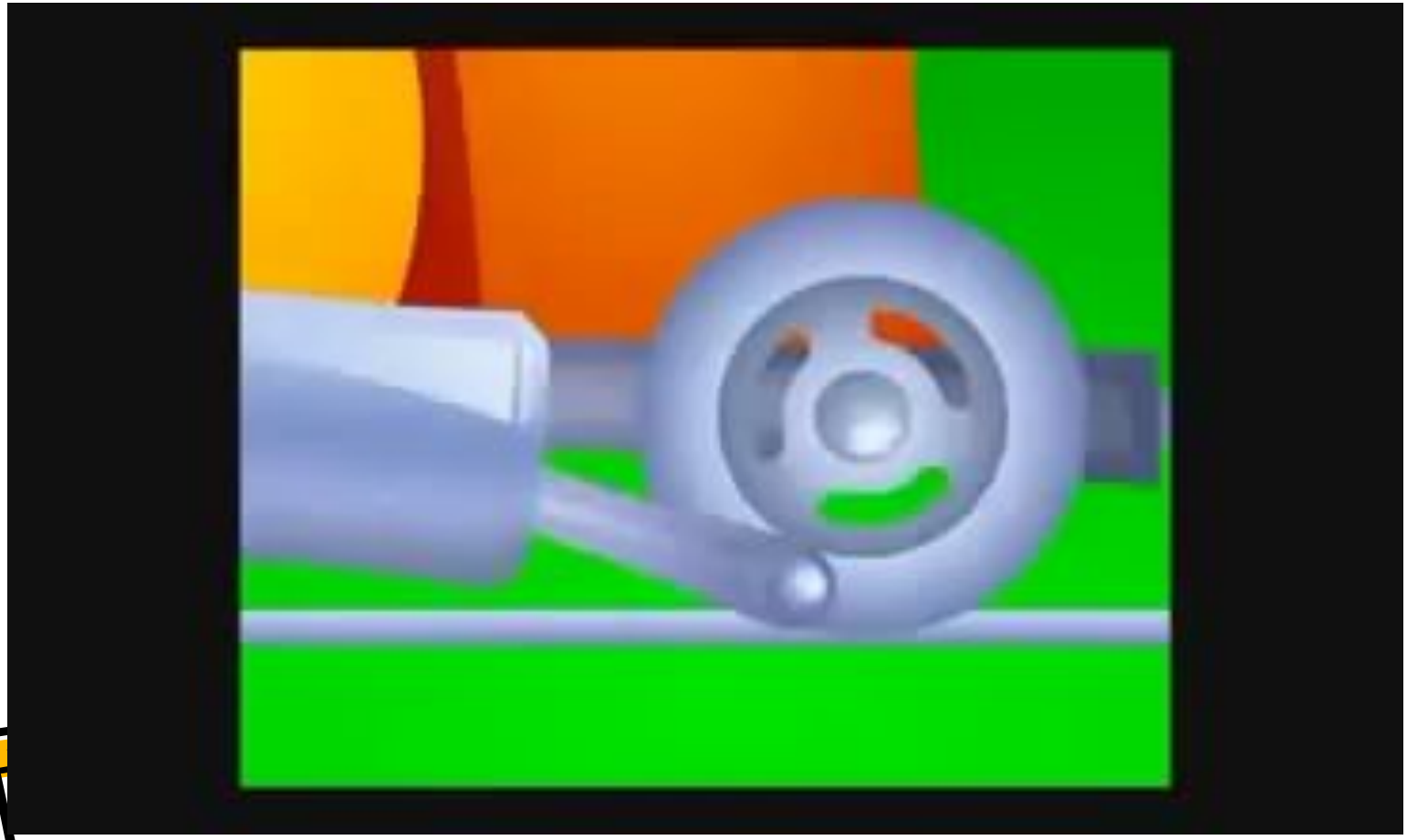

Рефлексия

Разность чисел 42 и 30 равна

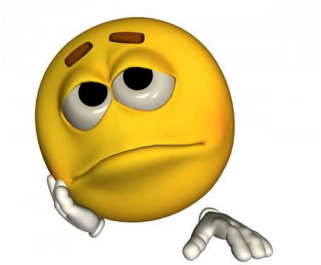

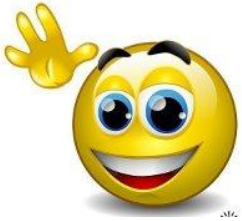

12

14

39

45

Какое число пропущено в выражении

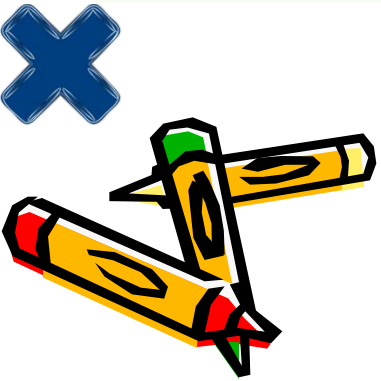

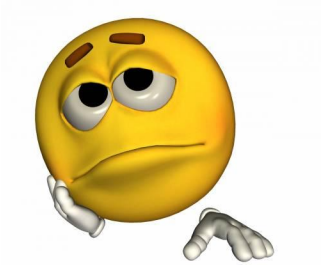

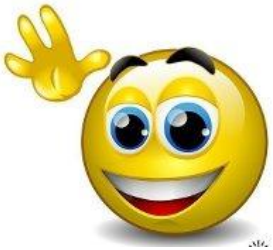

- 10 = 52

42

63

62

73

Выберите выражения, значения которых равно 15

8 + 7

35 - 25

40 - 35

19 - 4

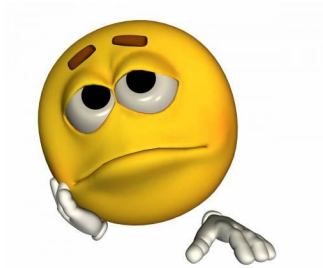

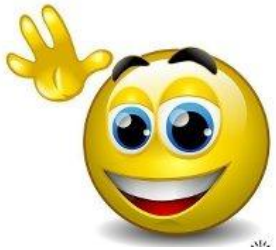

СПАСИБО ЗА ВНИМАНИЕ

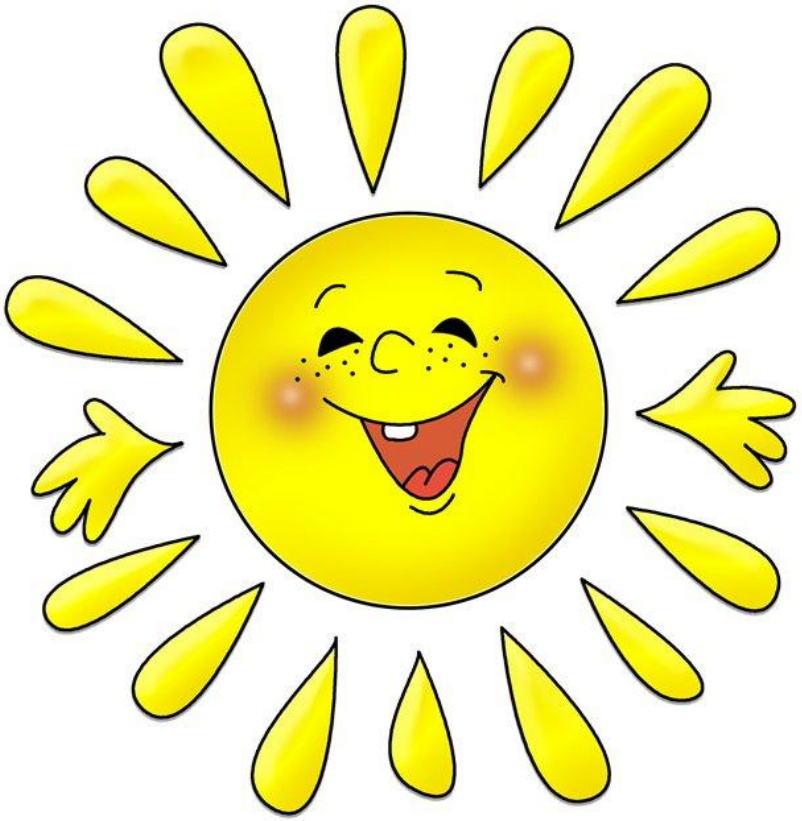