Соблюдай правила дорожного движения!

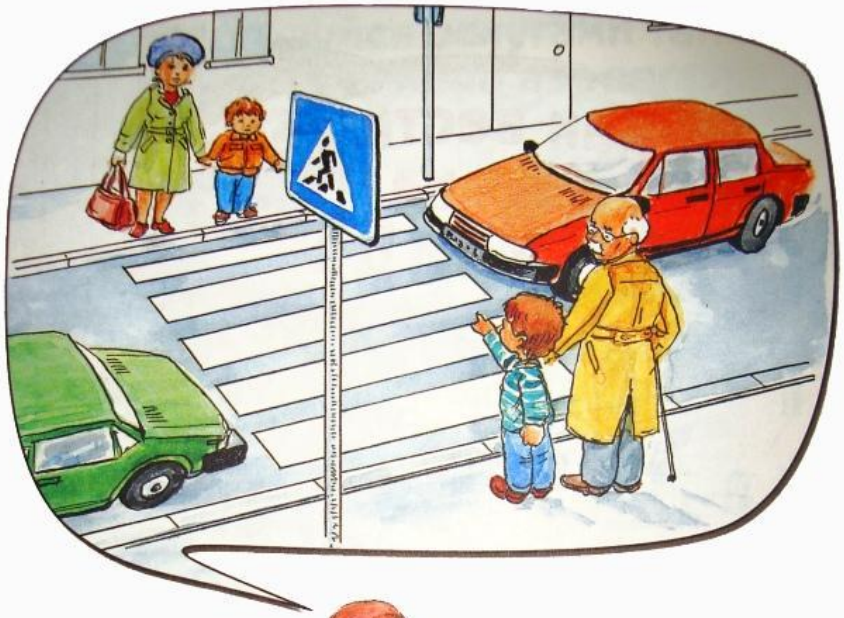

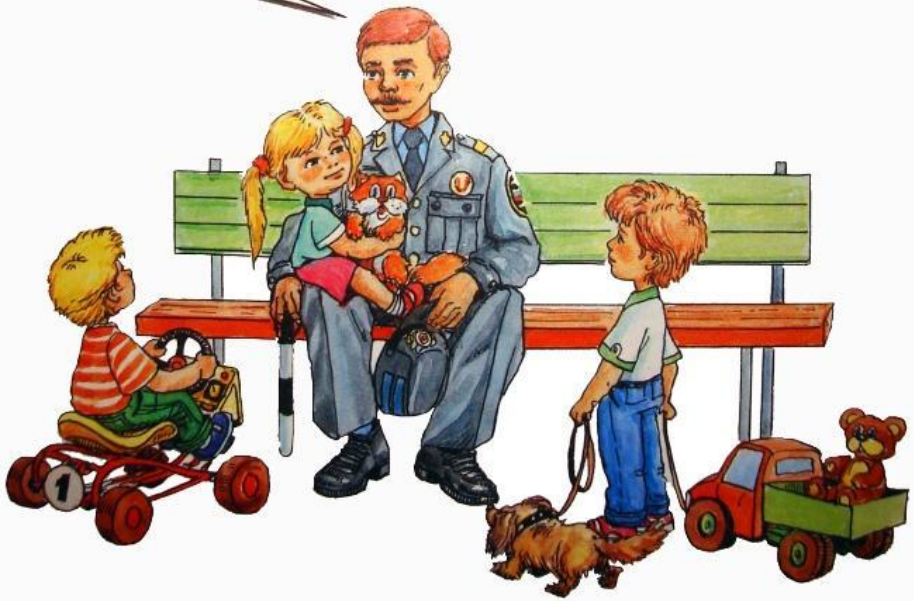

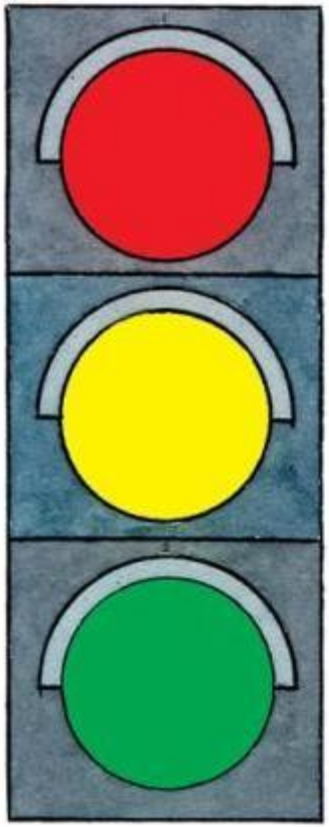

красный - запрещает движение

желтый - запрещает движение
и предупреждает о смене сигнала

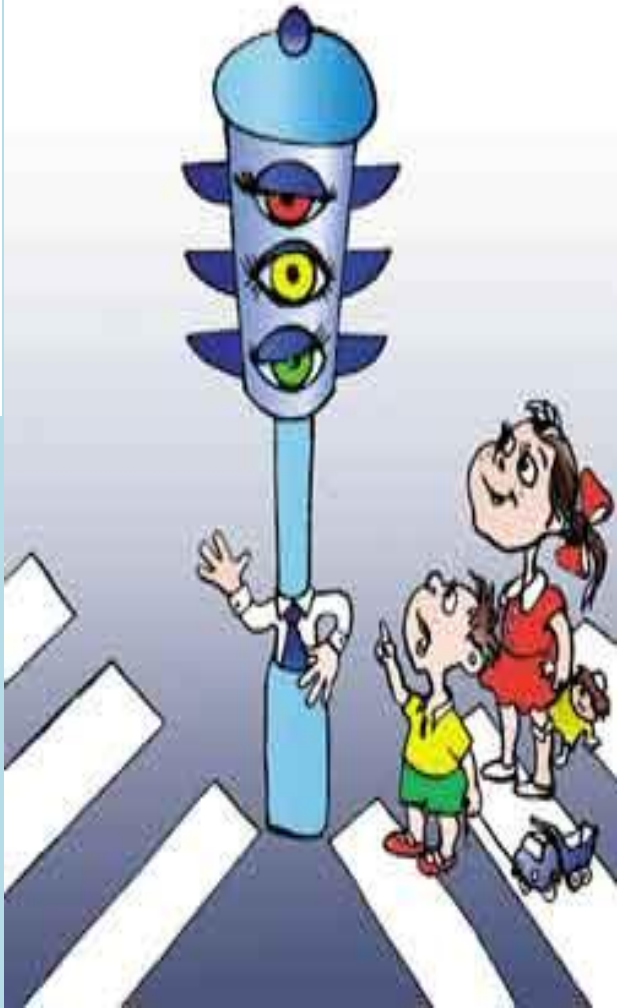

зеленый - разрешает движение

Запрещающие знаки вводят или отменяют определенные ограничения движения.

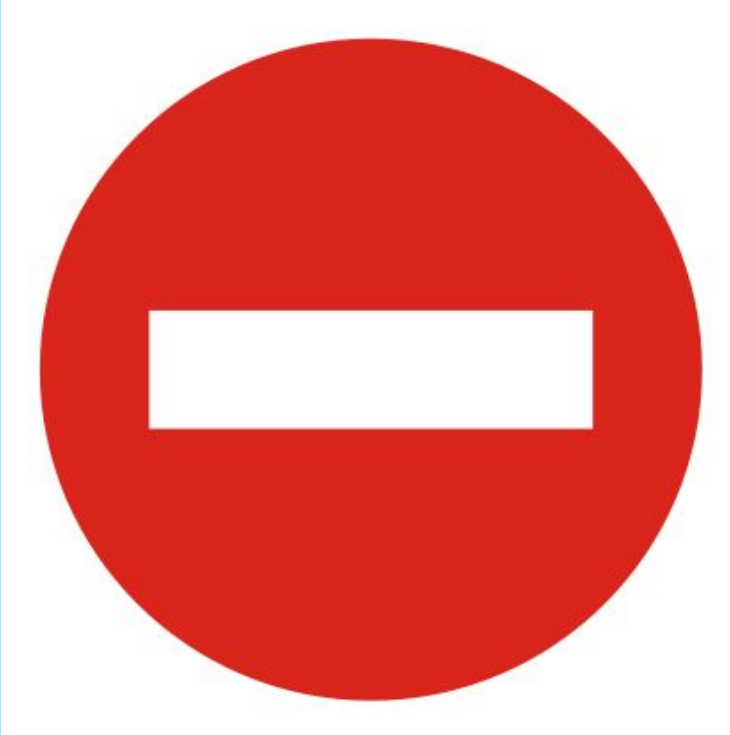

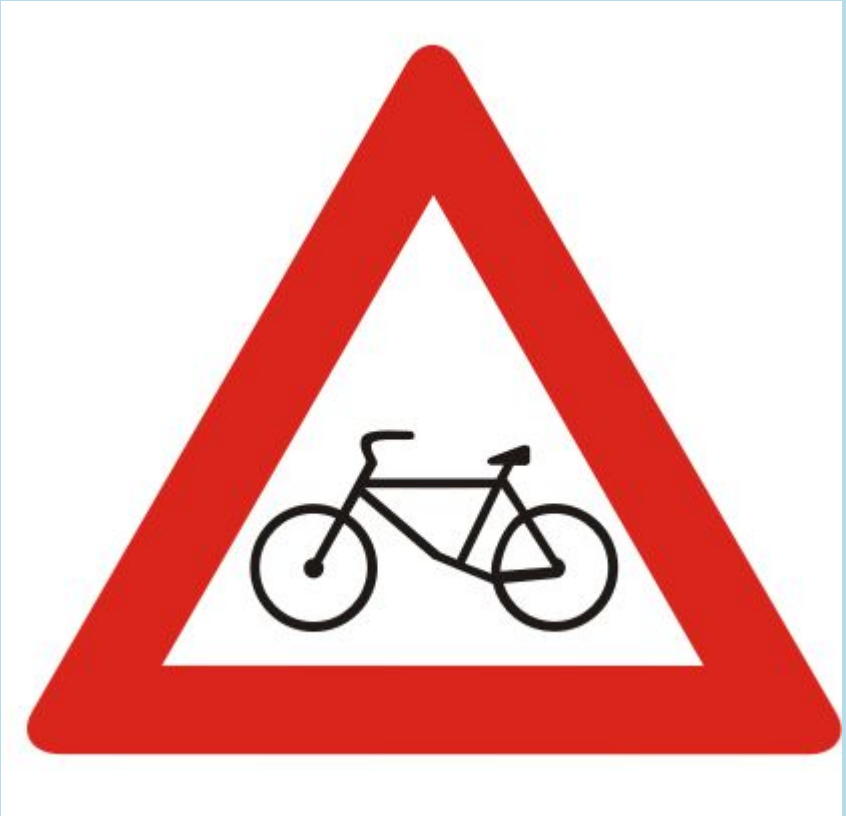

Знак "Въезд запрещен":

Знак водителей стращает,
Въезд машинам запрещает!
Не пытайтесь сгоряча
Ехать мимо кирпича!

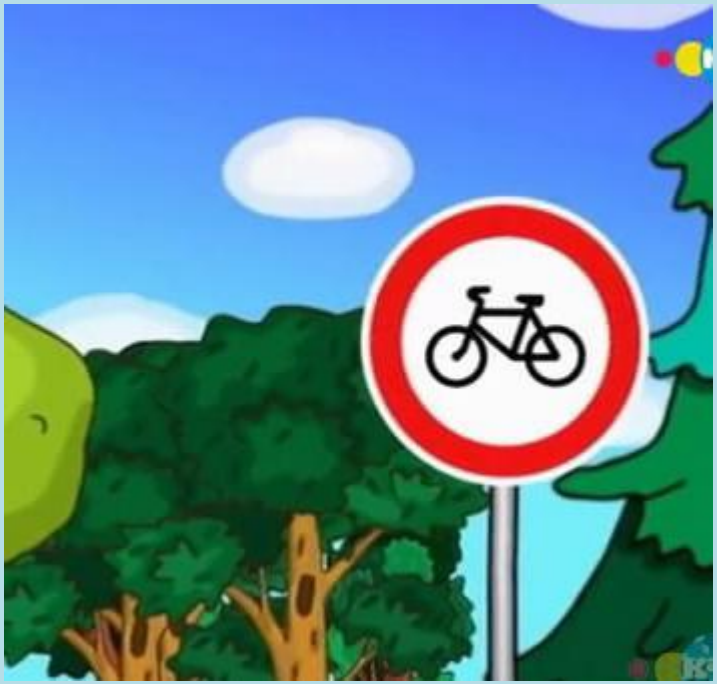

«Движение на велосипедах запрещено»
Запрещается движение велосипедов и мопедов.

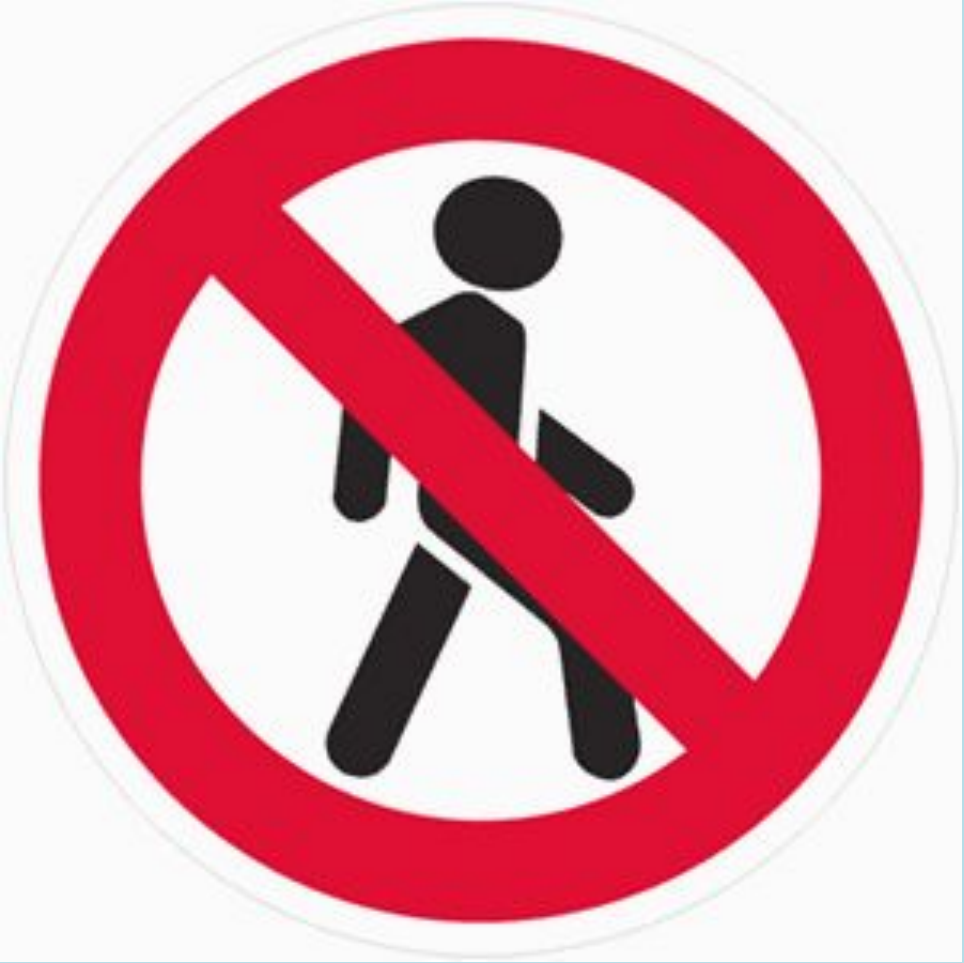

Знак "Движение пешеходов запрещено":

В дождь и в ясную погоду
Здесь не ходят пешеходы.
Говорит им знак одно:
"Вам ходить запрещено!"

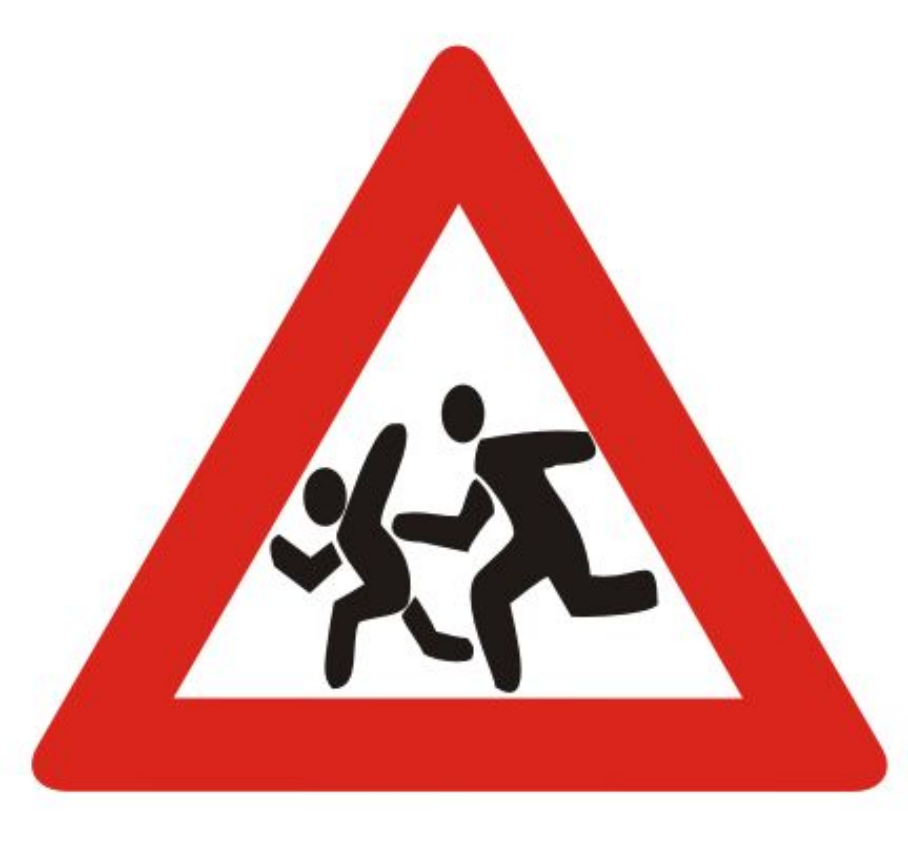

Знак "Дети":

Посреди дороги дети,
Мы всегда за них в ответе.
Чтоб не плакал их родитель,
Будь внимательней, водитель!

Знак "Место остановки автобуса, троллейбуса, трамвая и такси":

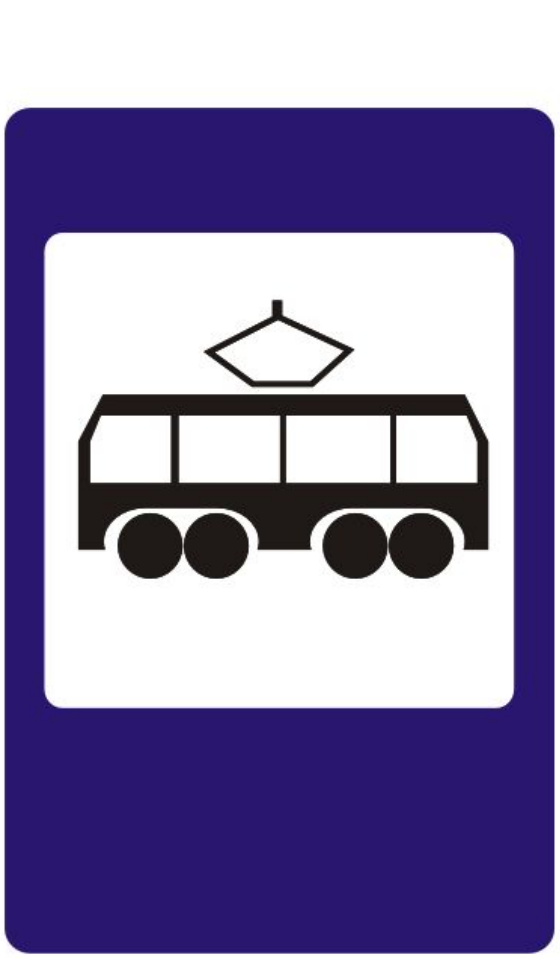

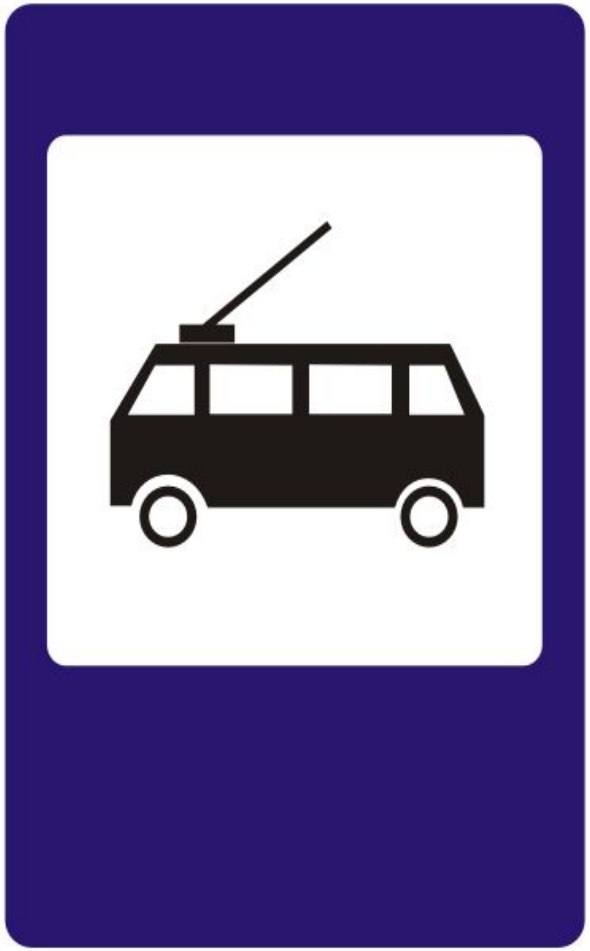

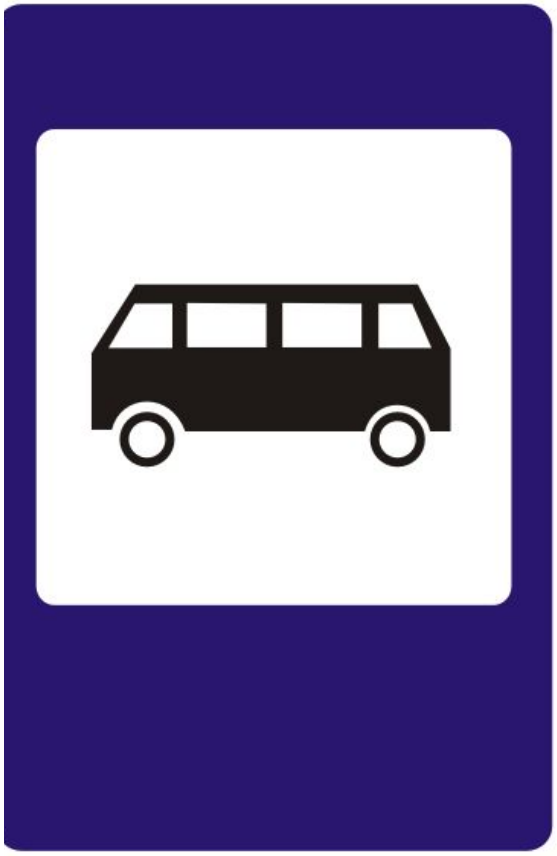

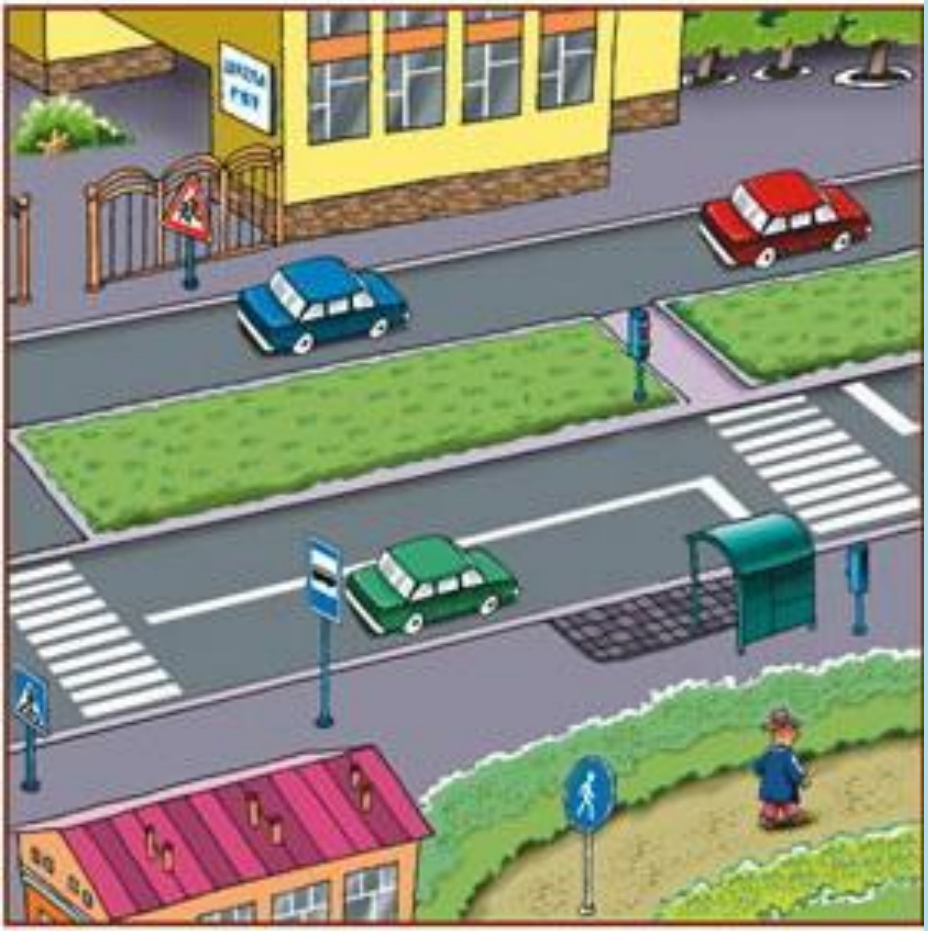

В этом месте пешеход
Терпеливо транспорт
ждет.
Он пешком устал шагать,
Хочет пассажиром стать.

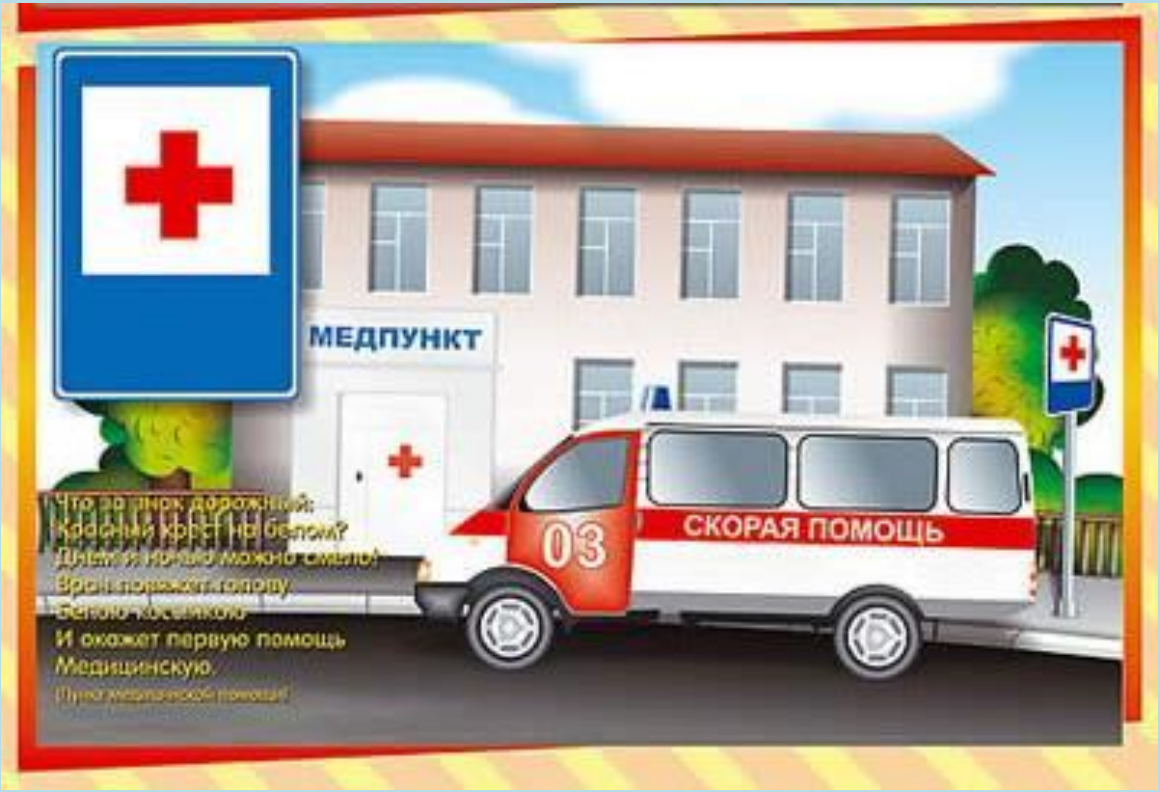

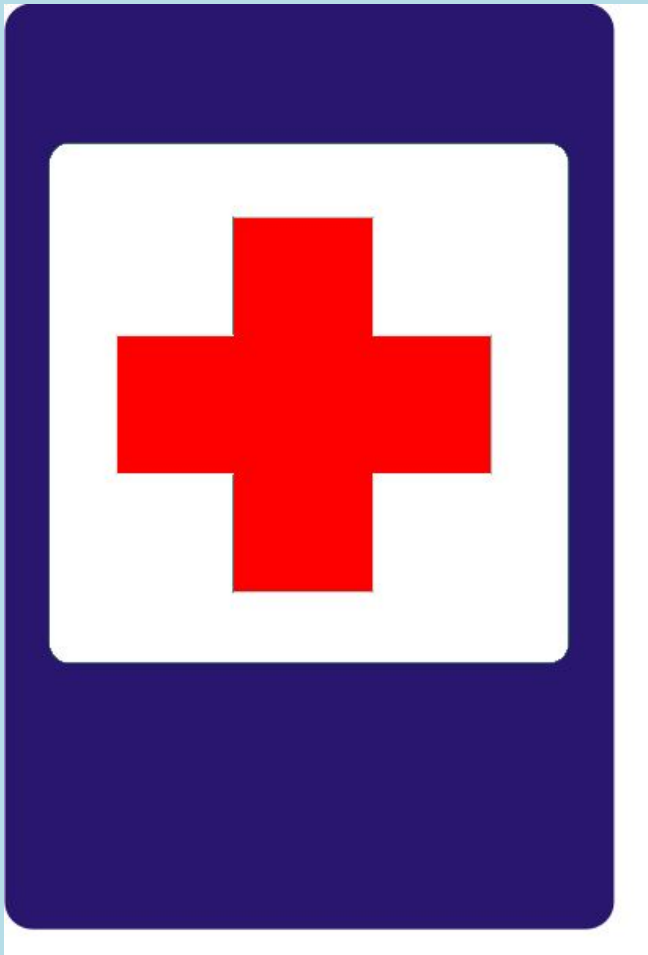

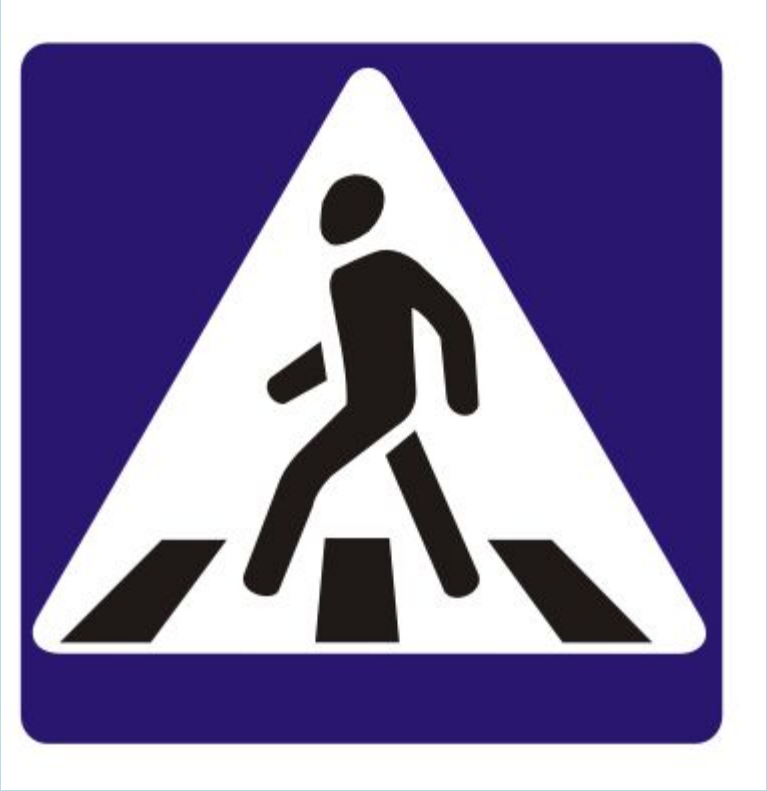

Знак "Пункт первой медицинской помощи":

Если кто сломает ногу,
Здесь врачи всегда помогут.
Помощь первую окажут,
Где лечиться дальше, скажут.

Знак "Пешеходный переход"

Здесь наземный переход,
Ходит целый день народ.
Ты, водитель, не грусти,
Пешехода пропусти!

ПЛАКАТ № 4

Как переходить улицу

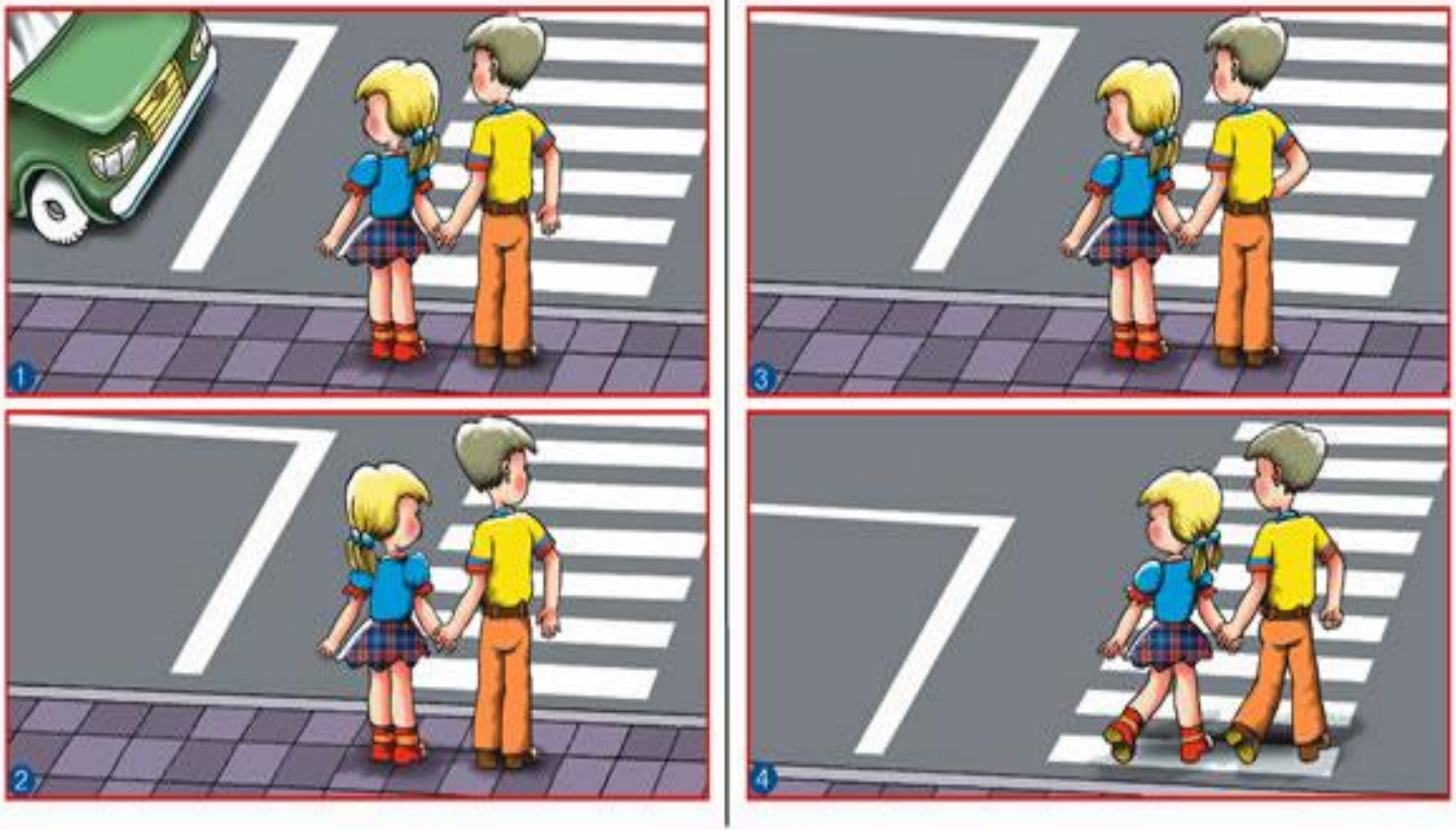

Как вы думаете, почему перед началом движения по переходу нужно еще раз посмотреть налево?

Знак "Место стоянки":

Коль водитель вышел весь, Ставит он машину здесь,
Чтоб, не нужная ему,
Не мешала никому.

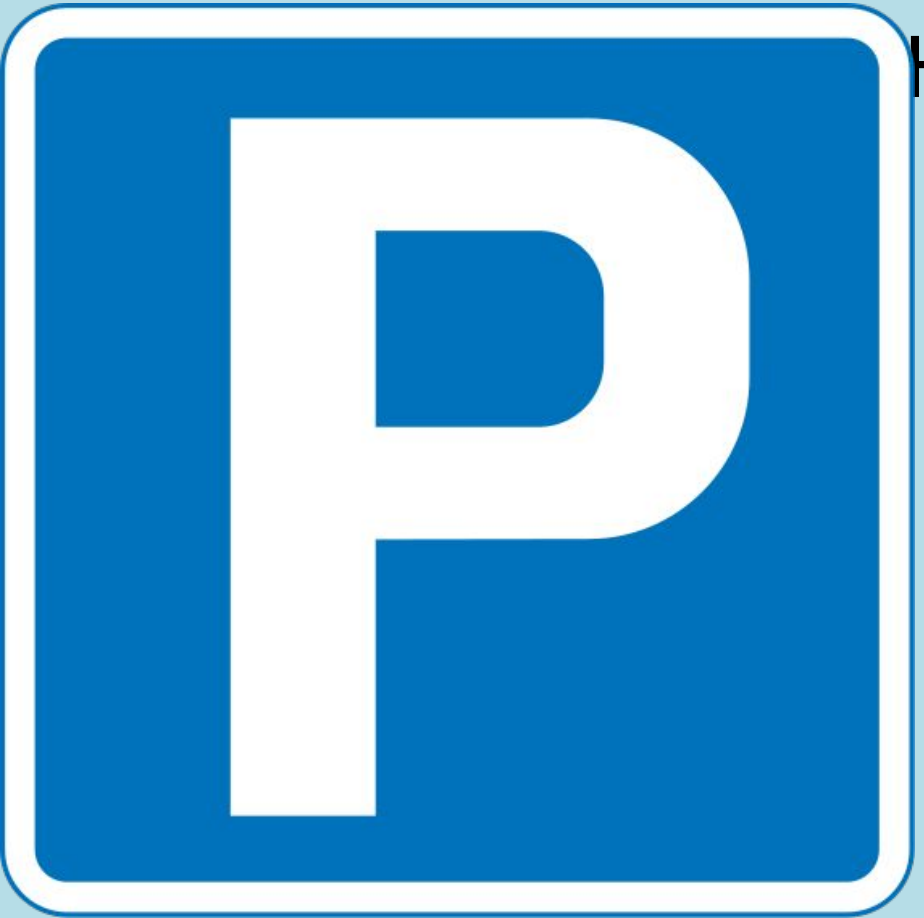

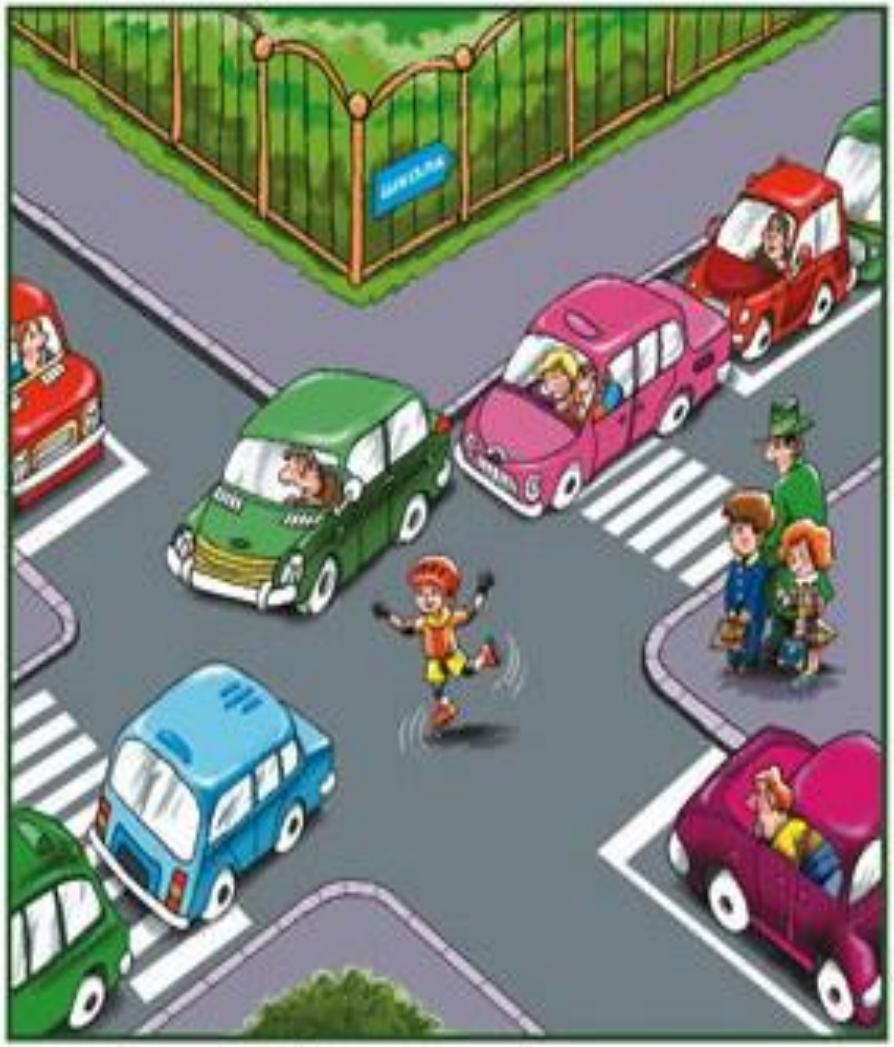

Неправильно

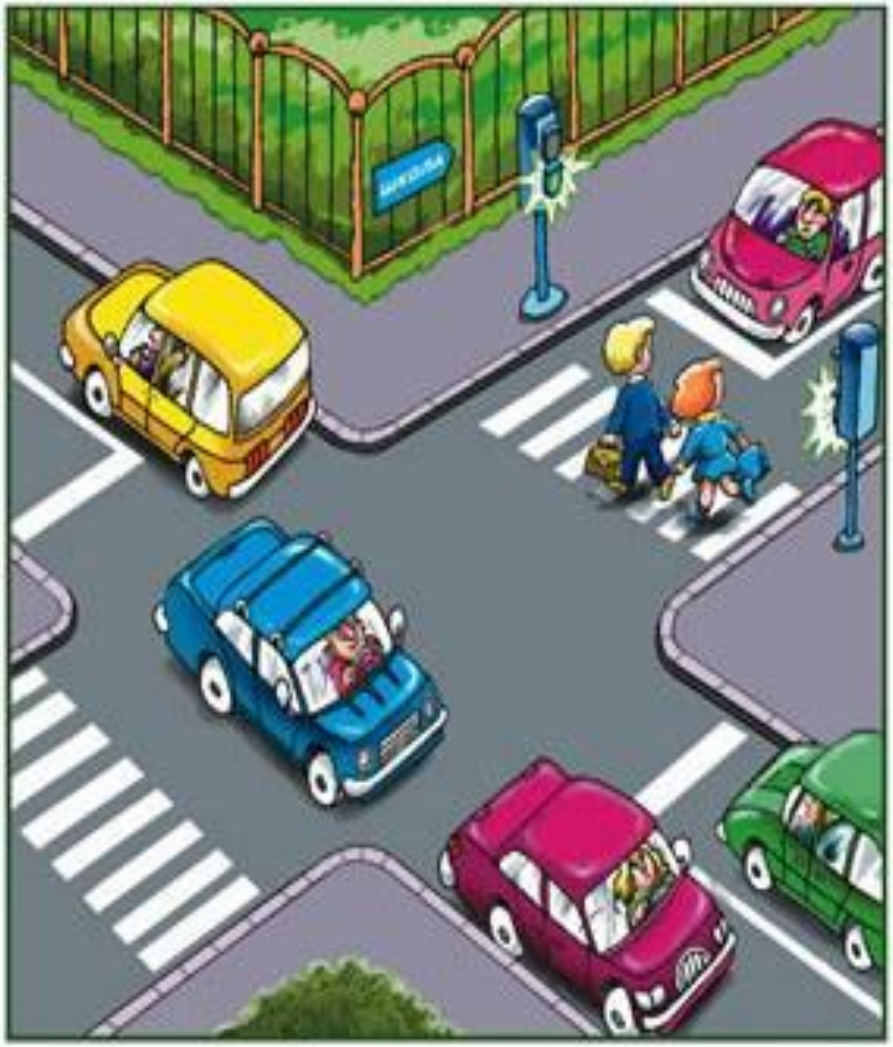

Правильно

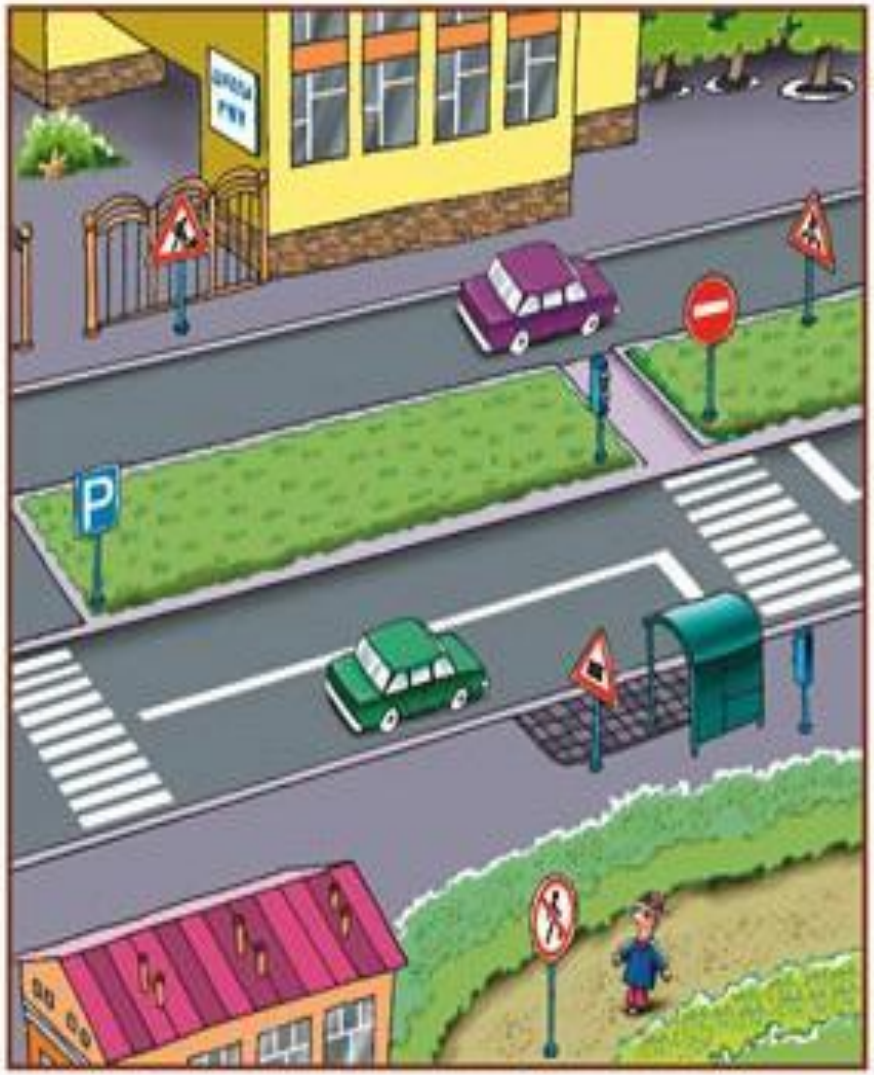

Почему на левом рисунке возникла опасная ситуация?

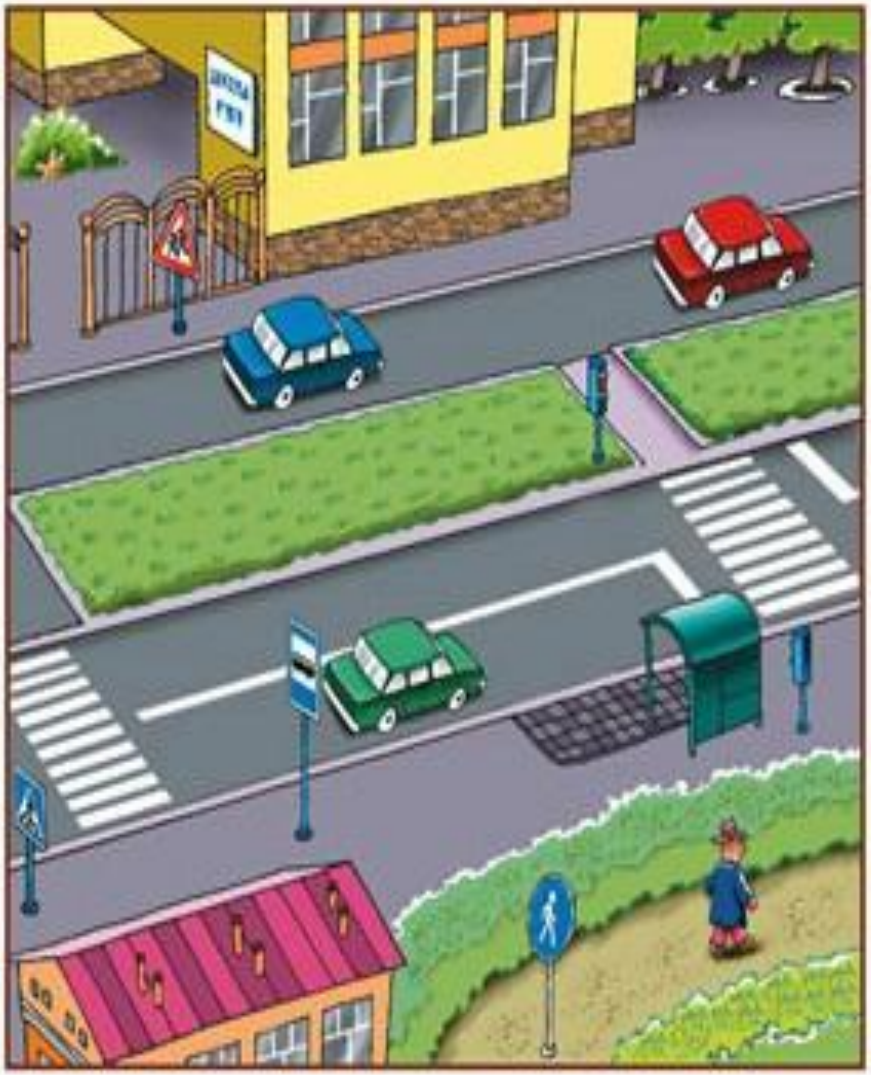

Можно ли кататься на роликовых коньках на дорогах, по которым движется транспорт?

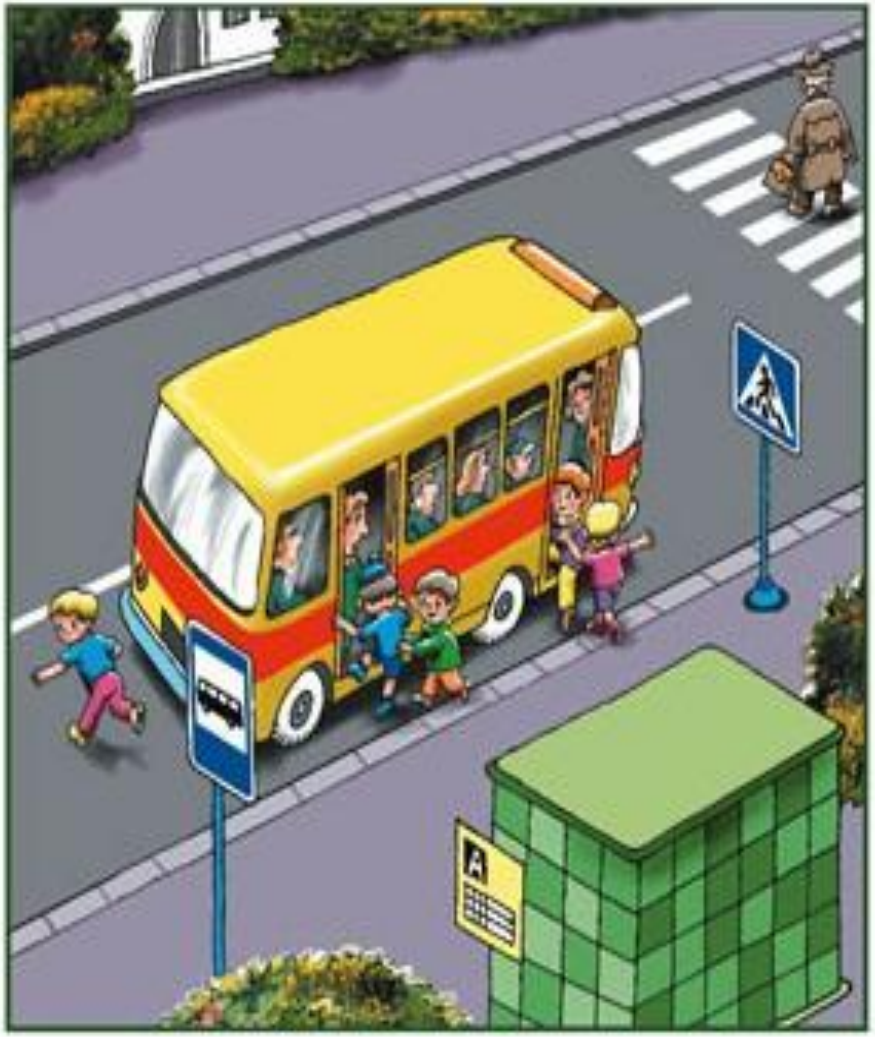

На каком рисунке знаки размещены правильно, а на каком нет?

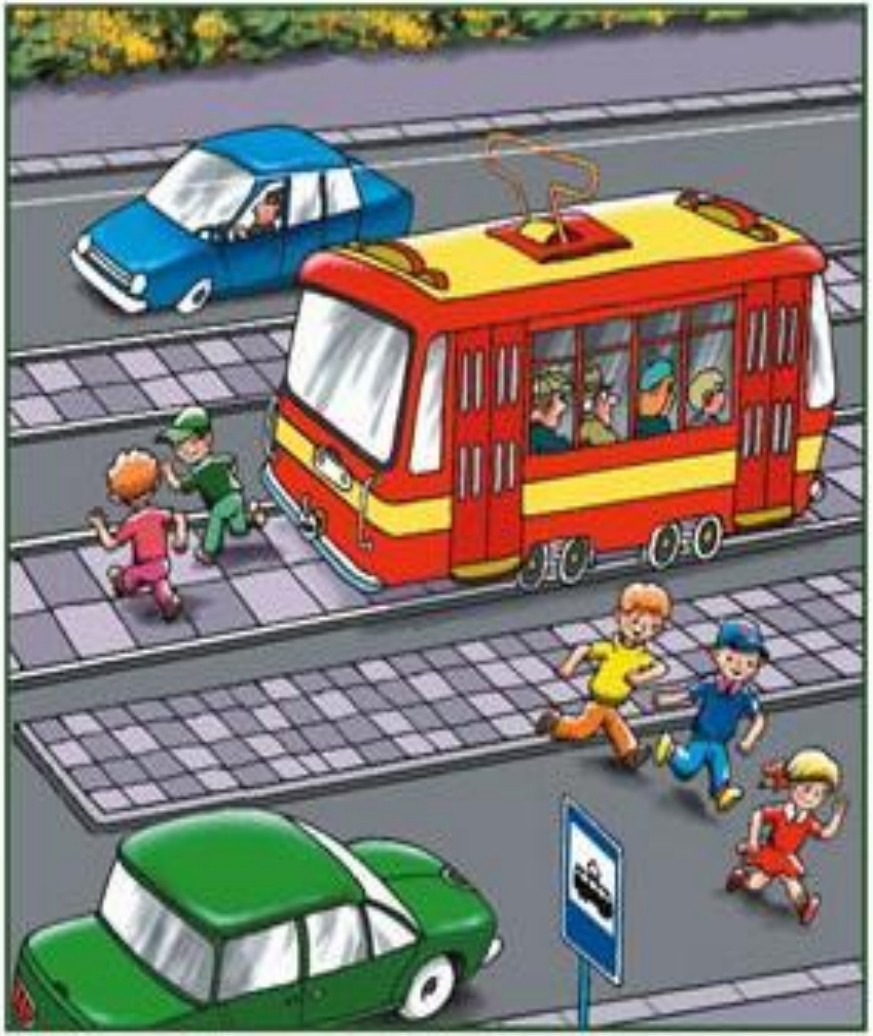

Помогите найти для каждого знака правильное место.

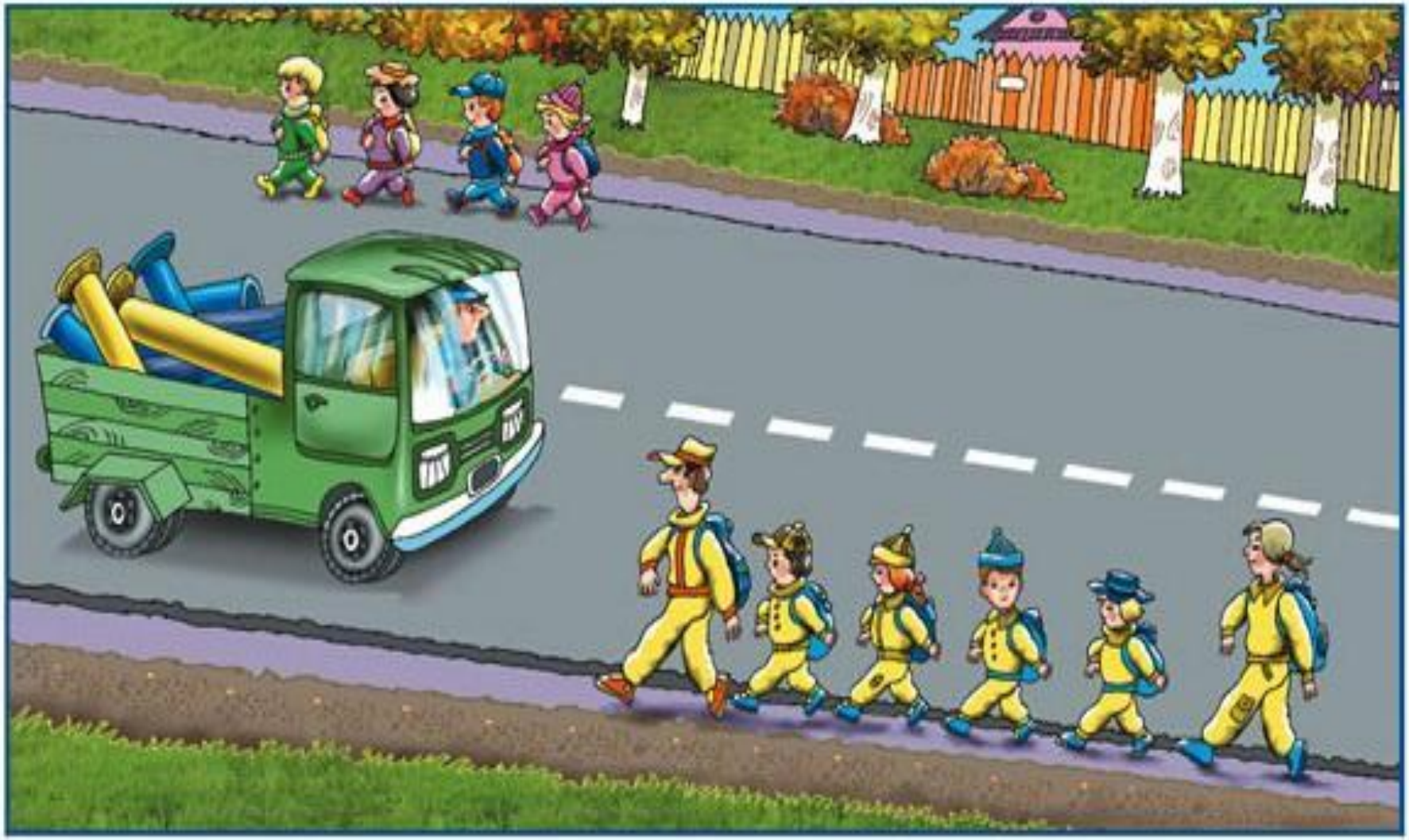

Кто поступает неправильно на этих рисунках?
Что бы вы посоветовали юным пассажирам (на правом рисунке), которые только что вышли из трамвая?
Почему опасно обходить трамвай сзади?

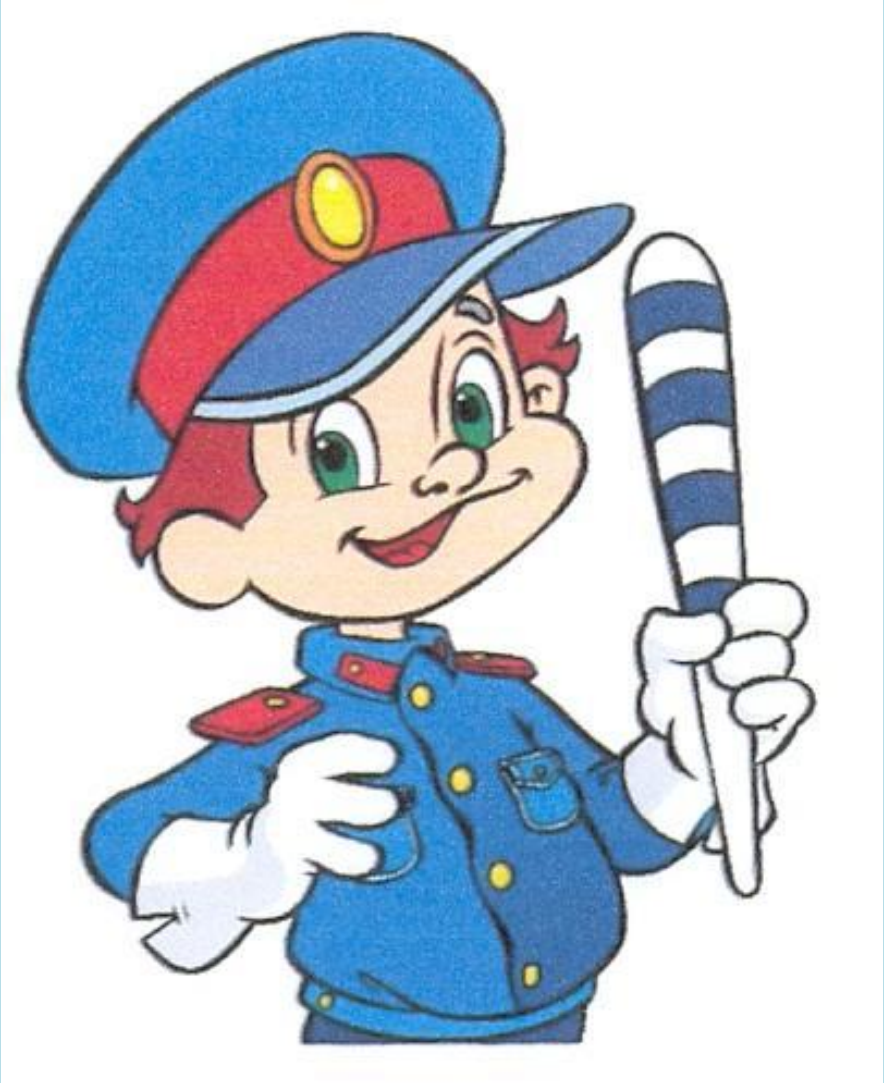

Какая группа пешеходов идет правильно?
Какие нарушения в действиях другой группы вы можете назвать?

Конец!