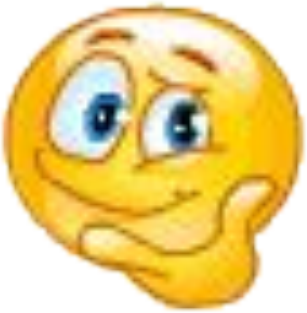

смекай, считай, отгадывай

Часть 3

Каждый из восьми кенгуру может перепрыгнуть на любую клетку таблицы. Им надо расположиться так, чтобы в каждой строке и столбце было по два кенгуру. Какое наименьшее количество кенгуру должно для этого прыгнуть?

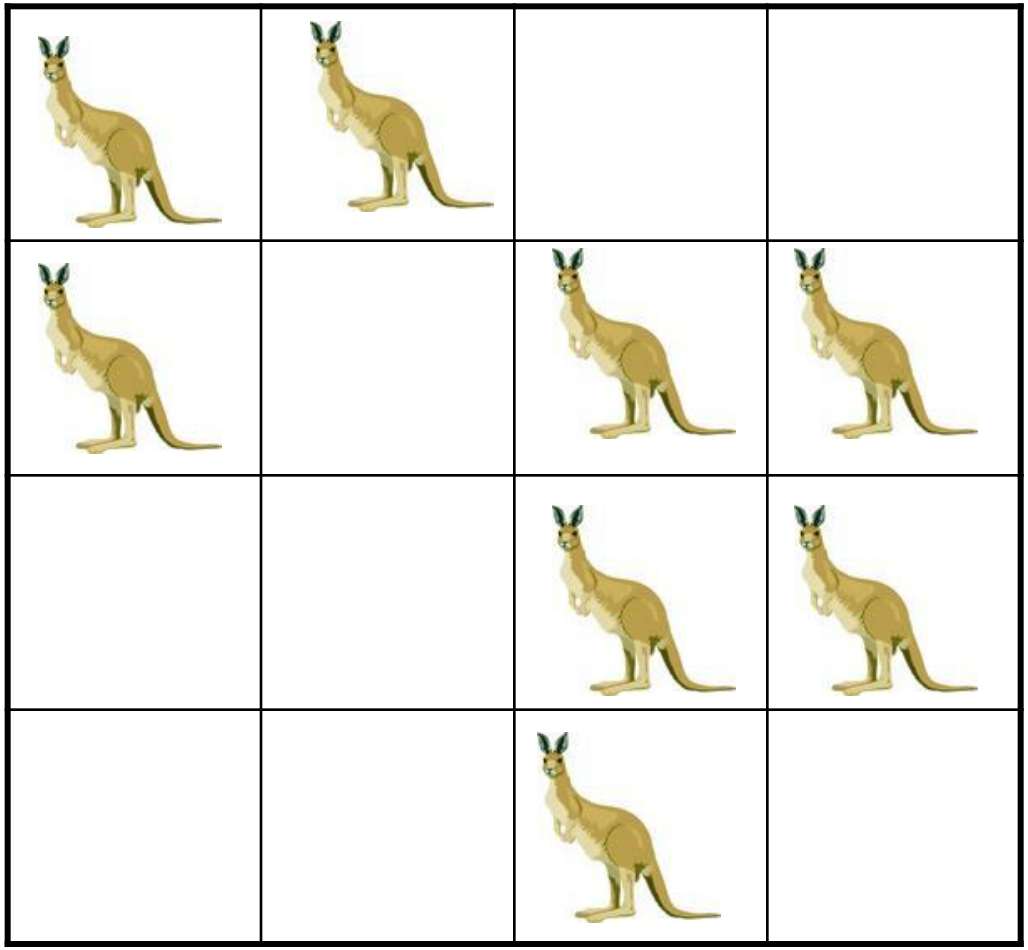

5 1 3 6

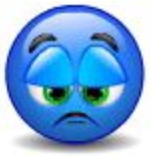

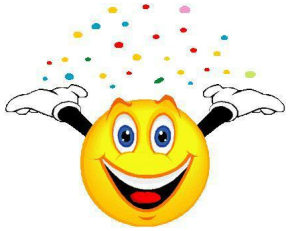

Никита живет в своем доме вместе с папой, мамой и братом. А ещё с ними живут собака, две кошки, два попугая и четыре золотые рыбки. Сколько всего ног у обитателей этого дома?

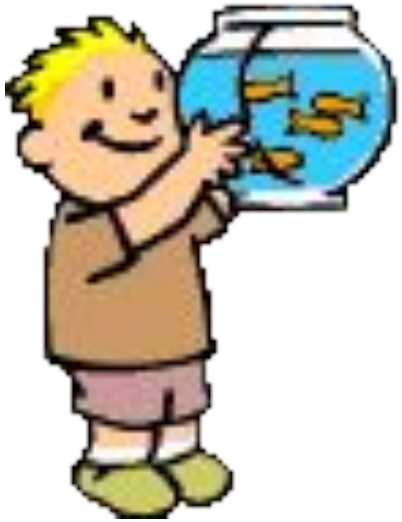

22 24 28 32 40

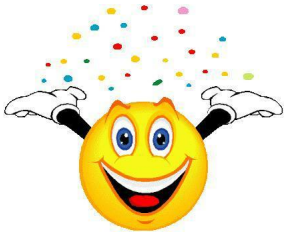

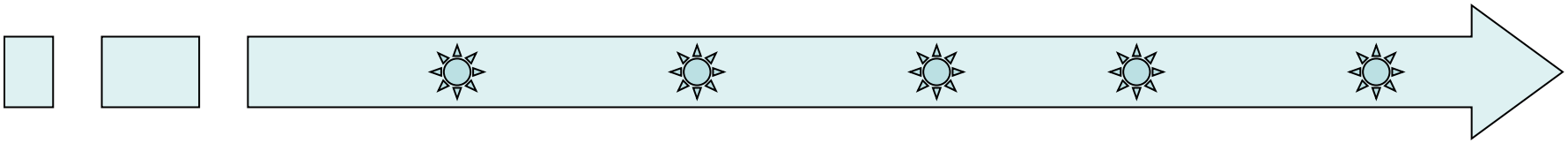

Роман, Федя, Лиза, Катя и Андрей пришли на занятие кружка. Роман пришел позже Лизы , Федя раньше Романа и сразу за

Катей. Катя пришла раньше Лизы, но не была первой. Кто из ребят пришел на занятие третьим?

Роман

Федя **Лиза**

Андрей **Катя**

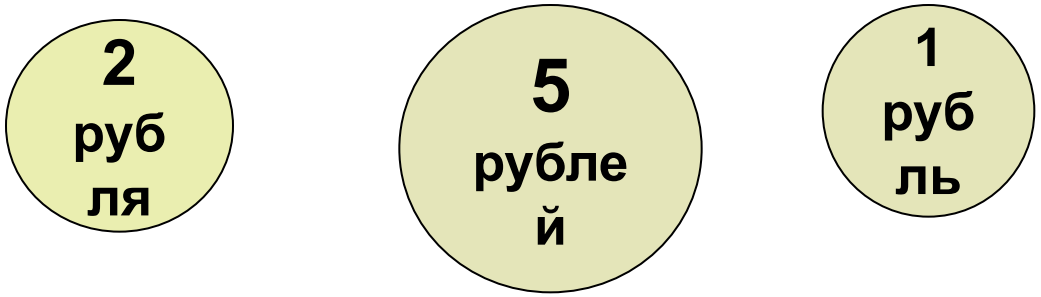

- В кошельке у Сергея три монеты:

Какую сумму он не сможет заплатить без сдачи?

(A) 3 рубля
(B) 4 рубля
(C) 6 рублей
(Д) 7 рублей
(E) 8 рублей

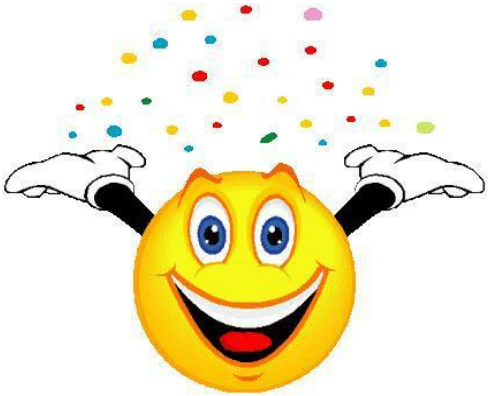

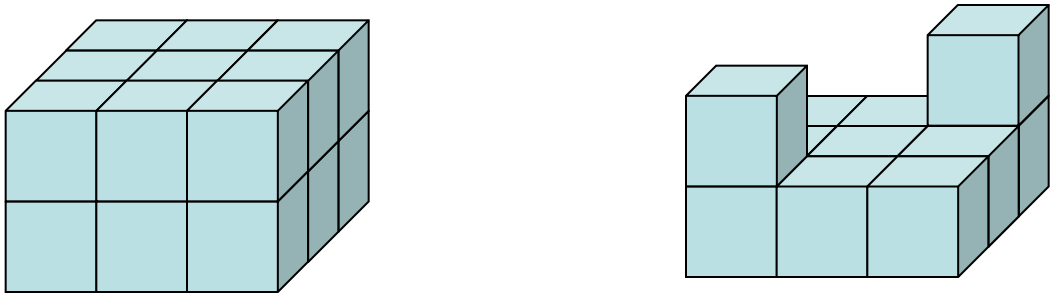

Сколько кубиков вынули?

(А) 5 **(В)** 6 **(С)** 7 **(Д)** 8

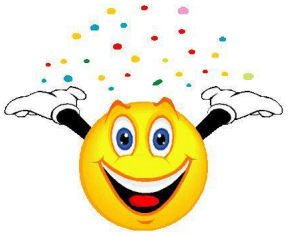

Белки Алли, Элли и Салли нашли вместе семь орехов. Каждая из них нашла хотя бы по одному ореху, и у всех оказалось разное число орехов. Алли нашла орехов меньше всех, а Элли – больше всех.
Сколько орехов нашла Элли?

(А) 4 **(Б)** 3 **(В)** 2 **(Г)** 1 **(Д)** невозможно определить

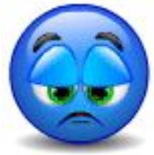

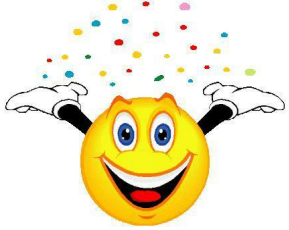

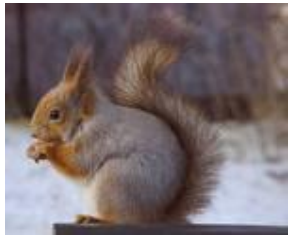

Алли

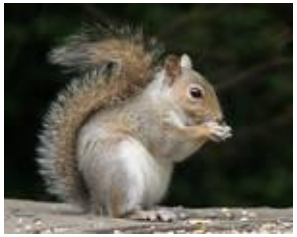

Элли

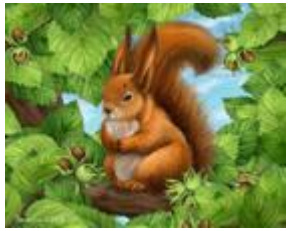

Салли

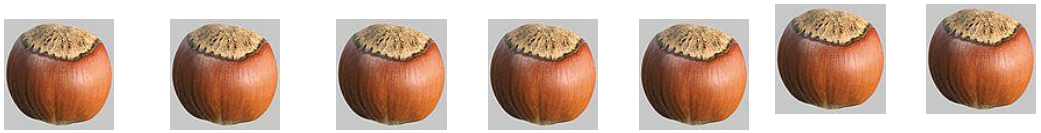

- Использованы материалы конкурса «Кенгуру»