Занимательные задания

Иванова Ф.В.
МОУ СОШ №4

Задание с палочками

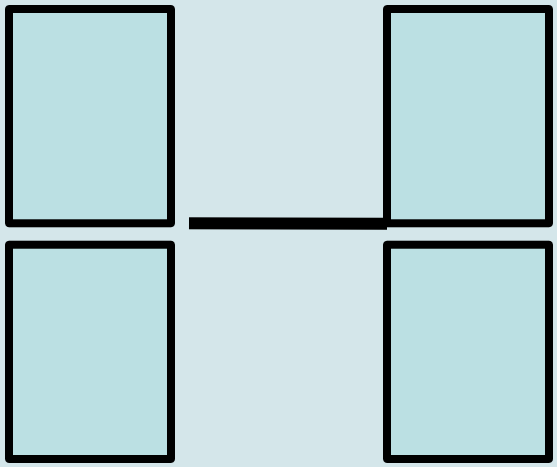

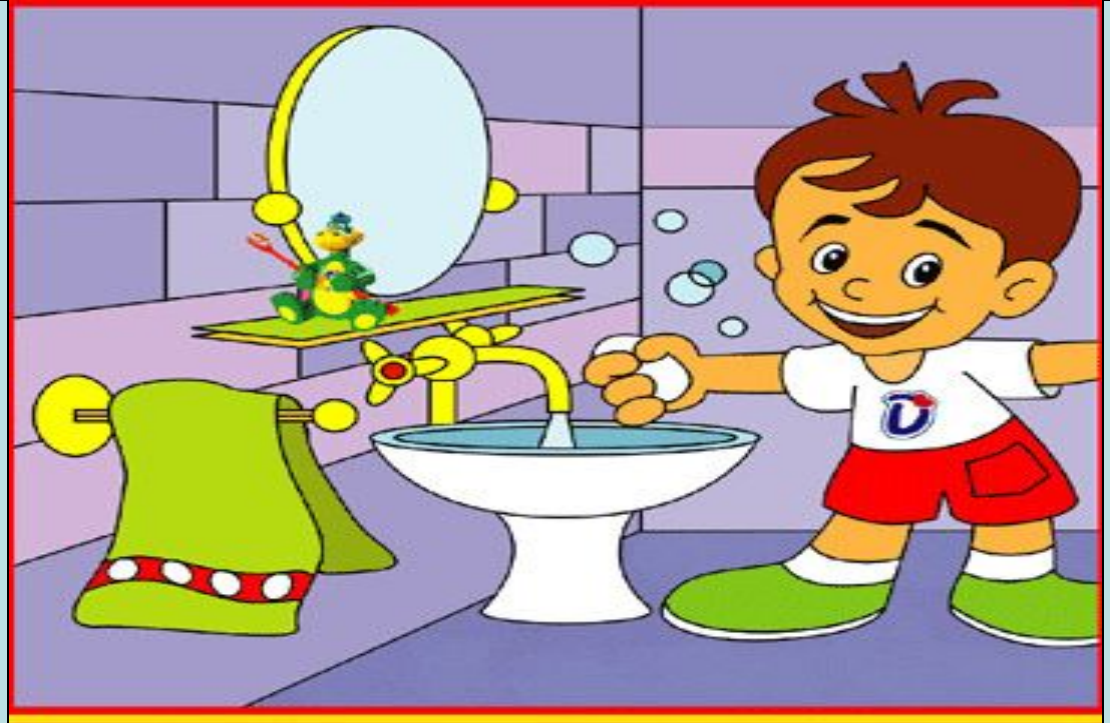

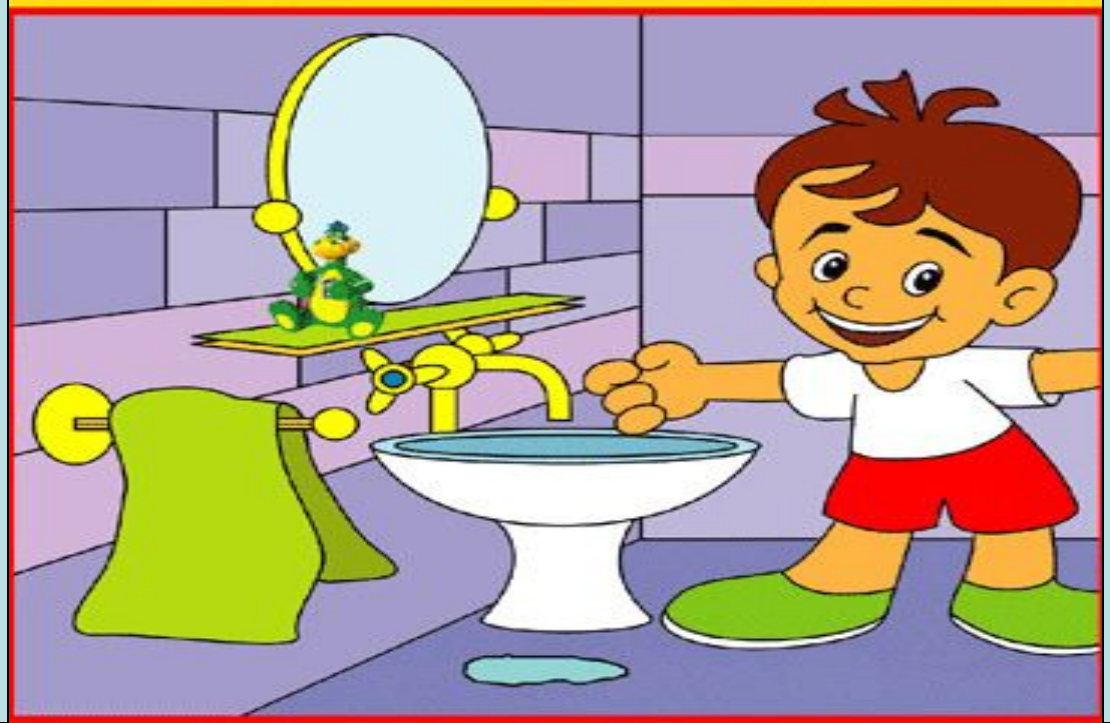

Переложите две палочки так, чтобы получилось 5 равных квадратов.

Найдите отличия

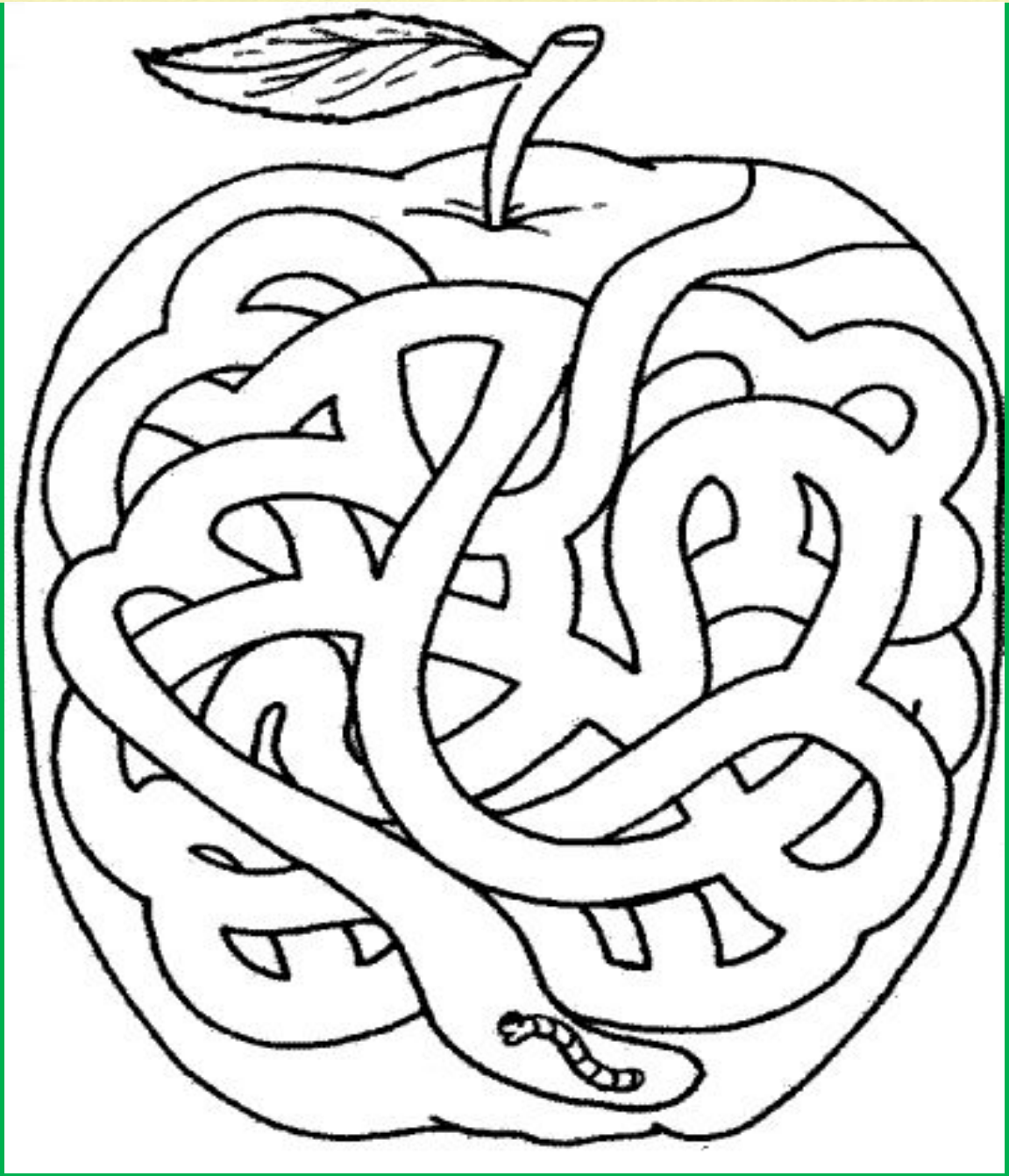

Нарисуйте недостающую фигуру

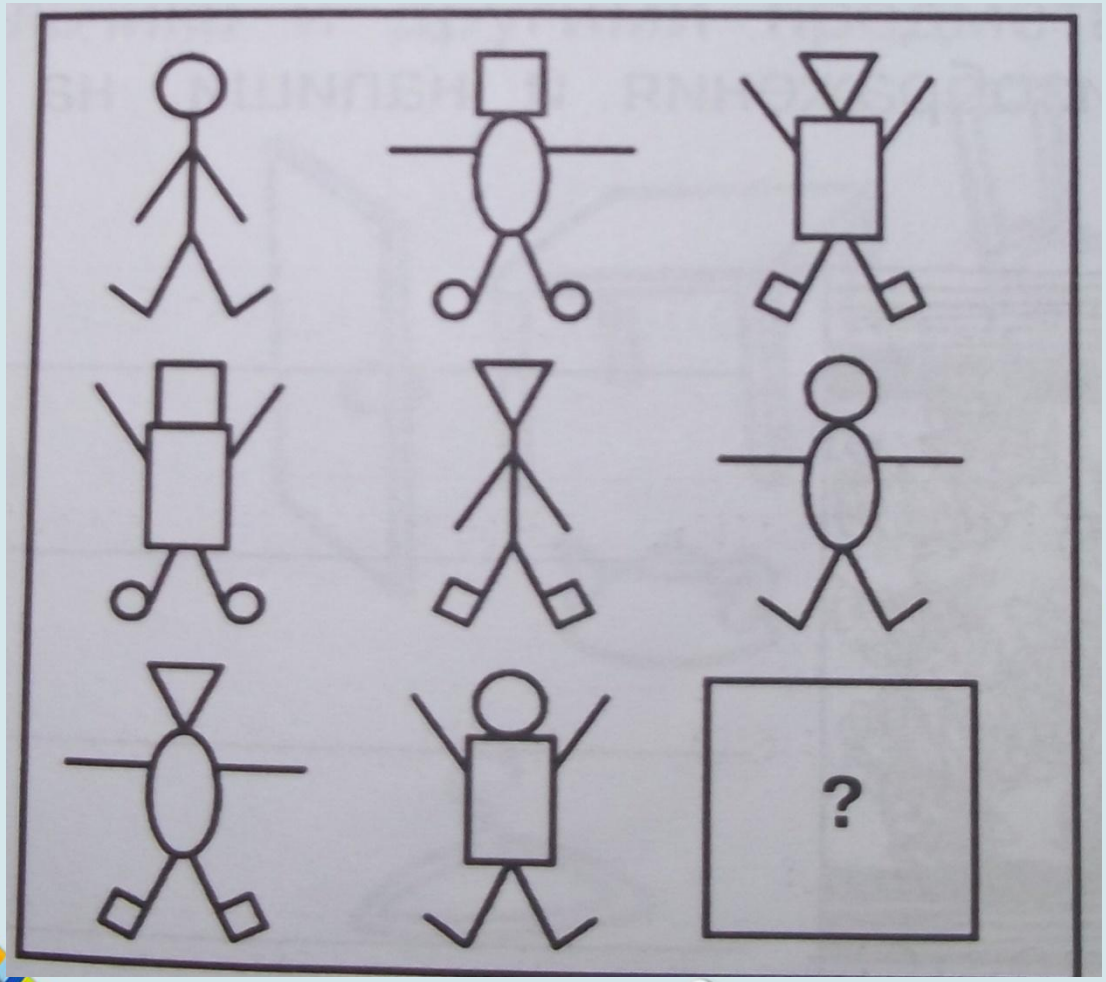

Колумбово яйцо

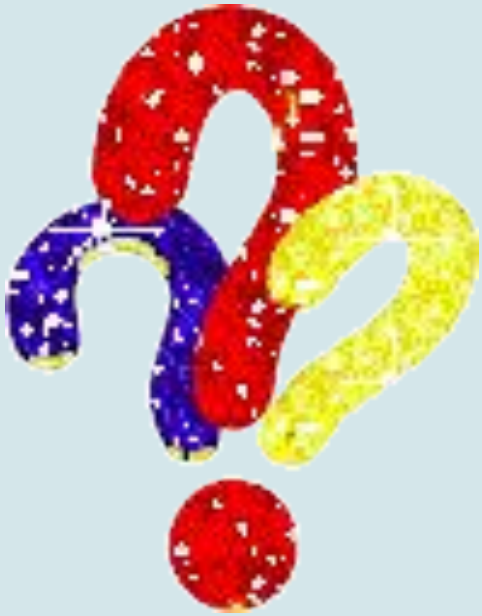

- Составь фигуру Чебурашки

Колумбово яйцо

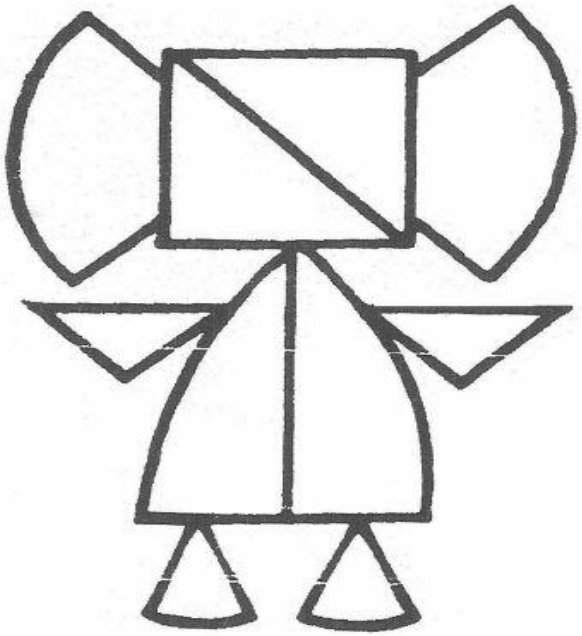

Задача ?

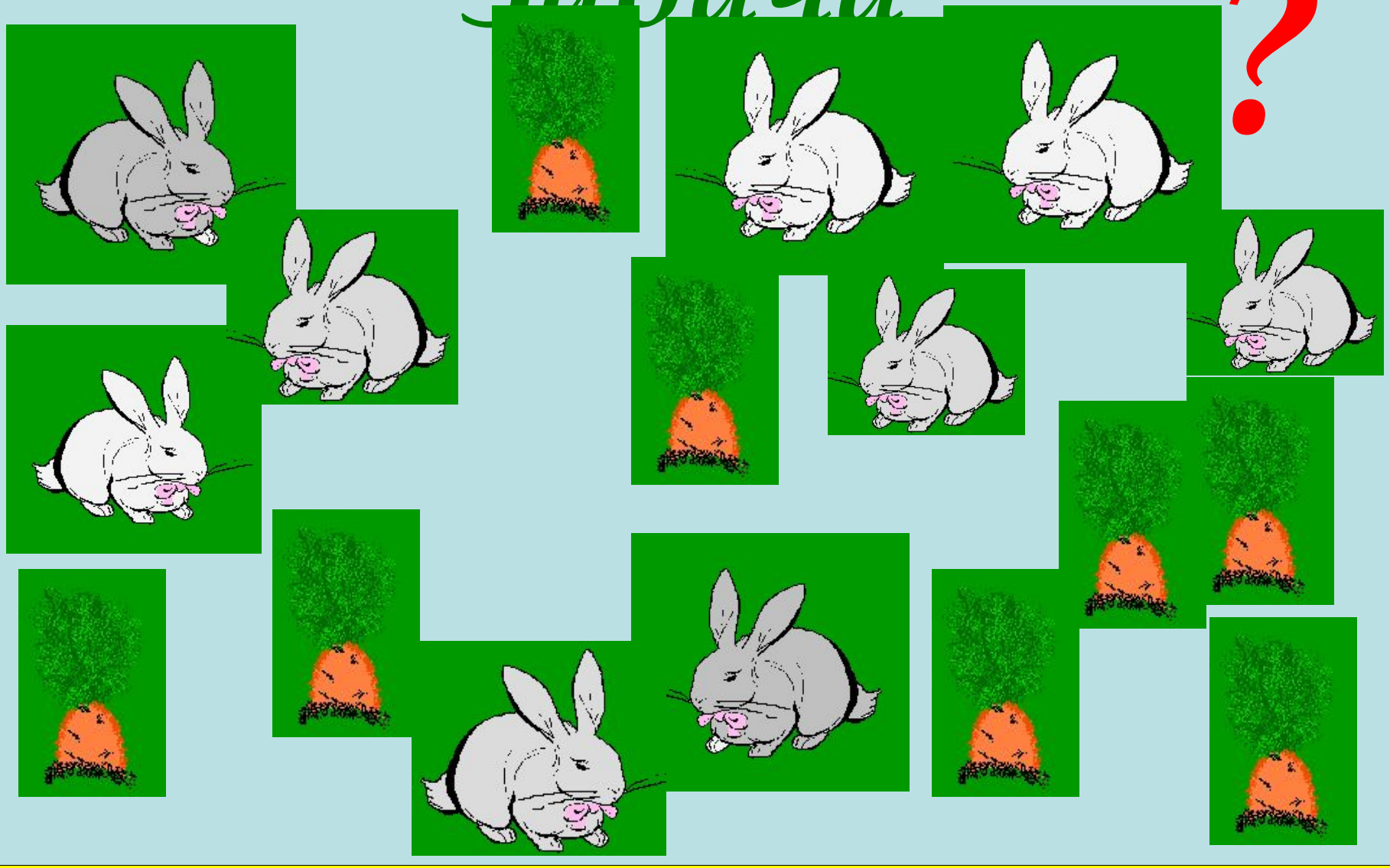

Как тремя прямыми отделить кроликов от моркови?

Ответ

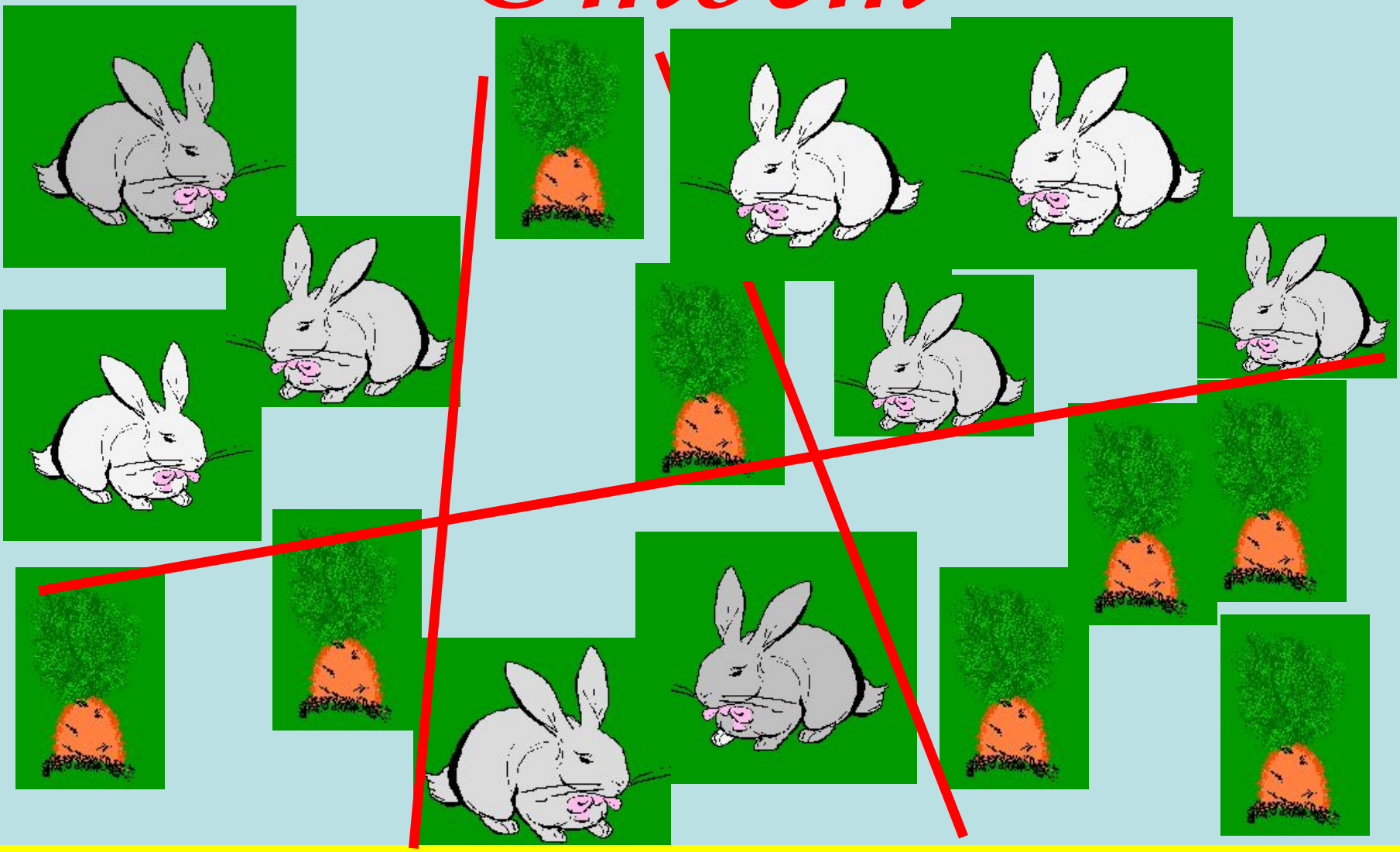

Как тремя прямыми отделить кроликов от моркови?

Среди 9 одинаковых на вид монет есть одна фальшивая. Она легче настоящей. Как её определить тремя взвешиваниями без гирь?

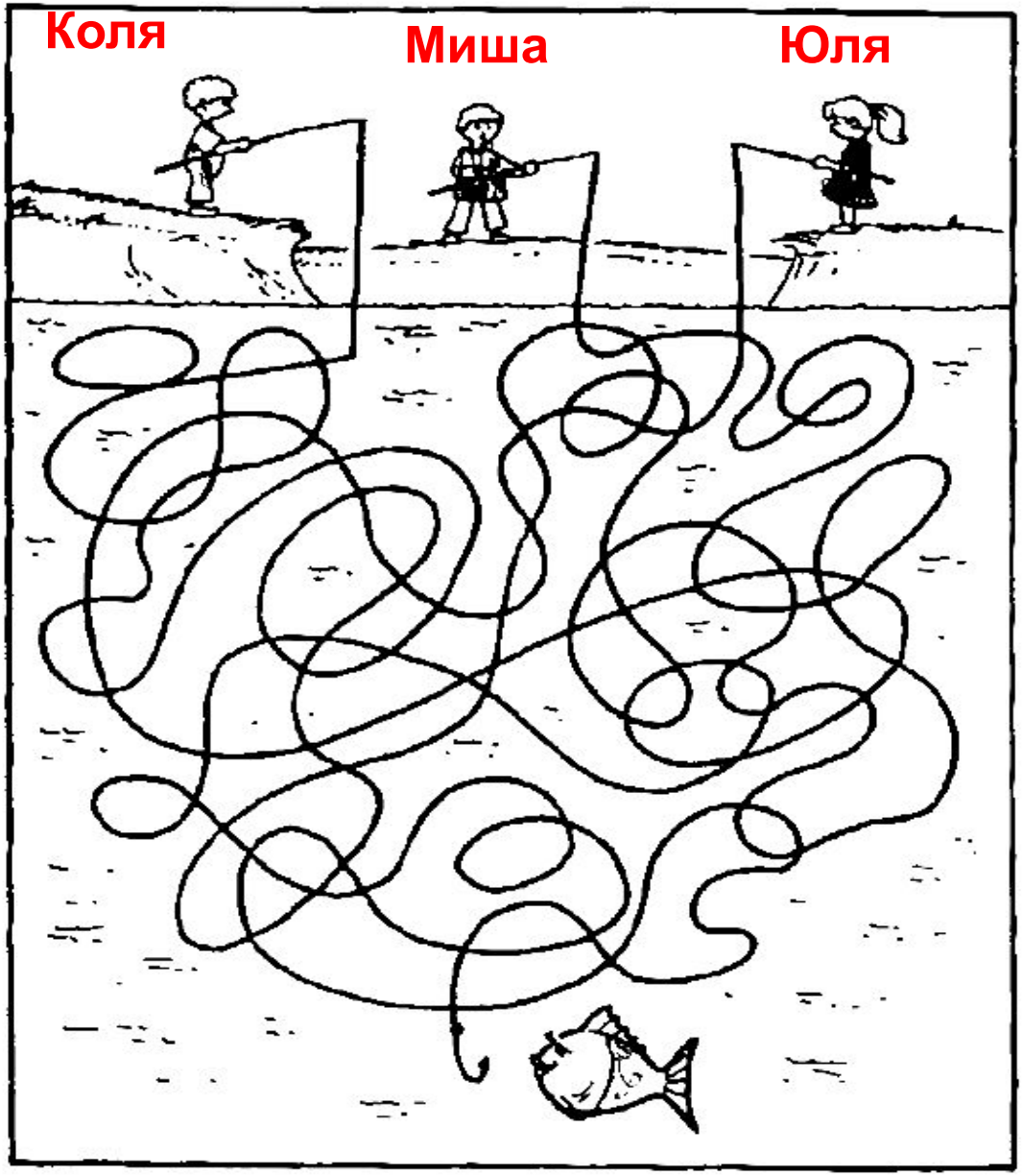

Лестница состоит из 12 ступеней. Юля встала на 6 ступеньку снизу, а Дима - на 6 ступеньку сверху. На одной ступеньке стоят дети? Докажи ответ.

Коля
Миша
Юля

Задание с палочками

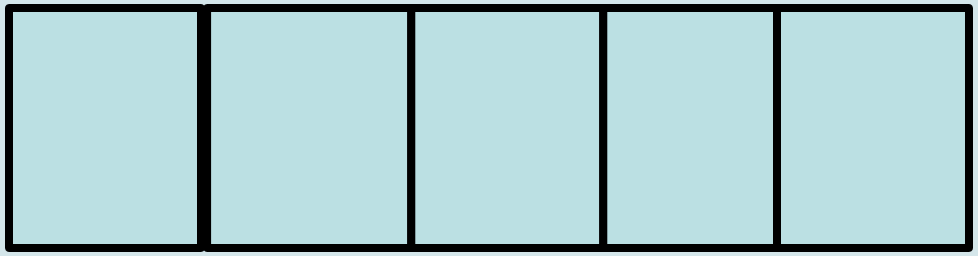

Уберите 4 палочки так, чтобы осталось 3 равных квадрата.

Миша, Игорь, Боря и Вася занимались спортом: один - плаванием, другой - бегом, третий - прыжками, четвёртый - коньками. Кто каким видом спорта занимался, если Вася не катался на коньках, Боря не плавал и не катался на коньках, а Миша бегал?